Карманный справочник

ФИЗИКА. ОТ ТЕОРИИ К ПРАКТИКЕ

Книга 2

Электричество, магнетизм. Теория, методы расчета, практические устройства

МОСКВА
Издательский дом «Додэка-XXI»

John Bird

Newnes

Engineering Science

Pocket Book

Third edition

Newnes

Джон Бёрд

Карманный справочник

Физика. От теории к практике

Книга 2

Электричество, магнетизм.

Теория, методы расчета, практические устройства

ОДЭКА

УДК 53(035)
ББК 22.3я2
Б48

Бёрд Дж.

Б48 Физика. От теории к практике. В 2 кн. Кн. 2: Электричество, магнетизм. Теория, методы расчета, практические устройства: Карманный справочник/Пер. с англ. — М.: Издательский дом «Додэка-XXI». — 560 с.: ил. (Серия «Карманный справочник»)

ISBN 978-5-94120-088-7

В популярном справочнике «Физика. От теории к практике» (перевод британского справочника «Newnes Engineering Science», выдержавшего три издания) представлены методы, формулы, диаграммы и справочные данные основных разделов физики.

Для удобства читателей в русском варианте справочник издаётся в двух книгах. Первая содержит сведения по механике (с элементами сопротивления материалов, деталей машин и механизмов), оптике, термо- и гидродинамике. Вторая посвящена электричеству и магнетизму (с элементами электротехники, электроники и радиотехники). Справочник уникален, его характерной особенностью является нечасто встречающееся в популярной отечественной литературе сочетание теоретических положений с их практическим применением.

Вторая книга справочника насыщена описаниями электротехнических устройств – от элементарных конденсаторов, электромеханических реле и электрических звонков до мощных электродвигателей и электрогенераторов. Уделено внимание устройству полупроводниковых приборов и расчетам схем, содержащих такие приборы. Подробно изложены методы расчетов электрических схем постоянного и переменного тока, в том числе с привлечением комплексных чисел. Не забыты принципы работы и применение операционных усилителей, цифро-аналоговых и аналого-цифровых преобразователей. Кратко рассмотрены способы передачи и особенности прохождения электрических сигналов по каналам связи.

Справочник адресован широкому кругу читателей — студентам, учащимся технических колледжей, инженерам и всем, интересующимся техникой. Он особенно полезен практикам, желающим повысить уровень теоретических знаний, а также позволяет в необходимых случаях освежить свой научный багаж и вспомнить полузабытые формулы.

УДК 53(035)
ББК 22.3я2

Все права защищены. Никакая часть этого издания не может быть воспроизведена в любой форме или любыми средствами, электронными или механическими, включая фотографирование, ксерокопирование или иные средства копирования или сохранения информации, без письменного разрешения издательства.

This edition of Newnes Engineering Science Pocket Book by John Bird is published by arrangement with. Elsevier Ltd, The Boulevard, Langford Lane, Kidlington, OX5 1GB, England.

© John Bird

ISBN 0-7506-4991-7 (англ.)
© Издательский дом «Додэка-XXI»
ISBN 978-5-94120-088-7 (рус.)
® Серия «Карманный справочник»

ОГЛАВЛЕНИЕ

Часть третья. **ОТ ЭЛЕКТРИЧЕСКИХ ЗАРЯДОВ И МАГНИТОВ К ЭЛЕКТРОГЕНЕРАТОРАМ, ТРАНЗИСТОРАМ И КАНАЛАМ СВЯЗИ** 19

40. Введение в электрические цепи 20

Символьные обозначения электрических компонентов 20

Блок-схемы электрических/электронных систем 20

Электрический ток и количество электричества 22

Электрический потенциал и ЭДС 23

Сопротивление и проводимость 24

Основные электроизмерительные приборы 25

Линейные и нелинейные компоненты электрических схем 25

Закон Ома 26

Множители и делители 27

Проводники и изоляторы 27

Электрическая мощность 28

Электроэнергия 28

Основные эффекты электрического тока 29

Предохранители 29

41. Электрическое сопротивление материалов 31

Сопротивление и удельное сопротивление 31

Температурный коэффициент сопротивления 32

Цветовое кодирование резисторов и их омические значения 34

Цветовой код для постоянных резисторов 34

Буквенный и цифровой код для резисторов 35

42. Химические эффекты электричества 36

Электролиз 36

Электролитическое осаждение 36

Гальванический элемент 37

Поляризация 38

Саморазряд 38

Свойства электродных пар 38

Коррозия 39

ЭДС и внутреннее сопротивление гальванического элемента 39

Первичные элементы 41

Элемент Лекланше 42

Ртутный элемент 42

Вторичные элементы ... 42
Кислотный аккумулятор ... 43
Щелочной аккумулятор ... 44
Ёмкость гальванического элемента ... 45
43. Последовательные и параллельные цепи ... 47
Последовательные цепи ... 47
Делитель напряжения ... 48
Параллельные цепи ... 49
Распределение тока ... 50
Лампы накаливания в последовательном и параллельном включении ... 52
Последовательное соединение ... 52
Параллельное соединение ... 53
44. Ёмкость и конденсаторы ... 54
Электростатическое поле ... 54
Напряжённость электрического поля ... 55
Ёмкость ... 56
Конденсаторы ... 57
Плотность электрического потока ... 57
Диэлектрическая проницаемость ... 58
Плоский конденсатор ... 59
Последовательно и параллельно соединённые конденсаторы ... 60
Конденсаторы, соединённые параллельно ... 60
Конденсаторы, соединённые последовательно ... 62
Электрическая прочность ... 64
Энергия заряженного конденсатора ... 65
Конструкции конденсаторов ... 65
Разрядка конденсаторов ... 68
45. Магнитные цепи ... 69
Магнитные поля ... 69
Магнитный поток и плотность потока ... 70
Магнитодвижущая сила и напряжённость магнитного поля ... 71
Магнитная проницаемость и кривые намагничивания ... 72
Магнитное сопротивление ... 74
Комбинированные последовательные магнитные цепи ... 74
Аналогия между электрическими и магнитными величинами ... 75
Гистерезис и потери на гистерезис ... 75
Гистерезисная петля ... 75
Потери на гистерезис ... 76
Потери на вихревые токи ... 79
Графический метод определения потерь на гистерезис и вихревые токи ... 81

46. Магнитные материалы ... 83
Магнитные свойства материалов ... 83
Диамагнетизм и парамагнетизм ... 83
Ферромагнетизм и ферромагнитные материалы ... 84
Непостоянные магнитные материалы ... 86
Сплав кремний—железо ... 86
Железоникелевый сплав ... 88
Порошковый сердечник ... 88
Ферриты ... 89
Постоянные магнитные материалы ... 89
47. Электромагнетизм ... 91
Магнитное поле электрического тока ... 91
Электромагниты ... 93
Электрический звонок ... 94
Реле ... 94
Подъёмные магниты ... 95
Телефонный аппарат ... 96
Проводник с током в магнитном поле ... 96
Сила, действующая на проводник ... 96
Громкоговоритель ... 97
Правило левой руки ... 98
Принцип работы простейшего электродвигателя постоянного тока ... 99
Принцип работы магнитоэлектрических измерительных приборов ... 100
Сила, действующая на заряд ... 101
48. Электромагнитная индукция и индуктивность ... 103
Электромагнитная индукция ... 103
Законы электромагнитной индукции ... 104
Индуктивность ... 106
Катушки индуктивности ... 107
Энергия, запасённая катушкой индуктивности ... 108
Индуктивность катушки ... 109
49. Магнитосвязанные контуры ... 110
Взаимная индуктивность ... 110
Коэффициент связи ... 111
Катушки индуктивности, соединённые последовательно ... 112
Связанные контуры ... 113
Вторичная обмотка без нагрузки ... 114
Вторичная обмотка с нагрузкой ... 115
Резонанс с подстроечным конденсатором ... 117
Правило точки для связанных контуров ... 118

50. Электрические измерительные приборы и измерения 121
Аналоговые измерительные приборы 121
Электромагнитные измерительные приборы..... 122
Выпрямительные детекторные приборы..... 123
Магнитоэлектрические измерительные приборы..... 123
Сравнение измерительных приборов 124
Шунтирующие и балластные резисторы 125
Электронные измерительные приборы..... 126
Омметр 127
Универсальные измерительные приборы..... 128
Ваттметры 128
Эффект «нагрузки» 129
Электронно-лучевой осциллограф 129
Децибелы (отношения логарифмов) 132
Нулевой метод измерений 134
Мост сопротивлений Уитстона..... 135
Потенциометр постоянного тока 135
Куметр (измеритель добротности)..... 136
Ошибки измерений 137
Ошибки в пределах применимости прибора..... 137
Ошибки оператора..... 137
Ошибки из-за вносящего помехи измерительного прибора 138
51. Полупроводниковые диоды..... 139
Проводники, полупроводники, изоляторы..... 139
Кремний и германий 140
Материалы *n*- и *p*-типа 140
p-*n*-переход 141
Прямое и обратное смещение..... 143
Полупроводниковые диоды 145
Выпрямитель переменного тока 146
52. Транзисторы..... 148
Биполярный транзистор 148
Принцип работы транзистора..... 150
Обозначения транзисторов в схемах 152
Схемы включения транзисторов..... 152
Рабочие характеристики транзисторов 153
Схема с общей базой..... 153
Схема с общим эмиттером 154
Методика получения характеристик транзистора 155
Транзистор как усилитель 156
Усилитель с общей базой..... 156

Усилитель с общим эмиттером 157
Линия нагрузки 160
Коэффициенты усиления по току и напряжению 163
Тепловой проб'ой и способы его предотвращения 164
Способ первый 165
Способ второй 166
53. Теория цепей постоянного тока 167
Введение 167
Законы Кирхгофа 167
Принцип суперпозиции 170
Предварительный анализ цепей постоянного тока 172
Теорема Тевенина—Гельмгольца 176
Генератор неизменяющегося постоянного тока 178
Теорема Нортона 179
Эквивалентные схемы Тевенина и Нортона 180
Теорема о максимуме отдаваемой мощности 182
54. Переменный ток и напряжение переменного тока 184
Введение 184
Генератор переменного тока 184
Форма сигналов переменного тока 185
Величины переменного тока 186
Уравнение гармонической волны 189
Сложение и вычитание синусоидальных величин 191
Выпрямление переменного тока 193
55. Однофазные последовательные цепи переменного тока 194
Цепь переменного тока с чисто активным сопротивлением 194
Цепь переменного тока с чисто индуктивным сопротивлением 194
Цепь переменного тока с чисто ёмкостным сопротивлением 195
Последовательные *R-L* цепи переменного тока 196
Последовательные *R-C* цепи переменного тока 198
Последовательные *R-L-C* цепи переменного тока 200
Последовательно соединённые импедансы 201
Резонанс последовательного контура 202
Добротность 204
Полоса частот 205
Избирательность резонансного контура 206
Мощность цепей переменного тока 206
Треугольник мощностей и коэффициент мощности 208
56. Однофазные параллельные цепи переменного тока 210
Введение 210

R-L параллельная цепь переменного тока 210
R-C параллельная цепь переменного тока..... 212
L-C параллельная цепь 213
L-R-C параллельная цепь переменного тока..... 214
Параллельный резонанс и добротность 218
Параллельный резонанс 218
Резонансная частота 218
Резонансное сопротивление 219
Заграждающий фильтр 219
Добротность 219
57. Переходные процессы в цепях постоянного тока..... 221
Введение 221
Зарядка конденсатора 221
Постоянная времени для *R-C* цепи..... 223
Кривые переходного процесса *R-C* цепи..... 223
Разрядка конденсатора..... 226
Рост силы тока в *L-R* цепи 228
Постоянная времени *L-R* цепи 230
Кривые переходного процесса *L-R* цепи..... 230
Спад тока в *L-R* цепи..... 231
Переключаемые индуктивные цепи 233
Влияние постоянной времени на сигнал прямоугольной формы 234
Интегрирующая цепь 234
Дифференцирующая цепь..... 235
58. Операционные усилители..... 236
Введение 236
Передаточная характеристика 237
Отрицательная обратная связь..... 238
Ширина полосы частот 238
Некоторые параметры ОУ..... 239
Входной ток 239
Разность входных токов 239
Входное напряжение смещения..... 239
Коэффициент ослабления синфазного сигнала 239
Скорость нарастания выходного напряжения 240
ОУ в качестве инвертирующего усилителя..... 240
Коэффициент усиления 241
Входной импеданс 242
ОУ в качестве неинвертирующего усилителя..... 243
Коэффициент усиления 243
Входной импеданс 244
ОУ в качестве повторителя напряжения 244

ОУ в качестве сумматора 245
ОУ в качестве компаратора напряжений 247
Светочувствительная схема сигнализации 248
ОУ в качестве интегратора 249
ОУ в качестве дифференциального усилителя 251
Цифро-аналоговое преобразование 252
Аналогово-цифровое преобразование 255
59. Трёхфазные системы 257
Введение 257
Трёхфазные источники тока 257
Соединение звездой 259
Соединение треугольником 261
Соединение звездой 264
Соединение треугольником 264
Мощность в трёхфазных системах 263
Измерение мощности в трёхфазных системах 265
Метод с одним ваттметром для симметричной нагрузки 265
Метод с двумя ваттметрами для симметричных и несимметричных нагрузок 265
Метод с тремя ваттметрами для трёхфазной четырёхпроводной системы для симметричной и несимметричной нагрузки 266
Сравнение соединений нагрузок звездой и треугольником ... 267
Преимущества трёхфазных систем 267
60. Трансформаторы 268
Введение 268
Принцип работы трансформатора 268
Векторная диаграмма ненагруженного трансформатора 270
Уравнение ЭДС трансформатора 271
Векторная диаграмма трансформатора под нагрузкой 272
Конструкции трансформаторов 273
Эквивалентная схема трансформатора 274
Изменение выходного напряжения трансформатора 276
Потери и коэффициент полезного действия трансформаторов 277
Потери мощности в трансформаторах 277
Коэффициент полезного действия трансформатора 278
Максимальный коэффициент полезного действия 279
Согласование сопротивлений источника питания и нагрузки 279
Автотрансформаторы 280
Экономия меди при изготовлении автотрансформаторов 282
Преимущества автотрансформаторов 282

Недостатки автотрансформаторов 282
Применение автотрансформаторов 283
Изолирующие трансформаторы 283
Трёхфазные трансформаторы 283
Токовые трансформаторы 284
Трансформаторы напряжения 286
61. Машины постоянного тока 287
Введение 287
Механическое действие электрического тока 287
Устройство машины постоянного тока 289
Параллельные, последовательные и смешанные обмотки 290
ЭДС, генерируемая обмотками якоря 291
Генераторы постоянного тока 292
Типы генераторов постоянного тока и их характеристики 292
Генератор с независимым возбуждением 292
Генератор параллельного возбуждения 293
Генератор последовательного возбуждения 295
Генератор смешанного возбуждения 296
Потери мощности в машинах постоянного тока 298
Коэффициент полезного действия генератора постоянного тока 298
Электродвигатель постоянного тока 300
Противо-ЭДС и полная электрическая мощность 300
Вращающий момент электродвигателя 301
Типы электродвигателей и их характеристики 302
Электродвигатель параллельного возбуждения 302
Электродвигатель последовательного возбуждения 304
Электродвигатель смешанного возбуждения 306
Коэффициент полезного действия электродвигателей постоянного тока 308
Стартёр электродвигателя постоянного тока 309
Управление скоростью электродвигателя постоянного тока 310
Электродвигатель с параллельным возбуждением 310
Электродвигатель с последовательным возбуждением 311
Охлаждение электродвигателя 312
62. Электродвигатели переменного тока 313
Введение 313
Создание вращающегося магнитного поля 313
Скорость синхронизации 316
Устройство трёхфазного асинхронного двигателя 318
Принцип работы трёхфазного асимметричного двигателя 319

Скольжение 320
ЭДС и частота вращения ротора 321
ЭДС ротора 321
Частота ротора 321
Импеданс и ток ротора 322
Активное сопротивление ротора 322
Реактивное сопротивление ротора 322
Импеданс ротора 322
Ток ротора 323
Потери на медь 323
Потери асинхронного двигателя и коэффициент полезного действия 324
Уравнение вращающего момента для асинхронного двигателя 326
Характеристики «вращающий момент/скорость» 327
Методы запуска асинхронных двигателей 329
Короткозамкнутый ротор 329
Фазный ротор 331
Достоинства асинхронных двигателей с короткозамкнутым ротором 331
Достоинства асинхронных двигателей с фазным ротором 332
Двухклеточный асинхронный двигатель 332
Применение трехфазных асинхронных двигателей 333
Однофазный асинхронный двигатель 333
Трёхфазный синхронный двигатель 333
Однофазные синхронные двигатели 334
63. Комплексные числа и операции над ними 335
Понятие комплексных чисел 335
Операции с использованием декартовых комплексных чисел 337
Сложение и вычитание 337
Умножение 337
Сопряжённые комплексные числа 338
Деление 338
Комплексные уравнения 339
Комплексное число в тригонометрической форме 339
Умножение и деление комплексных чисел в тригонометрической форме 341
Умножение 341
Деление 341
Возведение в степень комплексных чисел и извлечение корней из них (теорема Муавра) 342

64. Анализ последовательных цепей переменного тока с применением комплексных чисел ... 344
Введение ... 344
Цепь переменного тока с чисто активным сопротивлением ... 344
Чисто индуктивная цепь переменного тока ... 345
Чисто ёмкостная цепь переменного тока ... 345
R-L последовательная цепь ... 346
R-C последовательная цепь ... 348
R-L-C последовательная цепь ... 350
65. Анализ параллельных цепей переменного тока с применением комплексных чисел ... 353
Введение ... 353
Проводимость активная, реактивная и полная ... 353
Параллельные цепи переменного тока ... 354
Распределение тока в цепях переменного тока ... 356
66. Мощность и коэффициент мощности в цепях переменного тока ... 360
Мощность в цепях переменного тока ... 360
Треугольник мощностей и коэффициент мощности ... 362
Определение мощности с применением комплексных чисел ... 364
Увеличение коэффициента мощности ... 365
67. Мосты переменного тока ... 369
Введение ... 369
Состояние равновесия в измерительных мостах переменного тока ... 369
Процедура определения уравнений равновесия для любого моста переменного тока ... 371
Типы индикаторов ... 371
Разновидности мостовых схем переменного тока ... 372
Простой мост Максвелла ... 372
Мост Хэя ... 374
Мост Оуэна ... 375
Мост Максвелла—Вина ... 375
Мост Саути ... 376
Мост Шеринга ... 376
Мост Вина ... 377
68. Последовательный резонанс и добротность ... 379
Введение ... 379
Последовательный резонанс ... 379
Добротность ... 382
Повышение напряжения ... 386
Добротность компонентов последовательной цепи и полная добротность ... 388

Ширина полосы частот 388
Избирательность 390
Небольшие отклонения от резонансной частоты 392
69. Параллельный резонанс и добротность 395
Общие понятия о параллельном резонансе 395
Параллельная *L-R-C* цепь 397
Динамическое сопротивление 399
Добротность параллельной *R-L-C* цепи 399
Частота свободных колебаний
и резонансная частота вынужденных колебаний 401
Параллельная *LR-CR* цепь 402
Добротность компонентов параллельной цепи
и полная добротность 404
Небольшие отклонения от резонансной частоты 404
70. Анализ цепей с помощью определителей 406
Введение 406
Решение систем уравнений с помощью определителей 407
Система уравнений с двумя неизвестными 407
Система уравнений с тремя неизвестными 408
Применение законов Кирхгофа к теории цепей 410
71. Анализ цепей методами контурных токов и узловых потенциалов 415
Метод контурных токов 415
Метод узловых потенциалов 417
72. Принцип суперпозиции 422
Введение 422
Применение принципа суперпозиции для цепи
постоянного тока 422
Применение принципа суперпозиции для цепи
переменного тока 425
73. Теорема Тевенина и теорема Нортона 429
Введение 429
Теорема Тевенина 429
Теорема Нортона 434
Эквивалентность цепей Тевенина и Нортона 438
**74. Преобразования «треугольник—звезда»
и «звезда—треугольник»** 442
Введение 442
Соединения «треугольник» и «звезда» 442
Преобразование «треугольник—звезда» 443
Преобразование «звезда—треугольник» 446
75. Теоремы о максимуме отдаваемой мощности и согласование импедансов 449
Теоремы о максимуме отдаваемой мощности 449

Согласование импедансов 452
76. Периодические сигналы сложной формы 456
Введение 456
Основное уравнение периодических сигналов сложной формы 457
Гармонический синтез 458
Действующее и среднее значения величин и коэффициент формы сложного сигнала 460
Действующее значение величин 460
Среднее значение 460
Коэффициент формы 461
Мощность периодического сложного сигнала 461
Коэффициент мощности 462
Гармоники в однофазной цепи 463
«Чистое» сопротивление 464
«Чистая» индуктивность 464
«Чистая» ёмкость 465
Селективный резонанс 468
Источники гармоник 470
77. Численные методы гармонического анализа 477
Введение 477
Гармонический анализ на основе данных, представленных в виде таблицы или графика 477
Оценка сложных сигналов 483
78. Диэлектрики и диэлектрические потери 484
Электрические поля, ёмкость и диэлектрическая проницаемость 484
Поляризация 485
Электрическая прочность диэлектрика 486
Тепловые эффекты 489
Механические свойства 489
Типы конденсаторов, применяемых на практике 489
Жидкие диэлектрики и газовая изоляция 490
Диэлектрические потери и угол потерь 490
Последовательное соединение 490
Параллельное соединение 492
Потери мощности 493
79. Эффекты электрического поля в электротехнических устройствах 495
Введение 495
Ёмкость между концентрическими цилиндрами 496
Напряжённость электрического поля в диэлектрике 498
Размеры самого экономичного кабеля 499

Ёмкость изолированной двухпроводной линии 500
Энергия, накопленная в электрическом поле..... 500
Скин-эффект 501
Индуктивность концентрического цилиндра (или коаксиального кабеля)..... 502
Индуктивность изолированной двухпроводной линии 502
Энергия, накопленная в магнитном поле 503
80. Аттенюаторы..... 504
Введение 504
Четырёхполюсники 504
Характеристический импеданс..... 505
Логарифм отношения двух мощностей 505
Симметричный *T*-образный аттенюатор 507
Расчёт симметричного *T*-образного аттенюатора..... 507
Симметричный π-образный аттенюатор..... 508
Расчёт симметричного π-образного аттенюатора 509
Вносимые потери 510
Асимметричные *T*- и π-образные аттенюаторы 512
Г-образный аттенюатор..... 516
Каскадное соединение четырёхполюсников 516
81. Фильтры 519
Введение 519
Фильтры нижних частот..... 519
Фильтры верхних частот 521
Полосовые фильтры 523
Заграждающие фильтры..... 524
82. Модуляция..... 526
Введение 526
Амплитудная модуляция 526
Частотная модуляция 527
Девиация частоты, диапазон изменения частоты и модулирующий индекс 528
Фазовая модуляция 529
Импульсная модуляция 529
Импульсно-кодовая модуляция 530
83. Двупроводные линии связи (длинные линии)..... 532
Введение 532
Первичные параметры линий связи..... 532
Задержка по фазе, длина волны и скорость распространения 534
Задержка по фазе 535
Длина волны 535
Скорость распространения 536

Вторичные параметры линий связи 537
Связь характеристического импеданса и коэффициента распространения волны с первичными параметрами линии 538
Искажения в линиях связи 540
Отражение волны и коэффициент отражения 541
Энергия, связанная с распространяющейся волной..... 541
Коэффициент отражения..... 542
Стоячие волны и коэффициент стоячей волны 543
Коэффициент стоячей волны 548
ПРЕДМЕТНЫЙ УКАЗАТЕЛЬ 550

Часть третья

От электрических зарядов и магнитов к электро-генераторам, транзисторам и каналам связи

40. ВВЕДЕНИЕ В ЭЛЕКТРИЧЕСКИЕ ЦЕПИ

Символьные обозначения электрических компонентов

Разветвлённые электрические цепи часто называют *электрическими схемами*. Для их отображения на бумаге или на экране дисплея используют чертежи, на которых с помощью условных знаков (символов) и линий обозначены отдельные компоненты и проводники, соединяющие их.

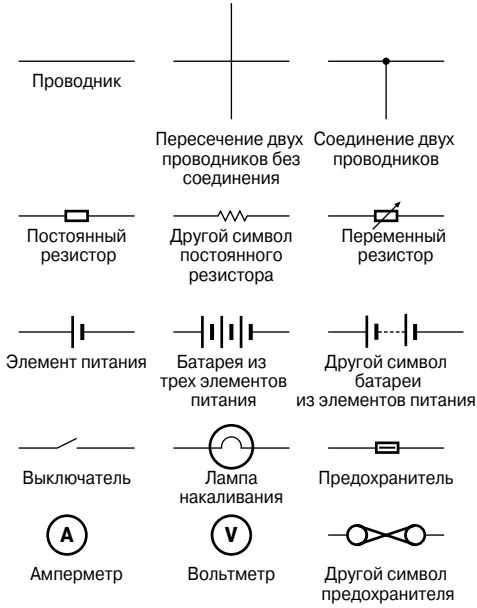

Рис. 40.1

На **Рис. 40.1** представлены наиболее распространённые символы компонентов, образующих электрические цепи.

О других компонентах электрических схем (конденсаторах, транзисторах и т.п.) и их назначении речь пойдёт в последующих главах.

Блок-схемы электрических/электронных систем

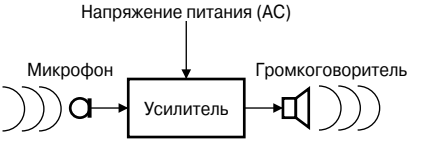

Рис. 40.2

Электрическая/электронная блок-схема — это группа компонентов, соединение которых выполняет предписанную функцию. На **Рис. 40.2** показана простейшая система оповещения по трансляционной сети, где микрофон используется как прибор, принимающий акустическую энергию в форме волн звукового

давления и преобразующий её в электрическую энергию в форме небольших напряжений и токов, называемых *электрическими сигналами*.

Затем сигнал, поступивший от микрофона, усиливается с помощью электронного устройства, содержащего транзисторы и интегральные схемы, после чего поступает на громкоговоритель.

Подсистема — это часть системы, выполняющая определённую функцию в системе. Усилитель, показанный на **Рис. 40.2**, — пример такой подсистемы.

Компонент, или *элемент,* — это, как правило, наименьшая часть системы, у которой есть определённая и чётко обозначенная функция. На **Рис. 40.2**, например, таким элементом является микрофон.

В целом **Рис. 40.1** отображает то, что называют *блок-схемой*.

Работу электрических/электронных систем, которые часто бывают очень сложными, легче понять, если их представить в виде такой блок-схемы. Для того чтобы понять, как работает вся система, совсем не обязательно досконально знать, что происходит в каждой подсистеме.

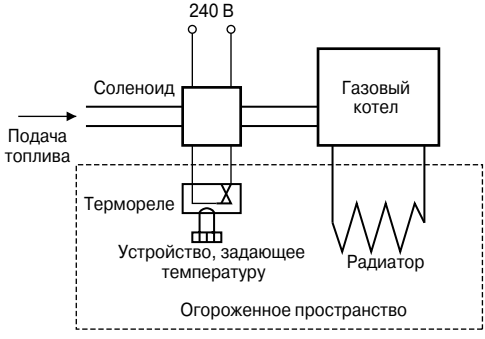

Рис. 40.3

Другой пример технической системы представлен на **Рис. 40.3**, где показана система контроля температуры, включающая источник тепла (например, газовый нагреватель), блок управления подачей топлива (например, электромагнитный клапан), термореле и источник электроэнергии.

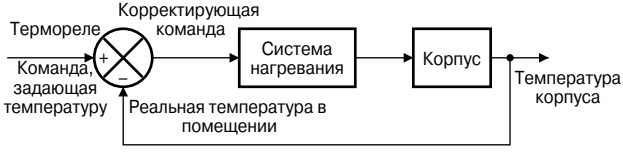

Рис. 40.4

Эта система может быть представлена в виде блок-схемы (**Рис. 40.4**); термореле сравнивает температуру в помещении с заданной желаемой температурой и регулирует выключение/включение переключателя.

Существует много типов технических систем. *Система связи* — один из примеров, где локальная сеть могла бы включать в себя сервер, коаксиальный кабель, сеть адаптеров, несколько компьютеров и лазерный принтер. *Электромеханическая система* — ещё один пример, где электрическая система автомобиля могла бы содержать батарею, двигатель, стартёр, катушку зажигания, прерыватель контакта и распределительный элемент. Все подобные системы могут быть представлены блок-схемами.

Электрический ток и количество электричества

Все *атомы* состоят из *протонов*, *нейтронов* и *электронов*. Протоны, положительно заряженные частицы, и нейтроны, частицы, не имеющие заряда, входят в состав *атомного ядра*. Вне ядра находятся микроскопические отрицательно заряженные частицы, называемые электронами. Атомы различных материалов отличаются друг от друга тем, что обладают разным числом протонов, нейтронов и электронов. В атоме существует равное число протонов и электронов, и они, как говорится, находятся в электрическом равновесии, так как заряды положительных и отрицательных частиц уравновешивают друг друга.

Если в атоме больше двух электронов, они образуют *электронные оболочки*, находящиеся на некоторых определённых расстояниях от атомных ядер.

Все атомы притягиваются друг к другу благодаря мощной силе притяжения, существующей между ядрами и электронами. Однако электроны на внешней оболочке атома притягиваются ядром меньше, чем электроны, находящиеся на более близких к нему оболочках.

Атом может потерять электрон, и тогда он превращается в положительно заряженный *ион*, который уже не находится в электрическом равновесии, а следовательно, может притягивать к себе электрон другого атома. Электроны, движущиеся от од-

ного атома к другому, называются *свободными электронами*. Такое хаотичное движение может существовать само по себе. Однако если к материалу приложить *электрическое напряжение*, то электроны, как правило, начинают двигаться в определённом направлении. Такое движение свободных электронов, называемое *дрейфом*, создаёт электрический поток, или ток. Следовательно, *ток — это разновидность движения заряженных частиц*.

Проводники — это твёрдые тела, содержащие электроны, слабо связанные с ядром, и поэтому имеющие возможность легко перемещаться по материалу от одного атома к другому. *Изоляторы* — это материалы, электроны которых имеют сильные связи со своими атомами.

Единицу *электрического заряда Q* называют *кулоном* [Кл] (1 кулон равен заряду 6.24×10^{18} электронов).

Если в проводнике дрейф электронов происходит со скоростью 1 кулон в секунду, то говорят, что протекающий в результате ток равен одному *амперу* [А].

Следовательно, 1 ампер = 1 кулон в секунду, или 1 А = 1 Кл/с.

Соответственно 1 кулон = 1 ампер-секунда, или 1 Кл = 1 А·с.

Обобщая, можно сказать, что, если I — ток, измеряемый в амперах, а t — время в секундах, в течение которого течёт ток, то $I \times t$ характеризует количество электрического заряда в кулонах, то есть количество перемещённого электрического заряда

$$\boxed{Q = Q \times t}$$

Например, если ток силой 10 ампер течёт в течение четырёх минут, количество перемещённого электричества

$$Q = It = 10 \times 240 = 2\,400 \text{ Кл}.$$

Электрический потенциал и ЭДС

Единица *электрического потенциала — вольт* [В]. Один вольт — это один джоуль на кулон [Дж/Кл]. Один вольт определяют как разность потенциалов между двумя точками проводника, который, при токе в один ампер, рассеивает мощность в один ватт, то есть

$$\text{вольт} = \frac{\text{ватт}}{\text{ампер}} = \frac{\text{джоуль/секунда}}{\text{ампер}} =$$

$$= \frac{\text{джоуль}}{\text{ампер-секунда}} = \frac{\text{джоуль}}{\text{кулон}}.$$

Изменение электрического потенциала между двумя точками электрической цепи называют *разностью потенциалов*.

Электродвижущая сила (*ЭДС*), обеспечиваемая источником энергии, например батареей или генератором, также измеряется в вольтах.

Для того чтобы между двумя точками цепи протекал постоянный ток, необходимо, чтобы между ними существовала разность потенциалов, или *электрическое напряжение V.* Если требуется, чтобы в цепи протекал ток, цепь, включающая источник электроэнергии, должна быть замкнута.

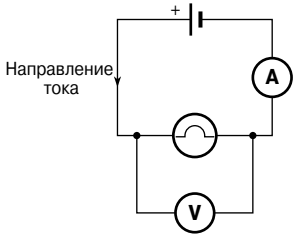

Рис. 40.5

На **Рис. 40.5** показан элемент питания, подсоединённый к лампе накаливания. Принято считать, что ток течёт от положительного электрода элемента по цепи к отрицательному электроду.

Сопротивление и проводимость

Электрический ток подвержен трению. Это трение, или противодействие, называется электрическим *сопротивлением R* и является свойством проводника, которое ограничивает ток. Единица электрического сопротивления — *ом* [Ом]. Один ом определяют как сопротивление току силой один ампер, протекающему через это сопротивление, когда к нему подсоединено напряжение в один вольт.

$$\text{Сопротивление} = \frac{\text{разность потенциалов}}{\text{сила тока}},$$

то есть

$$\boxed{R = \frac{V}{I}}$$

где V — разность потенциалов в вольтах между двумя точками,
I — ток, текущий между этими точками, в амперах.

Компоненты электрических цепей, обладающие сопротивлением электрическому току, называют *резисторами*. С их помощью создаётся требуемая разность потенциалов, ограничивается ток и т.д. Резисторы могут быть постоянными (их сопротивление не может быть изменено) и переменными, имеющими регулятор подстройки сопротивления.

Величину, обратную сопротивлению, называют *проводимостью*. Следовательно, проводимость

$$G = \frac{1}{R}$$

Единица проводимости — *сименс* [См].

Основные электроизмерительные приборы

Амперметр — это прибор для измерения силы тока; в цепь он включается последовательно с элементами, через которые протекает ток. На **Рис. 40.5** показан соединённый последовательно с лампой амперметр, который измеряет ток, протекающий через эту лампу. Чтобы влияние самого амперметра на величину тока, протекающего в цепи, было минимальным, он должен обладать очень низким сопротивлением.

Вольтметр — это прибор для измерения разности потенциалов. Его следует подсоединять параллельно к той части цепи, разность потенциалов которой необходимо измерить. Чтобы через вольтметр не протекал слишком большой ток, он должен иметь очень высокое сопротивление.

Омметр — это прибор для измерения сопротивлений.

Мультиметр, или универсальный измерительный прибор, можно использовать для измерения и напряжения, и силы тока, и сопротивления. Типичный пример такого прибора — *ампервольтметр*.

Электронный осциллограф можно использовать как для наблюдения за формой сигнала, так и для измерения напряжения и силы тока. На экране прибора видно двигающееся пятно света. То, насколько пятно отклонилось от своего первоначального положения, зависит от разности потенциалов, приложенной к выводам осциллографа, и от выбранного диапазона напряжений. Это смещение откалибровано в «вольтах на сантиметр». Например, если пятно сместилось на 3 см и масштаб составляет 10 В/см, то величина ЭДС равна 3 см × 10 В/см, то есть 30 В.

(Более подробно описание приборов для измерения электрических величин см. в гл. 50.)

Линейные и нелинейные компоненты электрических схем

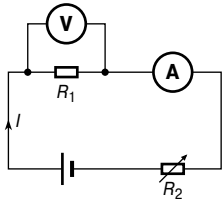

Рис. 40.6

На **Рис. 40.6** показана электрическая цепь, где ток I может быть изменён с помощью резистора переменного сопротивления R_2.

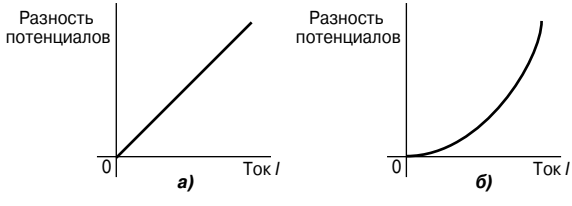

Рис. 40.7

При различных значениях R_2 с помощью амперметра измеряют ток, протекающий в резисторе R_1, и разность потенциалов на концах R_1, показанную вольтметром. По результатам замеров строят показанную на **Рис. 40.7а** зависимость разности потенциалов от тока.

График зависимости в виде прямой, проходящей через начало координат, показывает, что ток прямо пропорционален разности потенциалов.

Так как градиент, то есть $\frac{\text{разность потенциалов}}{\text{сила тока}}$, — это величина постоянная, то и сопротивление R_1 постоянно. Следовательно, резистор — это пример *линейного компонента*.

Если резистор R_1 на **Рис. 40.6** заменить таким компонентом, как лампа, и снимать показания вольтметра для разных токов, то получится кривая, показанная на **Рис. 40.7б**. Так как градиент в данном случае изменяется, лампа — это пример *нелинейного компонента*.

Закон Ома

Закон Ома гласит, что ток I, протекающий по цепи, прямо пропорционален приложенному напряжению V и обратно пропорционален сопротивлению R при постоянной температуре. Следовательно,

$$\boxed{I = \frac{V}{R}} \quad \text{или} \quad \boxed{V = IR} \quad \text{или} \quad \boxed{R = \frac{V}{I}}$$

Например, ток, протекающий через резистор, равен 0.8 А. Если разность потенциалов составляет 20 В, то по закону Ома

$$R = \frac{V}{I} = \frac{20}{0.8} = \frac{200}{8} = \mathbf{25\ Ом}.$$

Множители и делители

Ток, напряжение и сопротивление зачастую бывают очень большими или очень маленькими. Поэтому часто для сокращения записи применяют множители или делители единиц, о чём рассказывалось в гл. 1 кн 1. Наиболее распространённые из них представлены в **Табл. 40.1**.

Таблица 40.1

Приставка	Наименование	Значение действия	Пример
М	мега	умножить на 1 000 000 (то есть $\times 10^6$)	2 МОм = = 2 × 1 000 000 Ом = = 2 000 000 Ом
к	кило	умножить на 1 000 (то есть $\times 10^3$)	10 кВ = 10 × 1 000 В = 10 000 вольт
м	мили	разделить на 1 000 (то есть $\times 10^{-3}$)	25 мА = $\frac{25}{1\,000}$ А = = 0.025 ампер
мк	микро	разделить на 1 000 000 (то есть $\times 10^{-6}$)	50 мкВ = $\frac{50}{1\,000\,000}$ В = = 0.000005 вольт

Например, батарея 100 В подсоединена к резистору и создаёт ток силой 5 мА. Сопротивление резистора в этом случае равно

$$R = \frac{V}{I} = \frac{100}{5 \times 10^{-3}} = \frac{100 \times 10^3}{5} = 20 \times 10^3 = \mathbf{20\ кОм}.$$

Если напряжение уменьшить, к примеру, до 25 В, то потечёт ток, равный

$$I = \frac{V}{R} = \frac{25}{20 \times 10^3} = \frac{25}{20} \times 10^{-3} = \mathbf{1.25\ мА}.$$

Проводники и изоляторы

Проводник — это материал, обладающий низким сопротивлением, что позволяет току течь через него без больших потерь. Все металлы являются проводниками, в их числе медь, алюминий, бронза, платина, серебро, золото. Графит также является проводником.

Изолятор — это материал, обладающий высоким сопротивлением, которое не даёт току возможность течь через него. К изоляторам относятся пластмасса, резина, стекло, фарфор, воздух, бумага, пробка, слюда, керамика и некоторые масла.

Электрическая мощность

Произведение разности потенциалов V и силы тока I определяет *мощность* P, рассеиваемую электрической цепью. Единица мощности — *ватт* [Вт].
Следовательно,

$$P = V \times I$$

Применяя закон Ома, можно показать, что мощность можно также выразить как произведение сопротивления квадрата тока, протекающего через это сопротивление, то есть

$$P = I^2 R$$

или

отношение квадрата разности потенциалов на сопротивлении к этому сопротивлению, то есть

$$P = \frac{V^2}{R}$$

Таким образом, существуют три формулы, по которым можно подсчитать мощность.

Например, если через резистор с сопротивлением 5 кОм течёт ток силой 4 мА, то рассеиваемая на резисторе мощность равна

$$P = I^2R = (4 \times 10^{-3})^2(5 \times 10^3) = 16 \times 10^{-6} \times 5\ 10^3 =$$
$$= 80 \times 10^{-3} = \mathbf{0.08\ Вт}, \text{ или } \mathbf{80\ мВт}.$$

С другой стороны,
так как $I = 4 \times 10^{-3}$ и $R = 5 \times 10^3$, то по закону Ома напряжение

$$V = IR = 4 \times 10^{-3} \times 5 \times 10^3 = \mathbf{20\ В}.$$

Следовательно, мощность

$$P = V \times I = 20 \times 4 \times 10^{-3} = \mathbf{80\ мВт}.$$

Электроэнергия

$$\text{Электрическая энергия} = \text{мощность} \times \text{время}$$

Если мощность измерять в ваттах, а время — в секундах, то тогда единица *электрической энергии* — ватт-секунда, или *джоуль* [Дж].

Если мощность измерять в киловаттах, а время в часах, то единица энергии — *киловатт-час* [кВт·час], который в быту зачастую называют «единицей электричества». «Счётчик электроэнергии», который устанавливают в домах, регистрирует количество использованных киловатт-часов, а следовательно, является счётчиком энергии.

$$1 \text{ киловатт-час} = 1\,000 \text{ ватт-час} = 1\,000 \times 60 \times 60 =$$
$$= 3\,600\,000 \text{ ватт-секунд, или джоулей.}$$

Например, электрическое оборудование в офисе потребляет ток 13 А от источника питания 240 В. Оборудование работает в течение 30 часов каждую неделю, а 1 кВт энергии стоит 7 пенсов. Определим еженедельные затраты на электроэнергию.

$$\text{Мощность} = VI \text{ ватт} = 240 \times 13 = 3\,120 \text{ Вт} = \mathbf{3.12\ кВт}.$$

$$\text{Затраченная энергия} = \text{мощность} \times \text{время} = (3.12 \text{ кВт}) \times (30 \text{ ч.}) =$$
$$= \mathbf{93.6\ кВт{\cdot}ч}.$$

При стоимости 7 пенсов за 1 киловатт-час вся затраченная электроэнергия стоит

$$93.6 \times 7 = 655.2 \text{ пенса.}$$

Итого, **еженедельная стоимость электричества = £ 6.55**.

Основные эффекты электрического тока

К трём основным последствиям работы электрической цепи при протекании в ней тока относят: эффект магнитного поля, химический и тепловой эффекты.

Эффекты электрического тока находят применение во многих приборах и технологических процессах.

Магнитный эффект: звонки, реле, моторы, генераторы, трансформаторы, телефоны, зажигание в автомобиле, подъёмные магниты и др. (см. гл. 47).

Химический эффект: первичные и вторичные элементы питания и гальваническое покрытие (см. гл. 42).

Тепловой эффект: электроплиты, водные нагреватели, электрические камины, утюги, топки, чайники, паяльники и т. п.

Предохранители

Предохранитель применяют для того, чтобы предотвратить перегрузку электрической цепи. Предохранитель на основе проволоки из материала с низкой температурой плавления использует тепловой эффект электрического тока. Предохранитель вставляют в электрическую цепь, и если ток становится слишком большим, то проволока предохранителя плавится, и цепь

размыкается. На электрических схемах предохранитель обозначают символом, показаным на **Рис. 40.1**.

Например, мощность электрического тостера, подсоединённого к источнику питания 240 В, равна 1 кВт.

Рассеиваемая мощность равна $P = VI$,
откуда сила тока

$$I = \frac{P}{V} = \frac{1\,000}{240} = \frac{100}{24} = \mathbf{4.17\ A.}$$

Следовательно, для тостера следует ставить **предохранитель на 5 А**.

41. ЭЛЕКТРИЧЕСКОЕ СОПРОТИВЛЕНИЕ МАТЕРИАЛОВ

Сопротивление и удельное сопротивление

Четыре фактора определяют электрическое сопротивление проводника: длина проводника, площадь поперечного сечения проводника, тип материала и температура материала.

Сопротивление R прямо пропорционально длине проводника *l*, то есть $R \sim l$. Это значит, что если длина отрезка провода, например, удваивается, то сопротивление тоже увеличивается в 2 раза.

Сопротивление *R* обратно пропорционально площади поперечного сечения проводника *A*, то есть $R \sim \frac{1}{A}$. Это значит, что если, например, удвоить площадь поперечного сечения отрезка провода, то сопротивление уменьшится в 2 раза.

Поскольку $R \sim l$ и $R \sim \frac{1}{A}$, то можно записать $R \sim \frac{l}{A}$. Если ввести в это соотношение коэффициент пропорциональности, то можно делать поправки на применяемый материал.

Коэффициент пропорциональности называют *удельным сопротивлением* материала и обозначают символом ρ (греческая буква ро).

Тогда сопротивление можно определить отношением

$$R = \frac{\rho l}{A}$$

Единица удельного сопротивления ρ — *ом-метр* [Ом·м].

Величина удельного сопротивления любого материала равна сопротивлению единичного куба этого материала, измеренному между его противоположными гранями.

Величина удельного сопротивления зависит от температуры; ниже приведены значения удельного сопротивления некоторых материалов, полученные при комнатной температуре.

Серебро	1.46×10^{-8} Ом·м (или 0.0146 мкОм·м)	Графит	10×10^{-8} Ом·м (или 0.10 мкОм·м)
Медь	1.7×10^{-8} Ом·м (или 0.017 мкОм·м),	Стекло	1×10^{10} Ом·м (или 10^{4} мкОм·м)
Алюминий	2.6×10^{-8} Ом·м (или 0.026 мкОм·м)	Слюда	1×10^{13} Ом·м (или 10^{7} мкОм·м)

Стоит обратить внимание на то, что хорошие проводники электричества обладают низким удельным сопротивлением, а хорошие изоляторы — очень высоким.

Например, сопротивление силового кабеля из алюминия длиной 2 км, при площади поперечного сечения кабеля 100 мм^2, равно

$$R = \frac{\rho l}{A} = \frac{(2.6 \times 10^{-8}\ \text{Ом·м})(2\,000\ \text{м})}{(100 \times 10^{-6}\ \text{м}^2)} =$$

$$= \frac{0.0026 \times 2\,000}{100}\ \text{Ом} = \mathbf{052\ Ом.}$$

Температурный коэффициент сопротивления

Как правило, с ростом температуры материала сопротивление проводников увеличивается, а изоляторов — уменьшается, однако сопротивление некоторых особых сплавов остаётся почти постоянным.

Температурный коэффициент сопротивления материала равен изменению величины сопротивления резистора в один ом, изготовленного из этого материала, при увеличении температуры на 1°С.

Температурный коэффициент сопротивления обозначают символом α (греческая буква альфа).

Следовательно, если медный провод, сопротивление которого 1 Ом, нагреть на 1°С, то сопротивление станет равным 1.0043 Ом. Это означает, что для меди $\alpha = 0.0043$ Ом/Ом·°С = 0.0043/°С. То есть единица температурного коэффициента сопротивления — 1/°С, или °С$^{-1}$.

Если медный провод сопротивлением 1 Ом нагреть до 100°С, то его сопротивление при 100°С станет равным $1 + 100 \times 0.0043 = 1.43$ Ом.

Ниже приводятся некоторые типичные значения температурного коэффициента сопротивления для некоторых материалов при 0°С.

Медь	0.0043/°С	Алюминий	0.0038/°С
Никель	0.0062/°С	Графит	–0.0048/°С
Константан	0	Нихром	0.0001/° С

(Отрицательный знак у температурного коэффициента сопротивления графита означает, что с ростом температуры сопротивление падает.)

Если сопротивление материала при 0°С известно, то сопротивление при любой другой температуре можно определить по формуле

$$\boxed{R_\theta = R_0(1 + \alpha_0\theta)}$$

где R_0 — сопротивление при 0°C,

R_θ — сопротивление при температуре θ°C,

α_0 — температурный коэффициент сопротивления при 0°C.

Например, катушка медного провода обладает сопротивлением 100 Ом, когда её температура равна 0°C. Определим сопротивление этой же катушки при 70°C (величина температурного коэффициента сопротивления меди 0.0043/°C при 0°C).

$$R_{70} = R_0(1 + \alpha_0\theta) = 100[1 + (0.0043)(70)] =$$
$$= 100[1 + (0.301)] = \mathbf{130.1\ Ом}.$$

Если сопротивление материала при комнатной температуре (примерно 20°C) R_{20} и температурный коэффициент сопротивления при 20°C α_{20} известны, то сопротивление R_θ при температуре θ°C равно

$$\boxed{R_\theta = R_{20}[1 + \alpha_{20}(\theta - 20)]}$$

Например, катушка медного провода имеет сопротивление 10 Ом при температуре 20°C. Определим сопротивление катушки после её нагрева до температуры 100 °C, если температурный коэффициент сопротивления меди при 20°C равен 0.004/°C.

$$R_{100} = 10[1 + (0.004)(100 - 20)] =$$
$$= 10[1 + 0.32] = 10(1.32) = \mathbf{13.2\ Ом}.$$

Если сопротивление при 0°C неизвестно, но известно при некоей другой температуре θ_1, тогда сопротивление при любой температуре можно вычислить по формулам

$$R_1 = R_0(1 + \alpha_0\theta_1)$$

и

$$R_2 = R_0(1 + \alpha_0\theta_2).$$

Делением одного уравнения на другое получаем

$$\boxed{\frac{R_1}{R_2} = \frac{1 + \alpha_0\theta_1}{1 + \alpha_0\theta_2}}$$

где R_2 — сопротивление при температуре θ_2.

Например, медный провод обладает сопротивлением 200 Ом при температуре 20°C. Через провод течёт ток, нагревая его до 90°C. Определим сопротивление провода при 90°C, полагая, что

температурный коэффициент сопротивления равен 0.004/°С при 0°С.

$$R_{90} = \frac{R_{20}[1 + 90\alpha_0]}{[1 + 20\alpha_0]} = \frac{200[1 + 90(0.004)]}{[1 + 20(0.004)]} = \frac{200[1 + 0.36]}{[1 + 0.08]} =$$

$$= \frac{200(1.36)}{(1.08)} = \mathbf{251.85\ Ом}.$$

Цветовое кодирование резисторов и их омические значения

Цветовой код для постоянных резисторов

Цветовой код для постоянных резисторов дан в **Табл. 41.1.**

Таблица 41.1

Цвет	Обозначение	Множитель	Допуск
Серебряный	—	10^{-2}	±10%
Золотой	—	10^{-1}	±5%
Черный	0	1	—
Коричневый	1	10	±1%
Красный	2	10^{2}	±2%
Оранжевый	3	10^{3}	—
Жёлтый	4	10^{4}	—
Зелёный	5	10^{5}	±0.5%
Голубой	6	10^{6}	±0.25%
Фиолетовый	7	10^{7}	±0.1%
Серый	8	10^{8}	—
Белый	9	10^{9}	—
Цвет отсутствует	—	—	±20%

Резисторы с двумя значащими цифрами номинала сопротивления маркируют четырьмя полосами.

Например, жёлто-фиолетово-оранжево-красная индикация обозначает 47 кОм с допуском ±2%. (Следует иметь в виду, что первой полосой считают полосу, ближайшую к выводу резистора.)

Резисторы с тремя значащими цифрами номинала сопротивления маркируют пятью полосами.

Например, красно-жёлто-оранжево-коричневая индикация обозначает 249 Ом с погрешностью ±1%. (Следует иметь в виду, что пятая полоса в 1.5...2 раза шире, чем остальные полосы.)

Буквенный и цифровой код для резисторов

Другой способ обозначения номиналов сопротивлений резисторов — это буквенный или цифровой код, показанный в **Табл. 41.2**.

Таблица 41.2

Величина сопротивления	Маркировка
0.47 Ом	R47
1 Ом	1R0
4.7 Ом	4R7
47 Ом	47R
100 Ом	100R
1 кОм	1K0
10 кОм	10K
10 МОм	10M

Допуск обозначают прописными буквами, как это показано ниже.

Допуск	Маркировка
± 1%	F
± 2%	G
± 5%	J
± 10%	K
± 20%	M

Например, R33M = 0.33 Ом ± 20%;
4R7K = 4.7 Ом ± 10%;
390RJ = 390 Ом ± 5%.

42. ХИМИЧЕСКИЕ ЭФФЕКТЫ ЭЛЕКТРИЧЕСТВА

Чтобы проводить электрический ток, материал должен содержать *заряженные частицы*. В *твёрдых веществах* ток переносят электроны. Медь, свинец, алюминий, железо и графит – вот некоторые примеры твёрдых проводников. В *жидкостях* и *газах* ток переносится той частью атома или молекулы, которая приобретает электрический заряд и которая называется *ионом*. Ионы могут быть заряжены как положительно, так и отрицательно; например, ион водорода — H^+, ион меди — Cu^{++}, ион гидроксила — OH^-. Дистиллированная вода не содержит ионов и плохо проводит электричество, а вот солёная вода содержит ионы и поэтому является достаточно хорошим проводником.

Электролиз

Электролиз — это расщепление молекул, образующих жидкость при прохождении через неё электрического тока. Электролиз находит практическое применение при нанесении слоя одного металла на поверхность другого гальваническим способом, при очистке меди, при выделении алюминия из руды и т.д.

Электролит — это компонент, который может быть подвергнут электролизу. К электролитам относятся солёная вода, раствор сульфата меди, серная кислота и др.

Электроды — это два проводника, подводящие ток к электролиту. Электрод, подсоединяемый к положительному полюсу, называется *анодом*, а к отрицательному — *катодом*.

Когда два медных провода, подсоединённых к батарее, помещают в мензурку, наполненную солёной водой, через этот раствор начинает течь ток. В результате электролиза вода будет разделяться на водород и кислород, а вокруг обоих проводов появятся пузырьки соответствующих газов.

Электролитическое осаждение

Электролитическим осаждением называют электролиз, с помощью которого тонкий слой одного металла наносят на другой. На практике это находит применение, например, в лужении стали, в серебрении никелевых сплавов, в хромировании стали. Если два медных электрода, соединённых с батареей, поместить в сосуд с сульфатом меди в качестве электролита, то на катоде (то есть на электроде, подсоединённом к отрицательному выводу батареи) медь будет нарастать, а анод её потеряет.

Гальванический элемент

Гальванические элементы применяют для преобразования химической энергии в электрическую.

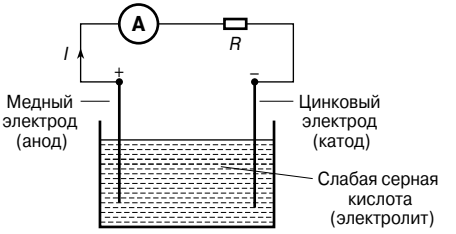

Рис. 42.1

Гальванический элемент содержит два разнородных проводника (электрода), помещённых в электролит. Такая единичная ячейка, содержащая медный и цинковый электроды, показана на **Рис. 42.1**.

Ток между электродами течёт как по внешней цепи, так и в электролите. Помимо приведённой существуют и многие другие электродные пары, например цинк—свинец и цинк—железо. Разность потенциалов, измеренная между электродами, для каждой пары металлов своя. Зная ЭДС каждого металла относительно некоторого стандартного электрода (эту ЭДС называют *нормальным электродным* потенциалом), можно определить ЭДС любой пары металлов.

В качестве стандарта принят водородный электрод. Например, для гальванической пары цинк—медь ЭДС равна

$$E = (+0.34\ \text{В}) - (-0.76\ \text{В}) = \mathbf{1.10\ В}.$$

Электрохимический ряд активности металлов — это последовательность элементов, построенная исходя из значений их электрохимического потенциала относительно водорода. В **Табл. 42.1** приведены некоторые элементы из этого ряда.

Таблица 42.1

Металл	Электродный потенциал	Металл	Электродный потенциал
Калий	–2.92	Свинец	–0.12
Натрий	–2.71	Водород	0
Алюминий	–1.66	Медь	+0.34
Цинк	–0.76	Серебро	+0.799
Железо	–0.44	Графит	+1.42

Гальваническому элементу присущи два недостатка: *поляризация* и *саморазряд*.

Поляризация

Если показанный на **Рис. 42.1** гальванический элемент оставить подсоединённым к внешней цепи в течение некоторого времени, то ток начнёт достаточно быстро спадать.

Это происходит из-за формирования плёнки пузырьков водорода на медном аноде. Этот эффект называют *поляризацией* элемента. Водород препятствует полноценному контакту между медным электродом и электролитом, и поэтому внутреннее сопротивление элемента увеличивается.

Этот эффект можно предотвратить, используя химическое деполяризирующее вещество, или *деполяризатор*, например дихромат калия, ликвидирующий пузырьки водорода, как только они появляются. Это позволяет гальванической ячейке быть проводником постоянного тока. Более подробно процесс поляризации обсуждается в гл. 78.

Саморазряд

Когда технический цинк помещают в разбавленную серную кислоту, начинается выделение водорода и растворение цинка. Причиной служат присутствующие в цинке примеси, такие, как следы железа, образующие с цинком небольшие гальванические элементы. Электролит замыкает эти миниатюрные пары, в результате чего ток локализуется и происходит локальная коррозия. Такой процесс называют *саморазрядом*. Его можно предотвратить, покрывая цинковую поверхность небольшим количеством ртути, отчего на поверхности электрода образуется защитный слой.

Свойства электродных пар

В гальваническом элементе в качестве электродов используются два различных металла, и для предсказания свойств элемента следует рассмотреть положение этих металлов в электрохимическом ряду.

- Из двух металлов электрохимического ряда стоящий выше становится отрицательно заряженным электродом (то есть катодом), и наоборот. Например, цинковый электрод в гальваническом элементе, показанном на **Рис. 42.1**, заряжен отрицательно, а электрод меди — положительно.
- Чем дальше в ряду отстоят друг от друга металлы, тем больше ЭДС элемента.

По электрохимическому ряду можно определять характер активности металлов и их соединений.

- Чем выше стоит металл в ряду, тем быстрее он вступает в реакцию с кислородом, и наоборот.
- Из двух металлических электродов, используемых в гальваническом элементе, тот, который в электрохимическом ряду стоит выше, более склонен к растворению в электролите.

Коррозия

Коррозия — это постепенное разрушение металла во влажной атмосфере в результате процессов, аналогичных происходящим в гальваническом элементе. Для образования ржавчины, являющейся следствием коррозии, кроме влаги и воздуха необходимо ещё наличие анода, катода и электролита. Часто корродируют металлы, далеко отстоящие друг от друга в электрохимическом ряду, но находящиеся в близком контакте при наличии электролита. Например, если латунный клапан установить в нагревательную систему, изготовленную из стали, то коррозия возникнет неизбежно.

Следствием коррозии является ослабление конструкций, сокращение времени жизни деталей и материалов, изнашивание материалов и затраты на ремонт.

Коррозию можно предотвратить, если покрыть металл слоем краски, смазки, пластиком, эмалью или нанести тонкий слой олова или хрома. Также на элементы конструкций, содержащих железо, с помощью гальванотехники можно нанести тонкий слой цинка, который поможет избежать появления в металле ржавчины.

ЭДС и внутреннее сопротивление гальванического элемента

Электродвижущая сила (ЭДС) гальванического элемента — это разность потенциалов между его выводами в то время, когда он не подсоединён к нагрузке (то есть элемент находится «под нулевой нагрузкой»).

ЭДС элемента измеряют с помощью вольтметра с высоким сопротивлением, параллельно подсоединённого к элементу. Вольтметр должен иметь большое сопротивление, в противном случае через него потечёт ток, и условие нулевой нагрузки элемента не будет соблюдено. Например, если сопротивление элемента составляет 1 Ом, а сопротивление вольтметра равно 1 МОм, то полное сопротивление цепи составит (1 МОм + 1 Ом), то есть примерно 1 МОм. Практически ток в цепи не появится, и элемент будет находиться «под нулевой нагрузкой».

При подключении нагрузки напряжение на выводах элемента падает. Причиной этому служит *внутреннее сопротивление* элемента, то есть материал элемента оказывает сопротивление току. Внутреннее сопротивление действует совместно с другими сопротивлениями, образующими замкнутую цепь. На **Рис. 42.2** показан элемент с ЭДС, равной E вольтам, и внутренним сопротивлением r. Точки X и Y обозначают выводы элемента.

Когда нагрузка (показанная как сопротивление R) не подсоединена, то ток отсутствует и разность потенциалов между выводами X и Y равна E. Когда подключают нагрузку R, появляет-

ся ток I, который создаёт падение напряжения Ir в элементе. Разность потенциалов, доступная измерению на выводах элемента, оказывается меньше, чем ЭДС элемента на эту величину, то есть

$$V = E - Ir$$

Например, если батарея с ЭДС, равной 12 вольтам и внутренним сопротивлением 0.01 Ом, создаёт ток 100 А, то разность потенциалов между выводами равна

$$V = 12 - (100)(0.01) = 12 - 1 = \mathbf{11\ В}.$$

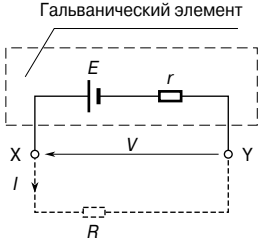

Рис. 42.2

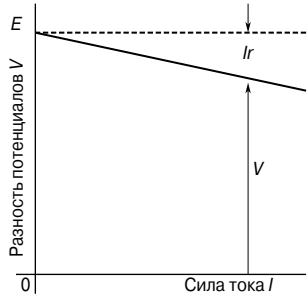

Рис. 42.3

Если измерять разность потенциалов V на элементе или другом источнике питания при разных значениях тока I (ток можно изменять, меняя сопротивление нагрузки R), то можно построить график, показанный на **Рис. 42.3**.

ЭДС элемента E или источника питания — это разность потенциалов на его выводах с нулевой нагрузкой (то есть при $I = 0$), и на рисунке величина E показана в виде пунктирной линии.

Так как $V = E - Ir$, то из этого уравнения можно подсчитать внутреннее сопротивление:

$$r = \frac{E - V}{I}$$

Когда ток течёт в направлении, показанном на **Рис. 42.2**, говорят, что элемент *разряжается* ($E > V$).

Когда ток течёт в направлении, противоположном показанному на **Рис. 42.2**, говорят, что элемент *заряжается* ($V > E$).

Батарея — это комбинация гальванических элементов. Элементы в батарее могут быть соединены как последовательно, так и параллельно.

- Для элементов, соединённых *последовательно*:
  суммарная ЭДС равна сумме ЭДС отдельных элементов;
  суммарное внутреннее сопротивление равно сумме внутренних сопротивлений элементов.
- Для элементов, соединённых *параллельно* (при условии, что каждый элемент обладает одинаковой ЭДС и внутренним сопротивлением):
  суммарная ЭДС равна ЭДС одного элемента;
  суммарное внутреннее сопротивление батареи из n элементов равно $\frac{1}{n}$ × внутреннее сопротивление одного элемента.

Например, найдём ЭДС и внутреннее сопротивление батареи из восьми элементов, каждый из которых имеет внутреннее сопротивление 0.2 ома и ЭДС 2.2 вольта в случаях, когда элементы соединены а) последовательно, б) параллельно.

а) При последовательном соединении:

суммарная ЭДС равна сумме ЭДС элементов, то есть

$$2.2 \times 8 = \mathbf{17.6\ В};$$

суммарное внутреннее сопротивление равно сумме внутренних сопротивлений элементов, или

$$0.2 \times 8 = \mathbf{1.6\ Ом}.$$

б) При параллельном соединении:

суммарная ЭДС равна ЭДС одного элемента, то есть **2.2 В**;
суммарное внутреннее сопротивление 8 элементов равно

$$\frac{1}{8} \times \text{внутреннее сопротивление одного элемента},$$

или

$$\frac{1}{8} \times 0.2 = \mathbf{0.025\ Ом}.$$

Первичные элементы

Первичные элементы не могут быть перезаряжены, то есть преобразование химической энергии в электрическую необратимо, и элемент нельзя использовать после того, как способность к химическому взаимодействию иссякнет. К первичным элементам относятся элемент Лекланше и ртутный элемент.

Элемент Лекланше

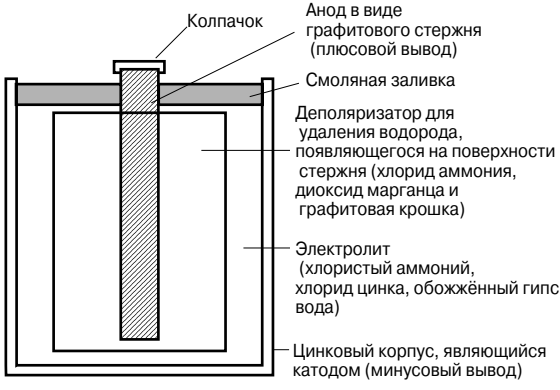

На **Рис. 42.4** показан в разрезе типичный гальванический *элемент Лекланше*.

Элемент Лекланше

Рис. 42.4

В первичном состоянии такой элемент обладает ЭДС около 1.5 В, но при постоянном использовании ЭДС быстро уменьшается из-за поляризации. Водородный слой можно удалить с помощью деполяризатора. Элемент Лекланше пригоден только для использования в течение непродолжительного времени и находит применение в паяльных лампах, транзисторных радиоприёмниках, звонках, индикаторных цепях, газовых зажигалках, переключающих устройствах и т. д. Этот элемент является наиболее распространённым в быту первичным элементом, так как он дёшев, не требует значительной профилактики и его срок годности составляет около двух лет.

Ртутный элемент

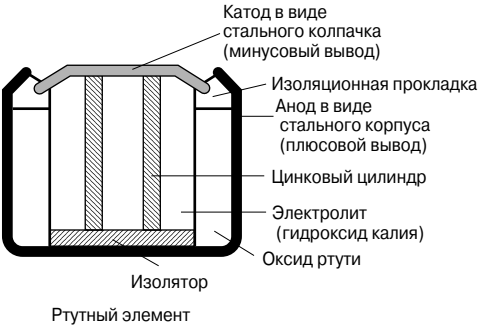

На **Рис. 42.5** показан типичный *ртутный элемент.*

У такого элемента ЭДС равна 1.3 В. Это напряжение остаётся постоянным достаточно продолжительное время. Основное его преимущество по сравнению с элементом Лекланше — небольшие габаритные размеры и большой срок годности. Ртутные элементы находят применение в слуховых аппаратах, медицинских электронных приборах, камерах и управляемых ракетах.

Вторичные элементы

Вторичные элементы, после того как они отработали, можно перезаряжать, то есть возможно преобразование химической энергии в электрическую и обратно, и элемент можно исполь-

Ртутный элемент

Рис. 42.5

зовать многократно. К вторичным элементам относятся *кислотный* и *щелочной аккумуляторы*. Такие элементы находят применение в электрооборудовании автомобилей, телефонных сетях и там, где нужна тяга, например в электрокарах и в грузоподъёмниках.

Кислотный аккумулятор

Типичный кислотный аккумулятор состоит из:

- контейнера из стекла, эбонита или пластика;
- свинцовых пластин, включающих:

минусовую пластину (катод), выполненную из губчатого свинца,

плюсовую пластину (анод), сформированную прессованием окиси свинца в виде аккумуляторной решётки.

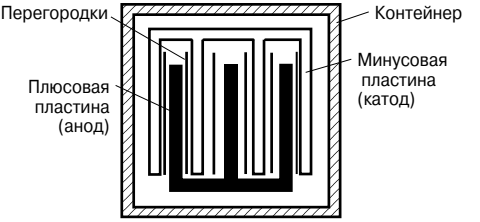

Элемент свинцового аккумулятора (вид сверху)

Рис. 42.6

(Как видно на **Рис. 42.6,** пластины изготовлены послойно с целью увеличения их эффективной площади и для минимизации внутреннего сопротивления);

- перегородки, сделанной из стекла, целлюлозы или дерева;
- электролита, представляющего собой разбавленную в дистиллированной воде серную кислоту.

Относительная плотность (или относительный удельный вес) кислотного аккумулятора, которую можно измерить с помощью ареометра, колеблется в диапазоне от 1.26, когда элемент полностью заряжен, до 1.19, когда он разряжен. Напряжение на зажимах заряженного кислотного аккумулятора равно примерно 2 В.

Когда элемент подаёт ток в нагрузку, то говорят, что он разряжается. Во время разрядки:

- оксид свинца (плюсовая пластина) и губчатый свинец (минусовая пластина) преобразуются в сульфат свинца;
- в электролите кислород из оксида свинца соединяется с водородом и образуется вода. Электролит разбавляется, и относительная плотность падает.

Напряжение на зажимах кислотного аккумулятора при полной разрядке равно примерно 1.8 В. Элемент можно зарядить, подсоединив источник постоянного тока к его выводам.

Плюсовой вывод соединяется с плюсовым выводом источника. Зарядный ток течёт в обратном направлении по сравнению с разрядным током, и процесс химического взаимодействия веществ в электролите изменяется на обратный. Во время зарядки:

- сульфат свинца на плюсовой и минусовой пластинах преобразуется обратно, соответственно в оксид свинца и в свинец;
- водная составляющая электролита уменьшается по мере того, как из электролита высвобождается кислород, вступая в реакцию со свинцом на плюсовой пластине. Соответственно относительная плотность электролита растёт.

При полной зарядке пластина имеет тёмно-коричневый цвет, а при разрядке — светло-коричневый. Цвет минусовой пластины при полной зарядке — серый, а при разрядке — светло-серый.

Щелочной аккумулятор

Существует два основных типа щелочных аккумуляторов: *железо-никелевый элемент* и *никель-кадмиевый элемент* . У обоих плюсовая пластина выполнена из гидроксида никеля, заключённого в мелко перфорированные стальные трубочки. Внутреннее сопротивление уменьшается в результате добавки в электролит чистого никеля или графита. Трубочки собираются в пластинки никелированной стали.

В железо-никелевом элементе (иногда его называют *элементом Эдисона* или *элементом нифе*) минусовая пластина выполнена из оксида железа, а сопротивление уменьшает небольшая добавка оксида ртути. Всё это заключают в перфорированные

стальные трубочки и собирают в стальные пластины. В никель-кадмиевом элементе минусовую пластину формируют из кадмия. Электролитом в каждом из этих элементов служит раствор гидроксида калия, который не подвержен химическим изменениям, и, следовательно, количество раствора изменяется незначительно. Пластины разделяются изолирующими штангами и собираются в стальные ёмкости, которые затем заключают в неметаллический контейнер, чтобы изолировать элементы один от другого. Среднее напряжение после разрядки в щелочном аккумуляторе составляет примерно 1.2 В.

К достоинствам щелочного аккумулятора (например, железо-никелевого или никель-кадмиевого) в сравнении с кислотным аккумулятором относятся:

- более прочная конструкция;
- возможность выдерживать без повреждений большие разрядные и зарядные токи;
- более длительный срок службы;
- меньший вес в условиях заданного объёма;
- возможность оставить на неограниченное время на любой стадии разрядки или зарядки;
- отсутствие процесса саморазрядки.

К недостаткам щелочного аккумулятора по сравнению с кислотным можно отнести:

- относительно высокую стоимость;
- *большее* количество элементов для заданной ЭДС;
- *большее* внутреннее сопротивление;
- необходимость хранения в герметичной упаковке;
- более низкую производительность.

Щелочные элементы можно использовать при очень высоких и низких температурах, в условиях, где имеет место вибрация, или где необходимо соблюдать длительные периоды выключенного состояния, или в случаях больших разрядных токов.

Щелочные аккумуляторы находят применение при грузоподъёмных работах и работах на море, для освещения вагонов поезда, в военных рациях и для запуска дизельных или бензиновых двигателей.

Однако на практике кислотные аккумуляторы всё-таки применяются чаще.

Ёмкость гальванического элемента

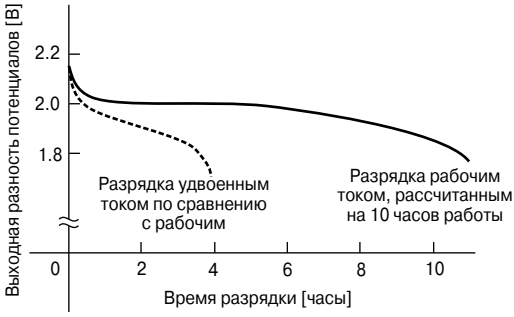

Рис. 42.7

Ёмкость гальванического элемента измеряют в *ампер-часах* [А·ч]. Полностью заряженную батарею, рассчитанную на 10 часов работы, можно разрядить при токе неизменной

амплитуды 5 А за 10 часов, но если ток нагрузки увеличится до 10 А, то батарея разрядится за 3...4 часа, так как, чем больше разрядный ток, тем ниже эффективная ёмкость батареи. Типичные характеристики разрядки кислотного аккумулятора показаны на **Рис. 42.7**

43. ПОСЛЕДОВАТЕЛЬНЫЕ И ПАРАЛЛЕЛЬНЫЕ ЦЕПИ

Последовательные цепи

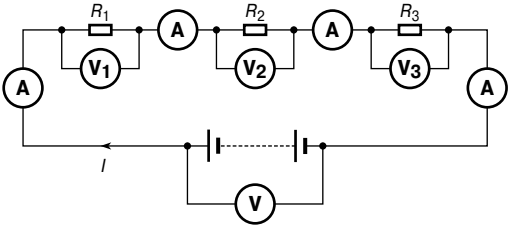

Рис. 43.1

На **Рис. 43.1** изображены три резистора — R_1, R_2, R_3, и батарея с напряжением V вольт, соединённые «друг за другом» (такое соединение резисторов называют *последовательным*). Так как цепь замкнута, через резисторы течёт ток I, а разность потенциалов на каждом резисторе можно определить по показаниям вольтметров V_1, V_2 и V_3.

В последовательной цепи:

- ток I одинаков во всех частях цепи, и, следовательно, все амперметры покажут одинаковые значения тока;
- сумма напряжений V_1, V_2 и V_3 равна полному приложенному напряжению V, то есть

$$\boxed{V = V_1 + V_2 + V_3}$$

В соответствии с законом Ома

$$V_1 = IR_1, \qquad V_2 = IR_2, \qquad V_3 = IR_3, \qquad V = IR,$$

где R – полное сопротивление цепи.

Так как $V = V_1 + V_2 + V_3$, то

$$IR = IR_1 + IR_2 + IR_3.$$

Разделив обе части последнего равенства на I, получаем

$$\boxed{R = R_1 + R_2 + R_3}$$

Таким образом, полное сопротивление последовательной цепи равно сумме сопротивлений отдельно взятых элементов этой цепи.

Делитель напряжения

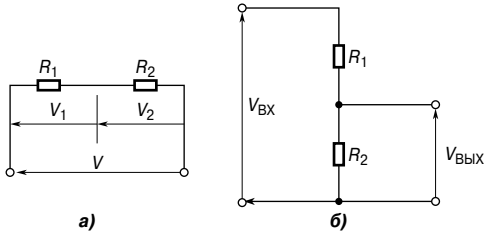

Рис. 43.2

Распределение напряжений между резисторами R_1 и R_2 в цепи, показанной на **Рис. 43.2а**, определяется уравнениями

$$\boxed{V_1 = \left(\frac{R_1}{R_1 + R_2}\right)V} \quad \text{и} \quad \boxed{V_2 = \left(\frac{R_2}{R_1 + R_2}\right)V}$$

Электрическую цепь, показанную на **Рис. 43.2б,** часто называют *делителем напряжения*.

Такая цепь может состоять из нескольких одинаковых элементов, соединённых последовательно с источником напряжения, при этом напряжение снимается с соединений между элементами. Часто делитель состоит из двух резисторов, как это показано на **Рис. 43.2б**, где

$$\boxed{V_{\text{вых}} = \left(\frac{R_2}{R_1 + R_2}\right)V_{\text{вх}}}$$

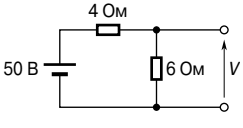

Рис. 43.3

Например, определим значение напряжения V на резисторе схемы, показанной на **Рис. 43.3**.

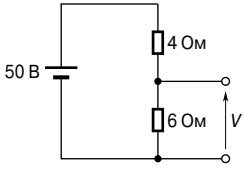

Рис. 43.4

Эту схему можно преобразовать в цепь, изображённую на **Рис. 43.4**.

Тогда получаем

$$V = \left(\frac{6}{6+4}\right)(50) = \mathbf{30\ В}.$$

Параллельные цепи

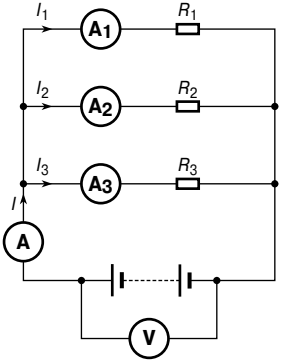

Рис. 43.5

На **Рис. 43.5** показаны три резистора — R_1, R_2 и R_3, выводы которых соответственно соединены в узлы (такое соединение резисторов называют *параллельным*) и подключены к батарее *V*.

В параллельной цепи:

- сумма токов I_1, I_2 и I_3 равна полному току цепи I,

то есть

$$\boxed{I = I_1 + I_2 + I_3}$$

- разность потенциалов источника питания V подаётся на каждый резистор.

В соответствии с законом Ома

$$I_1 = \frac{V}{R_1}, \quad I_2 = \frac{V}{R_2}, \quad I_3 = \frac{V}{R_3}, \quad I = \frac{V}{R},$$

где R — полное сопротивление цепи.
Так как $I = I_1 + I_2 + I_3$, то

$$\frac{V}{R} = \frac{V}{R_1} + \frac{V}{R_2} + \frac{V}{R_3}.$$

Разделив обе части последнего равенства на V, получаем

$$\boxed{\frac{1}{R} = \frac{1}{R_1} + \frac{1}{R_2} + \frac{1}{R_3}}$$

Это уравнение применяют при вычислении полного сопротивления R параллельной цепи.

Если параллельно соединены два резистора, то

$$\frac{1}{R} = \frac{1}{R_1} + \frac{1}{R_2} = \frac{R_2 + R_1}{R_1 R_2},$$

откуда

$$\boxed{R = \frac{R_1 R_2}{R_1 + R_2}}$$

то есть для двух резервуаров

$$R = \frac{\text{произведение сопротивлений}}{\text{сумма сопротивлений}}.$$

Распределение тока

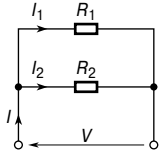

Рис. 43.6

Для цепи, показанной на **Рис. 43.6**,

$$I_1 = \left(\frac{R_2}{R_1 + R_2}\right) I$$

и

$$I_2 = \left(\frac{R_1}{R_1 + R_2}\right) I.$$

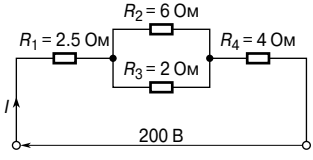

Рис. 43.7

Например, определим напряжения и токи для элементов цепи с параллельно-последовательным соединением резисторов, показанной на **Рис. 43.7**.

Сначала определим сопротивление R_x, эквивалентное сопротивлениям R_2 и R_3 при их параллельном соединении:

$$R_x = \frac{6 \times 2}{6 + 2} = 1.5 \text{ Ом}.$$

Затем определим сопротивление $R_Т$, эквивалентное сопротивлениям R_1, R_x и R_4 при их последовательном соединении:

$$R_Т = 2.5 + 1.5 + 4 = 8 \text{ Ом}.$$

Тогда ток в цепи питания

$$I = \frac{V}{R_Т} = \frac{200}{8} = \mathbf{25\ A}.$$

Ток, текущий через резисторы R_1 и R_4, равен току в цепи питания, то есть **25 А**.

Ток, текущий через резистор R_2

$$I_{R2} = \left(\frac{R_3}{R_2 + R_3}\right) I = \left(\frac{2}{6+2}\right) 25 = \mathbf{6.25\ A}.$$

Ток, текущий через резистор R_3

$$I_{R3} = \left(\frac{R_2}{R_2 + R_3}\right) I = \left(\frac{6}{6+2}\right) 25 = \mathbf{18.75\ A}.$$

(Заметим, что токи через R_2 и R_3 в сумме должны быть равны общему току, то есть 25 А).

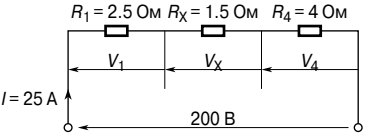

Рис. 43.8

Заменив резисторы R_2 и R_3 резистором R_x, получим схему **Рис. 43.8**, являющуюся эквивалентной схеме **Рис. 43.7**.

На этой схеме:

разность потенциалов на резисторе R_1:

$$V_1 = IR_1 = (25)(2.5) = \mathbf{62.5\ В};$$

разность потенциалов на резисторе R_x:

$$V_x = IR_x = (25)(1.5) = \mathbf{37.5\ В};$$

разность потенциалов на резисторе R_4:

$$V_4 = IR_4 = (25)(4) = \mathbf{100\ В};$$

Разность потенциалов на резисторах R_2 и R_3 (для **Рис. 43.7**) та же, что и на резисторе R_x:

$$V_2 = V_3 = V_x = \mathbf{37.5\ В.}$$

Лампы накаливания в последовательном и параллельном включении

Последовательное соединение

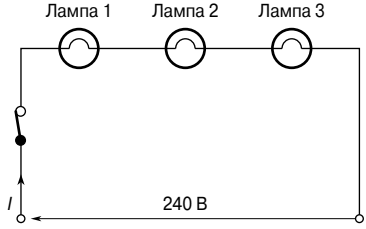

Рис. 43.9

На **Рис. 43.9** показана электрическая схема с тремя последовательно соединёнными лампами, подключёнными к источнику питания с напряжением 240 В. Каждая из ламп рассчитана на работу при 240 В.

На каждую лампу приходится только часть общего напряжения, то есть $\frac{240}{3} = 80$ В, и, следовательно, лампы горят тускло.

- Если к уже имеющимся лампам последовательно подсоединить ещё одну с такими же характеристиками, то на каждую лампу будет приходиться уже $\frac{240}{4}$ В, то есть 60 В, и каждая из них будет светить ещё более тускло.
- Если же из цепи удалить одну лампу, или если одна лампа перегорит, или если у переключателя разведены контакты, то цепь разомкнётся, ток в цепи прервётся, и оставшиеся лампы светить не будут.
- Для последовательного соединения ламп требуется меньше соединительных проводов, чем для параллельного соединения.
- Последовательное соединение ламп применяют не часто, обычно ограничиваются декоративными целями, например украшением новогодней ёлки.

Параллельное соединение

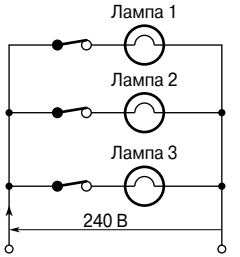

Рис. 43.10

На **Рис. 43.10** показаны три одинаковые параллельно соединенные лампы, каждая из которых рассчитана на работу при напряжении 240 В. Схема подключена к источнику 240 В.

- Каждая лампа находится под напряжением 240 В, и, следовательно, все они будут светить максимально ярко.
- Если одну лампу удалить, или если одна лампа перегорит (цепь разомкнута), или если у одного переключателя разведены контакты, то на остальные лампы это никак не повлияет.
- Если в цепь параллельно к остальным подключить ещё одну лампу, то на яркость остальных это не повлияет.
- Для параллельного соединения ламп требуется больше проводов, чем для последовательного соединения.

Наиболее широко параллельное соединение ламп применяют в электрооборудовании.

44. ЁМКОСТЬ И КОНДЕНСАТОРЫ

Электростатическое поле

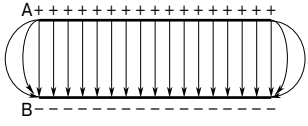

Рис. 44.1

На **Рис. 44.1** показаны две параллельные пластины, А и В, с противоположными зарядами на поверхности.

Если свободный отрицательный заряд (электрон) поместить между пластинами, то на него будет действовать сила, стремящаяся оттолкнуть его от отрицательно заряженной пластины В и направить к положительно заряженной пластине А. Точно так же положительно заряженная частица будет выталкиваться силой по направлению к отрицательно заряженной пластине. Область между двумя заряженными пластинами, в которой электрический заряд испытывает действие силы, называется *электростатическим полем*. Направление поля определяется как направление силы, действующей на положительный заряд, помещённый в это поле. На **Рис. 44.1** поле направлено от положительной пластины к отрицательной. Такое поле можно охарактеризовать величиной и направлением. Графически его показывают с помощью *линий напряжённости электрического поля*, которые размещают между заряженными поверхностями. Чем сильнее электрическое поле, тем выше плотность изображённых линий.

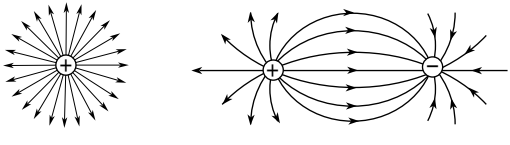

Вокруг изолированного точечного заряда поле существует всегда. Когда между двумя точечными зарядами возникает разность потенциалов, между ними также всегда образуется поле. На **Рис. 44.2** показано поле вокруг единичного положительного заряда (**Рис. 44.2а**) и поле, образованное двумя рядом расположенными зарядами разной полярности (**Рис. 44.2б**).

а) *б)*

Рис. 44.2

Линии напряжённости электрического поля (часто называемые *силовыми линиями*) непрерывны, начинаются и заканчиваются на точечных зарядах. Эти линии не могут пересекаться.

Когда заряженное тело помещают близко к незаряженному, на поверхности незаряженного тела возникает индуцированный заряд противоположного знака. Это происходит потому, что линии поля, идущие от заряженного тела, обрываются на поверхности незаряженного.

Понятие силовых линий используют для иллюстрации свойств электрического поля. Однако нельзя забывать, что они являются лишь моделью действительного поля, помогающей нам представить явление.

Сила притяжения или *отталкивания* между двумя электрически заряженными телами пропорциональна величине их зарядов и обратно пропорциональна квадрату расстояния между ними, то есть

$$\text{сила} \sim \frac{q_1 q_2}{d^2},$$

или

$$\boxed{\text{сила} = k\frac{q_1 q_2}{d^2}}$$

где постоянная $k \cong 9 \times 10^9$.

Это соотношение известно как *закон Кулона*.

Например, определим силу между двумя находящимися в воздухе заряженными сферами, каждая из которых несёт заряд +1.6 мкКл и расстояние между центрами которых составляет 16 мм.

$$\text{сила} = k\frac{q_1 q_2}{d^2} \approx (9 \times 10^9)\frac{(1.6 \times 10^{-6})^2}{(16 \times 10^{-3})^2} = 90 \text{ Н}.$$

Напряжённость электрического поля

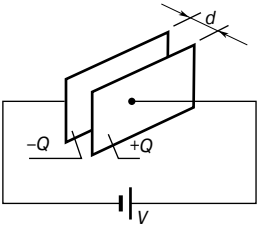

Рис. 44.3

На **Рис. 44.3** показаны две параллельные токопроводящие пластины, между которыми находится воздух.

Пластины подсоединены к противоположным выводам батареи с напряжением V вольт. Следовательно, в пространстве меж-

ду пластинами возникает электрическое поле. Если пластины расположены близко друг к другу, то силовые линии будут прямыми и параллельными. Расстояние между линиями одинаково (то есть плотность линий постоянна), кроме краёв пластин, где возникают краевые искажения (см. **Рис. 44.1**). Если пренебречь краевыми эффектами, то напряжённость электрического поля E можно определить выражением

$$\boxed{E = \frac{V}{d}}$$

где d — расстояние между пластинами.

Напряжённость электрического поля называют также *градиентом электрического потенциала*.

Ёмкость

Статические электрические поля создаются *электрическими зарядами,* причём силовые линии электрического поля начинаются и заканчиваются на этих зарядах. Следовательно, наличие поля между двумя пластинами означает наличие равного количества положительных и отрицательных электрических зарядов на этих пластинах, как это показано на **Рис. 44.3**. Пусть на одной пластине имеется положительный заряд ($+Q$), а на другой — отрицательный ($-Q$). Свойство этой пары пластин, определяющее величину заряда, соответствующего заданной разности потенциалов между пластинами, называют их *ёмкостью*, то есть

$$\boxed{C = \frac{Q}{V}}$$

Единица ёмкости — *фарад* [Ф] (на практике чаще пользуются дольными единицами — микрофарадами (1 мкФ $= 10^{-6}$ Ф) или пикофарадами (1 пФ $= 10^{-12}$ Ф)). Один фарад определяют как величину ёмкости двух пластин, на которых заряд в один кулон создаёт разность потенциалов в один вольт.

Например, определим разность потенциалов на конденсаторе ёмкостью 4 мкФ, заряженном до величины 5 мКл.

Так как

$$C = \frac{Q}{V}, \text{ то}$$

$$V = \frac{Q}{C} = \frac{5 \times 10^{-3}}{4 \times 10^{-6}} = \frac{5 \times 10^{6}}{4 \times 10^{3}} = \frac{5\,000}{4} =$$

=1 250 В, или **1.25 кВ.**

Конденсаторы

Каждая система электрических проводников обладает ёмкостью. Например, ёмкость существует между проводами высоковольтных линий электропередачи и между проводами в телефонном кабеле. В этих случаях ёмкость — негативный фактор, но с ним приходится мириться, и искать пути, позволяющие либо минимизировать, либо компенсировать его. Однако существуют ситуации, когда ёмкость — это позитивный фактор.

Приборы, обладающие ёмкостью и называемые *конденсаторами*, разработаны специально для удержания зарядов. Простейший вариант конденсатора состоит из двух пластин, называемых *обкладками конденсатора* и разделённых изолирующим материалом, называемым *диэлектриком*. Конденсатор обладает свойством сохранять определённое количество статического электричества, то есть электрические заряды. На **Рис. 44.4** показаны символы, применяемые для графического изображения постоянного конденсатора и конденсатора с переменной ёмкостью.

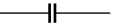

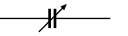

Рис. 44.4

Заряд Q, запасенный в конденсаторе, равен

$$Q = I \times t \text{ Кл},$$

где I — ток в амперах,
t — время в секундах.

Плотность электрического потока

Единичный поток определяют как истечение положительного заряда в один кулон. Следовательно, поток электрической индукции ψ измеряется в кулонах, и для заряда, равного Q кулонов,

$$\psi = Q \text{ Кл}.$$

Плотность электрического потока D — это количество потока, проходящее через заданную площадь A, перпендикулярную относительно направления движения потока, то есть

$$\boxed{D = \frac{Q}{A}}$$

Плотность электрического потока называют также поверхностной *плотностью электрического заряда* и обозначают греческой буквой σ (сигма).

Например, две параллельные прямоугольные пластины размером 20 × 40 см содержат электрический заряд 0.2 мкКл.

Следовательно, плотность электрического потока

$$D = \frac{Q}{A} =$$

$$= \frac{0.2 \times 10^{-6}}{800 \times 10^{-4}} = \frac{0.2 \times 10^{4}}{800 \times 10^{6}} = \mathbf{2.5\ мкКл/м^2}.$$

Диэлектрическая проницаемость

В любой точке электрического поля напряжённость электрического поля E поддерживает электрический поток и производит определённую величину плотности электрического потока D в данной точке. Для поля, созданного в *вакууме* (или для практических задач — в воздухе), отношение D/E является постоянной величиной ε_0, то есть

$$\boxed{\frac{D}{E} = \varepsilon_0}$$

где ε_0 — *диэлектрическая проницаемость свободного пространства*, или *электрическая постоянная*.

Величина ε_0 равна 8.85×10^{-12} Ф/м.

Когда изоляторы, например слюда, бумага, пластик или керамика, попадают в область электрического поля, отношение D/E изменяется и принимает вид

$$\boxed{\frac{D}{E} = \varepsilon_0 \varepsilon_r}$$

где ε_r — *относительная диэлектрическая проницаемость* изоляционного материала.

Эта величина отражает изолирующую способность материала по сравнению с вакуумом, то есть

$$\varepsilon_r = \frac{\text{плотность потока в веществе}}{\text{плотность потока в вакууме}},$$

где ε_r — безразмерная величина.

Ниже в таблице показана относительная диэлектрическая проницаемость материалов, часто применяемых в технических устройствах.

Воздух	1.00	Стекло	5...10
Полиэтилен	2.3	Вода	80
Слюда	3...7	Керамика	6...1 000

Произведение $\varepsilon_0\varepsilon_r$ называют *абсолютной диэлектрической проницаемостью* ε, то есть

$$\varepsilon = \varepsilon_0\varepsilon_r.$$

Изоляционную среду, разделяющую заряженные поверхности, называют *диэлектриком*. В отличие от проводников диэлектрические материалы обладают очень высоким удельным сопротивлением. Поэтому их используют там, где требуется отделить друг от друга проводники, находящиеся под разными потенциалами, например обкладки конденсаторов или электрические силовые линии.

Например, если расстояние между двумя параллельными пластинами 0.8 мм, а разность потенциалов составляет 200 В, то напряженность электрического поля

$$E = \frac{V}{d} = \frac{200}{0.8 \times 10^{-3}} = 250 \text{ кВ/м}.$$

Если между пластинами расположен полиэтилен с относительной диэлектрической проницаемостью 2.3, то из соотношения

$$\frac{D}{E} = \varepsilon_0\varepsilon_r$$

можно определить *плотность электрического потока* D:

$$D = E\varepsilon_0\varepsilon_r = (250 \times 10^3 \times 8.85 \times 10^{-12} \times 2.3) = \mathbf{5.089\ мкКл/м^2}.$$

Плоский конденсатор

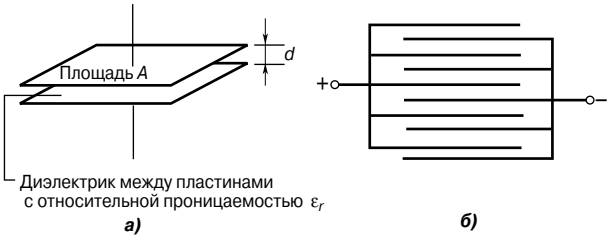

Рис. 44.5

Для *плоского конденсатора*, показанного на **Рис. 44.5а**, ёмкость

$$C = \frac{\varepsilon_0\varepsilon_r A}{d} \text{ Ф},$$

где ε_0 — 8.85×10^{-12} Ф/м (постоянная),
ε_r — относительная диэлектрическая проницаемость,
A — площадь одной пластины в квадратных метрах,
d — толщина диэлектрика в метрах.

Чтобы увеличить ёмкость плоского конденсатора, следует либо увеличивать размеры пластин, либо уменьшать расстояние между ними.

Другой метод увеличения ёмкости заключается в создании слоёв из нескольких пластин, как показано на **Рис. 44.5б**. Изображённые десять пластин образуют девять конденсаторов с ёмкостью, в 9 раз большей, чем ёмкость одной пары пластин.

Если такая конструкция конденсатора имеет n пластин, то ёмкость C увеличивается в $(n - 1)$ раз.
Тогда ёмкость

$$C = \frac{\varepsilon_0 \varepsilon_r A(n-1)}{d} \text{ Ф}.$$

Например, плоский конденсатор состоит из 19 пластин, каждая из которых имеет размеры 75 × 75 мм и отделяется от соседних листом слюды толщиной 0.2 мм. Полагая, что относительная диэлектрическая проницаемость слюды равна 5, определим ёмкость конденсатора.

$$C = \frac{\varepsilon_0 \varepsilon_r A(n-1)}{d} = \frac{8.85 \times 10^{-12} \times 5 \times 75^2 \times 10^{-6} \times (19-1)}{0.2 \times 10^3} =$$

$$= \mathbf{0.0224\ мкФ}, \text{ или } \mathbf{22.4\ пФ}.$$

Последовательно и параллельно соединённые конденсаторы

Конденсаторы, соединённые параллельно

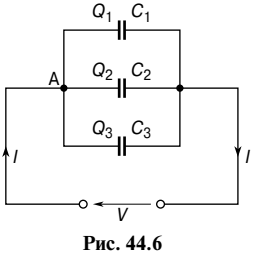

Рис. 44.6

На **Рис. 44.6** показаны три конденсатора, C_1, C_2 и C_3, соединённые *параллельно* с источником напряжения V.

Когда зарядный ток I достигает точки A, он разветвляется, и часть его течёт к конденсатору C_1, часть — к C_2, а третья часть — к C_3. Следовательно, суммарный заряд Q_T $(= I \times t)$ делится между тремя конденсатора-

ми. Заряды находятся в каждом из трёх конденсаторах (на рисунке это Q_1, Q_2 и Q_3 соответственно).

Следовательно,

$$Q_Т = Q_1 + Q_2 + Q_3.$$

Однако известно, что

$$Q_Т = CV, \qquad Q_1 = C_1V, \qquad Q_2 = C_2V, \qquad Q_3 = C_3V.$$

Следовательно,

$$CV = C_1V + C_2V + C_3V,$$

где C — суммарная эквивалентная ёмкость цепи.

Разделив левую и правую части уравнения на V, получаем

$$C = C_1 + C_2 + C_3.$$

Из этого следует, что ёмкость n параллельно соединённых конденсаторов равна

$$C = C_1 + C_2 + C_3 + ... + C_n.$$

(Следует обратить внимание на то, что эта формула похожа на формулу для резисторов, соединённых последовательно.)

Например, конденсаторы, ёмкости которых равны 1 мФ, 3 мФ, 5 мФ и 6 мФ, соединены параллельно с источником постоянного напряжения 100 В.

Тогда эквивалентная ёмкость

$$C = C_1 + C_2 + C_3 + C_4 = 1 + 3 + 5 + 6 = \mathbf{15\ мкФ}.$$

Так как суммарный заряд

$$Q_Т = CV,$$

где C — эквивалентная ёмкость цепи, то

$$Q_Т = 15 \times 10^{-6} \times 100 = 1.5 \times 10^{-3} = \mathbf{1.5\ мКл}.$$

Заряд конденсатора ёмкостью 1 мкФ

$$Q_1 = C_1V = 1 \times 10^{-6} \times 100 = \mathbf{0.1\ мКл}.$$

Заряд конденсатора ёмкостью 3 мкФ

$$Q_2 = C_2V = 3 \times 10^{-6} \times 100 = \mathbf{0.3\ мКл}.$$

Заряд конденсатора ёмкостью 5 мкФ

$$Q_3 = C_3V = 5 \times 10^{-6} \times 100 = \mathbf{0.5\ мКл}.$$

Заряд конденсатора ёмкостью 6 мкФ

$$Q_4 = C_4V = 6 \times 10^{-6} \times 100 = \mathbf{0.6\ мКл}.$$

Конденсаторы, соединённые последовательно

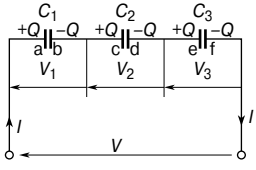

Рис. 44.7

На **Рис. 44.7** показаны три конденсатора — C_1, C_2 и C_3, соединённых *последовательно* с источником напряжения V.

Пусть разность потенциалов на каждом конденсаторе соответственно V_1, V_2 и V_3,.

Пусть заряд на пластине «a» конденсатора C_1 — $+Q$. Тогда этот заряд индуцирует на пластине «b» равный по величине, но противоположный по знаку заряд $-Q$. Проводник между пластинами «b» и «c» электрически изолирован от остальной цепи так, что на пластине «c» должен появиться равный по величине, но противоположный по знаку заряд $+Q$, который в свою очередь индуцирует противоположный по знаку заряд $-Q$ на пластине «d», и т. д.

Следовательно, если конденсаторы соединены последовательно, заряд на каждом из них одинаков.

Для последовательной цепи справедливо соотношение

$$V = V_1 + V_2 + V_3.$$

Так как

$$V = \frac{Q}{C},$$

то

$$\frac{Q}{C} = \frac{Q}{C_1} + \frac{Q}{C_2} + \frac{Q}{C_3},$$

где C — суммарная эквивалентная ёмкость цепи,
то есть

$$\frac{1}{C} = \frac{1}{C_1} + \frac{1}{C_2} + \frac{1}{C_3}.$$

Из этого следует, что для n последовательно соединённых конденсаторов:

$$\frac{1}{C} = \frac{1}{C_1} + \frac{1}{C_2} + \frac{1}{C_3} + \ldots + \frac{1}{C_n}.$$

(Следует обратить внимание на то, что эта формула похожа на формулу для резисторов, соединённых параллельно.)

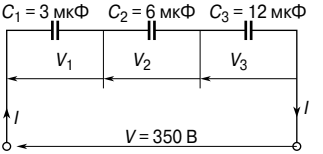

Рис. 44.8

Например, конденсаторы, ёмкости которых равны 3 мкФ, 6 мкФ и 12 мкФ, соединены последовательно с источником 350 В. Электрическая схема этой цепи показана на **Рис. 44.8**. Определим величину заряда и напряжение на каждом конденсаторе.

Эквивалентную ёмкость цепи C для трёх последовательно соединённых конденсаторов определим из соотношения

$$\frac{1}{C} = \frac{1}{3} + \frac{1}{6} + \frac{1}{12} = \frac{4+2+1}{12} = \frac{7}{12},$$

откуда эквивалентная ёмкость цепи

$$C = \frac{12}{7} = \mathbf{1.714\ \text{мкФ}}.$$

Суммарный заряд $Q_{\text{Т}} = CV$, следовательно,

$$Q_{\text{Т}} = \frac{12}{7} \times 10^{-6} \times 350 = 600\ \text{мкКл, или } 0.6\ \text{мКл}.$$

Так как конденсаторы соединены последовательно, заряд на каждом из этих конденсаторов равен **0.6 мКл**.

Тогда:

напряжение на конденсаторе ёмкостью 3 мкФ

$$V_1 = \frac{Q}{C_1} = \frac{0.6 \times 10^{-3}}{3 \times 10^{-6}} = \mathbf{200\ В};$$

напряжение на конденсаторе ёмкостью 6 мкФ

$$V_2 = \frac{Q}{C_2} = \frac{0.6 \times 10^{-3}}{6 \times 10^{-6}} = \mathbf{100\ В};$$

напряжение на конденсаторе ёмкостью 12 мкФ

$$V_3 = \frac{Q}{C_3} = \frac{0.6 \times 10^{-3}}{12 \times 10^{-6}} = \mathbf{50\ В}.$$

На практике конденсаторы редко соединяют последовательно, если только они не имеют одинаковую ёмкость. Причину этого можно увидеть в приведенном выше примере: конденсатор с самой низкой ёмкостью (то есть 3 мкФ) имеет самую большую разность потенциалов (то есть 200 В). Это значит, что, если конденсаторы имеют одинаковую конструкцию, все они должны быть рассчитаны на самое высокое напряжение.

Для особого случая двух последовательно соединённых конденсаторов справедливо соотношение

$$C = \frac{C_1 C_2}{C_1 + C_2},$$

то есть

$$C = \frac{\text{произведение двух ёмкостей}}{\text{сумма двух ёмкостей}}.$$

Например, эквивалентная ёмкость двух конденсаторов, 6 мкФ и 4 мкФ, соединённых последовательно, равна

$$C = \frac{6 \times 4}{6 + 4} = \frac{24}{10} = \mathbf{2.4\ мкФ.}$$

Электрическая прочность

Максимальная напряжённость поля, которую без разрушения может выдержать диэлектрик конденсатора, называют *электрической прочностью* E_m материала. Электрическую прочность определяют как отношение максимально возможного напряжения, подаваемого на конденсатор, к расстоянию между его обкладками, то есть

$$\boxed{E_m = \frac{V_m}{d}}$$

Энергия заряженного конденсатора

Энергия W, накопленная в заряженном конденсаторе, определяется его ёмкостью и приложенным напряжением в соответствии с уравнением

$$\boxed{W = \frac{1}{2}CV^2}$$

Например, энергия, накопленная в конденсаторе ёмкостью 3 мкФ, заряженном до 400 В, равна

$$W = \frac{1}{2}CV^2 = \frac{1}{2} \times 3 \times 10^{-6} \times 400^2 = \mathbf{0.24\ Дж}.$$

Конструкции конденсаторов

Применяемые на практике конденсаторы в значительной степени характеризуются используемым диэлектриком. К основным *типам конденсаторов* относятся: переменные воздушные, слюдяные, бумажные, керамические, пластмассовые, с оксидом титана и с электролитом в качестве диэлектрика.

Переменные воздушные конденсаторы

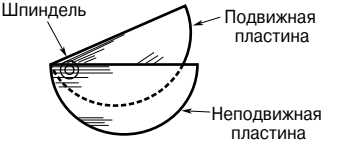

Рис. 44.9

Переменные воздушные конденсаторы обычно состоят из двух наборов металлических пластин (обычно алюминиевых), одна из которых зафиксирована, а другая подвижна. Набор подвижных пластин, закреплённых на шпинделе, вращается относительно неподвижных, как это показано на **Рис. 44.9**.

Когда подвижный блок пластин проходит пол-оборота, число пластин и их суммарная площадь, а следовательно, и ёмкость изменяются от минимума до максимума. Воздушные переменные конденсаторы применяют в радио- и электронных схемах, где требуется обеспечить очень малые потери или где необходимо изменение ёмкости в процессе работы. Максимальное значение ёмкости таких конденсаторов колеблется от 500 до 1 000 пФ.

Слюдяные конденсаторы

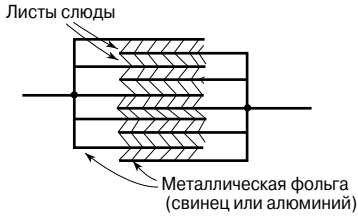

Рис. 44.10

Типичное устройство *слюдяного конденсатора* (устаревшего к настоящему времени) показано на **Рис. 44.10**.

Как правило, конденсатор целиком пропитывался воском и размещался в бакелитовом корпусе. Слюда, природный минерал, является хорошим изолятором и легко расщепляется на тонкие пластинки.

Однако слюда — дорогой материал, и её не применяют в конденсаторах ёмкостью более 0.2 мкФ. Модифицированная форма слюдяного конденсатора — это посеребрённый слюдяной конденсатор. Слюда покрывается с обеих сторон тонким слоем серебра, образующим обкладки конденсатора. Ёмкость такого конденсатора постоянна и со временем изменяется незначительно. При изменении температуры эти конденсаторы сохраняют постоянную ёмкость, рассчитаны на работу при высоком напряжении и имеют продолжительный срок службы. Их применяют в высокочастотных цепях с фиксированными значениями ёмкости вплоть до 1 000 пФ.

Бумажные конденсаторы.

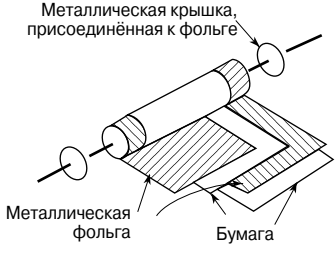

Рис. 44.11

Типичный *бумажный конденсатор* показан на **Рис. 44.11**, где длина фольги и бумаги, свёрнутых в валик, определяет требуемое значение ёмкости.

Всю конструкцию обычно пропитывают маслом или воском, для того чтобы исключить попадание воды, а затем помещают в пластмассовый или алюминиевый контейнер. Бумажные конденсаторы рассчитаны на различные напряжения, вплоть до 150 кВ, и применяются там, где потери не очень важны. Их максимальное значение ёмкости колеблется от 500 пФ до 10 мкФ. К недостаткам таких конденсаторов относят зависимость ёмкости от температуры и непродолжительный срок службы по сравнению с другими видами конденсаторов.

Керамические конденсаторы

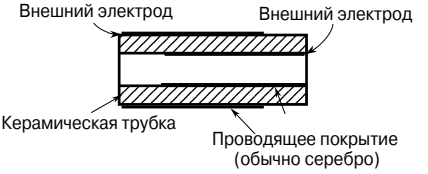

Рис. 44.12

Конструкции *керамических конденсаторов* весьма разнообразны. Они определяется напряжением, на которое рассчитан тот или иной тип конденсатора. Для высоких напряжений используется трубка из керамического материала, показанная в поперечном сечении на **Рис. 44.12**.

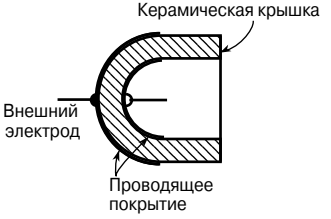

Рис. 44.13

Для более низких напряжений используют показанную на **Рис. 44.13** конструкцию в виде чаши.

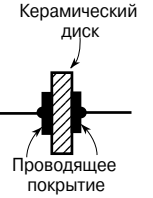

Рис. 44.14

Для ещё меньших напряжений применяют показанную на **Рис. 44.14** конструкцию в виде диска.

Некоторые керамические материалы обладают очень большой диэлектрической проницаемостью. Это позволяет делать конденсаторы большой ёмкости, но малого размера, рассчитанные на высокие напряжения. Ёмкости керамических конденсаторов лежат в диапазоне от 1 пФ до 0.1 мкФ. Их можно применять в высокочастотных электронных схемах, предназначенных для работы в широком диапазоне температур.

Пластмассовые конденсаторы

Некоторые пластмассовые материалы, такие, как полиэтилен и фторопласт, также могут использоваться в качестве диэлектриков конденсатора. Конструкция таких *пластмассовых конденсаторов* похожа на конструкцию бумажных конденсато-

ров, только вместо бумажной прослойки используют пластмассу. Пластмассовые конденсаторы хорошо работают при высокой температуре, обеспечивают точную величину ёмкости, имеют продолжительный срок службы при высокой надёжности.

Конденсаторы на основе оксида титана

Конденсаторы с оксидом титана в качестве диэлектрика при малых размерах обладают очень высокой ёмкостью, когда используются при низкой температуре.

Электролитические конденсаторы

Конструкция *электролитических конденсаторов* схожа с конструкцией бумажных конденсаторов. В качестве обкладок конденсатора применяют алюминиевую фольгу, а толстый абсорбирующий материал, такой, как бумага, пропитанный электролитом (боратом аммония), служит в качестве разделителя обкладок. Готовую арматуру обычно собирают в алюминиевый контейнер и герметично закрывают. Работа такого устройства зависит от образования в результате действия электролита тонкого слоя оксида алюминия на положительно заряженной пластине, когда между пластинами поддерживается подходящий потенциал в прямом направлении. Этот слой оксида очень тонок, и именно он является разделительным диэлектрическим слоем. (Абсорбирующая бумага между обкладками в данном случае работает как проводник, а не как диэлектрик.) Такой конденсатор *должен применяться только в цепях постоянного тока* и должен быть правильно соединён с учётом полярности; если этого не сделать, то конденсатор будет испорчен, так как будет уничтожен слой оксида. Электролитические конденсаторы производят для работы при напряжении от 6 до 600 В, хотя их точность обычно не очень высока. Эти конденсаторы обладают гораздо большей ёмкостью по сравнению с другими видами конденсаторов таких же размеров благодаря оксидной плёнке толщиной всего несколько микрометров. Тот факт, что их можно использовать только в цепях постоянного тока, ограничивает область их применения.

Разрядка конденсаторов

Когда конденсатор отключают от источника питания, он всё равно может оставаться заряженным и сохранять этот заряд довольно длительное время. Поэтому необходимо принимать определённые меры, с тем чтобы гарантировать автоматическую *разрядку конденсатора* после отключения питания. Это достигается подсоединением параллельно с конденсатором резистора с высоким сопротивлением.

45. МАГНИТНЫЕ ЦЕПИ

Магнитные поля

Постоянный магнит — это фрагмент ферромагнитного материала (например, железа, никеля или кобальта), который обладает свойством притягивать другие фрагменты этих материалов. В свободном положении, будучи, например, подвешен к нити, постоянный магнит всегда разворачивается в направлении север—юг. Тот конец магнита, который направлен на север, называют *северным полюсом N*, а противоположный, устремлённый на юг, — *южным полюсом S*.

Область, окружающую магнит, называют *магнитным полем,* и именно здесь проявляются силовые эффекты магнитного поля, производимые магнитом. Магнитное поле нельзя увидеть, почувствовать или услышать, и поэтому его трудно каким-то образом отразить. Майкл Фарадей (английский учёный XIX в.) предложил изображать его в виде *линий магнитного потока*, позволяющих изучать плотность и распространение магнитного поля.

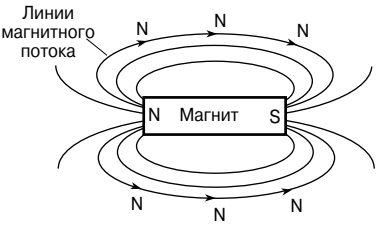

Рис. 45.1

Распространение магнитного поля можно исследовать с помощью железных опилок. Брусок магнитного материала помещают на плоскую поверхность, например на кусок картона с насыпанными на него железными опилками. Если по картону слегка постучать, то опилки распределятся в виде рисунка, похожего на тот, что показан на **Рис. 45.1**.

Если использовать несколько различных магнитов, то выяснится, что каждый из них создаёт поле с различной плотностью линий магнитного потока, что в данном случае показано на примере перемещения железных опилок. Следовательно, магнитное поле оказывает силовое воздействие, называемое *напряжённостью магнитного поля*. Напряжённость магнитного поля уменьшается с увеличением расстояния от магнита. Важно понимать, что магнитное поле действует в трёх измерениях, а не в одной плоскости, как может показаться на первый взгляд, судя по эксперименту с железными опилками.

Если в магнитное поле поместить компас, то направление линий потока можно определить, обратив внимание на направление стрелки компаса. За направление магнитного поля в любой точке пространства принимают направление, указанное стрелкой северного полюса свободно подвешенного компаса. Линии потока вне магнита направлены от северного полюса к южному, как показано на **Рис. 45.1**, затем они как бы продолжаются в магните, замыкаясь в точке, из которой они возникли на северном полюсе магнита.

Следовательно, линии потока образуют полные замкнутые петли, никогда не пересекаются и всегда имеют определённое направление.

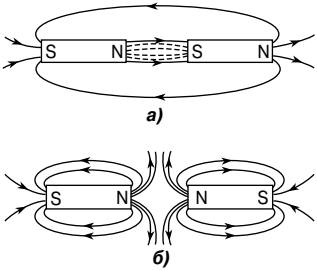

Рис. 45.2

Законы притяжения и отталкивания в магнитном поле можно продемонстрировать на примере двух брусков магнита. На **Рис. 45.2а** показано притяжение двух магнитов, причём соседними являются полюса противоположных знаков.

Мысленно представим, как линии потока уплотняются и магниты стараются притянуться друг к другу. Самое сильное магнитное поле возникает в промежутке между этими двумя магнитами, что показано близко расположенными друг к другу линиями. На **Рис. 45.2б** имеет место сопротивление сближению магнитов, при этом соседними являются концы одинаковых полюсов. Линии магнитного потока идут бок о бок в одном направлении, как бы отталкиваясь друг от друга, и два северных полюса пытаются оттолкнуть друг друга.

Магнитный поток и плотность потока

Магнитный поток — это количественная характеристика магнитного поля (число силовых линий), создаваемого магнитным источником. Магнитный поток обозначают буквой Ф (греческая фи). Единица магнитного потока — *вебер* [Вб].

Магнитный поток образует замкнутую систему, называемую *магнитной цепью*.

Плотность магнитного потока — это поток, проходящий через определённую площадь, перпендикулярную направлению потока, поэтому

$$\text{плотность магнитного потока} = \frac{\text{магнитный поток}}{\text{площадь}}.$$

Плотность магнитного потока обозначают буквой B. Единица магнитного потока — *тесла* [Тл]. 1 Тл = 1 Вб/м^2.
Следовательно,

$$B = \frac{\Phi}{A}$$

где A — площадь в квадратных метрах [м^2].

Плотность магнитного потока называют также *магнитной индукцией*.

Например, лицевая поверхность полюса магнита имеет прямоугольное сечение размером 200×100 мм. Если суммарное поле, возникающее от полюса, равно 150 мкВб, то плотность потока

$$B = \frac{\Phi}{A} = \frac{150 \times 10^{-6}}{200 \times 100 \times 10^{-6}} = \mathbf{0.0075\ Тл}, \text{ или } \mathbf{7.5\ мТл}.$$

Магнитодвижущая сила и напряжённость магнитного поля

Магнитодвижущая сила (МДС), обозначаемая символом F_m, является первопричиной возникновения магнитного потока в магнитной цепи,

$$F_m = NI$$

где N — число проводников (или витков),
I — ток, измеренный в амперах.

Единицу магнитодвижущей силы иногда определяют как «*ампер-виток*». Но поскольку «витки» не являются физической величиной, единицей измерения МДС в системе СИ является *ампер* [А].

Напряжённость магнитного поля (или намагничивающая сила) определяется потоком, возникшим в результате повышения тока.

$$H = \frac{NI}{l}$$

где l — средняя длина пути магнитного потока, измеренная в метрах.
Следовательно,

$$F_m = NI = Hl$$

Например, в круговой магнитной цепи, средний диаметр которой равен 30 см, существует намагничивающая сила в 8 000 А/м, созданная током, проходящим через намотанную на цепь катушку. Катушка вокруг цепи намотана равномерно, и число витков равно 750. Определим ток в катушке.

Так как $H = \frac{NI}{l}$, то

$$I = \frac{Hl}{N} = \frac{8\,000 \times \pi \times 30 \times 10^{-2}}{750} = \mathbf{10.05\ A}.$$

Магнитная проницаемость и кривые намагничивания

Для воздуха или любой немагнитной среды отношение плотности магнитного потока к намагничивающей силе является постоянной величиной, то есть B/H = const. Эту постоянную называют *проницаемостью вакуума* μ_0, (другое название — *магнитная постоянная*), и она равна $4\pi \times 10^{-7}$ Н/м, то есть для воздуха или любой немагнитной среды

$$\boxed{\frac{B}{H} = \mu_0}$$

(Хотя все немагнитные материалы, в том числе воздух, проявляют слабые магнитные свойства, на практике ими благополучно можно пренебречь.)

Для всех сред, кроме вакуума,

$$\boxed{\frac{B}{H} = \mu_0\mu_r}$$

где μ_r — относительная магнитная проницаемость.

Относительная магнитная проницаемость определяется соотношением плотности магнитного потока в материале и в вакууме, то есть

$$\boxed{\mu_r = \frac{\text{плотность потока в материале}}{\text{плотность потока в вакууме}}}$$

Этот параметр определяется свойствами магнитного материала и является безразмерной величиной, так как это отношение плотностей двух потоков. Из этой формулы следует, что для вакуума μ_r равна 1.

Величину $\mu_0\,\mu_r = \mu$ называют *абсолютной магнитной проницаемостью*.

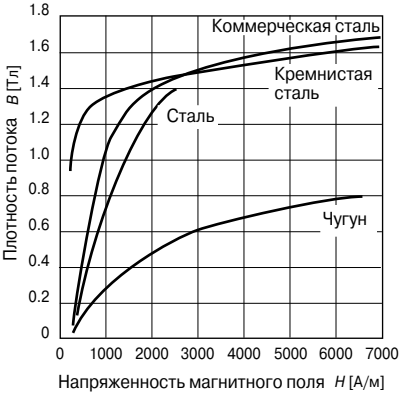

Рис. 45.3

Представляя графически зависимость плотности потока B от напряжённости магнитного поля H, получаем *кривую намагничивания* (или B-H кривую). Для немагнитных материалов эта кривая представляет собой прямую линию. Для магнитных материалов типичные примеры кривой намагничивания представлены на **Рис. 45.3**.

В зависимости от величины μ различают три группы материалов:

1) μ >> 1 (ферромагнетики), например, железо, никель;
2) μ > 1 (парамагнетики), например, платина, алюминий;
3) μ < 1 (диамагнетики), например, серебро, медь. (Подробнее см. гл. 46.)

Например, определим магнитодвижущую силу (МДС), необходимую для получения магнитного потока 0.3 мВб в чугунном однородном кольце, поперечное сечение и средняя длина окружности которого составляет 10 см^2 и 20 см соответственно. Сначала определим плотность потока B:

$$B = \frac{\Phi}{A} = \frac{0.3 \times 10^{-3}}{10 \times 10^{-4}} = 0.3 \text{ Тл}.$$

Из кривой намагничивания чугуна, для $B = 0.3$ Тл, находим, что $H = 1\,000$ А/м. Следовательно,

$$F_{\text{m}} = Hl = 1\,000 \times 0.2 = \mathbf{200\ A}.$$

Относительная проницаемость ферромагнитных материалов пропорциональна наклону кривой намагничивания, а следовательно, зависит от напряжённости магнитного поля. Ниже приведён приблизительный диапазон значений относительной проницаемости μ_r для наиболее распространённых магнитных материалов.

Чугун	$\mu_r = 100...250$	Малоуглеродистая сталь	$\mu_r = 200...800$
Кремнистая сталь	$\mu_r = 1\,000...5\,000$	Коммерческая сталь	$\mu_r = 300...900$
Мю-металл	$\mu_r = 200...5\,000$	Листовая электротехническая сталь	$\mu_r = 500...6\,000$

Например, магнитное поле 1 250 А/м создаёт в бруске чугуна плотность потока 1.2 Тл. Относительная проницаемость чугуна в данных условиях определяется с помощью формулы $B = \mu_0\mu_r H$, откуда

$$\mu_r = \frac{B}{\mu_0 H} = \frac{1.2}{(4\pi \times 10^{-7})(1\,250)} = \mathbf{764}\,.$$

Магнитное сопротивление

Магнитное сопротивление S (или R_M) — это «сопротивление» магнитной цепи существующему магнитному потоку.

Магнитное сопротивление $S = \dfrac{F_m}{\Phi} = \dfrac{NI}{\Phi} = \dfrac{Hl}{BA} = \dfrac{l}{\dfrac{B}{H}A} = \dfrac{1}{\mu_0\mu_r A}$.

Единица магнитного сопротивления — генри в минус первой степени, или ампер на вебер [1/Гн] (или [Гн$^{-1}$]), или [А/Вб].

Например, магнитное сопротивление бруска мю-металла длиной 150 мм и поперечным сечением 1 800 мм^2 с относительной проницаемостью 4 000, равно

$$S = \frac{l}{\mu_0\mu_r A} = \frac{150 \times 10^{-3}}{(4\pi \times 10^{-7})(4\,000)(1\,800 \times 10^{-6})} = \mathbf{16\,580\ Гн^{-1}}.$$

Низкое магнитное сопротивление имеют *ферромагнитные материалы*, которые могут использоваться в качестве *магнитных экранов*, с тем чтобы магнитные поля не влияли на материалы и приборы, находящиеся за этими экранами.

Комбинированные последовательные магнитные цепи

Для последовательной *магнитной цепи* с n элементами полное магнитное сопротивление S равно сумме магнитных сопротивлений элементов, образующих эту цепь:

$$S = S_1 + S_2 + \ldots + S_n\,.$$

(Эта формула аналогична формуле, определяющей сопротивление электрической цепи с последовательно соединёнными резисторами.)

Например, определим плотность потока в замкнутой магнитной цепи, состоящей из двух чугунных брусков: длиной 6 см, с поперечным сечением 1 см^2, и длиной 2 см, с поперечным сечением 0.5 см^2. Магнитная цепь создана катушкой с 200 витками, навитыми на брус длиной 6 см, ток в которой — 0.4 А.

Если относительная проницаемость чугуна равна 750, то для бруска длиной 6 см магнитное сопротивление

$$S_1 = \frac{l_1}{\mu_0 \mu_r A_1} = \frac{6 \times 10^{-2}}{(4\pi \times 10^{-7})(750)(1 \times 10^{-4})} = 6.336 \times 10^5 \text{ Гн}^{-1},$$

для бруска длиной 2 см магнитное сопротивление

$$S_2 = \frac{l_2}{\mu_0 \mu_r A_2} = \frac{2 \times 10^{-2}}{(4\pi \times 10^{-7})(750)(0.5 \times 10^{-4})} = 4.244 \times 10^5 \text{ Гн}^{-1}.$$

Суммарное магнитное сопротивление цепи:

$$S = S_1 + S_2 = (6.366 + 4.244) \times 10^5 = 10.61 \times 10^5 \text{ Гн}^{-1};$$

$$S = \frac{F_m}{\Phi},$$

откуда

$$\Phi = \frac{F_m}{S} = \frac{NI}{S} = \frac{200 \times 0.4}{10.61 \times 10^5} = 7.54 \times 10^{-5} \text{ Вб}.$$

Следовательно, плотность потока на длине 2 см

$$B = \frac{\Phi}{A} = \frac{7.54 \times 10^{-5}}{0.5 \times 10^{-4}} = \mathbf{1.51 \text{ Тл}}.$$

Аналогия между электрическими и магнитными величинами

Электрическая цепь	Магнитная цепь
ЭДС, E [В]	МДС, F_m [А]
Электрический ток, I [А]	Магнитный поток, Ф [Вб]
Электрическое сопротивление, R [Ом]	Магнитное сопротивление, S [Гн$^{-1}$]
$I = \frac{E}{R}$	$\Phi = \frac{F_m}{S}$
$R = \frac{\rho l}{A}$	$S = \frac{l}{\mu_0 \mu_r A}$

Гистерезис и потери на гистерезис

Гистерезисная петля

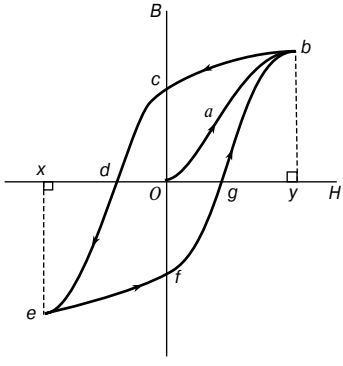

Рис. 45.4

Пусть полностью размагниченный (то есть $B = H = 0$) ферромагнитный материал подвергается действию возрастающей напряжённости магнитного поля H и в это время измеряется соответствующее значение плотности потока. Получившееся в результате соотношение между B и H показано на **Рис. 45.4** с помощью кривой Oab.

При определённом значении *H,* показанном как *Oy, B* достигает величины *by* и дальнейшее увеличение плотности потока становится затруднительным. В таком случае говорят, что наступает насыщение материала. Следовательно, величина ***by*** — *магнитная индукция насыщения*.

Если, начиная с этого момента, напряжённость поля *H* уменьшать, то окажется, что плотность потока соответствует кривой ***bc***. Когда *H* снизится до нуля, в материале сохранится некоторая плотность потока.

Эта *остаточная магнитная индукция,* или *остаточный магнетизм,* на **Рис. 45.4** соответствует ординате *Oc*. Когда *H* начинает увеличиваться в противоположном направлении, плотность потока уменьшается до тех пор, пока при значении *Od* плотность потока не уменьшится до нуля. Напряжённость магнитного поля *Od*, необходимая для удаления остаточной магнитной индукции, то есть снижения *B* до нуля, называется *коэрцитивной силой*.

Дальнейший рост *H* в обратном направлении вызывает рост плотности потока в обратном направлении до тех пор, пока не наступает насыщение, что соответствует кривой ***de***. Если *H* изменяется обратно от *Ox* до *Oy*, плотность потока соответствует кривой ***efgb***, схожей с кривой ***bcde***.

Из **Рис. 45.4** видно, что плотность потока следует за изменениями напряжённости магнитного поля.

Этот эффект называется *гистерезисом*. Замкнутая фигура ***bcdefgb*** называется *гистерезисной петлёй* (или петлёй B/H).

Потери на гистерезис

Гистерезисная петля является внешним проявлением перераспределения доменов (то есть групп атомов) в ферромагнитном материале, сопровождаемого расходом энергии на это перераспределение в каждом цикле намагничивания. Эта энергия выделяется в виде нагрева образца, и её называют *потерями на гистерезис*.

> ***Энергетические потери, связанные с гистерезисом, пропорциональны площади гистерезисной петли.***

Если гистерезисную петлю изобразить в масштабе 1 см : α (ампер/метр) вдоль горизонтальной оси координатной

сетки и 1 см : (β тесл) по вертикальной оси и если площадь петли в квадратных сантиметрах представлена величиной A, то

$$\boxed{\frac{\text{потери на гитерезис}}{\text{цикл}} = A\alpha\beta \text{ Дж/м}^3} \qquad (1)$$

Например, определим гистерезисные потери на частоте 50 Гц для случая, когда площадь гистерезисной петли ферромагнитного материала равна 12.5 см^2 (в масштабе 1 см по горизонтальной оси : 500 А/м; 1 см по вертикальной оси : 0.2 Тл).

Из уравнения (1) следует, что гистерезисные потери на цикл равны

$$A\alpha\beta = (12.5)(500)(0.2) = \mathbf{1\ 250\ Дж/м^3}.$$

(Так как $\alpha = 500$ А/м на сантиметр, а $\beta = 0.2$ Тл на сантиметр, то 1 см^2 петли соответствует

$$500\ \frac{\text{А}}{\text{м}} \times 0.2\ \text{Тл} = 100\ \frac{\text{А}}{\text{м}} \cdot \frac{\text{Вб}}{\text{м}^2} = 100\ \frac{\text{А}\cdot\text{В}\cdot\text{с}}{\text{м}^3} = 100\ \frac{\text{Вт}\cdot\text{с}}{\text{м}^3} = 100\ \text{Дж/м}.$$

Следовательно, 12.5 см^2 сответствует

$$12.5 \times 100 = \mathbf{1\ 250\ Дж/м^3}.)$$

Тогда на частоте 50 Гц

$$\text{гистерезисные потери} = (1\ 250\ \text{Дж/м}^3)\ (50\ \text{с}^{-1}) = \mathbf{62\ 500\ Вт/м^3}.$$

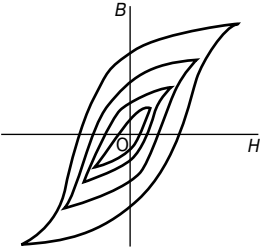

Рис. 45.5

Если гистерезисные петли для данного ферромагнитного материала устанавливаются для различных максимальных значений H, то выясняется, что они расположены одна в другой, как показано на **Рис. 45.5**.

Максимального размера петля достигает при насыщении. Если максимальную плотность потока уменьшить на половину от её значения при насыщении, то площадь полученной в результате петли будет значительно меньше, чем площадь петли при насыщении. Как выяснил американский электротехник Штейнмец, из площадей нескольких таких петель, как показано на **Рис. 45.5**, гистерезисные потери на цикл оказались пропорциональны $(B_m)^n$. Показатель степени n, названный *индексом Штейнмеца*, может принимать значение от 1.6 до 3.0 в зависимости от качества ферромагнитного материала и диапазона плотности потока, в пределах которого выполняются измерения.

Выяснилось, что потери на гистерезис равны

$$\boxed{P_h = k_h \upsilon f (B_m)^n \text{ Вт}} \qquad (2)$$

где υ — объём в кубических метрах,
f — частота в герцах,
k_h — постоянная для данного образца и заданного диапазона B.

Например, определим гистерезисные потери на 1 м^3 на частоте 25 Гц при минимальной плотности потока 1.1 Тл для образца из ферромагнитного материала, который имеет гистерезисные потери 62 500 Вб/м^3 при максимальной плотности потока 1.5 Тл и частоте 50 Гц (индекс Штейнмеца равен 1.6).

Как следует из уравнения (2), гистерезисные потери

$$P_h = k_h \upsilon f (B_m)^n.$$

Следовательно, $62\,500 = k_h\,(1)(50)(1.5)^{1.6}$,
откуда

$$k_h = \frac{62\,500}{(50)(1.5)^{1.6}} = 653.4\,.$$

При $f = 25$ Гц и $B_m = 1.1$ Тл гистерезисные потери

$$P_h = k_h \upsilon f (B_m)^n = (653.4)(1)(25)(1.1)^{1.6} = \mathbf{19\,026\ Вт/м^3}.$$

Величина гистерезисных потерь зависит от состава образца, а также от термической и механической обработки, которой был подвергнут данный образец.

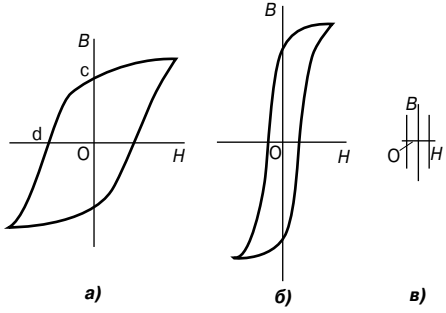

Рис. 45.6

На **Рис. 45.6** показаны типичные гистерезисные петли для закалённой стали **(Рис. 45.6а)**, имеющей высокую остаточную магнитную индукцию O*c* и большую коэрцитивную силу O*d*, мягкой стали **(Рис. 45.6б)**, с большой остаточной индукцией и

небольшой коэрцитивной силой и феррита **(Рис. 45.6в)**, представляющего собой магнитный материал наподобие керамики, в составе которого оксид железа, никель, кобальт, магний, алюминий и марганец. Гистерезис феррита очень мал.

Для приборов, работающих от источника переменного тока, гистерезисная петля повторяется в каждом цикле переменного тока. Следовательно, гистерезисная петля большой площади (как для закалённой стали) зачастую нежелательна из-за значительных энергетических потерь.

Кремнистая сталь имеет узкую гистерезисную петлю и, следовательно, малые гистерезисные потери, поэтому она больше подходит для сердечников трансформаторов и вращающихся частей различных механизмов.

Потери на вихревые токи

Если катушка представляет собой ферромагнитный сердечник (такой, например, как в трансформаторе) и через неё течёт переменный ток, то в сердечнике устанавливается переменный магнитный поток. Переменный поток индуцирует в катушке ЭДС: $e = N\frac{d\Phi}{dt}$. Однако в дополнение к желаемому эффекту возникновения ЭДС в катушке переменный поток индуцирует нежелательные электрические потенциалы в железном сердечнике, и в нём появляются локальные циркулирующие токи, которые называют *вихревыми токами*. Так как сердечник обладает сопротивлением, вихревые токи нагревают его, что в конечном счете является нежелательно потраченной энергией.

Вихревые токи можно уменьшить «расслаиванием» сердечника, то есть разделением его на тонкие пластины, и размещением между ними тончайших слоёв изоляционного материала (этого можно добиться, покрыв лаком одну сторону пластины или проложив бумагу между ними). Изоляция даёт высокое сопротивление, благодаря чему вихревые токи уменьшаются. *Потери на вихревые токи* равны

$$\boxed{P_{\text{e}} = k_{\text{e}}(B_{\text{m}})^2 f^2 t^3 \text{ Вт}} \qquad (3)$$

где k_e — постоянная,
t — толщина слоя.

Потери на вихревые токи, приходящиеся на 1 м^3, можно подсчитать иначе:

$$\boxed{P_{\text{e}} = k_{\text{e}}(B_{\text{m}})^2 f^2 t^2 \text{ Вт/м}^3} \qquad (4)$$

Из уравнения (4) видно, что потери на вихревые токи пропорциональны квадрату толщины железных пластин сердечни-

ка. Следовательно, желательно, чтобы пластины (то есть слои) были бы как можно тоньше. Однако для работы на высоких частотах, когда делать очень тонкие слои непрактично, потери сердечника могут быть сокращены за счёт использования ферритового или порошкового сердечника. Порошковые сердечники состоят из мелких частиц карбонильного железа или пермаллоя (сплав никеля и железа), каждая частица которых изолирована от соседней с помощью связующего материала. Такие материалы обладают очень высоким удельным сопротивлением.

Например, у сердечника трансформатора, работающего на частоте 50 Гц, имеются потери на вихревые токи 100 Вт/м^3, а пластины сердечника имеют толщину 0.50 мм. Сердечник переделан так, чтобы работать с теми же потерями на вихревые токи, но при другом напряжении и другой частоте, равной 250 Гц. Полагая, что при новом напряжении максимальная плотность потока составляет одну треть от её первоначального значения, а удельное сопротивление сердечника остаётся неизменным, подсчитаем толщину пластин.

Из уравнения (4)

$$P_e = k_e(B_m)^2 f^2 t^3 \text{ Вт/м}^3.$$

Следовательно, при частоте 50 Гц имеем

$$100 = k_e(B_m)^2(50)^2(0.50 \times 10^{-3})^2,$$

откуда

$$k_e = \frac{100}{(B_m)^2(50)^2(0.50 \times 10^{-3})^2}.$$

На частоте 250 Гц

$$100 = k_e\left(\frac{B_m}{3}\right)^2(250)^2(t)^2,$$

то есть

$$100 = \left(\frac{100}{(B_m)^2(50)^2(0.50 \times 10^{-3})^2}\right)\left(\frac{B_m}{3}\right)(250)^2(t)^2 =$$

$$= \frac{100(250)^2(t)^2}{(3)^2(50)^2(0.50 \times 10^{-3})^2},$$

откуда

$$t^2 = \frac{(100)(3)^2(50)^2(0.50 \times 10^{-3})}{(100)(250)^2},$$

то есть толщина пластин

$$t = \frac{(3)(50)(0.50 \times 10^{-3})}{250} = 0.3 \times 10^{-3} \text{ м, или } \mathbf{0.30\ мм}.$$

Графический метод определения потерь на гистерезис и вихревые токи

Из уравнения (2) гистерезисные потери:

$$P_h = k_h \upsilon f (B_m)^n.$$

Из уравнения (3) потери на вихревые токи:

$$P_e = k_e (B_m)^2 f^2 t^3.$$

Тогда суммарные потери в сердечнике P_c:

$$P_c = P_h + P_e .$$

Если для данного соленоида или трансформатора, значение плотности потока в сердечнике поддерживается постоянным, то

$$P_h = k_1 f,$$

где постоянная $k_1 = k_h \upsilon (B_m)^n$, и

$$P_e = k_2 f^2,$$

где постоянная $k_2 = k_e (B_m)^2 t^3$.

Следовательно, суммарные потери на сердечнике:

$$P_c = k_1 f + k_2 f^2,$$

откуда

$$\frac{P_c}{f} = k_1 + k_2 f,$$

что сводится к уравнению прямой $y = mx + c$.

Следовательно, если P_c / f изображено на графике по вертикали, а f — по горизонтали, то получаем график прямой с градиентом k_2 и отрезок, отсекаемый на вертикальной оси k_1.

Если суммарные потери в сердечнике P_c измерять во всём диапазоне частот, тогда k_1 и k_2 можно определить по графику P_c/f относительно f. Тогда для заданной частоты можно определить гистерезисные потери P_h ($= k_1 f$) и потери на вихревые токи P_e ($= k_2 f^2$).

Приведённый выше метод выделения потерь носит приблизительный характер, так как индекс Штейнмеца n не имеет постоянного значения, но стремится вырасти с ростом частоты. Однако он позволяет получить разумное показание относительной величины гистерезиса и потерь на вихревые токи в железном сердечнике.

Например, в таблице показаны суммарные потери в трансформаторе с ферромагнитным сердечником, измеренные на различных частотах.

Общие потери магнитного сердечника P_c [Вт]	45	105	190	305
Частота f [Гц]	30	50	70	90

Чтобы получить график в виде прямой, значения P_c/f наносятся относительно f.

f [Гц]	45	10...5	190	305
P_c/f	30	50	70	90

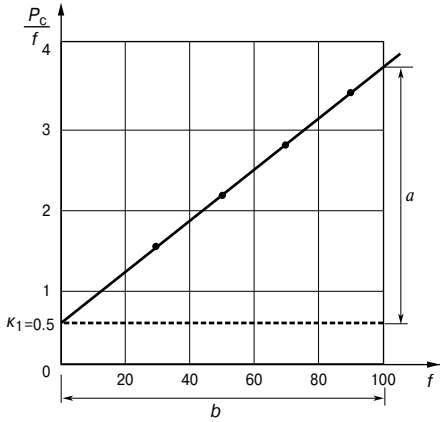

Рис. 45.7

График зависимости P_c/f относительно f показан на **Рис. 45.7**.

Он представляет собой прямую линию вида $P_c/f = k_1 + k_2 f$, где отрезок на вертикальной оси при $f = 0$, $k_1 = 0.5$.

Градиент графика

$$k_2 = \frac{a}{b} = \frac{3.7 - 0.5}{100} = \mathbf{0.032.}$$

Так как $P_c/f = k_1 + k_2 f$, то $P = k_1 f + k_2 f^2$,

то есть суммарные потери в сердечнике = гистерезисные потери + потери на вихревые токи.

На частоте, к примеру, 50 Гц

гистерезисные потери = $k_1 f = (0.5)(50) =$ **25 Вт**,

потери на вихревые токи = $k_2 f^2 = (0.032)(50)^2 =$ **80 Вт**.

А на частоте 60 Гц

гистерезисные потери = $k_1 f = (0.5)(60) =$ **30 Вт**,

потери на вихревые токи = $k_2 f^2 = (0.032)(60)^2 =$ **115.2 Вт.**

46. МАГНИТНЫЕ МАТЕРИАЛЫ

Магнитные свойства материалов

Полная теория магнетизма — одна из самых сложных тем, изучаемых физикой. Однако само явление магнетизма можно достаточно хорошо объяснить с помощью простой модели. В начале XX в. Бор и Резерфорд предложили модель структуры атома, в соответствии с которой электроны движутся вокруг ядра в пределах некоей плоскости, подобно планетам, движущимся вокруг Солнца. Ещё лучше предположить, что каждый электрон перемещается по поверхности, которая может быть сферической, эллиптической или даже более сложной конфигурации.

Магнитные эффекты в материалах возникают благодаря электронам, содержащимся в них. Электроны создают магнетизм за счёт:

- вращения вокруг ядра;
- вращательного момента (момента импульса) относительно их собственной оси, называемого *спином*.

В каждом из этих случаев можно считать, что заряженный электрон вращается по замкнутой петле и, следовательно, действует так же, как рамка с током.

Основная измеряемая величина атомной модели — *магнитный момент.* Применяя это понятие к петле провода, по которому течёт ток, можно утверждать, что

магнитный момент = ток × площадь петли

Электроны, связанные с атомами, также обладают магнитным моментом, который даёт начало их *магнитным свойствам*.

Диамагнетизм и парамагнетизм

Диамагнетизм — это явление, характерное для материалов, у которых относительная магнитная проницаемость меньше единицы. Когда электроны движутся вокруг ядер по орбите, близкой к сферической, магнитный момент равен нулю, при этом весь ток из-за движущихся электронов считается в среднем равным нулю. Если результирующий магнитный момент спинов электрона также равен нулю, то у электронов отсутствует причина выстраиваться в линию при наличии магнитного поля. Однако, когда возникает поле, поток через электронные орбиты усиливается. Следовательно, считая орбиту окружностью, по закону Фарадея там возникнет ЭДС, что изменит ток в цепи. Изменение потока ускорит вращение электронов по орбитам, вызывая индуцированный магнитный момент. По закону Ленца из-за этого момента поток будет направлен так, чтобы оказаться

противоположно приложенному потоку. В итоге результирующий поток через материал станет меньше, чем в вакууме. Так как относительная магнитная проницаемость определяется как $\frac{\text{плотность потока в веществе}}{\text{плотность потока в вакууме}}$ **в диамагнитных материалах, относительная магнитная проницаемость меньше единицы**.

Парамагнетизм — явление, характерное для материалов, у которых относительная проницаемость больше единицы. Парамагнетизм возникает в веществах, атомы которых обладают постоянным магнитным моментом. Это может быть вызвано тем, что орбиты имеют сферическую форму, или спином электрона. Спины электронов стремятся сгруппировать их парами и нейтрализовать друг друга. Однако существует множество веществ, имеющих атомы с нечётным числом электронов или у которых спаривание незавершённое. Такие атомы обладают так называемым *постоянным моментом диполя*. Когда к ним прикладывают поле, они стремятся выровняться под действием поля, как это происходит со стрелками компаса, и таким образом усилить поле в этой области.

(Диамагнитные материалы не могут выравниваться таким образом.) Когда этот эффект усиливается, то диамагнитный эффект, эффект общего воздействия делает **относительную магнитную проницаемость больше единицы**. Такие материалы называются парамагнитными.

Ферромагнетизм и ферромагнитные материалы

Ферромагнетизм — это явление, характерное для материалов, обладающих относительной проницаемостью, значительно больше единицы и изменяющейся в зависимости от плотности потока. Железо, кобальт и никель — это единственные простые вещества, проявляющие ферромагнитные свойства при обычной температуре, однако существует несколько сплавов, включающих в свой состав один или несколько металлов, которые изменяют ферромагнитные свойства в широких пределах.

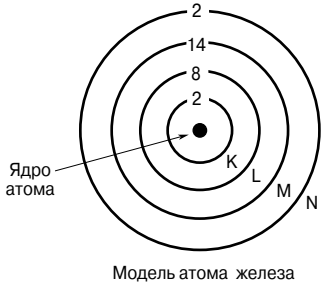

Модель атома железа

Рис. 46.1

Рассмотрим простейшую модель одиночного атома железа, показанного на **Рис. 46.1**.

Атом состоит из небольшого тяжёлого ядра, окружённого 26 электронами. Каждый электрон движется по орбите вокруг ядра в ограниченной зоне, или оболочке. На рисунке оболочки обозначены буквами K, L, M и N. Числа на рисунке обозначают число электронов на

каждой оболочке. Внешняя оболочка N содержит два слабо удерживаемых электрона, и именно эти электроны переносят электрический заряд, создавая ток и делая железо проводником. На оболочке M насчитывается 14 электронов, и именно эта группа ответственна за магнетизм. Электрон — это отрицательно заряженная частица, и движение зарядов создаёт электрический ток, с которым и связано магнитное поле. Следовательно, магнетизм — это результат орбитального движения каждого электрона в атоме. Однако результаты экспериментов показывают, что результирующий магнитный эффект из-за движений по всем орбитам в твёрдом металле равен нулю. Следовательно, орбитальным током можно пренебречь.

В дополнение к орбитальному движению каждый электрон вращается вокруг собственной оси. Вращающийся заряд создаёт циркулирующий ток и вызывает образование магнитного поля. В любом атоме все оси, вокруг которых вращаются электроны, параллельны, но вращение может происходить в любом направлении. В отдельном атоме, показанном на **Рис. 46.1**, на каждой из оболочек K, L и N по часовой и против часовой стрелки вращается равное количество электронов, и, следовательно, эти оболочки магнитно нейтральны. Однако на оболочке M девять электронов вращаются в одном направлении, а пять — в противоположном. Следовательно, результирующий эффект наблюдается из-за четырёх электронов.

Атом кобальта имеет 15 электронов на оболочке M, девять из которых вращаются в одном направлении, а шесть — в другом. Следовательно, в случае с кобальтом результирующий эффект возникает из-за трёх электронов. Атом никеля имеет результирующий эффект из-за двух электронов. Атомы парамагнитных элементов, таких, как марганец, хром или алюминий, также обладают результирующим эффектом по тем же причинам, что и железо, кобальт и никель. Однако у диамагнитных материалов есть точное равенство между спинами по часовой стрелке и против неё.

Суммарное магнитное поле результирующего эффекта, возникающего из-за четырёх электронов в атоме железа, достаточно велико, чтобы повлиять на другие атомы. Следовательно, ориентация одного атома стремится распространиться по всему материалу, при этом атомы действуют не по отдельности, а совместно — группами. Эти группы атомов, называемые *доменами* (стремящиеся оставаться постоянно намагниченными), действуют, как единое целое. Следовательно, когда к бруску железа прикладывают магнитное поле, эти домены все вместе стремятся выровняться, и тем самым возникает большая плотность потока. Это означает, что относительная проницаемость таких материалов намного больше единицы. С увеличением прикладываемого поля выстраивается всё больше и больше доменов, и индуцируемый поток усиливается.

Магнитные свойства железосодержащих сплавов и материалов, таких, как феррит (феррит — это смесь оксида железа с другими оксидами, магнитный железняк — это тоже феррит), зависят от структуры и состава материала. Однако наличие железа гарантирует, что такой материал хотя бы в некоторой степени обладает отмеченными магнитными свойствами. Ферромагнитные эффекты уменьшаются с температурой. Потери в ферромагнетизме из-за температуры происходят резко; температура, при которой все эти эффекты исчезают, называется *точкой Кюри.* Ферромагнитные свойства появляются вновь при охлаждении, но часть этих свойств исчезнет безвозвратно. Следовательно, постоянный магнит будет размагничен, если его нагреть выше точки Кюри (1 040 К для железа), но снова станет магнитом после охлаждения. При температуре выше точки Кюри ферромагнетики ведут себя как парамагнетики.

Непостоянные магнитные материалы

Непостоянные магнитные материалы — это материалы, в которых можно индуцировать магнитные свойства. В случае магнитных цепей электромашин, трансформаторов и других устройств с большим током желательно высокое значение плотности потока B, для того чтобы ограничить площадь поперечного сечения A ($\Phi = BA$), а следовательно, массу агрегатов и издержки. В то же время напряжённость магнитного поля $H = \frac{NI}{l}$ должна быть как можно меньше, чтобы ограничить омические потери (I^2R) в катушках возбуждения. Относительная проницаемость $\mu_r = \frac{B}{\mu_0 H}$ и магнитная индукция насыщения должны быть высоки. Когда поток постоянно меняется, как это происходит в трансформаторах, катушках индуктивности и якорных сердечниках, необходимо, чтобы гистерезис и потери на вихревые токи были как можно меньше.

Сплав кремний—железо

В первых электромашинах для создания магнитных цепей использовали железо с низким содержанием углерода и других примесей. Однако позже было обнаружено, что магнитные свойства материала существенно усиливаются при добавлении к железу кремния. Пластины, используемые в наши дни в электромашинах и трансформаторах на частотах питающей сети, сделаны из *сплава кремний—железо* (кремнистой стали) (количество кремния в разных сортах материала колеблется от 0.5 до 4.5%). Добавленный к железу кремний увеличивает удельное со-

противление. В свою очередь это увеличивает сопротивление $R = \frac{\rho l}{A}$ и, следовательно, помогает уменьшить потери на вихревые токи. Гистерезисные потери также сокращаются, однако в то же время кремний снижает плотность магнитного потока насыщения.

На практике ограничение количества добавляемого кремния обусловлено механическими свойствами материала, так как его увеличение делает сплав хрупким. К тому же хрупкость сплава кремний—железо зависит от температуры. Установлено, что около 4.5% кремния в сплаве является предельным уровнем для листов кремнистой стали. Лохис (Lohys) — это типичный пример сплава кремния и железа. Он применяется для изготовления якорей в машинах постоянного тока и роторов и статоров машин переменного тока. Листовая электротехническая сталь отличается большим содержанием кремния, меньшими потерями и используется в сердечниках трансформаторов.

Листы кремнистой стали зачастую производят, применяя процесс горячей прокатки. В готовом материале образующие кристаллы не сгруппированы в какой-то определённый порядок, например относительно направления прокатки или плоскости листа. Если же кремнистая сталь становится тоньше в результате холодной прокатки и материал затем закаляется, то можно получить готовый лист, где все кристаллы расположены практически параллельно друг другу. Такой материал обладает строго направленными магнитными свойствами, при этом в направлении проката относительная проницаемость самая высокая. Это направление является также направлением минимальных гистерезисных потерь. Такой материал подходит для трансформаторов, так как ось сердечника может быть сделана совпадающей с направлением проката листа, а следовательно, иметь высокую проницаемость и малые потери.

У сплавов кремний—железо максимальная величина плотности магнитного потока может быть равной 2 Тл. У кремнистой стали холодной прокатки, применяемой в машиностроении, максимальная плотность магнитного потока может достигать 2.5 Тл, в то время как при горячей прокатке максимально достижимое значение равно 1.8 Тл. (На практике у любых материалов значение плотности потока 3 Тл может быть достигнуто только специальными методами.)

Следует заметить, что термин «железный сердечник», казалось бы, подразумевает, что сердечник сделан из железа; на самом деле он почти наверняка сделан из стали, так как чистое железо получить очень сложно. Точно так же сплав железа обычно представляет собой сталь, поэтому правильнее описывать сердечник определением «стальной», а не железный.

Железоникелевый сплав

Никель и железо относятся к ферромагнитным веществам, и, когда их объединяют в одном *железоникелевом сплаве*, но в разных пропорциях, можно получить несколько различных сплавов с очень полезными магнитными свойствами. Сплав железа с 25...30% никеля обычно бывает очень твёрдым и почти не намагниченным при обычной комнатной температуре. Однако, когда содержание никеля увеличивают до 75...80% (с добавлением небольшого количества меди и молибдена), можно добиться очень высоких значений первоначальной и максимальной проницаемости и очень малых гистерезисных потерь, при условии, что сплав получает необходимую термообработку. Например, *пермаллой*, в состав которого входит 78% никеля, 3% молибдена, а остальное приходится на железо, обладает начальной проницаемостью 20 000, а максимальной — 100 000 по сравнению с проницаемостью железа, равной соответственно 250 и 5 000.

Максимальная плотность магнитного потока в пермаллое равна примерно 0.8 Тл. Мю-металл (76% никеля, 5% меди и 2% хрома) обладает такими же характеристиками. Из таких материалов готовят сердечники тока, низкочастотные трансформаторы, магнитные усилители, а также магнитные экраны. Однако сплавы никель—железо имеют ограничения, так как обладают низкой величиной насыщения по сравнению с железом. Следовательно, там, где необходимо работать с высокой плотностью магнитного потока, железоникелевые сплавы менее предпочтительны, чем железо и кремнистый чугун.

Потери на вихревые токи пропорциональны квадрату толщины пластин, поэтому применение как можно более тонких пластин сократит потери. Применение находит закрученная в спираль полоска железоникелевого сплава, толщина которой составляет всего 0.004 мм.

Порошковый сердечник

Во многих схемах вовсе не нужна высокая проницаемость; может оказаться, что в некоторых случаях важнее высокое удельное сопротивление. Там, где необходимы такие требования, используют порошковые или ферритовые сердечники на частотах вплоть до 150 МГц. Они состоят из частиц смеси никеля—железа—молибдена для работы на низких частотах и из железа для работы на высоких частотах. Частицы, каждая из которых покрыта изолирующей плёнкой, перемешивают с непроводящим, смолистым вяжущим веществом и спрессовывают в форму.

Ферриты

Магнитный железняк, или магнетит, — это соединение оксида железа и других железосодержащих минералов. Его магнитные свойства схожи с магнитными свойствами железа, однако, будучи полупроводником, он обладает очень высоким удельным сопротивлением. Полученные промышленным способом *ферриты* — это соединения оксида железа и оксида другого металла, например марганца, никеля или цинка. Ферриты свободны от потерь на вихревые токи, кроме случая очень высоких частот (> 100 МГц), но обладают намного более низкой проницаемостью по сравнению с железоникелевыми сплавами и кремнистым чугуном. Обычно максимальная плотность потока у ферритов равна 0.4 Тл. Сердечники из ферритов применяют в трансформаторах звуковой частоты и катушках индуктивности.

Постоянные магнитные материалы

Постоянным магнитом называют магнит, созданный из вещества, проявляющего магнитные свойства без намагничивания с помощью катушки с током. Рассмотренные ранее железоникелевый сплав и кремнистый чугун относятся к «мягким» магнитным материалам, обладающим высокой проницаемостью и, следовательно, малыми гистерезисными потерями. Для производства постоянных магнитов применяют «твёрдые» материалы, имеющие противоположные характеристики.

Для предотвращения размагничивания постоянных магнитов от материалов требуются такие качества, как высокая остаточная магнитная индукция и большая коэрцитивная сила после намагничивания до насыщения. Гистерезисная петля должна охватывать максимально возможную площадь. Возможно, лучший критерий качества постоянного магнита — это его максимальное энергетическое произведение $(BH)_m$, то есть максимальное значение произведения плотности потока B и напряжённости магнитного поля H вдоль кривой размагничивания (показанной как *cd* на **Рис. 45.4**). Оценочным критерием является произведение коэрцитивной силы и остаточной магнитной индукции, то есть $(Od)(Oc)$ (**Рис. 45.4**).

Ранее для постоянных магнитов применяли вольфрамовую и хромовую сталь. Позже их сменила кобальтовая сталь разных марок, обеспечивающая как высокую остаточную магнитную индукцию, так и высокое значение $(BH)_m$.

Материал торговой марки *Ални* был первым из алюминиево-никелево-железных сплавов. С добавлением кобальта, титана и ниобия были разработаны магниты серии *Алнико*, свойства которых зависели от соотношения компонентов. Это очень твёрдые и хрупкие материалы. На рынке существует много сплавов других торговых марок с иными составляющими.

Значительный вклад в разработку постоянных магнитов был сделан чуть позже, когда обнаружилось, что управляемые магнитные свойства могут возникать в сплавах подходящего состава, если их нагревать в сильном магнитном поле. Это открытие привело к созданию мощных магнитов серии *Алкомекс* и *Хайкомекс*. Применив специальные технологии розлива для получения гранулированной структуры, можно получить даже лучшие параметры, при условии, что поле, прикладываемое во время термообработки, параллельно столбчатым кристаллам в магните. Значения коэрцитивности, остаточной магнитной индукции, а следовательно, $(BH)_m$ у таких сплавов очень высокие.

Новые мощные постоянные магниты готовят с помощью технологий металлокерамики, в основу которой положено интерметаллическое соединение кобальта и самария. Однако это очень дорогостоящие материалы, имеющие к тому же небольшие размеры.

47. ЭЛЕКТРОМАГНЕТИЗМ

Магнитное поле электрического тока

Магнитные поля могут возникать не только от постоянных магнитов, как это показано в гл. 45, но также в результате протекания электрических токов (то есть движения электрических зарядов).

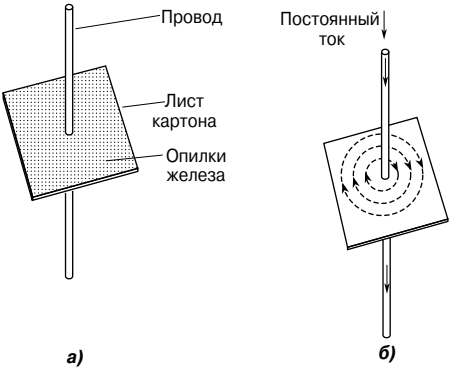

Рис. 47.1

Пусть через расположенный горизонтально лист картона вертикально продёрнут провод, а сам картон посыпан сверху железными опилками, как это показано на **Рис. 47.1а**. Если теперь через провод пустить ток и слегка постучать по картону, то опилки выстроятся в форме круга, в центре которого будет провод. Перемещая компас из одного места в другое, можно заметить, что линии магнитного потока имеют определённое направление, как это показано на **Рис. 47.1б**. Если ток пустить в обратном направлении, то линии потока тоже пойдут в обратном направлении. Эффект со стружкой и со стрелкой компаса исчезнет, как только перестанет течь ток. Следовательно, электрический ток производит магнитное поле. Полученный магнитный поток обладает теми же свойствами, что и поток, полученный от постоянных магнитов. Если ток увеличить, то напряжённость поля тоже увеличится, и, как и в случае с постоянным магнитом, напряжённость поля начнёт уменьшаться с уменьшением расстояния от проводника с током.

На **Рис. 47.1** показан эффект лишь малой части магнитного поля.

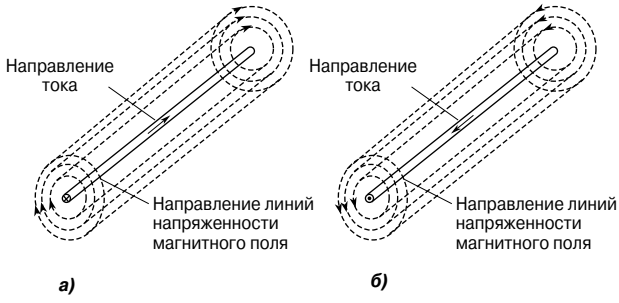

Рис. 47.2

Если исследовать всю длину проводника, то выяснится, что магнитное поле вокруг прямого проводника примет форму концентрических цилиндров, как показано на **Рис. 47.2**, при этом направление поля зависит от направления тока.

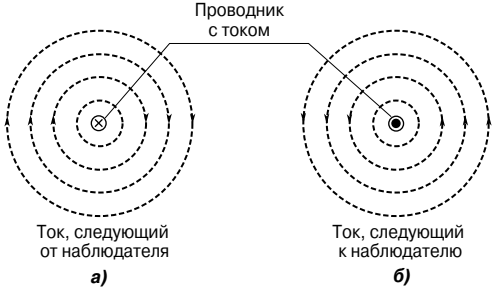

Рис. 47.3

Когда мы имеем дело с магнитными полями, образованными электрическим током, то получаемый эффект обычно иллюстрируют картинкой, показанной на **Рис. 47.3**. Приняты следующие соглашения:

Ток, текущий от наблюдателя, то есть внутрь листа бумаги, обозначается как ⊗. Этот значок напоминает конец стрелы с оперением (**Рис. 47.3а**).

Ток, текущий к наблюдателю, то есть из листа бумаги, обозначается как ⊙. Этот значок можно принять за заострённый конец стрелы (**Рис. 47.3б**).

Направление линий магнитного потока лучше всего запоминать с помощью правила буравчика, которое гласит:

> ***Если буравчик ввёртывается в направлении тока, то направление его вращения определяет направление силовых линий.***

Например, если ток течёт от наблюдателя (**Рис. 47.3а**), буравчик, ввернутый в лист бумаги, должен вкручиваться по часовой стрелке. Следовательно, магнитное поле направлено по часовой стрелке.

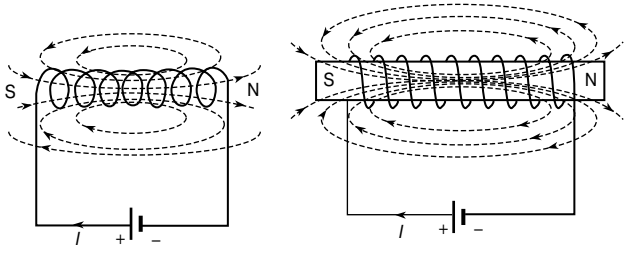

На **Рис. 47.4а** показано магнитное поле, созданное катушкой, называемой *соленоидом*.

а) Магнитное поле соленоида

б) Магнитное поле соленоида с железным сердечником

Рис. 47.4

Как видно, оно схоже с тем, что образует магнит в виде бруска. Если провод навит на железный брус, как показано на **Рис. 47.4б**, возникает ещё более сильное магнитное поле, при этом железо становится магнитом и ведёт себя как постоянный магнит. Направление магнитного поля, произведённого током I в соленоиде, можно выяснить любым из двух методов: либо с помощью правила буравчика, либо с помощью правила большого пальца.

а) *Правило буравчика* гласит:

> ***если буравчик поместить вдоль оси соленоида и повернуть его по направлению тока, то он начнёт двигаться так, как распространяется магнитное поле внутри соленоида.***

Магнитное поле внутри соленоида направлено с юга на север. Следовательно, на **Рис. 47.4а** и **Рис. 47.4б** северный полюс находится справа.

б) *Правило большого пальца* гласит:

> ***если катушку сжать правой рукой, причём пальцы будут указывать по направлению тока, то большой палец, отведённый параллельно оси соленоида, будет указывать направление магнитного поля внутри соленоида.***

Электромагниты

Соленоид играет важную роль в теории электромагнетизма, так как магнитное поле внутри его практически однородно при определённом токе и в то же время может сильно изменяться, так как изменение величины тока может изменять напряжён-

ность магнитного поля. *Электромагнит*, в основе которого лежит соленоид, в свою очередь является основой для многих устройств с электропитанием, в число которых входят электрические звонки, реле, подъёмные магниты, телефонные аппараты и др.

Электрический звонок

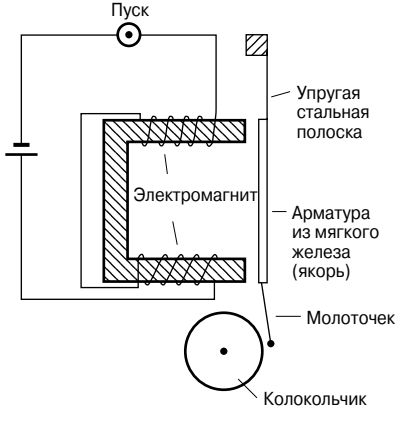

Рис. 47.5

Существует много видов *электрических звонков*, в том числе одноударный звонок, звонок постоянного тока, зуммер и постоянно звонящий звонок, но все они зависят от притяжения, которым электромагнит воздействует на якорь из лёгкой стали. На **Рис. 47.5** показана схема типичного одноударного звонка.

Когда нажимают на кнопку, через катушку начинает течь ток, создавая магнитное поле в железном сердечнике, и якорь из лёгкой стали притягивается к электромагниту. Якорь несёт на себе молоточек, который ударяет по колокольчику. Когда цепь разомкнута, катушка становится размагниченной и упругая стальная полоска оттягивает якорь назад в его первоначальное положение. Молоточек сработает снова лишь тогда, когда будет нажата кнопка.

Реле

Реле похоже на электрический звонок, за исключением того, что в результате операции замыкаются или размыкаются контакты, а не совершаются удары по колокольчику.

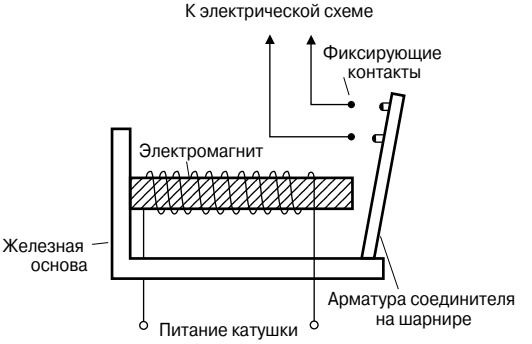

Рис. 47.6

На **Рис. 47.6** показано простейшее реле, состоящее из катушки, намотанной на сердечник из мягкой стали.

Когда катушка приводится в действие, откидной якорь из мягкой стали притягивается к электромагниту и наталкивается на два фиксирующих контакта так, что они соединяются и, следовательно, замыкают другую электрическую цепь.

Подъёмные магниты

Подъёмные магниты, состоящие из больших электромагнитов, применяют для подъёма металлолома большого объёма.

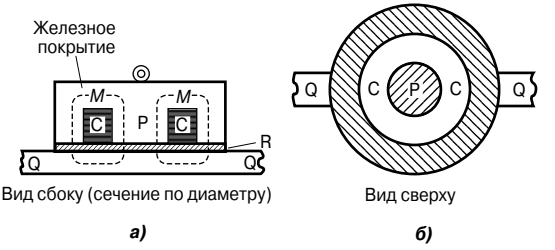

Рис. 47.7

На **Рис. 47.7** показаны разрез и вид сверху типичного мощного подъёмного магнита, способного создавать большую силу притяжения.

В данном случае катушка C намотана вокруг центрального сердечника P, сделанного из чугуна. На лицевую часть электромагнита помещён защитный лист материала R, не обладающий магнитными свойствами. Нагрузка Q, которая представляет собой магнитный материал, поднимается электромагнитом, когда катушки приводятся в действие. Пунктирными линиями показаны линии магнитного потока *M*.

Телефонный аппарат

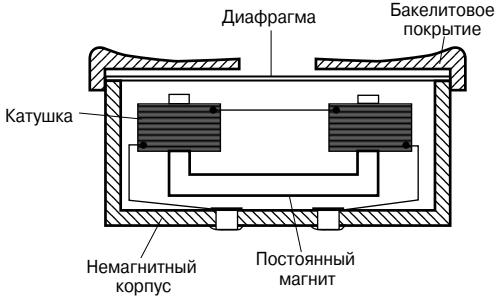

Рис. 47.8

Если передатчик или микрофон преобразует звуковые волны в электрические сигналы, то *телефонный аппарат* выполняет обратную процедуру, превращая электрические волны в звуковые. На **Рис. 47.8** показан типичный телефонный аппарат, состоящий из постоянного магнита с катушками, навитыми на его полюсы.

Тонкая и гибкая диафрагма из магнитного материала размещена вблизи магнитных полюсов, но не соприкасается с ними. Колебания тока, идущего от передатчика, изменяют магнитное поле, что приводит к вибрации диафрагмы. Вибрация создаёт звуковые колебания, соответствующие тем, что были переданы.

Проводник с током в магнитном поле

Сила, действующая на проводник

Если проводник с током поместить в магнитное поле, созданное постоянными магнитами, то поля, возникшие от проводника и постоянного магнита, будут воздействовать друг на друга и возникнет *сила,* влияющая на проводник. Сила, действующая на проводник с током в магнитном поле, зависит от:

- плотности магнитного потока B, измеряемого в теслах [Тл];
- силы тока I, измеряемой в амперах [А];
- длины проводника l, перпендикулярного магнитному полю, измеряемой в метрах [м];
- направлений полей и тока.

Если магнитное поле, ток и проводник находятся под прямыми углами друг к другу, то сила

$$F = BIl \text{ Н}.$$

Когда проводник и поле расположены друг к другу под углом θ°, то сила

$$F = BIl \sin\theta \text{ Н}.$$

Если между магнитным полем, током и проводником углы прямые, то $F = BIl$, и плотность магнитного потока B можно определить как $B = \frac{F}{Il}$, то есть, плотность потока равна 1 Тл, если сила, действующая на 1 м проводника, когда в проводнике течет ток 1 А, равна 1 Н.

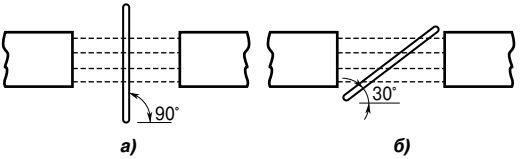

Рис. 47.9

Например, проводник проводит ток 20 А и находится под прямым углом к магнитному полю, при этом плотность потока равна 0.9 Тл. Если длина проводника в поле равна 30 см, то сила, действующая на проводник, равна

$$\boldsymbol{F} = BIl = (0.9)(20)(0.30) = \mathbf{5.4\ Н},$$

когда проводник находится под прямыми углами к полю, как показано на **Рис. 47.9а**.

Когда проводник расположен под углом 30° к полю, как показано на **Рис. 47.9б**, то

$$\boldsymbol{F} = BIl \sin\theta = (0.9)(20)(0.30) \sin\theta = \mathbf{2.7\ Н}.$$

Громкоговоритель

Простейшее применение описанной выше силы —это движение катушки громкоговорителя. *Громкоговоритель* нужен для того, чтобы преобразовывать электрические сигналы в звуковые волны.

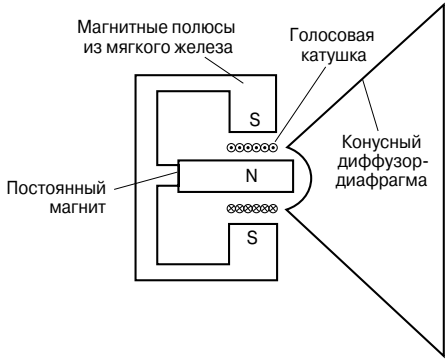

Рис. 47.10

На **Рис. 47.10** показан типичный громкоговоритель, в состав магнитной цепи которого входит постоянный магнит и полюсные наконечники из мягкой стали.

Всё сделано так, что сильное магнитное поле сосредоточено в небольшом воздушном зазоре цилиндрической формы. Двигающаяся катушка, называемая голосовой (или речевой) катушкой, подвешивается на конце бумажного или пластикового конуса так, чтобы попадать в зазор. Когда через катушку течёт электрический ток, она производит силу, стремящуюся сдви-

нуть катушку назад или вперёд в зависимости от направления тока. Конус работает, как поршень, передавая эту силу в воздух, от чего возникают нужные звуковые волны.

Правило левой руки

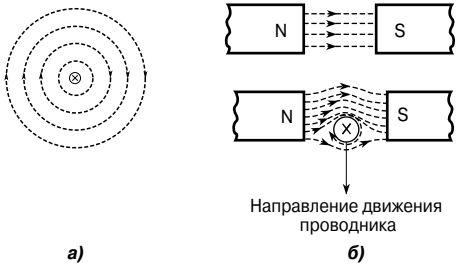

Рис. 47.11

Если проводник с током, показанный на **Рис. 47.11а,** помещён в магнитное поле, то два поля начинают влиять друг на друга, в результате чего возникает сила, действующая на проводник, как это показано на **Рис. 47.11б.**

Поле усиливается над проводником и ослабляется под ним, следовательно, это приводит к движению проводника вниз. Это основной принцип работы электрического мотора или прибора с подвижной катушкой.

Направление силы, действующей на проводник, может быть установлено с помощью *правила левой руки* (в Англии его называют *правилом левой руки Флеминга* или *правилом мотора*. — *Прим. переводчика*).

Правило левой руки гласит:

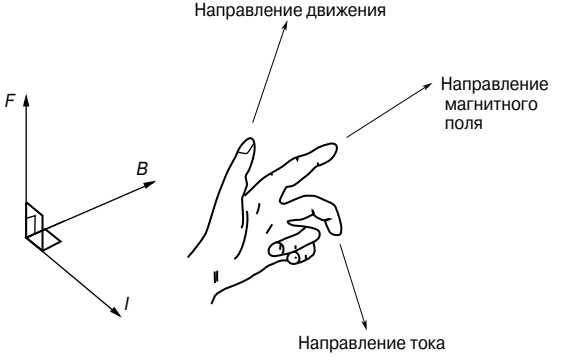

Рис. 47.12

> ***Установить большой, указательный и средний пальцы левой руки так, чтобы они образовали прямые углы по отношению друг к другу (Рис. 47.12).***
> ***Если указательный палец направить вдоль силовых линий магнитного поля, средний — по направлению тока в проводнике, то большой палец укажет направление движения проводника (то есть направление силы, действующей на проводник).***

Принцип работы простейшего электродвигателя постоянного тока

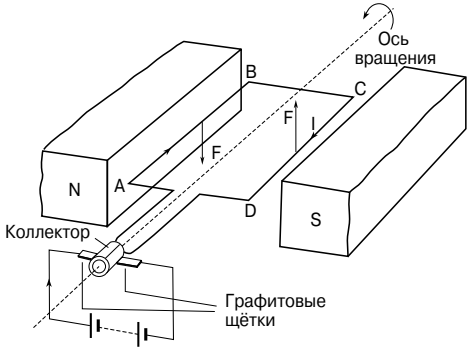

Рис. 47.13

На **Рис. 47.13** показана прямоугольная рамка, свободно вращающаяся вокруг фиксированной оси и помещённая в магнитное поле постоянных магнитов. Постоянный ток поступает в рамку через графитовые щётки, соприкасающиеся с коллектором, который состоит из металлического кольца, расщеплённого на две половинки, разделённые изоляционным материалом. Когда в рамке течёт ток, вокруг неё образуется магнитное поле, взаимодействующее с магнитным полем, генерируемым магнитами. Это приводит к тому, что на токопроводящий проводник действует сила *F*. Для данного направления тока по правилу левой руки она направлена вниз между точками A и B и вверх — между точками C и D. Возникает вращающий момент, и катушка начинает вращаться против часовой стрелки. Когда катушка поворачивается на 90° от положения, показанного на **Рис. 47.13**, щётки, соединённые ранее с положительными и отрицательными выводами источника, перемещаются на другие половинки кольца коллектора, что меняет направление тока в проводнике.

Если бы ток не менял направление и рамка продолжала бы вращаться за пределами вертикального положения, то действующие на неё силы изменили бы направление и она начала бы вращение в противоположном направлении. Однако направление тока меняется на обратное каждый раз, когда рамка проходит через вертикальное положение, и, следовательно, рамка вращается против часовой стрелки всё время, пока течёт ток. По такому принципу работает электродвигатель постоянного тока, который представляет собой устройство по преобразованию электрической энергии в механическую.

Принцип работы магнитоэлектрических измерительных приборов

Магнитоэлектрические измерительные приборы используют воздействие магнитного поля постоянных магнитов на подвижную катушку с током.

Прибор с подвижной катушкой работает по принципу электродвигателя. Когда токопроводящий проводник помещают в магнитное поле, на него начинает действовать сила F, равная $F = BIl$. Если плотность потока B постоянна (благодаря использованию постоянных магнитов), а проводник имеет фиксированную длину (допустим, это катушка), то сила, действующая на катушку, зависит только от текущего в ней тока.

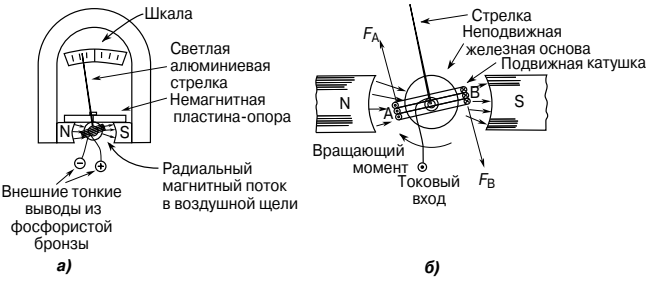

Рис. 47.14

В магнитоэлектрических измерительных приборах катушка размещается по центру зазора между полюсными наконечниками, как это показано на **Рис. 47.14а.**

(Воздушный зазор делают как можно более маленьким, хотя для ясности происходящего он изображён сильно увеличенным.) Стальные оси, закреплённые в опорных подушках на цилиндрическом железном сердечнике, поддерживают катуш-

ку. Ток попадает в катушку и выходит из неё через две спиральные волосковые фосфористобронзовые пружины, закрученные в противоположных направлениях, с тем чтобы минимизировать эффект температурных колебаний и ограничить раскачивание катушки (то есть контролировать движение), а также вернуть катушку в нулевое положение, когда ток перестаёт течь.

Как видно на **Рис. 47.14б** ток в катушке вызывает силы, направление которых можно определить с помощью правила левой руки. Две силы — F_A и F_B создают вращающий момент, двигающий катушку по часовой стрелке, сдвигая стрелку слева направо. Так как сила пропорциональна току, зависимость силы от тока линейная.

Когда алюминиевый каркас, на который намотана катушка, вращается между полюсами магнита, в каркасе индуцируется небольшой ток (называемый вихревым). Это автоматически влечёт необходимое *затухание* движения системы из-за «нежелания» последней двигаться внутри магнитного поля.

Прибор с подвижной катушкой измеряет только постоянный ток или постоянное напряжение. Выводы помечены как «положительный» и «отрицательный», с тем чтобы гарантировать, что ток проходит через катушку в правильном направлении и отклоняет стрелку на верхней шкале. Диапазон этого чувствительного прибора можно расширить с помощью ответвлений и добавочных сопротивлений (см. гл. 50).

Сила, действующая на заряд

Когда заряд Q кулонов движется со скоростью υ м/с в магнитном поле, плотность потока которого равна B тесл, а сам заряд движется перпендикулярно полю, то *сила* F, действующая на заряд, равна

$$F = Q\upsilon B \text{ Н}.$$

Например, электрон в телевизионной трубке обладает зарядом 1.6×10^{-19} кулонов и движется со скоростью 3×10^{7} м/с перпендикулярно полю, плотность потока которого равна 18.5 мТл. Сила F, действующая на электрон в этом поле, равна

$$F = Q\upsilon B = 1.6 \times 19^{-19} \times 3 \times 10^{7} \times 18.5 \times 10^{-6} =$$
$$= 1.6 \times 3 \times 18.5 \times 10^{-18} = 88.8 \times 10^{-18} =$$
$$= \mathbf{8.88 \times 10^{-17}\ Н}.$$

48. ЭЛЕКТРОМАГНИТНАЯ ИНДУКЦИЯ И ИНДУКТИВНОСТЬ

Электромагнитная индукция

Когда проводник движется поперёк магнитного поля, как бы «разрезая» силовые линии (или магнитный поток), в проводнике возникает электродвижущая сила (ЭДС). Если проводник образует часть замкнутой цепи, то возникшая ЭДС заставляет ток течь по цепи. ЭДС (а следовательно, и ток) индуцируется в проводнике именно в результате его движения поперёк магнитного поля. Этот эффект называют «*электромагнитной индукцией*» .

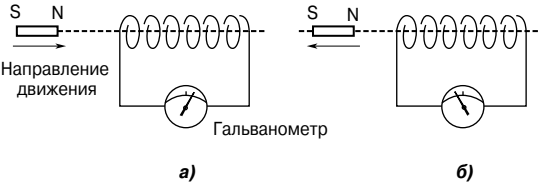

Рис. 48.1

На **Рис. 48.1** показана проволочная катушка, соединённая с гальванометром с нулевым положением стрелки в середине шкалы.

- Когда магнит движется с постоянной скоростью по направлению к катушке (**Рис. 48.1а**), отклонение стрелки гальванометра показывает, что в катушке течёт ток.
- Когда магнит движется с той же скоростью, но удаляясь от катушки, то отклонение стрелки такое же, но в противоположном направлении (**Рис. 48.1б**).
- Когда магнит неподвижен, даже внутри катушки, то отклонение стрелки отсутствует.
- Когда катушка движется с прежней скоростью, а магнит неподвижен, то имеет место такое же отклонение стрелки гальванометра.
- Когда относительная скорость, допустим, удваивается, то отклонение тоже удваивается.
- Когда используют более сильный магнит, то имеет место бо́льшее отклонение.
- Когда количество витков провода катушки больше, то имеет место бо́льшее отклонение.

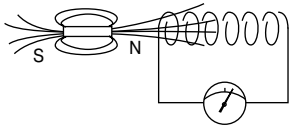

Рис. 48.2

На **Рис. 48.2** показано магнитное поле, связанное с магнитом. Когда магнит движется по направлению к катушке, магнитный поток магнита движется поперёк витков, как бы «разрезая» катушку. Это относительное движение магнитного потока и катушки вызывает ЭДС, а следовательно, в катушке индуцируется ток. Этот эффект называют *электромагнитной индукцией*. Законы электромагнитной индукции были выявлены в результате экспериментов английским учёным Фарадеем.

Законы электромагнитной индукции

Законы электромагнитной индукции *Фарадея* гласят:

> ***Наведённая в цепи ЭДС возникает всегда, когда магнитное поле, подключающее эту цепь, изменяется.***

> ***Величина наведённой ЭДС в любой цепи пропорциональна скорости изменения магнитного потока, подключающего эту цепь.***

Правило Ленца гласит:

> ***Направление индуцируемой ЭДС везде таково, что она стремится установить ток, противоположный движению или изменению потока, индуцировавшему эту ЭДС.***

Другой приём, альтернативный правилу Ленца и определяющий относительные направления, задаётся с помощью *правила правой руки*, сформулированного Флемингом (в Англии его ещё называют *правилом генератора*. — *Прим. переводчика*). Оно гласит:

> ***Установить большой, указательный и средний пальцы правой руки так, чтобы они образовали прямые углы по отношению друг к другу (Рис. 48.3). Если указательный палец направить в направлении магнитного поля, а большой палец — в направлении движения проводника, то средний палец покажет направление индуцированной ЭДС.***

По закону Фарадея ЭДС наводится в проводниках, перемещающихся в магнитном поле. Следовательно, таким способом можно создать источник ЭДС. Такое устройство, называемое *генератором переменного тока*, преобразовывает механическую энергию в электрическую. (Действие простейшего генератора переменного тока описано в гл. 54.)

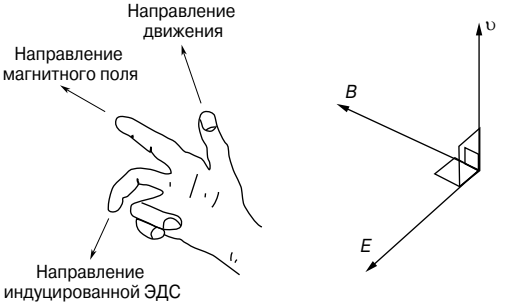

Рис. 48.3

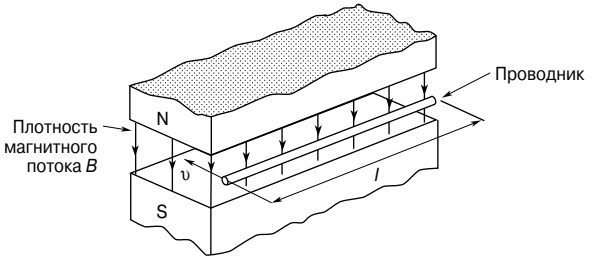

Рис. 48.4

Наведённая ЭДС E между концами проводника, изображённого на **Рис. 48.4**, определяется в соответствии с формулой

$$E = Bl\upsilon$$

где B — плотность магнитного потока, измеряемая в теслах [Тл],

l — длина проводника в магнитном поле, измеряемая в метрах [м],

υ — скорость проводника, измеряемая в метрах в секунду [м/с].

Если проводник движется под углом θ° к магнитному полю (а не под углом 90°, как предполагалось ранее), то

$$E = Bl\upsilon \sin\theta \text{ В}.$$

Например, проводник движется со скоростью 15 м/с под углом 90° к магнитному полю, возникшему между двумя полюсами с квадратными лицевыми сторонами, каждая из которых

равна 2 см. Если магнитный поток между полюсами равен 5 мкВб, величина наведённого ЭДС равна

$$E_{90} = Bl\upsilon \sin 90° = \left(\frac{\Phi}{A}\right) l\upsilon \sin 90° = \left(\frac{5 \times 10^{-6}}{4 \times 10^{-4}}\right)(0.02)(15)(1) =$$

$$= \mathbf{3.75\ мВ}.$$

Если проводник движется под углом, предположим, 30°, то

$$E_{30} = Bl\upsilon \sin 30° = E_{90} \sin 30° = 3.75 \sin 30° = \mathbf{1.875\ мВ}.$$

Индуктивность

Индуктивностью называют свойство цепи наводить ЭДС благодаря индуктивным связям, возникающим в результате изменения тока.

Когда ЭДС наводится в той же цепи, в которой меняется ток, это свойство называют *собственной индуктивностью L*.

Когда ЭДС наводится в цепи благодаря изменению потока, вызванного изменением тока в соседней цепи, это свойство называют *взаимной индуктивностью M* (см. гл. 49). Единица индуктивности — *генри* [Гн].

Цепь обладает индуктивностью 1 генри, когда ЭДС в 1 вольт наводится в ней благодаря изменению тока со скоростью 1 ампер в секунду.

Наведённая в катушке с N витками ЭДС равна

$$\boxed{E = -N\frac{d\Phi}{dt}}$$

где $d\Phi$ — изменение потока, измеряемое в веберах [Вб],

dt — время, затраченное на изменение потока, измеряемое в секундах [с]

(то есть $\frac{d\Phi}{dt}$ — скорость изменения потока).

Знак минус в уравнении напоминает о направлении наведённой ЭДС (по закону Ленца).

Например, ЭДС E, наведённая в катушке с 200 витками, когда имеет место изменение потока 25 мВб в течение 50 мс, равна

$$E = -N\frac{d\Phi}{dt} = -(200)\left(\frac{25 \times 10^{-3}}{50 \times 10^{-3}}\right) = \mathbf{-100}\ \text{В}.$$

ЭДС, наводимая в катушке, индуктивность которой L генри, равна

$$E = -L\frac{dI}{dt}$$

где dI — изменение тока, измеряемое в амперах [А],
dt — время, затраченное на изменение тока, измеряемое в секундах [с]

(то есть $\frac{dI}{dt}$ — скорость изменения тока).

Например, ЭДС E, наведённая в катушке с индуктивностью 12 Гн благодаря изменению тока, произошедшему со скоростью 4 А/с, равна

$$E = -L\frac{dI}{dt} = -(12)(4) = \mathbf{-48\ В}.$$

Катушки индуктивности

Компонент, называемый *катушкой индуктивности*, используется тогда, когда в цепи необходимо наличие свойства индукции. Обычно катушки индуктивности изготавливают просто в форме катушки с навитым проводом.

К факторам, влияющим на индуктивность катушки, относятся:

- число витков провода — чем больше витков, тем выше индуктивность;
- площадь поперечного сечения катушки — чем больше площадь, тем выше индуктивность;
- наличие магнитного сердечника — когда катушка накручена на железный сердечник, тот же ток создаёт более «насыщенное» магнитное поле, и индуктивность возрастает;
- способ закрутки витков — короткая толстая проволочная катушка обладает большей индуктивностью, чем длинная и тонкая.

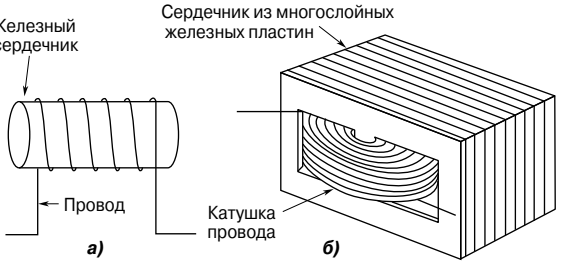

Рис. 48.5

На **Рис. 48.5** показаны две катушки индуктивности, применяемые на практике.

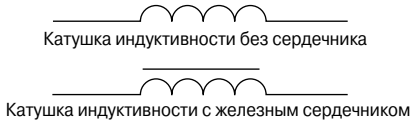

Рис. 48.6

На **Рис. 48.6** показано символьное обозначение катушки индуктивности с воздушным и железным сердечниками в электрической схеме.

Катушку с железным сердечником часто называют *дросселем*, так как в случае переменного тока такая катушка обладает дроссельным эффектом, ограничивающим проходящий через него ток.

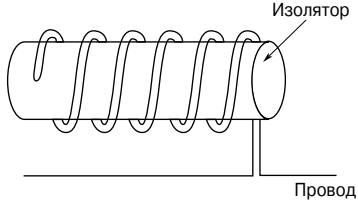

Рис. 48.7

Во многих случаях появление индуктивности в электрической цепи нежелательно. Для сведéния индуктивности к минимуму провод может быть навит в противоположных направлениях, как это показано на **Рис. 48.7**, так, чтобы эффект намагничивания одной части проводника был нейтрализован таким же эффектом другой его части.

Для снижения индуктивности провод можно навить на изолятор, как видно на **Рис. 48.7**.

Таким же способом изготавливают стандартные безындуктивные резисторы.

Энергия, запасённая катушкой индуктивности

Катушка индуктивности обладает способностью сохранять энергию. Накопленная в *магнитном поле* катушки индуктивности *энергия W* определяется выражением

$$\boxed{W = \frac{1}{2} L I^2}$$

Например, энергия, накопленная магнитным полем катушки с индуктивностью 8 Гн, в которой течёт ток 3 А, равна

$$W = \frac{1}{2} L I^2 = \frac{1}{2}(8)(3)^2 = \mathbf{36\ Дж}.$$

Индуктивность катушки

Индуктивность катушки L определяется выражением

$$L = \frac{N\Phi}{I}$$

Например, если в катушке с 800 витками течёт ток 4 А и образует поток 5 мВб, соединённый с катушкой, индуктивность катушки равна

$$L = \frac{N\Phi}{I} = \frac{(800)(5 \times 10^{-3})}{4} = \mathbf{1\ Гн}.$$

49. МАГНИТОСВЯЗАННЫЕ КОНТУРЫ

Когда взаимодействие двух электрических цепей происходит через магнитные поля, а не через электрические компоненты, говорят, что цепи индуктивно или магнитно связаны. Например, обмотки трансформатора образуют *магнитосвязанный контур* (см. гл. 60).

Взаимная индуктивность

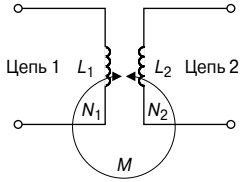

Рис. 49.1

Когда меняющийся ток в одной цепи наводит благодаря электромагнитной индукции ЭДС в другой цепи, говорят, что между двумя цепями (контурами) существует *взаимная индуктивность.* На **Рис. 49.1** показана идеальная эквивалентная схема *радиотехнического вариометра* с регулировкой взаимной индукции.

L_1 и L_2 — это собственные индуктивности двух цепей, а M — их взаимная индуктивность. Взаимная индуктивность M определяется отношением

$$E_2 = -M\frac{dI_1}{dt} \qquad \text{или} \qquad E_1 = -M\frac{dI_2}{dt}, \qquad (1)$$

где E_2 — ЭДС во второй цепи, возникшей в результате тока I_1 в первой цепи,

E_1 — ЭДС в первой цепи, возникшей из-за тока I_2 во второй цепи.

Единица взаимной индуктивности M — *генри* [Гн].

Например, две катушки обладают взаимной индуктивностью 0.2 Гн; ток в одной цепи изменяется от 10 до 4 А за 10 мс.

Средняя наведённая ЭДС во второй цепи в таком случае равна

$$E_2 = -M\frac{dI_1}{dt} = (0.2)\left(\frac{10-4}{10\times 10^{-3}}\right) = \mathbf{-120\ В}.$$

Связь между контурами можно выразить по-другому:

$$M = N_2\frac{d\Phi_2}{dI_1} \qquad \text{и} \qquad M = N_1\frac{d\Phi_1}{dI_2}. \qquad (2)$$

Если средой между контурами является воздух, то отношение поток/ток линейно, и уравнение (2) можно записать

$$M = \frac{N_2\Phi_2}{I_1} \quad \text{и} \quad M = \frac{N_1\Phi_1}{I_2}. \qquad (3)$$

Например, А и В — две близко расположенные катушки. А имеет 1 200 витков, а В — 1 000. Когда в катушке течёт ток 0.8 А, поток 100 мкВб соединён с катушкой А, а 75% этого потока соединяется с катушкой В. Тогда (из гл. 48) половина индуктивности катушки А равна

$$L_A = \frac{N_A\Phi_A}{I_A} = \frac{(1\,200)(100 \times 10^{-6})}{0.80} = \mathbf{0.15\ Гн},$$

а взаимная индуктивность равна

$$M = \frac{N_B\Phi_B}{I_A} = \frac{(1\,000)(0.75 \times 100 \times 10^{-6})}{0.80} = \mathbf{93.75\ мГн}.$$

Коэффициент связи

Коэффициент связи k — это степень или часть индуктивной связи, возникающей между контурами, то есть

$$k = \frac{\text{поток двух взаимосвязанных контуров}}{\text{произведенный общий поток}}.$$

Когда нет индуктивной связи, $k = 0$. Если индуктивная связь идеальна, то есть все потоки, произведённые в первичной цепи, соединены со вторичной, то $k = 1$. Коэффициент связи используют при разработке средств связи, для того чтобы обозначить степень связи между двумя катушками. Если катушки расположены близко друг к другу, бо́льшая часть потока, произведённого током в одной катушке, проходит через другую катушку, тогда катушки называют *сильносвязанными*. Если катушки разведены, то есть только часть потока соединяется со второй катушкой, тогда катушки называются *слабосвязанными*.

Эту связь можно показать уравнением

$$\boxed{M = k\sqrt{L_1L_2}} \qquad (4)$$

или

$$\boxed{k = \frac{M}{\sqrt{L_1L_2}}} \qquad (5)$$

Например, если собственная индуктивность двух катушек соответственно 250 и 400 мГн, и если их взаимная индуктивность 80 мГн, то коэффициент взаимоиндукции равен

$$k = \frac{M}{\sqrt{L_1 L_2}} = \frac{80 \times 10^{-3}}{\sqrt{(250 \times 10^{-3})(400 \times 10^{-3})}} = \frac{80 \times 10^{-3}}{\sqrt{0.1}} = \mathbf{0.253}.$$

Катушки индуктивности, соединённые последовательно

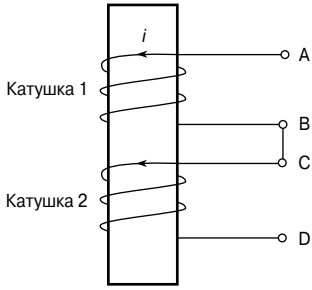

Рис. 49.2

На **Рис. 49.2** показаны катушки 1 и 2, намотанные на сердечник из диэлектрика с объединёнными выводами B и C.

В каждой катушке магнитные потоки, производимые током i, имеют одинаковое направление. Такие катушки называют *кумулятивно связанными*.

Пусть L_1 — собственная индуктивность катушки 1, а L_2 — катушки 2, M — взаимная индуктивность.

Если обмотку между выводами A и D считать за единый контур, собственная индуктивность которого равна L_A, то

$$L_A = L_1 + L_2 + 2M. \qquad (6)$$

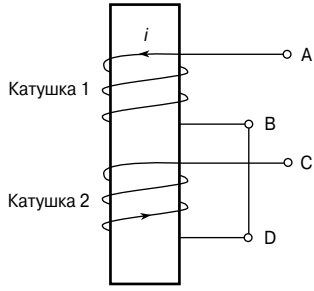

Рис. 49.3

Если выводы B и D объединены, как это показано на **Рис. 49.3**, то направление тока в катушке 2 противоположно, и в этом случае катушки называют *дифференцированно связанными*.

Если L_B — собственная индуктивность всей цепи между выводами A и C, как видно из **Рис. 49.3**, то

$$L_B = L_1 + L_2 - 2M. \qquad (7)$$

Следовательно, полная индуктивность L индуктивно связанных контуров в зависимости от способа их соединения равна

$$\boxed{L = L_1 + L_2 \pm 2M} \qquad (8)$$

Например, собственная индуктивность двух последовательно соединённых катушек равна соответственно 40 и 10 мГн. Выясняется, что общая индуктивность цепи равна 60 мГн. Определим взаимную индуктивность катушек.

Известно, что полная индуктивность двух катушек

$$L = L_1 + L_2 \pm 2M.$$

Тогда

$$60 = 40 + 10 \pm 2M.$$

Так как $(L_1 + L_2) < L$, то

$$60 = 40 + 10 + 2M,$$

откуда

$$2M = 60 - 40 - 10 = 10,$$

и, следовательно, взаимная индуктивность

$$M = \frac{10}{2} = \mathbf{5\ мГн}.$$

Из уравнений (6) и (7) имеем

$$L_A - L_B = (L_1 + L_2 + 2M) - (L_1 + L_2 - 2M),$$

то есть

$$L_A - L_B = 2M - (-2M) = 4M,$$

откуда взаимная индуктивность

$$\boxed{M = \frac{L_A - L_B}{4}} \qquad (9)$$

Уравнение (9) является основой экспериментального метода определения взаимной индуктивности. Следует последовательно соединить катушки с двух сторон и определить эквивалентные индуктивности L_A и L_B, используя измерительный мост переменного тока. Тогда взаимная индуктивность выражается четвёртой частью разности между двумя значениями индуктивности.

Связанные контуры

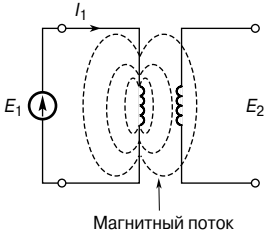

Рис. 49.4

Величина ЭДС второго контура на **Рис. 49.4**, как следует из уравнения (1), равна

$$E_2 = -M\frac{dI_1}{dt}.$$

Если ток I_1 — синусоидальный, то есть $I_1 = I_{1m}\sin\omega t$, тогда

$$E_2 = -M\frac{d}{dt}(I_{1m}\sin\omega t) = M\omega I_{1m}\cos\omega t.$$

Так как $\cos\omega t = \sin(\omega t + 90°)$, то в комплексной форме $\cos\omega t = j\sin\omega t$.

Следовательно,

$$E_2 = M\omega I_{1m}(j\sin\omega t) = j\omega M(I_{1m}\sin\omega t),$$

то есть

$$\boxed{E_2 = j\omega M I_1} \qquad (10)$$

Если L_1 — собственная индуктивность первичной обмотки, как видно из **Рис. 49.4**, то в этой первичной обмотке будет наведена ЭДС, равная $j\omega L_1 I_1$, так как поток, установленный током первичной обмотки, также связан и с первичной обмоткой.

Вторичная обмотка без нагрузки

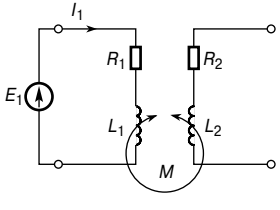

Рис. 49.5

Для контура на **Рис. 49.5**:

$$\boxed{E_2 = \frac{j\omega M E_1}{R_1 + j\omega L_1}} \qquad (11)$$

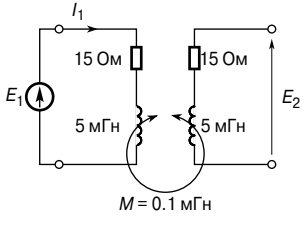

Рис. 49.6

Например, определим ЭДС E_2, возникающей во вторичной разомкнутой обмотке, для контура, показанного на **Рис. 49.6**, при условии, что $E_1 = 8\sin 2\,500t$.

Импеданс первичной обмотки:

$$Z_1 = R_1 + j\omega L_1 = 15 + j(2\,500)(5\times 10^{-3}) =$$
$$= (15 + j12.5)\text{ Ом, или } 19.53\angle 39.81°\text{ Ом.}$$

Ток первичной обмотки I_1

$$I_1 = \frac{E_1}{Z_1} = \frac{8\angle 0^\circ}{19.53\angle 39.81^\circ}\ \text{A}.$$

В соответствии с уравнением (10) имеем

$$E_2 = j\omega M I_1 = \frac{j\omega M E_1}{R_1 + j\omega L_1} = \frac{j(2\,500)(0.1\times 10^{-3})(8\angle 0^\circ)}{19.53\angle 39.81^\circ} =$$

$$= \frac{2\angle 90^\circ}{19.53\angle 39.81^\circ} = \mathbf{0.102\angle 50.19^\circ\ B}.$$

Вторичная обмотка с нагрузкой

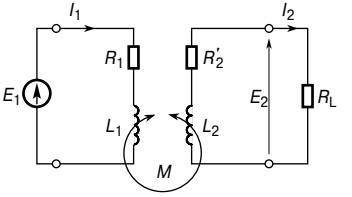

Рис. 49.7

В контуре, показанном на **Рис. 49.7**, нагрузочный резистор R_L соединён параллельно с выводами вторичной обмотки (резистор R'_2 на схеме — это собственное сопротивление катушки).

Пусть $R'_2 + R_L = R_2$.

Когда во вторичной обмотке наводится ЭДС, начинает течь ток I_2, и это является причиной наведения ЭДС в первичной обмотке.

Эффективный импеданс первичной обмотки $Z_{1(\text{eff})}$ равен

$$\boxed{Z_{1(\text{eff})} = \frac{E_1}{I_1} = R_1 + \frac{\omega^2 M^2 R_2}{R_2^2 + \omega^2 L_2^2} + j\left(\omega L_1 - \frac{\omega^3 M^2 L_2}{R_2^2 + \omega^2 L_2^2}\right)} \quad (12)$$

В уравнении (12) первичный импеданс равен $(R_1 + j\omega L_1)$. Остаток, то есть $\left(\frac{\omega^2 M^2 R_2}{R_2^2 + \omega^2 L_2^2} - j\frac{\omega^3 M^2 L_2}{R_2^2 + \omega^2 L_2^2}\right)$, называется *вносимый импеданс*, так как он характеризует импеданс, внесённый обратно в первичную обмотку благодаря влиянию тока вторичной обмотки.

Следовательно,

$$\text{вносимый импеданс} = \frac{\omega^2 M^2 R_2}{R_2^2 + \omega^2 L_2^2} - j\frac{\omega^3 M^2 L_2}{R_2^2 + \omega^2 L_2^2} =$$

$$= \omega^2 M^2 \left(\frac{R_2 - j\omega L_2}{R_2^2 + \omega^2 L_2^2}\right) = \omega^2 M^2 \left(\frac{R_2 - j\omega L_2}{(R_2 + j\omega L_2)(R_2 - j\omega L_2)}\right) =$$

$$= \frac{\omega^2 M^2}{(R_2 + j\omega L_2)},$$

то есть вносимый импеданс

$$\boxed{Z_{\text{г}} = \frac{\omega^2 M^2}{Z_2}} \qquad (13)$$

(индекс г от английского *reflect* — отражение. — *Прим. переводчика*).

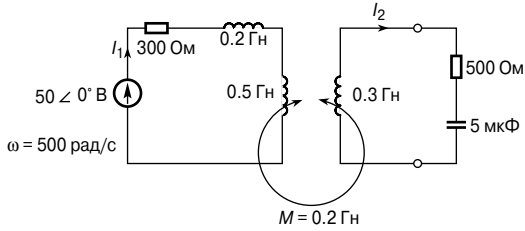

Рис. 49.8

Например, для связанного контура, показанного на **Рис. 49.8**, собственный импеданс первичного контура $Z_1 = 300 + j(500)(0.2 + 0.5)$, то есть

$$Z_1 = \mathbf{(300 + j350)\ Ом}.$$

Собственный импеданс вторичного контура

$$Z_2 = 500 + j\left[(500)(0.3) - \frac{1}{(500)(5 \times 10^{-6})}\right] =$$

$$= 500 + j(150 - 400),$$

то есть

$$Z_2 = \mathbf{(500 - j250)\ Ом}.$$

В соответствии с уравнением (13) вносимый импеданс

$$Z_{\text{г}} = \frac{\omega^2 M^2}{Z_2} = \frac{(500)^2(0.2)^2}{500 - j250} = \frac{10^4(500 + j250)}{500^2 + 250^2} = \mathbf{(16 + j8)\ Ом}.$$

Эффективный импеданс первичной обмотки

$$Z_{1(\text{eff})} = Z_1 + Z_2,$$

что эквивалентно уравнению (12).
Тогда

$$Z_{1(\text{eff})} = (300 + j350) + (16 + j8),$$

то есть

$$Z_{1(\text{eff})} = \mathbf{(316 + j358)\ Ом}.$$

Ток первичной обмотки

$$I_1 = \frac{E_1}{Z_{1(\text{eff})}} = \frac{50\angle 0°}{316 + j358} = \frac{50\angle 0°}{477.51\angle 48.57°} =$$

$$= \mathbf{0.105\angle -48.57°\ A}.$$

Ток вторичной обмотки

$$I_2 = \frac{E_2}{Z_2},$$

где $E_2 = j\omega M I_1$ в соответствии с уравнением (10).

Следовательно,

$$I_2 = \frac{j\omega M I_1}{Z_2} = \frac{j(500)(0.2)(0.105\angle -48.57°)}{500 - j250} =$$

$$= \frac{(100\angle 90°)(0.105\angle -48.57°)}{559.02\angle -26.57°} = \mathbf{0.0188\angle 68°\ A}.$$

Резонанс с подстроечным конденсатором

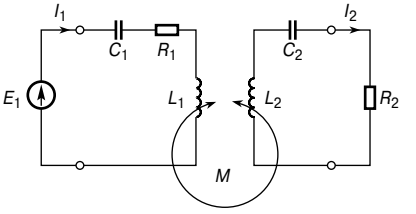

Рис. 49.9

Для того чтобы добиться резонанса на определённых частотах, к первичным и/или вторичным контурам можно добавлять *подстроечные конденсаторы*. Их можно подключать к обмоткам как последовательно, так и параллельно. На **Рис. 49.9** показано, как настроена каждая обмотка с последовательно подключёнными конденсаторами C_1 и C_2.

Для вычисления их ёмкостей применимо выражение эффективного первичного импеданса, $Z_{1(eff)}$, то есть уравнение (12), с той лишь разницей, что ωL_1 замещается на $\frac{1}{\omega C_1}$, а ωL_2 замещается на $\frac{1}{\omega C_2}$.

Правило точки для связанных контуров

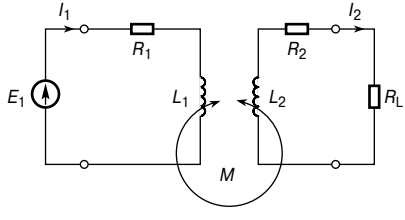

Рис. 49.10

Применяя закон Кирхгофа к каждому контуру в составе цепи, показанной на **Рис. 49.10**, получаем

$$E_1 = I_1 (R_1 + j\omega L_1) \pm j\omega M I_2$$

и

$$0 = I_2 (R_2 + R_L + j\omega L_2) \pm j\omega M I_1$$

В этих уравнениях члены, содержащие взаимную индуктивность *M,* записаны со знаком ±, так как не определено, что нужно делать с магнитодвижущими силами, возникающими из-за токов I_1 и I_2, — прибавлять или вычитать.

Чтобы это прояснить, на чертеже используют обозначение в виде точки. Полярность наведённой в результате взаимной индуктивности ЭДС определяется с помощью точки, которую ставят на чертеже рядом с тем концом эквивалентной обмотки, которая поддерживает такую же связь с магнитным потоком.

Правило точки определяет знак напряжения взаимной индуктивности в приведённых выше уравнениях Кирхгофа. Это правило гласит:

> ***когда оба тока входят (или выходят) из пары связанных катушек на отмеченных точками выводах, знак у «M» такой же, как у «L»***

или

> ***когда один ток входит в отмеченный вывод, а другой выходит через отмеченный вывод, знак у «M» противоположен знаку у «L».***

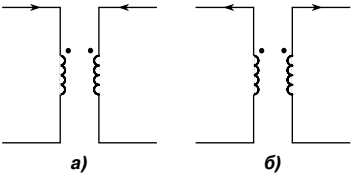

Рис. 49.11

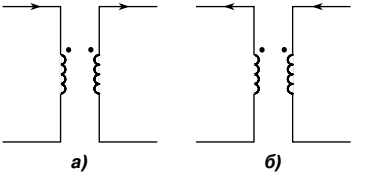

Рис. 49.12

Следовательно, на **Рис. 49.11** показаны два случая, где знаки M и L одинаковы, а на **Рис. 49.12** показаны два случая, где их знаки противоположны.

Следовательно, если бы на **Рис. 49.10** точки были бы поставлены у верхних концов катушек L_1 и L_2, то выражения $j\omega MI_2$ и $j\omega MI_1$ в уравнениях Кирхгофа имели бы знак минус (так как направления тока такие же, как на **Рис. 49.12а**).

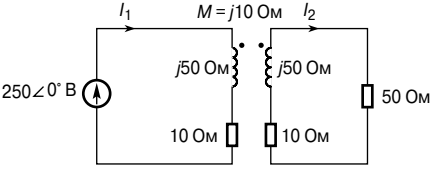

Рис. 49.13

Например, определим значения токов I_1 и I_2 для случая связанного контура, показанного на **Рис. 49.13**.

Положение точек и направления токов совпадают с **Рис. 49.12а**, и, следовательно, знаки M и L противоположны.

Применяя закон Кирхгофа к первичной цепи, получаем

$$250\angle 0^\circ = (10 + j50)I_1 - j10I_2. \qquad (14)$$

Применяя закон Кирхгофа для напряжения к вторичной цепи, получаем

$$0 = (10 + 50 + j50)I_2 - j10I_1. \qquad (15)$$

Преобразуя уравнение (15), получаем

$$j10I_1 = (60 + j50)I_2,$$

откуда

$$I_1 = \frac{(60 + j50)I_2}{j10} = \left(\frac{60}{j10} + \frac{j50}{j10}\right)I_2 = (-j6 + 5)I_2,$$

то есть

$$I_1 = (5 - j6)I_2. \qquad (16)$$

Делая замену для I_1 в уравнении (14), получаем

$$250\angle 0^\circ = (10 + j50)(5 - j6)I_2 - j10I_2 =$$
$$= (50 - j60 + j250 + 300 - j10)I_2 = (350 + j180)I_2,$$

откуда

$$I_2 = \frac{250\angle 0^\circ}{350 + j180} = \frac{250\angle 0^\circ}{397.57\angle 27.22^\circ} = \mathbf{0.635\angle -27.22^\circ\ A}.$$

Из уравнения (16) имеем

$$I_1 = (5 - j6)I_2 = (5 - j6)(0.635\angle -27.22^\circ) =$$
$$= (7.810\angle -50.19^\circ)(0.635\angle -27.22^\circ),$$

то есть

$$I_2 = \mathbf{4.951\angle -77.41^\circ\ A}.$$

50. ЭЛЕКТРИЧЕСКИЕ ИЗМЕРИТЕЛЬНЫЕ ПРИБОРЫ И ИЗМЕРЕНИЯ

Измерения играют важную роль в разработке, оценке и обслуживании электрических цепей и электрооборудования. Для определения электрических параметров, таких, как сила тока, напряжение, сопротивление или мощность, необходимо преобразовать электрический параметр (или состояние) в визуальную форму. Это делается с помощью приборов (или счётчиков), показывающих значение параметра либо с помощью стрелки, двигающейся по шкале (аналоговые приборы), либо с помощью десятичных чисел (цифровые устройства).

Аналоговые измерительные приборы

Все *аналоговые измерительные приборы*, предназначенные для определения электрических параметров, состоят из нескольких устройств.

Управляющее устройство. Сила тока или напряжение создают механическую силу, которая отклоняет стрелку от нулевого положения.

Регулирующее устройство. Регулирующая сила действует противоположно отклоняющей силе и гарантирует совпадение показания стрелки на шкале со значением измеряемой величины. Она же препятствует стремлению стрелки всегда отклоняться до максимума. Существует два основных типа регулирующих устройств: регулирование с помощью пружинного механизма и регулирование с использованием силы тяжести.

Демпфирующее устройство. Демпфирующая сила обеспечивает быстрое затухание механических колебаний стрелки, достигшей окончательного положения. Существует три основных фактора демпфирования: вихревые токи, сопротивление воздуха и трение текучей среды.

В аналоговых измерительных приборах применяют два основных типа шкал: линейную и нелинейную.

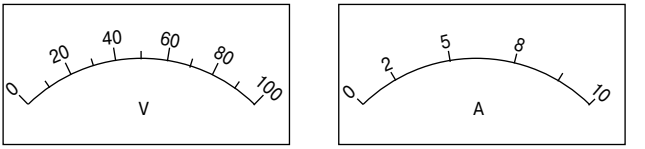

а) *б)*

Рис. 50.1

Линейная шкала показана на **Рис. 50.1а.** Здесь шкала размечена через равные промежутки. Показанный вольтметр имеет диапазон 0...100 В, то есть отклонение на полную шкалу равно 100 В.

Нелинейная шкала показана на **Рис. 50.1б**, где шкала сужена в начале, а промежутки между делениями неравномерные. У показанного амперметра отклонение на полную шкалу равно 10 А.

Электромагнитные измерительные приборы

Электромагнитные измерительные приборы используют воздействие магнитного поля тока неподвижной катушки на подвижную железную пластину, которая намагничивается и перемещается относительно катушки.

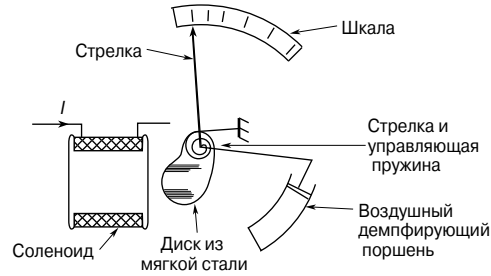

На **Рис. 50.2а** схематично показан электромагнитный измерительный прибор с солиноидом в виде *плоской катушки*. Когда в соленоиде протекает ток, имеющий осевое крепление, диск из мягкой стали притягивается к соленоиду и это движение «вынуждает» стрелку двигаться по шкале.

а) Прибор, использующий силу притяжения

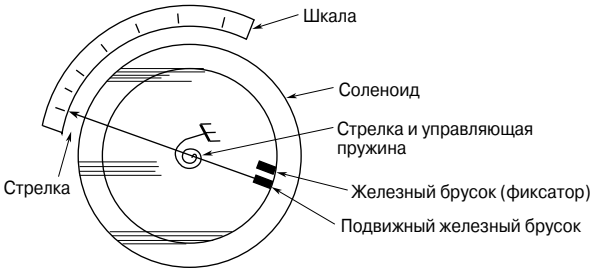

б) Прибор, использующий силу отталкивания

Рис. 50.2

На **Рис. 50.2б** схематично показан электромагнитный измерительный прибор с *круглой катушкой*, где два железных бруска помещены внутрь соленоида, причём один закреплён, а другой

соединён с валиком, на котором крепится стрелка. Когда через соленоид течёт ток, два бруска намагничиваются одинаково (в одном направлении) и, следовательно, отталкивают друг друга, а стрелка движется по шкале.

Сила, двигающая стрелку, в каждом из этих устройств пропорциональна квадрату измеряемой силы тока I^2, и поэтому направление тока не имеет значения. Электромагнитные измерительные приборы можно использовать при постоянном и переменном токе, однако шкала у таких приборов нелинейная.

Выпрямительные детекторные приборы

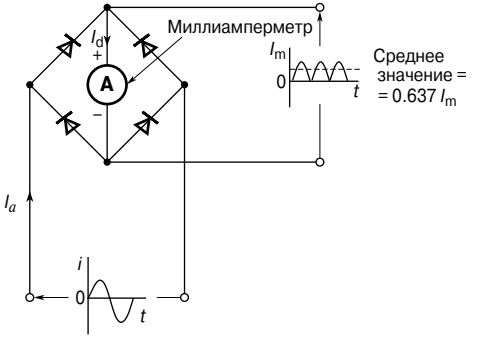

Рис. 50.3

Магнитоэлектрический прибор с подвижной катушкой, измеряющий только постоянный ток, можно использовать в соединении с мостовой схемой выпрямителя, как видно на **Рис. 50.3**, для того, чтобы обеспечить измерение переменного тока и напряжения (см. гл. 54).

Среднее значение двухполупериодного выпрямляемого тока равно 0.637 I_m. Однако используемый для замера переменного тока прибор обычно прокалиброван в эффективных значениях. Для синусоидальных величин показание равно $\frac{0.707 I_m}{0.637 I_m}$, то есть имеет коэффициент 1.11 от среднего значения. Шкала выпрямляющего прибора прокалибрована в эффективных значениях измеряемых величин, и производитель предполагает, что измеряемый переменный ток — синусоидальный.

Магнитоэлектрические измерительные приборы

Принцип работы магнитоэлектрических приборов изложен в гл. 47.

Сравнение измерительных приборов

Тип измерительного прибора	Магнитоэлектрический	Электромагнитный	Выпрямительный
Измеряемая величина	Постоянный ток и постоянное напряжение	Постоянные и переменные токи и напряжения (считываются в r.m.s величинах)	Переменные ток и напряжение (считываются в средних величинах, но шкала скорректирована в r.m.s величинах для синусоидальных токов и напряжений
Шкала	Линейная	Нелинейная	Линейная
Способ управления	Тонкая пружинка	Тонкая пружинка	Тонкая пружинка
Способ демпфирования	Вихревой ток	Воздух	Вихревой ток
Рабочий диапазон частот	—	20...200 Гц	20...100 кГц
Достоинства	1. Линейная шкала. 2. Высокая чувствительность. 3. Хорошо защищён от влияния случайных магнитных полей. 4. Низкая потребляемая мощность	1. Надежная конструкция. 2. Невысокая стоимость. 3. Способность измерять величины как переменного, так и постоянного тока. 4. В диапазоне частот 20...100 Гц показывает среднеквадратическое (rms) значение измеряемой величины независимо от её формы	1. Линейная шкала. 2. Высокая чувствительность. 3. Хорошо защищён от влияния случайных магнитных полей. 4. Низкая потребляемая мощность. 5. Большой частотный диапазон
Недостатки	1. Измеряет величины только постоянного тока. 2. Более дорогостоящий, чем приборы с подвижным сердечником. 3. Требует бережного обращения (легко повреждается)	1. Нелинейная шкала. 2. Возможно влияние случайных магнитных полей. 3. Возможные ошибки при измерении величин постоянного тока из-за гистерезиса. 4. Подвержен ошибкам из-за колебаний температуры. 5. Из-за влияния соленоида показания могут быть искажены при измерениях на разных частотах	1. Более дорогостоящий, чем приборы с подвижным сердечником. 2. Вероятные ошибки при искажении формы измеряемого сигнала

Шунтирующие и балластные резисторы

Амперметр, измеряющий силу тока, имеет небольшое сопротивление (в идеале — нулевое) и должен быть подсоединён к цепи последовательно.

Вольтметр, измеряющий разность потенциалов, имеет высокое сопротивление (в идеале — бесконечно большое) и должен быть подсоединён к той части цепи, где необходимо измерить разность потенциалов.

Основные приборы, используемые для измерения силы тока и напряжения, не отличаются друг от друга, так как основной их частью является миллиамперметр. Это чувствительный прибор, отклонение на полную шкалу которого для тока всего несколько миллиампер. Когда нужно, чтобы амперметр измерил большие токи, пропорциональная часть тока отводится с помощью небольшого сопротивления, соединённого параллельно со счётчиком. Такой отводящий резистор называют шунтирующим резистором или *шунтом*.

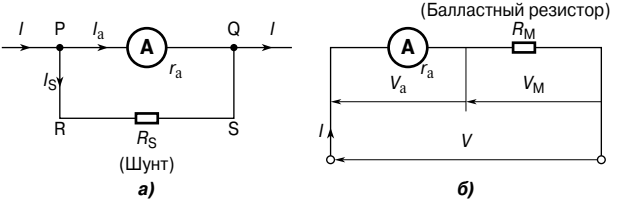

Рис. 50.4

Из **Рис. 50.4а** получаем $V_{PQ} = V_{RS}$.

Следовательно, $I_a r_a = I_S R_S$, откуда сопротивление шунта

$$R_S = \frac{I_a r_a}{I_S}$$

Миллиамперметр превращается в вольтметр благодаря тому, что его соединяют последовательно с резистором, имеющим большое сопротивление (называемым *балластным резистором*), как показано на **Рис. 50.4б**.

Из схемы на **Рис. 50.4б** следует, что

$$V = V_a + V_M = Ir_a + IR_M,$$

откуда сопротивление балластного регистра

$$R_M = \frac{V - Ir_a}{I}$$

Например, пусть стрелка магнитоэлектрического измерительного прибора отклоняется на полную шкалу при токе 20 мА,

а его сопротивление 25 Ом. Чтобы прибор можно было использовать как амперметр в диапазоне токов 0...10 А, шунтирующий резистор R_S следует соединить параллельно с прибором. На **Рис. 50.4а** видно, что если

$$I = 10 \text{ А},$$

то

$$I_S = I - 0.020 = 9.98 \text{ А}.$$

Отсюда следует, что сопротивление шунтирующего резистора

$$R_S = \frac{I_a r_a}{I_S} = \frac{(0.020)(25)}{9.98} = \mathbf{50.10\ мОм}.$$

Для того чтобы прибор можно было применять как вольтметр, работающий в диапазоне 0...100 В, к нему следует последовательно подсоединить балластный резистор R_M.

Величина R_M равна

$$R_M = \frac{V - Ir_a}{I} = \frac{100 - (0.020)(25)}{0.020} = \mathbf{4.975\ кОм}.$$

Электронные измерительные приборы

Электронные измерительные приборы обладают преимуществом над такими приборами, как электромагнитные измерительные приборы и измерительные приборы с подвижной катушкой. У них гораздо бо́льшее входное сопротивление (иногда доходящее до 1 000 МОм), и они могут работать в гораздо большем диапазоне частот (от постоянного тока до МГц).

Цифровой вольтметр (ЦВ) даёт показания измеряемого напряжения в цифровом отображении. К преимуществам цифровых приборов перед аналоговыми относятся более высокая точность и разрешение, отсутствие ошибок при снятии показаний и погрешности от параллакса (см. далее), а также очень высокое входное сопротивление, постоянное на всех диапазонах.

Цифровой многофункциональный измерительный прибор, получивший название *мультиметра*, — это цифровой вольтметр с дополнительной схемой, которая позволяет измерять напряжение переменного тока, силу переменного и постоянного токов и величину сопротивлений.

Обычно приборы для измерения переменного тока калибруются при помощи синусоидального сигнала для определения эффективных значений измеряемых величин, когда к прибору прикладывается синусоидальный сигнал. Некоторые типы измерительных приборов, таких, как электромагнитные и электродинамические, дают действительные эффективные значения. Что касается других, то их показания либо превышают среднее

значение (как в выпрямительном приборе с подвижным магнитом), либо занижают относительно пикового значения.

Иногда сигналы, которые нужно измерить, отличаются сложными волновыми характеристиками (см. гл. 76), и, когда сигнал несинусоидальный, могут возникать ошибки при снятии показаний, в случае если прибор был прокалиброван только для гармонических волн. Применение электронных измерительных приборов может значительно уменьшить появление таких ошибок.

Омметр

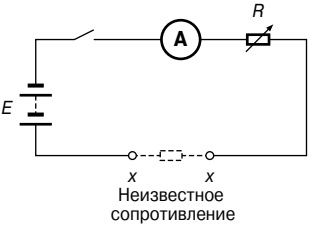

Рис. 50.5

Омметр — это прибор для измерения электрического сопротивления. Электрическая схема простейшего омметра приведена на **Рис. 50.5**.

В отличие от амперметра или вольтметра омметр не использует энергию, необходимую для его работы от измеряемого объекта. В омметре необходимая для измерения энергия подаётся от автономного источника напряжения, например от гальванической батареи. Для начала выводы XX закорочены, а сопротивление подстроечного резистора R устанавливают так, чтобы отклонение стрелки на миллиамперметре было максимальным (на полную шкалу). Если ток I максимален, а напряжение E постоянно, то сопротивление $R = E/I$ минимально. Следовательно, отклонение на полную шкалу на миллиамперметре соответствует нулю на шкале сопротивления.

Когда выводы XX разомкнуты, то никакого тока в цепи нет и R ($= E/0$) очень велико (на шкале сопротивлений эту точку обозначают символом бесконечности — ∞).

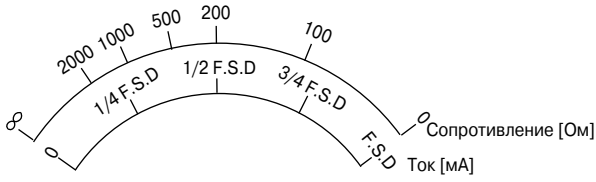

Рис. 50.6

Следовательно, миллиамперметр может быть прокалиброван непосредственно в омах. В результате получается суженная (нелинейная) шкала, читаемая справа налево, как видно на **Рис. 50.6**.

Когда прибор откалиброван, резистор с неизвестным сопротивлением помещают между выводами XX, и его величину определяют по положению стрелки на шкале. Омметр, рассчитанный

на измерение малых сопротивлений, называют *прибором для контроля целостности цепей*. Омметр, рассчитанный на измерение больших сопротивлений (мегаомы и больше), называют прибором для проверки сопротивления изоляции (то есть *мегометр*).

Универсальные измерительные приборы

Есть такие приборы, которые содержат магнитоэлектрический измерительный прибор с несколькими переключателями и последовательно соединёнными умножителями. Широкий спектр показаний можно отразить на единой шкале, проградуированной так, чтобы считывать значения как тока, так и напряжения. Если в прибор встроена гальваническая батарея, то можно измерять и сопротивление. Такие приборы называются *универсальными измерительными приборами,* или *мультиметрами,* или *многошкальными электроизмерительными приборами*.

К типичным примерам относится «*авометр*». Определённый диапазон можно выбрать либо с помощью отдельных выводов, либо с помощью селекторного переключателя. За один раз можно показать измерение только одного параметра. Зачастую такие приборы используются для цепей с переменным и постоянным током, для чего в прибор встроен выпрямитель.

Ваттметры

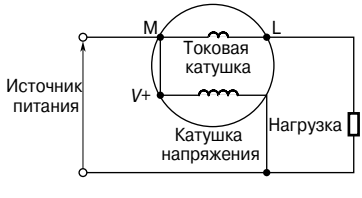

Рис. 50.7

Ваттметр — это прибор для измерения электрической мощности в цепи. На **Рис. 50.7** показано типичное включение ваттметра, применяемого для измерения мощности, прикладываемой к нагрузке.

В приборе имеется две катушки:

- токовая катушка, последовательно соединённая с нагрузкой, наподобие амперметра;
- катушка напряжения, параллельно соединённая с нагрузкой, наподобие вольтметра.

Эффект «нагрузки»

Работа некоторых измерительных приборов зависит от мощности, взятой от цепи, в которой производятся измерения. В зависимости от эффекта «нагрузки» прибора (то есть от тока, взятого для того, чтобы прибор работал) условия в цепи могут измениться.

Сопротивление вольтметров можно подсчитать, так как каждый из них обладает установленной чувствительностью (или «показателем качества»), зачастую установленной в «кОм на вольт» отклонения на полную шкалу. Вольтметр должен обладать как можно более высоким сопротивлением (в идеале — бесконечно большим). На переменном токе импеданс прибора изменяется в зависимости от частоты, и, следовательно, эффект нагрузки прибора может изменяться.

Электронно-лучевой осциллограф

Электронно-лучевой осциллограф (*ЭЛО*) применяется для исследования формы сигнала и измерения напряжения, тока, частоты, фазы и периода сигнала. Для изучения периодических колебаний генератор пилообразных импульсов отклоняет по горизонтали (то есть по оси X) пучок электронов, действуя как генератор развёртки. Сигнал, который необходимо исследовать, прикладывается к системе вертикального отражения (ось Y), как правило, после усиления.

Напротив экрана у осциллографов обычно имеется целлулоидная координатная сетка площадью 10 на 10 мм, которая называется *градуировочной сеткой*. Среди элементов управления генератором развёртки есть «переменный» переключатель, показывающий скорость развёртки в масштабе «время на сантиметр». Это может быть выражено символами «с/см», «мс/см» или «мкс/см». Выбор положения переключателя велик. На передней панели ЭО имеется также переключатель усилителя Y с большим числом возможных положений, помеченный знаком «вольт/см».

- При замере *постоянного напряжения* на ЭО используется только Y переключатель усилителя «вольт/см». Когда к пластинам Y не приложено напряжение, на экране наблюдается горизонтальное положение развёртки. Когда к пластинам Y приложено напряжение постоянного тока, новое (сдвинутое

вверх) горизонтальное положение развёртки показывает значение напряжения относительно предыдущего.

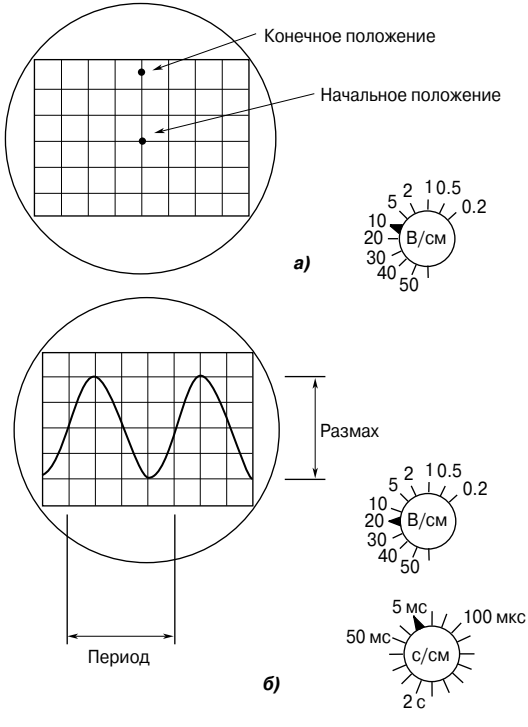

Рис. 50.8

Например, на **Рис. 50.8а**, где к пластинам Y не приложено напряжение, развёртка находится в центре экрана (первоначальная позиция), а затем, в результате воздействия напряжения постоянного тока, она передвигается на 2.5 см и занимает окончательное положение, как это видно на «экране». При положении переключателя «вольт/см» на позиции 10 вольт/см значение постоянного напряжения равно 2.5 см × 10 вольт/см, то есть 25 вольт.

- Для замера *переменного напряжения* рассмотрим случай сигнала синусоидальной формы, который появляется на экране ЭО, как видно на **Рис. 50.8б**. Если переключатель «время/см» занимает позицию, скажем, 5 мс/см, то период T синусоидального сигнала составит 5 мс/см × 4 см, то есть **20 мс**, или **0.02 с**.

  Так как *частота* $f = \frac{1}{T}$, то $f = \frac{1}{0.02} = 50$ Гц.

  Если переключатель «вольт/см» установлен, допустим, на от-

метке 20 вольт/см, тогда *амплитуда,* или *пиковое значение,* изображённого синусоидального сигнала равна 20 В/см × 2 см, то есть **40 В**.

Так как $\begin{matrix}\text{действующее}\\ \text{значение}\end{matrix} = \dfrac{\text{пиковое значение}}{\sqrt{2}}$ (см. гл. 54),

то $\begin{matrix}\text{действующее}\\ \text{значение напряжения}\end{matrix} = \dfrac{40}{\sqrt{2}} = \mathbf{28.28\ В}$.

В случае когда требуется сравнить два сигнала, применяют *двухлучевой осциллограф*.

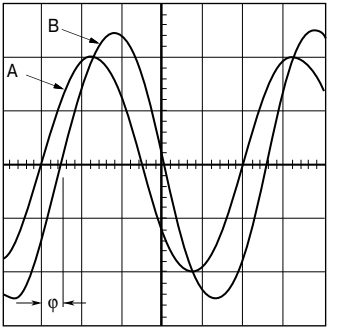

Рис. 50.9

Например, у двухлучевого осциллографа, показанного на **Рис. 50.9**, переключатель «время/см» установлен на отметке 100 мкс/см, а переключатель «вольт/см» — 2 В/см.

Ширина каждого полного цикла на экране равна 5 см для обоих периодических сигналов.

Следовательно, период T каждого сигнала

$$5\ \text{см} \times 100\ \text{мкс/см} = \mathbf{0.5\ мс}.$$

Частота каждого сигнала

$$f = \frac{1}{T} = \frac{1}{0.5 \times 10^{-3}} = \mathbf{2\ кГц}.$$

Пиковое значение сигнала А равно 2 см × 2 В/см = **4 В**.

Следовательно, эффективное значение сигнала А

$$\frac{4}{\sqrt{2}} = \mathbf{2.83\ В}.$$

Пиковое значение сигнала В равно 2.5 см × 2 В/см = **5 В**.

Следовательно, эффективное значение сигнала В

$$\frac{5}{\sqrt{2}} = \mathbf{3.54\ В}.$$

Так как 5 см на экране характеризуют 1 цикл, значит, это соответствует 360°, то есть 1 см соответствует $\frac{360}{5} = 72°$.

Фазовый угол φ на экране соответствует 0.5 см, поэтому 0.5 см × 72° /см = 36°.

Следовательно, колебание А опережает колебание В на 36°.

Для наладки и использования ЭО требуются соответствующие навыки. Однако большим его преимуществом является возможность наблюдения за формой сигнала — качество, которого нет у других измерительных приборов.

Децибелы (отношения логарифмов)

В электронных системах отношение двух одинаковых величин, измеренных в разных точках системы, зачастую выражается в логарифмических единицах. По определению, если отношение мощностей P_1 и P_2 надо выразить в *децибелах* (дБ), то число децибелов X равняется

$$\boxed{X = 10 \lg \frac{P_2}{P_1} \text{ дБ}} \qquad (1)$$

Следовательно, когда отношение мощностей $\frac{P_2}{P_1} = 1$,

то в децибелах коэффициент мощности = 10 lg1 = 0;

когда отношение мощностей $\frac{P_2}{P_1} = 100$,

то в децибелах коэффициент мощности = 10 lg100 = +20 (то есть имеет место усиление мощности);

когда отношение мощностей $\frac{P_2}{P_1} = \frac{1}{100}$,

то в децибелах коэффициент мощности = $10 \lg\frac{1}{100} = -20$ (то есть имеет место потеря мощности или ослабление).

Например, коэффициент усиления усилителя равен 14 дБ, входная мощность — 8 мВт. Определим выходную мощность этого усилителя.

Коэффициент мощности в децибелах = $10 \lg\left(\frac{P_2}{P_1}\right)$,

то есть

$$14 = 10 \lg\left(\frac{P_2}{8}\right),$$

откуда

$$1.4 = \lg\left(\frac{P_2}{8}\right)$$

и по определению логарифмов

$$10^{1.4} = \left(\frac{P_2}{8}\right),$$

то есть

$$25.12 = \frac{P_2}{8},$$

отсюда выходная мощность P_2 = (25.12)(8) = **201 мВт**, или **0.201 Вт.**

Аналогично с помощью отношения логарифмов можно вычислять коэффициенты усиления по току и напряжению. Коэффициент усиления (в децибелах) равен

$$\boxed{X = 20 \lg\left(\frac{I_2}{I_1}\right) \text{ дБ}}$$

или

$$\boxed{X = 20 \lg\left(\frac{V_2}{V_1}\right) \text{ дБ}}$$

Из уравнения (1) получаем, что X децибел — это отношение логарифмов одинаковых величин, не являющееся абсолютной единицей измерения. Следовательно, необходимо установить *исходный уровень,* для того чтобы измерять число децибел выше или ниже этого уровня. Наиболее широко распространённый уровень отсчёта для мощности — 1 мВт. Когда уровни мощности выражаются в децибелах, оказавшихся выше или ниже этого исходного уровня, то единицей измерения этого нового уровня мощности является дБ_m.

Шкала вольтметра может быть скорректирована так, чтобы отображать уровень мощности непосредственно в децибелах. Обычно её калибруют, принимая за начальный уровень 0 дБ, когда мощность 1 мВт рассеивается на резисторе 600 Ом (это естественный импеданс простейшей линии связи). Исходное напряжение V получают из соотношения

$$P = \frac{V^2}{R},$$

то есть

$$1 \times 10^{-3} = \frac{V^2}{600},$$

откуда

$$V = 0.775 \text{ В}.$$

В общем случае число дБ$_m$ $X = 20 \lg\left(\frac{V}{0.775}\right)$.

Следовательно,

$$V = 0.20 \text{ В соотносится с } 20 \lg\left(\frac{0.20}{0.775}\right) = -11.77 \text{ дБ}_m,$$

и

$$V = 0.90 \text{ В соотносится с } 20 \lg\left(\frac{0.90}{0.775}\right) = +1.3 \text{ дБ}_m \text{ и т. д.}$$

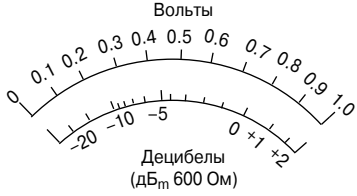

Рис. 50.10

На **Рис. 50.10** показана шкала типичного *децибелметра,* или дБ метра.

Децибелметр вносит ошибки, когда импеданс цепи не равен 600 Ом.

Нулевой метод измерений

Нулевой метод измерений — это простой, точный и широко распространённый метод, зависящий от показаний прибора, скорректированных так, чтобы считывался только нулевой ток. Метод подразумевает что

- если есть хоть какое-то отклонение от нулевого, то начинает течь ток;
- если отклонения нет, то ток не течёт (то есть нулевое состояние).

Для реализации нулевого метода применяют чувствительный миллиамперметр или микроамперметр с нулём в середине шкалы, называемый *гальванометром*. Этот метод применяется в мосте сопротивлений, в потенциометре постоянного тока и в мосте переменного тока (см. гл. 67).

Мост сопротивлений Уитстона

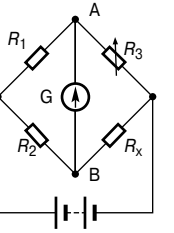

Рис. 50.11

На **Рис. 50.11** показан *мост сопротивлений*, который сравнивает неизвестное сопротивление R_x с другими известными, то есть с сопротивлениями резисторов R_1 и R_2, имеющих фиксированные значения, и с сопротивлением резистора R_3, имеющим переменные значения. R_3 подбирают до тех пор, пока на гальванометре G отклонение стрелки не станет нулевым. Это значит, что между точками A и B тока нет, $V_A = V_B$, и мост сопротивления становится «сбалансированным».

В этом случае справедливо соотношение $R_1R_x = R_2R_3$, откуда

$$R_x = \frac{R_2R_3}{R_1}$$

Потенциометр постоянного тока

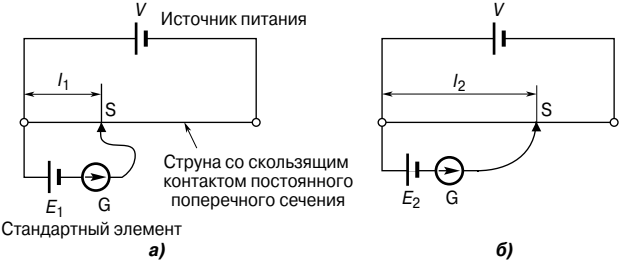

Рис. 50.12

Потенциометр постоянного тока — это компенсационный прибор, используемый для определения величины ЭДС и напряжения сравнением с уже известными значениями ЭДС или разности потенциалов. На **Рис. 50.12а** показано, как, используя стандартный элемент известного ЭДС E_1, скользящий контакт S движется вдоль провода до тех пор, пока на длине l_1 не будет достигнуто равновесие (то есть отклонение стрелки гальванометра равно нулю).

Стандартный элемент теперь заменяется элементом с неизвестной ЭДС E_2 (**Рис. 50.12б**), и снова достигается равновесие (показано как l_2).

Так как

$$E_1 \sim l_1 \text{ и } E_2 \sim l_2, \text{ то}$$

$$\frac{E_1}{E_2} = \frac{l_1}{l_2},$$

откуда

$$\boxed{E_2 = E_1\left(\frac{l_2}{l_1}\right)}$$

Потенциометр может быть выполнен в виде резистивного двухэлементного потенциального делителя, в котором коэффициент деления скорректирован так, чтобы давать простейшее переменное питание постоянным током. Такие приборы выпускаются в виде резистивного элемента со скользящим контактом, регулируемым вращательным или линейным движением рукоятки управления.

Куметр (измеритель добротности)

Добротность Q последовательной L-C-R цепи — это повышение напряжения при резонансе, то есть

$$Q = \frac{\text{напряжение на конденсаторе}}{\text{приложенное напряжение}} = \frac{V_c}{V} \text{ (см. гл. 68).}$$

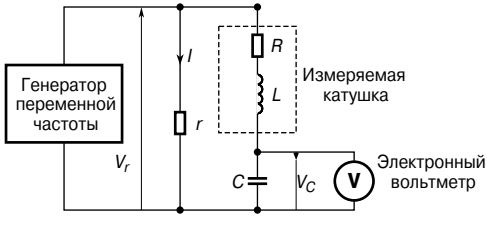

Рис. 50.13

На **Рис. 50.13** показана упрощённая схема *куметра*, используемая для измерения добротности.

Ток, текущий от генератора переменной частоты через очень низкое сопротивление r, создаёт напряжение переменной частоты V_r, которое прикладывается к последовательной цепи L-C-R. Частота изменяется до тех пор, пока резонанс не увеличивает напряжение V_C до максимального значения. При наступлении резонанса фиксируются V_r и V_C.

Тогда

$$Q = \frac{V_C}{V_r} = \frac{V_C}{Ir}.$$

В применяемом на практике куметре напряжение V_r поддерживают постоянным, и электронный вольтметр может быть прокалиброван так, чтобы показывать непосредственно величину доб-

ротности. При использовании переменного конденсатора C осциллограф настроен на определённую частоту, и тогда C может быть откорректирован до достижения резонанса. В этом случае можно подсчитать индуктивность L с помощью формулы

$$f_{\text{г}} = \frac{1}{2\pi\sqrt{LC}}.$$

Так как $Q = \dfrac{2\pi fL}{R}$, то можно подсчитать R.

Куметры работают на разных частотах, и выпускаются приборы с частотными диапазонами от 1 кГц до 50 МГц. Точность куметров составляет примерно ±5% и ограничена эффективной параллельной ёмкостью, которой обладает катушка из-за ёмкости между витками.

Ошибки измерений

Использование приборов, измеряющих электрические величины, всегда сопровождается *ошибками*. Наибольшая вероятность появления ошибок при измерении возникает из-за

- ограничений возможностей прибора;
- ошибок оператора;
- приборов, вносящих помехи в измеряемую цепь.

Ошибки в пределах применимости прибора

Точность градуировки прибора зависит от точности его конструкции. Каждый прибор имеет допустимый предел ошибок, который выражается в значениях отклонения от полной шкалы в процентах. Например, промышленные приборы имеют точность ±2% от значений отклонения к полной шкале. Следовательно, если у вольтметра отклонение полной шкалы равно 100 В, а он показывает, скажем, 40 В, то реальное значение напряжения находится между 40 ± (2% от 100), или 40 ± 2, то есть между 38 и 42 В.

Когда прибор калибруют, его показания сравнивают с эталонным прибором и составляют график зависимости «ошибки» от «отклонений прибора». На **Рис. 50.14** показан типичный график, по которому видно, что точность зависит от длины шкалы (цены деления).

Следовательно, прибор с точностью отклонения полной шкалы ±2% скорее всего будет иметь точность, большую, чем ±2% отклонения относительно полной шкалы в пределах рабочего диапазона.

Ошибки оператора

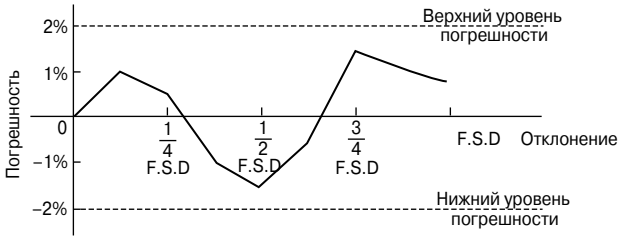

Рис. 50.14

Оператор может легко ошибиться, снимая показания прибора. При линейной шкале значения измеряемых величин определить довольно легко; при нелинейной шкале сделать это слож-

нее. К тому же шкалы отличаются в зависимости от прибора, и некоторые приборы имеют больше одной шкалы (например, мультиметры), поэтому при снятии показаний легко ошибиться. Снимая показания с прибора, смотреть на поверхность шкалы следует под прямым углом в точке, куда указывает стрелка; на шкалу прибора нельзя смотреть «под углом».

Ошибки из-за вносящего помехи измерительного прибора

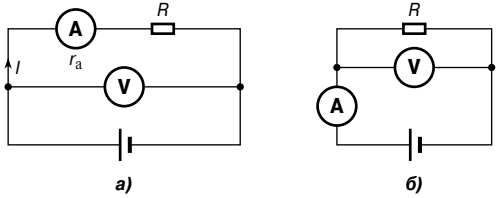

Рис. 50.15

Любой измерительный прибор, подсоединённый к цепи, в той или иной степени влияет на эту цепь. Для работы приборов требуется некоторая мощность, но если эта мощность мала по сравнению с мощностью цепи, то ошибки будут незначительны. Причиной ошибок может стать неправильное размещение прибора в цепи. Например, пусть сопротивление измеряется методом «вольтметр-амперметр», как показано на **Рис. 50.15**. Полагая, что у нас «идеальные» измерительные приборы, сопротивление должно быть равно показаниям вольтметра, делённым на показания амперметра (то есть $R = V/I$).

Однако на схеме, показанной на **Рис. 50.14а**, $V/I = R + r_a$, а на схеме, показанной на **Рис. 50.14б**, ток, протекающий через амперметр, равен сумме токов, протекающих через резистор и вольтметр. Следовательно, показания вольтметра, делённые на показания амперметра, не дадут точного значения сопротивления R при любом виде соединения.

51. ПОЛУПРОВОДНИКОВЫЕ ДИОДЫ

Проводники, полупроводники, изоляторы

По величине удельного сопротивления материалы можно условно разделить на три типа: *проводники*, *полупроводники* и *изоляторы*. К хорошим проводникам относятся металлы, имеющие удельное сопротивление порядка (10^{-7} ... 10^{-8}) Ом·м. Удельное сопротивление полупроводников находится в диапазоне (10^{-3} ... 3×10^{3}) Ом·м. Изоляторы имеют удельное сопротивление порядка (10^{4} ... 10^{14}) Ом·м.

Ниже приведены некоторые типичные значения удельных сопротивлений различных материалов при комнатной температуре.

Проводники	
Алюминий	2.7×10^{-8} Ом·м
Латунь (70 Cu/30 Zn)	8×10^{-8} Ом·м
Медь (чистая прокалённая)	1.7×10^{-8} Ом·м
Сталь (мягкая)	15×10^{-8} Ом·м
Полупроводники (при 27°C)	
Кремний	2.3×10^{3} Ом·м
Германий	0.45 Ом·м
Изоляторы	
Стекло	$\geq 10^{10}$ Ом·м
Слюда	$\geq 10^{11}$ Ом·м
Полихлорвинил	$\geq 10^{13}$ Ом·м
Резина (без примесей)	(10^{12} ... 10^{14}) Ом·м

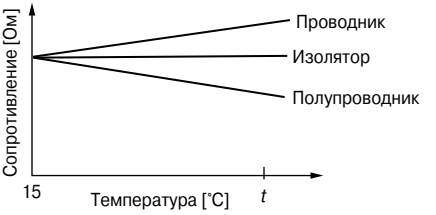

Рис. 51.1

За пределами определённого температурного диапазона с ростом температуры сопротивление проводника увеличивается. Сопротивление изоляторов в этих же условиях остаётся примерно одинаковым. Сопротивление полупроводников с ростом температуры уменьшается. На **Рис. 51.1** показано, как изменяется сопротивление материалов каждого из этих типов, имевших при температуре +15°C одинаковое сопротивление (и, следовательно, совершенно разные размеры).

Кремний и германий

В электронике самыми значимыми полупроводниками являются *кремний* и *германий*. С ростом температуры этих материалов их удельное сопротивление уменьшается и в конце концов доходит до той точки, когда они становятся проводниками. По этой причине кремниевые приборы нельзя использовать, если рабочая температура превышает +(150...200)°С (конкретная величина предельной температуры зависит от концентрации и типа примесей), а германиевые приборы нельзя использовать в условиях, когда температура выше, чем +(75...90)°С, в зависимости от примесей. Когда температура полупроводника падает ниже нормальной комнатной температуры, удельное сопротивление возрастает до тех пор, пока при очень низкой температуре полупроводник не станет изолятором.

Материалы *n*- и *p*-типа

Добавление чрезвычайно малых доз примесей к чистому полупроводнику называется *легированием*. Сурьма, мышьяк и фосфор называют примесями *n*-типа, и когда любая из этих примесей добавляется к кремнию или германию, то образуется *материал n-типа*. Количество добавляемых примесей обычно колеблется в диапазоне от 1 части примеси на 10^5 частей полупроводникового материала, до 1 части примеси на 10^8 частей полупроводника в зависимости от требуемого удельного сопротивления. Индий, алюминий и бор называют примесями *p*-типа, и при их добавлении к чистому полупроводниковому материалу образуется *материал p-типа*.

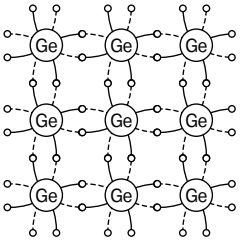

Рис. 51.2

В полупроводниковых материалах на единицу объёма приходится очень мало свободных *носителей заряда*, обеспечивающих его проводимость. Это объясняется тем, что «структура с четырьмя электронами» во внешней оболочке атома (называемыми валентными электронами) образует сильные ковалентные связи с соседними атомами, в результате чего появляется тетрогональная структура с *электронами,* довольно прочно удерживаемыми на своих местах. **Рис. 51.2** иллюстрирует это явление на примере двухмерного изображения решётки германия.

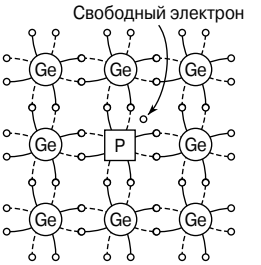

Рис. 51.3

Мышьяк, сурьма и фосфор пятивалентны, и, когда в полупроводник добавляют одно из этих веществ, некоторые из атомов примесей объединяются в тетрагональную структуру. «Пятый» валентный электрон не закреплён в решётке и поэтому может свободно перемещаться, участвуя в создании проводимости. На **Рис. 51.3**, представленном в двухмерном изображении, атом фосфора заменяет один из атомов германия и отдаёт носитель заряда.

В результате материал, содержащий свободные электроны, стал называться материалом *n*-типа.

Индий, алюминий и бор имеют трёхвалентные электроны, и поэтому, когда в проводник добавляют одно из этих веществ, атомы примеси встают на место некоторых атомов полупроводника. Для образования четырёх связей, характерных для полупроводникового материала, не хватает одного электрона, и этот дефицит называют *дыркой*.

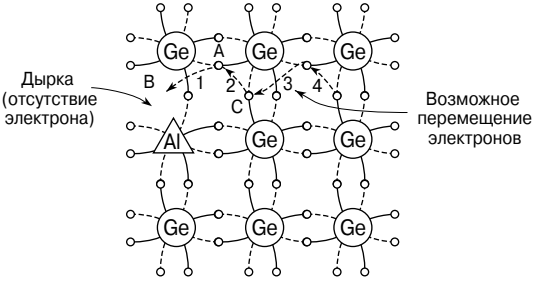

Рис. 51.4

Из-за движения электронов от одной недостающей связи к другой возникает разность потенциалов, и создаётся впечатление, что перемещаются дырки, создавая эффект проводимости. На **Рис. 51.4** показано, как электрон движется от А к В, при этом возникает ощущение, что это от В к А движется дырка.

Затем электрон движется от С к А, а кажется, что дырка перемещается от А к С, и т. д. В результате реализуется проводимость в материале *p*-типа.

p-n-переход

p-n-переход – это брусок полупроводникового материала, одна часть которого относится к *p*-типу, а другая — к *n*-типу. Для того чтобы понять, что происходит с зарядами, представим себе, что бруски *p*- и *n*-типа плотно соединили вместе. Представим также, что дырка — это носитель положительного заряда, а электрон — носитель отрицательного заряда.

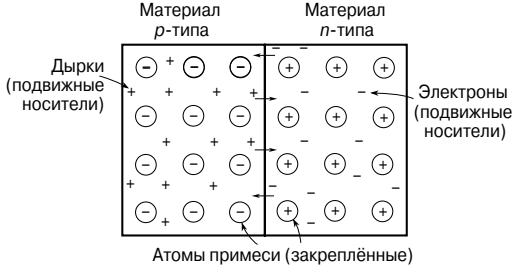

Рис. 51.5

В месте контакта двух материалов (называемом *p-n-переходом*) добавленные к материалу *n*-типа электроны, называемые *основными носителями*, переходят в материал *p*-типа (диффузия происходит из области с высокой концентрацией в область с более низкой концентрацией), а дырки из материала *p*-типа переходят в материал *n*-типа, как это показано стрелками на **Рис. 51.5**.

Так как материал *n*-типа потерял электроны, он приобретает положительный потенциал по отношению к материалу *p*-типа. Следовательно, он стремится помешать дальнейшему движению электронов. Материал *p*-типа получил электроны и становится отрицательно заряженным по отношению к материалу *n*-типа, а следовательно, стремится сохранить дырки. Через ка-

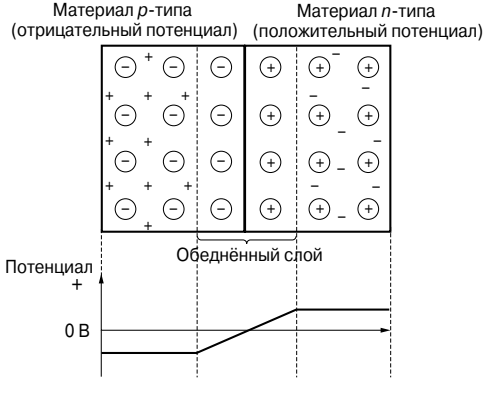

Рис. 51.6

кой-то непродолжительный период движение дырок и электронов прекращается из-за возникшей разности потенциалов на переходе, называемой *контактной разностью потенциалов*.

В области перехода недостаёт дырок и электронов в результате электронно-дырочных рекомбинаций, и эта область называется *обеднённым слоем* или *областью пространственного заряда*, что и показано на **Рис. 51.6**.

Прямое и обратное смещение

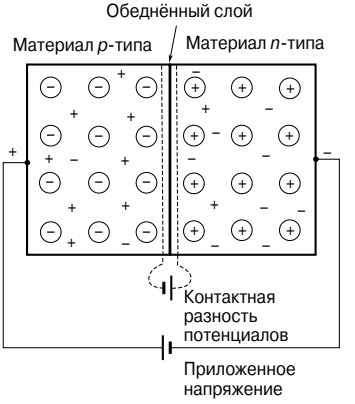

Рис. 51.7

Когда к *p-n*-переходу прикладывают напряжение, показанное на **Рис. 51.7**, материал *p*-типа становится положительно заряженным по отношению к материалу *n*-типа, а *p-n*-переход становится *прямосмещённым*.

Приложенное напряжение противостоит контактной разности потенциалов и в результате сужает запирающий слой. Теперь дырки и электроны могут пересечь переход, и начинает течь ток.

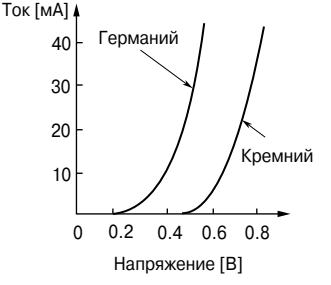

Рис. 51.8

Рост напряжения свыше значения, необходимого для преодоления запирающего слоя (примерно 0.2 В для германия и 0.6 В для кремния), приводит к быстрому росту тока. На **Рис. 51.8** показан график, отображающий зависимость «ток/напряжение» для германиевого и кремниевого *p-n*-переходов с прямым смещением.

Такую зависимость называют *вольт-амперной характеристикой* при прямом смещении.

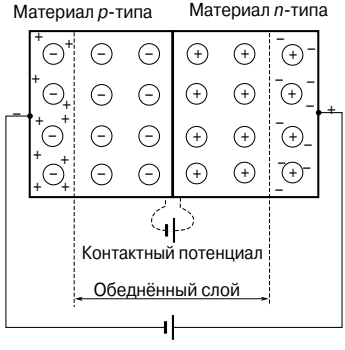

Рис. 51.9

Когда к *p-n*-переходу прикладывают напряжение, как показано на **Рис. 51.9**, материал *p*-типа становится отрицательно заряженным по отношению к материалу *n*-типа, и *p-n*-переход в этом случае называется *обратносмещённым*.

Приложенное напряжение теперь имеет то же направление, что и контактная разность потенциалов, и противостоит движению дырок и электронов из-за расширения запирающего слоя. Следовательно, теоретически ток не должен течь. Однако при комнатной температуре некоторые электроны в кристаллической решётке приобретают достаточно энергии, чтобы покинуть решётку, создавая тем самым перемещающиеся дырки и электроны. Этот процесс называют *электронно-дырочной генерацией* вследствие теплового возбуждения.

Электроны в материале *p*-типа и дырки в материале *n*-типа, возникшие благодаря тепловому возбуждению, называют *неосновными носителями*, и они притягиваются прикладываемым напряжением. Следовательно, на практике при комнатной температуре в условиях смещения в обратном направлении потечёт небольшой ток: несколько микроампер — в случае германия и менее чем 1 микроампер — в случае кремния. На **Рис. 51.10** представлены типичные характеристики германиевых и кремниевых *p-n*-переходов при обратном смещении.

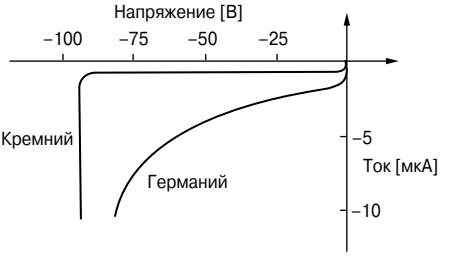

Рис. 51.10

При увеличении обратного напряжения весь процесс дойдёт до точки, когда неожиданно начнёт течь большой ток. Напряжение, при котором это произойдёт, называется *пробивным напряжением*. Этот ток возникает в результате двух явлений:

- *эффекта Зенера*, возникающего из-за того, что прикладываемое напряжение достаточно для того, чтобы разорвать некоторые ковалентные связи;
- *лавинного эффекта*, возникающего из-за того, что носители зарядов начинают двигаться со скоростью, достаточной для разрыва ковалентных связей в результате столкновений.

Эффект Зенера реализуют в приборе, названном *диодом Зенера* (другое название — стабилитрон).

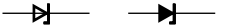

Рис. 51.11

Диод Зенера используют для создания образцовых источников напряжения и для стабилизации напряжения. На **Рис. 51.11** показаны два символьных обозначения диода Зенера.

Полупроводниковые диоды

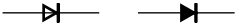

Рис. 51.12

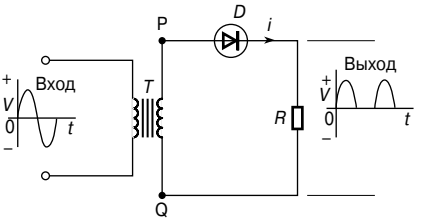

Рис. 51.13

Полупроводниковый диод — это прибор, у которого *p-n*-переход встроен в корпус, пригодный для проводимости и рассеивания тепла, образующегося при работе, и у которого есть внешние соединительные выводы, соединяющиеся внутри корпуса с областями *n*- и *p*-типа. На **Рис. 51.8** и **Рис 51.10** представлены рабочие характеристики полупроводникового диода. На схемах и чертежах полупроводниковые диоды обозначают символами, показанными на **Рис. 51.12**. Иногда эти обозначения помещают в кружок, как показано на **Рис. 51.13**.

Выпрямитель переменного тока

Процесс получения однонаправленного тока и напряжения из переменного тока и напряжения называется *выпрямлением*. Автоматическое переключение полярности в выпрямляющей схеме выполняется с помощью диодов.

Используя один диод, как это показано на **Рис. 51.13**, можно получить *однополупериодное выпрямление*.

Когда в точке P по отношению к точке Q имеется положительное напряжение достаточной величины, включается диод *D*, и начинает течь ток *i*. Когда же потенциал P отрицателен по отношению к Q, диод *D* запирается. Трансформатор *T* препятствует непосредственному контакту выпрямителя с источником питания и в то же время передаёт изменения напряжения в сети.

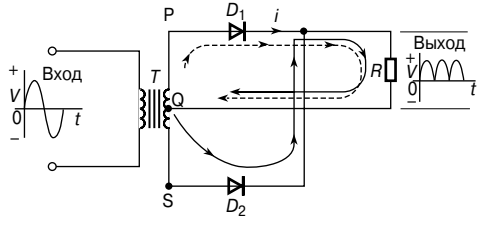

Рис. 51.14

Для получения *двухполупериодного выпрямления* используют два диода, как показано на **Рис. 51.14**.

В этой схеме применяют трансформатор с выведенной средней точкой Q. Когда положительный потенциал в точке P достаточен по отношению к Q, диод D_1 начинает проводить ток (на **Рис. 51.14** это показано пунктирной линией). Когда по отношению к Q достаточно положителен потенциал точки S, способен проводить ток диод D_2 (на **Рис. 51.14** это показано сплошной линией). Ток через резистор *R* течёт в одном и том же направлении для обоих входных полуциклов. Здесь же показан волновой характер напряжения на выходе выпрямителя.

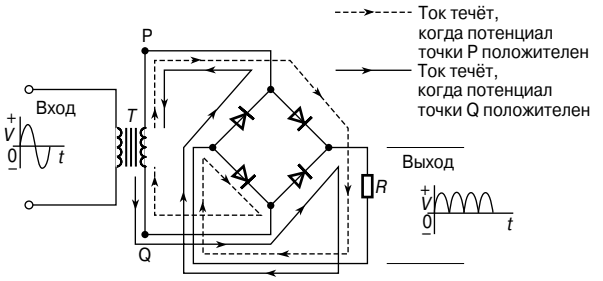

Рис. 51.15

Для получения двухполупериодного выпрямления используют также *мостовой выпрямитель*, построенный на четырех диодах, как это видно на **Рис. 51.15**.

Чтобы сгладить сигнал на выходе описанных выше выпрямителей, параллельно к нагрузочному резистору *R* подсоединяют конденсаторы с большой ёмкостью. На **Рис. 51.16** показан результат такого соединения.

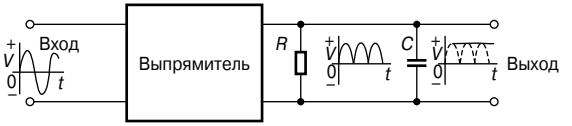

Рис. 51.16

52. ТРАНЗИСТОРЫ

Биполярный транзистор

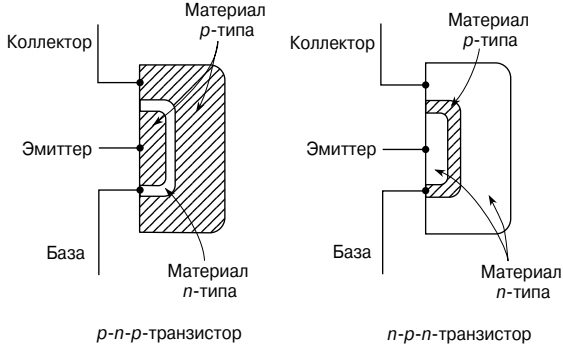

Рис. 52.1

Биполярный транзистор состоит из трёх областей полупроводникового материала. Транзистор, у которого между двумя областями материала *p*-типа находится очень тонкий слой материала *n*-типа, называют *p-n-p-транзистором*. Транзистор другого типа, у которого между двумя областями материала *n*-типа находится очень тонкий слой материала *p*-типа, называют *n-p-n-транзистором*. Транзисторы обоих типов состоят из двух *p-n*-переходов, расположенных очень близко друг к другу тыльными сторонами на одном блоке полупроводникового материала. На **Рис. 52.1** схематично изображены транзисторы этих двух типов в разрезе.

Две области материала *p*-типа *p-n-p*-транзистора называют *эмиттером* и *коллектором*, а материал *n*-типа называют *базой*. Аналогично эмиттером и коллектором называют две области материала *n*-типа *n-p-n*-транзистора, а область материала *p*-типа — базой. Это показано на **Рис. 52.1**.

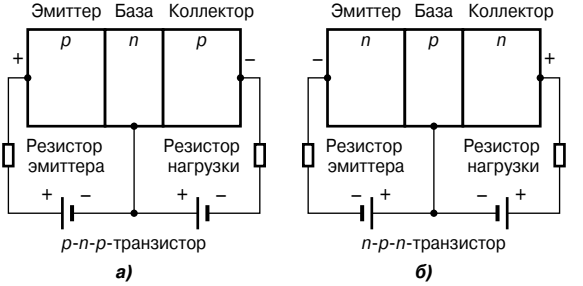

Рис. 52.2

Транзисторы имеют три внешних соединительных вывода. В практической работе электрический вход одной пары выводов, допустим, эмиттера и базы может управлять выходом другой пары, в данном случае — выходом коллектор-эмиттер. Это управление выполняется с помощью соответствующего электрического смещения двух *p-n*-переходов. Когда к *p-n-p*-транзистору подсоединены батареи и резисторы, как показано на **Рис. 52.2а**, переход база-эмиттер имеет *прямое смещение*, а переход база-коллектор — *обратное*.

Точно так же *n-p-n*-транзистор имеет прямосмещённый переход база-эмиттер и обратносмещённый переход база-коллек-

тор, когда к нему подсоединены батареи, как показано на **Рис. 52.2б**.

Для кремниевого *p-n-p*-транзистора со смещением, показанного на **Рис. 52.2а**, переход база-эмиттер прямосмещённый, и если переход рассматривать самостоятельно, то через него потечёт ток.

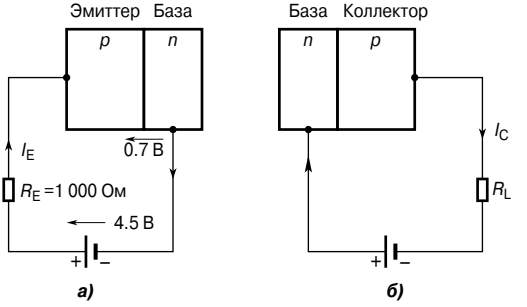

Рис. 52.3

Это показано на **Рис. 52.3а.**

Например, если R_E равно 1 000 Ом, ЭДС батареи — 4.5 В, а падение напряжения на переходе — 0.7 В, то ток равен $\frac{4.5 - 0.7}{1\,000} = 3.8$ мА.

Если переход база-коллектор рассматривать самостоятельно, то, как видно на **Рис. 52.3б,** это обратносмещённый переход, и ток, текущий через коллектор в этом случае, меньше 1 мкА.

Однако, когда обе внешних цепи объединены в транзисторе, бóльшая часть тока, равного 3.8 мА, текущего в эмиттере и до этого прошедшего через соединение с базой, теперь вытекает из коллектора. Эти особенности работы транзистора рассмотрены ниже.

Принцип работы транзистора

Работа *p-n-p-транзистора*, подсоединённого к источникам питания по схеме, показанной на **Рис. 52.2а**, объясняется следующим образом.

1. В транзисторе этого типа эмиттер является материалом *p*-типа, и, следовательно, основные носители заряда в эмиттере — дырки.

2. Эмиттерный переход смещён в прямом направлении для основных носителей, и дырки пересекают *p-n*-переход и появляются в области базы.

3. Область базы очень тонкая, и в ней совсем немного электронов, поэтому, несмотря на образование электронно-дырочных пар, в области базы остаётся достаточно много дырок, перешедших из эмиттера.

4. Коллекторный переход смещён в обратном направлении для электронов в области базы и для дырок в области коллектора, но для дырок, находящихся в области базы, он смещён в прямом направлении, поэтому дырки, находящиеся в базе, притягиваются отрицательным потенциалом коллектора.

5. Бóльшая часть дырок в области базы пересекает коллекторный переход и попадает в область коллектора, создавая коллекторный ток (условно принято, что направление тока совпадает с направлением движения дырок).

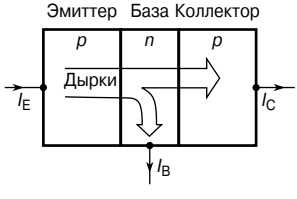

Рис. 52.4

Схематично перемещение дырок в *p-n-p*-транзисторе показано на **Рис. 52.4**.

В транзисторах, имеющих очень тонкие области базы, до 99.5% дырок из эмиттера, пересекая базу, попадают на коллекторный переход.

В *n-p-n-транзисторе*, подсоединённом к источникам питания по схеме, показанной на **Рис. 52.2б,** действие транзистора объясняется следующим образом.

1. Основные носители заряда в эмиттере, являющемся материалом *n*-типа, — электроны.

2. Эмиттерный переход прямо смещён по отношению к этим основным носителям, и электроны пересекают переход и появляются в области базы.

3. Область базы очень тонкая, и дырок здесь совсем немного, поэтому рекомбинация дырок и электронов невелика и большинство электронов остаётся в области базы.

4. Коллекторный переход обратно смещён по отношению к дыркам в области базы и к электронам в области коллектора, но

прямо смещён для электронов в области базы, поэтому эти электроны притягиваются положительным потенциалом коллектора.

5. Бóльшая часть электронов в области базы переходит через коллекторный переход в область коллектора, создавая коллекторный ток.

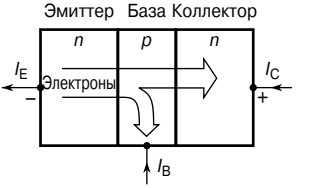

Рис. 52.5

На **Рис. 52.5** схематично показана работа *n-p-n*-транзистора. Как уже говорилось, условно принято считать, что ток течёт в направлении движения дырок, то есть в направлении, обратном движению электронов. Следовательно, на **Рис. 52.5** показаны направления движения условного тока.

В случае *p-n-p*-транзистора коллекторный переход обратно смещён для основных носителей. Однако имеет место небольшой ток утечки, I_{CBO}, текущий из базы в коллектор вследствие термически генерируемых неосновных носителей (электроны — в коллекторе и дырки — в базе).

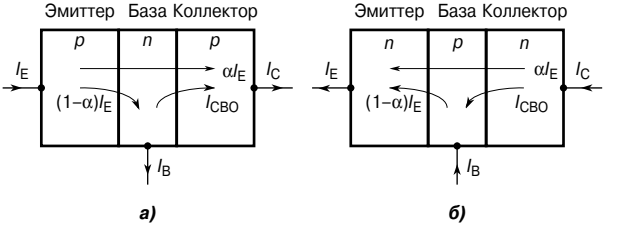

Рис. 52.6

Коллекторный переход прямо смещён по отношению к неосновным носителям. Если α — коэффициент передачи для дырок, проходящих из эмиттера в коллектор (величина которого достигает 0.995 в современных транзисторах), то в трёх областях транзистора текут токи, показанные на **Рис. 52.6а.**

Схожим образом в случае *n-p-n*-транзистора коллекторный переход обратно смещён для основных носителей, однако имеет место небольшой ток утечки I_{CBO}, текущий от коллектора к базе вследствие термически генерируемых неосновных носителей (дырок — в коллекторе и электронов — в базе). Коллекторный переход прямо смещён по отношению к неосновным носителям. Если бóльшая часть электронов, проходящих через эмиттерный переход, проходит в коллектор, тогда в *n-p-n*-транзисторе текут токи, как это показано на **Рис. 52.6б**.

Обозначения транзисторов в схемах

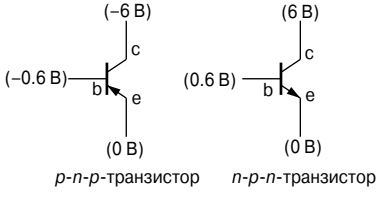

Рис. 52.7

На **Рис. 52.7** показаны символы, используемые для обозначения в схемах *p-n-p*- и *n-p-n*-транзисторов.

Смотрящая вверх стрелка на эмиттере показывает направление условного эмиттерного тока (потока дырок). Потенциалы, отмеченные на коллекторе, базе и эмиттере, — это типичные значения для кремниевого транзистора с разностью потенциалов 6 В между коллектором и эмиттером.

Напряжение 0.6 В на переходе база-эмиттер необходимо для того, чтобы преодолеть потенциальный барьер. Если его поднять, скажем, до 0.62 В, то скорее всего значение коллекторного тока увеличится вдвое и составит примерно 2 мА. Следовательно, небольшая перемена напряжения между эмиттером и базой может привести к относительно большому изменению тока в коллекторной цепи; поэтому транзисторы можно использовать в качестве усилителей.

Схемы включения транзисторов

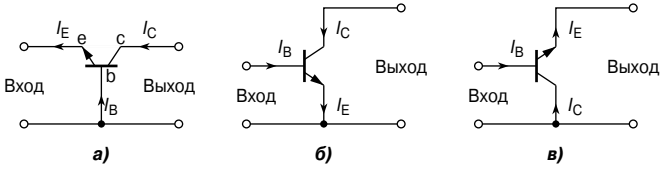

Рис. 52.8

Существует три способа включения транзисторов. Всё зависит от того, как именно его собираются использовать. Эти способы классифицируются с ссылкой на электрод, являющийся общим как для входа, так и для выхода. Эти схемы включения называются:

- *схема с общей базой* (**Рис. 52.8а**);
- *схема с общим эмиттером* (**Рис. 52.8б**);
- *схема с общим коллектором* (**Рис. 52.8в**).

Эти конфигурации показаны для *n-p-n*-транзистора. Для *p-n-p*-транзистора все показанные токи имеют обратное направление.

Рабочие характеристики транзисторов

Эффект от изменений напряжений и токов в транзисторной цепи можно изобразить графически, и такие графики называют *характеристиками транзистора*. Таких переменных величин пять (коллекторный, базовый и эмиттерный токи, а также напряжения между коллектором и базой и между эмиттером и базой), да к тому же существуют ещё три схемы включения, следовательно, возможно наличие многих характеристик. Ниже приводятся некоторые из них.

Схема с общей базой

Входная характеристика

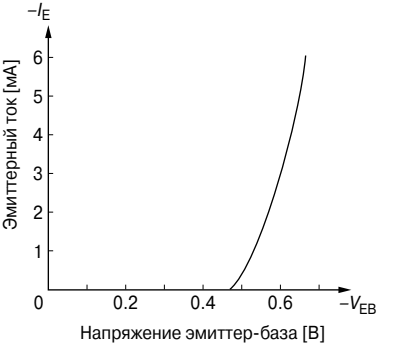

Рис. 52.9

Глядя на **Рис. 52.8а** видно, что на входе транзистора с общей базой имеется эмиттерный ток I_E, который можно изменять, изменяя напряжение база-эмиттер V_{EB}. Эмиттерный переход фактически является диодом с прямо смещённым переходом, как это видно на **Рис. 52.9**, где приведена характеристика кремниевого транзистора.

Эту характеристику называют *входной характеристикой* *n-p-n*-транзистора в схеме с общей базой. Изменения напряжения коллекторного перехода V_{CB} мало влияют на эту характеристику. Для *p-n-p*-транзистора может быть получена схожая характеристика, но при обратной полярности напряжений.

Выходные характеристики

Значение коллекторного тока I_C очень часто определяется эмиттерным током I_E. Для заданного значения I_E напряжение коллекторного перехода V_{CB} может изменяться и мало влиять на величину коллекторного тока I_C. Если V_{CB} сделать немного отрицательным, коллектор не будет притягивать основные носители, исходящие от эмиттера, и I_C быстро упадёт до нуля. На **Рис. 52.10** показаны некоторые из возможных кривых для различных значений I_E. Этот график называют *выходными характе-*

ристиками n-p-n-транзистора в схеме с общей базой. Для *p-n-p-транзистора* могут быть получены схожие характеристики, но с противоположной полярностью напряжений.

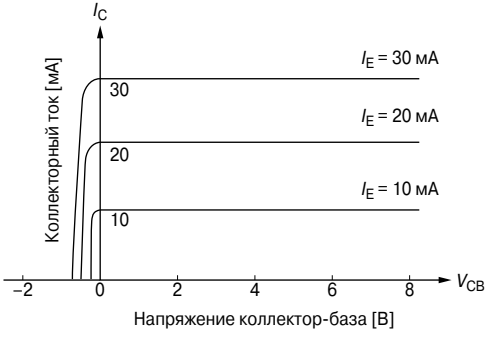

Рис. 52.10

Схема с общим эмиттером

Входная характеристика

В схеме с общим эмиттером (**Рис. 52.8б**) базовый ток является входным током. Когда V_{EB} изменяется, полученные характеристики по форме напоминают входную характеристику для схемы с общей базой, показанной на **Рис. 52.9**, но значения тока намного меньше. Как показано на **Рис. 52.6а**, пока переход является прямосмещённым, три тока — I_E, I_C, и I_B сохраняют отношение 1: α: (1 – α), какую бы схему ни применяли. Следовательно, базовый ток изменяется намного меньше, чем соответствующий эмиттерный ток, и на **Рис. 52.11** показана входная характеристика для *n-p-n*-транзистора.

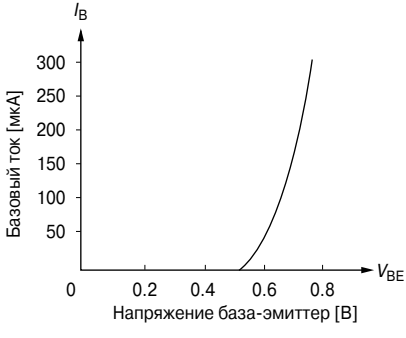

Рис. 52.11

Для *p-n-p*-транзистора может быть получена схожая характеристика, но с противоположной полярностью напряжений.

Выходные характеристики

На **Рис. 52.12** показаны некоторые из возможных кривых для *n-p-n*-транзистора, которые получены при разных значениях базового тока I_B.

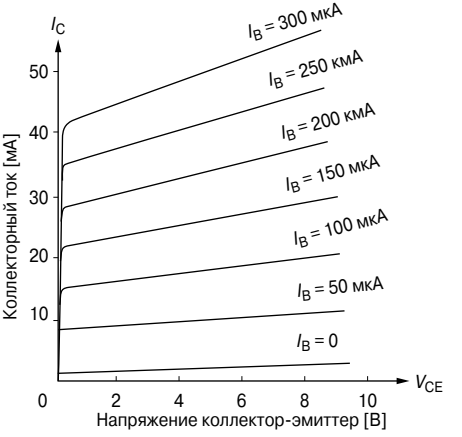

Рис. 52.12

Схожий набор характеристик может быть получен и для *p-n-p*-транзистора, но только при противоположной полярности напряжений. Эти характеристики отличаются от выходных характеристик схемы с общей базой:

а) чтобы коллекторный ток упал до нуля, не нужно менять напряжение и делать его обратным,

б) наклон кривой характеристик направлен вверх, указывая на более низкое выходное сопротивление (для схемы с общим эммитером это обычно килоомы, а для схемы с общей базой — мегаомы).

Методика получения характеристик транзистора

На **Рис. 52.13** показана электрическая схема для снятия входных и выходных характеристик *n-p-n*-транзистора, включённого по схеме с общей базой.

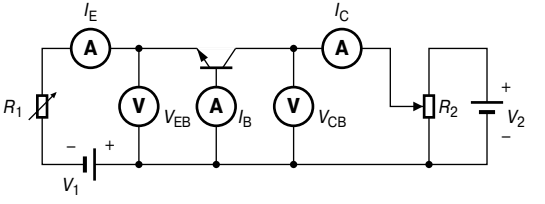

Рис. 52.13

Входная характеристика может быть получена с помощью изменения R_1, что в свою очередь изменяет V_{EB}, и надо при этом отметить соответствующее значение I_E. Это повторяется для разных значений V_{CB}. Выясняется, что входная характеристика практически не зависит от V_{CB}, и обычно достаточно дать только одну характеристику, как показано на **Рис. 52.9**.

Как показано на **Рис. 52.10**, выходные характеристики I_E подходящих значений получают, изменяя сопротивление резистора R_1. Для получения различных значений V_{CB} следует фиксировать изменения R_1, корректируя при этом R_2 и I_C. Эта процедура повторяется для различных значений I_E. Для получения полных характеристик полярность батареи V_2 должна быть обратной, для того чтобы ток I_C упал до нуля. Делать это нужно очень осторожно, иначе ток I_C резко возрастёт в обратном направлении и выведет транзистор из строя.

Транзистор как усилитель

Возможность усиления в транзисторе определяется тем фактом, что ток, текущий в цепи с малым сопротивлением, переводится в цепь с высоким сопротивлением при незначительном изменении по величине. Ток, текущий через сопротивление нагрузки, создаёт на нём напряжение. Это напряжение может быть во много раз больше, чем входное напряжение, являющееся причиной появления тока.

Усилитель с общей базой

Основная схема для транзистора показана на **Рис. 52.14**, где смещение *n-p-n*-транзистора осуществляется батареями b_1 и b_2.

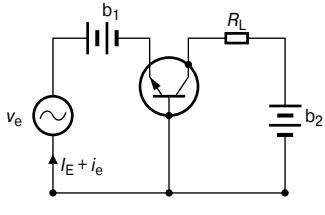

Рис. 52.14

Синусоидальный переменный сигнал на входе υ_e подаётся последовательно с входным напряжением смещения, а сопротивление нагрузки R_L подключено последовательно к коллекторной батарее b_2.

Следовательно, входной сигнал — это синусоидальный ток i_e, который возникает благодаря синусоидальному напряжению υ_e, добавленному к установленному постоянному напряжению база-эмиттер V_{BE}.

Пусть напряжение сигнала υ_e равно 100 мВ и сопротивление база-эмиттер составляет 50 Ом.

Тогда эмиттерный ток сигнала окажется равным $\frac{100}{50} = 2$ мА.

Пусть сопротивление нагрузки $R_L = 2.5$ кОм, через которую течёт около 0.99 эмиттерного тока.

Следовательно, коллекторный ток сигнала равен $0.99 \times 2 = 1.98$ мА, а напряжение сигнала на нагрузке равно $2\,500 \times 1.98 \times 10^{-3} = 4.95$ В.

Следовательно, напряжение сигнала 100 мВ на эмиттере создаёт напряжение 4 950 мВ на нагрузке.

Коэффициент усиления по напряжению равен в этом случае 4 950/100 = 49.5.

Этот пример иллюстрирует работу усилителя с общей базой, в котором входной сигнал прикладывается между эмиттером и базой, а выходной снимают между коллектором и базой.

Усилитель с общим эмиттером

На **Рис. 52.15** показана основная схема усилителя с общим эмиттером.

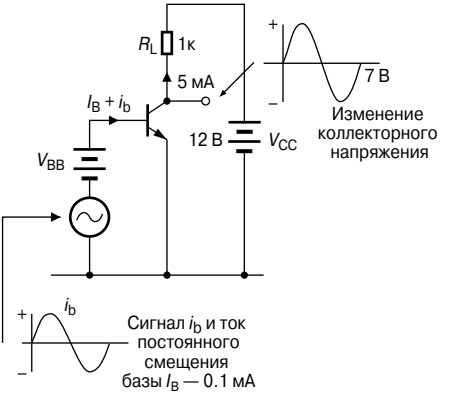

Рис. 52.15

Хотя на ней изображены две батареи, чаще бывает, что используется только одна, обеспечивающая все необходимые смещения. Входной сигнал прикладывается между базой и эмиттером, а нагрузка R_L подсоединяется между коллектором и эмиттером. Пусть батарея смещения базы даёт напряжение, вызывающее базовый ток I_B, равный 0.1 мА. Это значение базового тока определяет средний уровень постоянного тока, на который наложен входной сигнал переменного тока. Это *рабочая точка* постоянного базового тока.

Пусть коэффициент усиления по току покоя (статического тока) транзистора α_E равен 50.

Так как 0.1 мА — это статический базовый ток, коллекторный ток I_C равен $\alpha_E \times I_B = 50 \times 0.1 = 5$ мА.

Этот ток течёт через сопротивление нагрузки R_L (= 1 кОм), и на R_L наблюдается падение статического напряжения, полученное как $I_C R_L = 5 \times 10^{-3} \times 1\,000 = 5$ В.

Напряжение на коллекторе V_{CE} равно $V_{CC} - I_C R_L = 12 - 5 = 7$ В.

Это значение V_{CE} — средний (или находящийся в состоянии покоя) уровень, относительно которого выходной сигнал и будет «крутиться», меняя полярность. Его называют *рабочей точкой* коллекторного напряжения переменного тока. Рабочие точки можно увидеть на входных и выходных характеристиках транзистора.

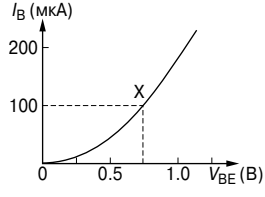

Рис. 52.16

На **Рис. 52.16** показана I_B/V_{BE} характеристика с рабочей точкой X, координаты которой установлены при $I_B = 0.1$ мА, $V_{BE} = 0.75$ В.

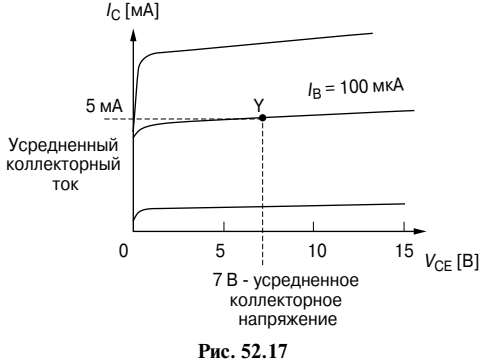

Рис. 52.17

На **Рис. 52.17** показаны I_C/V_{CE} характеристики, где рабочая точка Y установлена при $I_C = 5$ мА, $V_{CE} = 7$ В.

Обычно рабочую точку Y выбирают недалеко от центра графика.

Батарею V_{BB} можно удалить и получать смещение базы за счёт коллекторной батареи питания V_{CC}. Самый простой способ

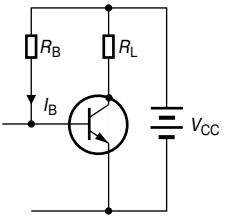

Рис. 52.18

сделать это — соединить резистор цепи смещения R_B между положительным выводом источника V_{CC} и базой, как это показано на **Рис. 52.18**.

Резистор должен иметь сопротивление такой величины, чтобы в переходе база-эмиттер появлялся ток 0.1 мА.

У кремниевого транзистора падение напряжения на переходе в условиях прямого смещения равно 0.6 В. Напряжение на R_B должно тогда равняться 12 – 0.6 = 11.4 В.

Следовательно, величина R_B должна быть такой, чтобы $I_B \times R_B = 11.4$ В, то есть

$$R_B = \frac{11.4}{I_B} = \frac{11.4}{0.1 \times 10^{-3}} = 114 \text{ кОм}.$$

Учитывая сопротивление нагрузки R_L в 1 кОм, статический коллекторный ток 5 мА, и напряжение коллектор-эмиттер 7 В, устанавливают режим постоянного тока.

Теперь можно подавать входной сигнал переменного тока (υ_i).

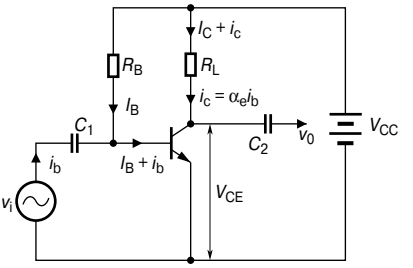

Рис. 52.19

Чтобы не изменять условия смещения на базе, надо подвести входной сигнал к базе с помощью конденсатора C_1. Это даст возможность сигналу переменного тока дойти до базы, но остановит постоянный ток. Реактивное сопротивление этой ёмкости должно быть очень небольшим по сравнению с входным сопротивлением транзистора. На **Рис. 52.19** показана схема такого усилителя. Теперь можно определять условия переменного тока.

Когда к базе через конденсатор C_1 подают напряжение сигнала переменного тока υ_i, ток i_b изменяется.

Когда входной сигнал становится положительным, ток базы увеличивается; когда сигнал становится отрицательным, ток базы уменьшается.

Ток базы состоит из двух составляющих:

I_B — ток статического базового смещения, установленного с помощью R_B,

i_b — ток сигнала.

Изменение тока i_b в свою очередь изменяет коллекторный ток i_c.

Связь между i_c и i_b определяется уравнением

$$i_c = \alpha_e i_b,$$

где α_e — *динамический коэффициент усиления* транзистора по току.

Это не совсем то же самое, что *статический коэффициент усиления* по току α_E, хотя различие обычно достаточно мало, и им можно пренебречь.

Ток, текущий через резистор нагрузки R_L, тоже состоит из двух составляющих: I_C, статического коллекторного тока, и i_c, тока сигнала. Когда i_b растёт, то же самое происходит и с i_c, а на R_L падает напряжение.

Следовательно, из схемы получаем

$$V_{CE} = V_{CC} - (I_C + i_c)R_L.$$

Члены этого уравнения с постоянным током, хотя и необходимы для работы усилителя, могут не приниматься во внимание, когда рассматриваются условия для сигнала переменного тока.

Однако отношение изменения напряжения сигнала равно

$$\upsilon_{ce} = -\alpha_e \times i_b \times R_L = i_c\, R_L.$$

Знак минус добавляется потому, что υ_{ce} падает тогда, когда растёт i_b, и наоборот. Напряжения сигнала на выходе и входе имеют разные полярности, то есть имеет место сдвиг фазы, равный 180°.

Чтобы коллекторный потенциал постоянного тока не переходил в следующий каскад, добавляют второй конденсатор C_2, как это видно из **Рис. 52.19**. Это удаляет постоянную составляющую тока, но не мешает напряжению сигнала $\upsilon_c = i_c R_L$ попасть на внешний вывод.

Линия нагрузки

Отношение между напряжением коллектор-эмиттер (V_{CE}) и коллекторным током (I_C) получают из уравнения

$$V_{CE} = V_{CC} - I_C R_L,$$

исходя из условий постоянного тока.

Так как V_{CC} и R_L постоянны в любой цепи, это уравнение характеризует уравнение прямой линии, которое можно записать в форме $y = mx + c$.

Преобразовывая уравнение $V_{CE} = V_{CC} - I_C R_L$, получаем

$$I_C = \frac{V_{CC} - V_{CE}}{R_L} = \frac{V_{CC}}{R_L} - \frac{V_{CE}}{R_L} = -\left(\frac{1}{R_L}\right) V_{CE} + \frac{V_{CC}}{R_L},$$

то есть

$$I_C = -\left(\frac{1}{R_L}\right) V_{CE} + \frac{V_{CC}}{R_L},$$

что и является уравнением прямой $y = mx + c$.

Следовательно, если I_C отложить по вертикальной оси, а V_{CE} — по горизонтальной, то градиент кривой равен $-\left(\frac{1}{R_L}\right)$, а отрезок, отсекаемый на оси X равен $\frac{V_{CC}}{R_L}$.

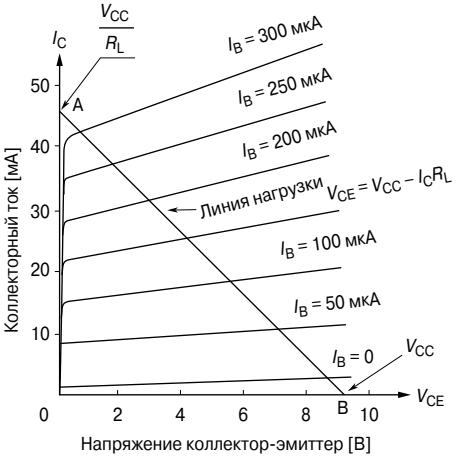

Рис. 52.20

На **Рис. 52.12** изображено семейство коллекторных статических характеристик. На них может быть наложена полученная прямая, как видно из **Рис. 52.20**.

Эта прямая полезна, так как позволяет получить значения I_C и V_{CE} для нескольких фиксированных значений I_B. Когда на базу транзистора подают сигнал, ток базы изменяется и может мгновенно принять любое из значений в показанном диапазоне.

Для того чтобы изобразить прямую, нужно всего две точки, и их можно легко получить, если рассматривать условия экстремумов в уравнении

$$V_{CE} = V_{CC} - I_C R_L.$$

Когда

$$I_C = 0, \text{ то}$$

$$V_{CE} = V_{CC};$$

когда

$$V_{CE} = 0, \text{ то}$$

$$I_C = \frac{V_{CC}}{R_L}.$$

Следовательно, точки А и В соответственно расположены на осях I_C/V_{CE}. Эта прямая называется *нагрузочной прямой,* и положение её зависит от значения V_{CC}, а градиент зависит от R_L. Так как градиент равен $-\frac{1}{R_L}$, наклон прямой отрицательный.

Для каждого значения, определённого для R_L в каждой определённой схеме, есть соответствующая ей нагрузочная прямая. Если V_{CC} поддерживать постоянной, все возможные варианты прямой будут начинаться в одной и той же точке (В), но будут пересекать ось I_C в разных точках (то есть точка А будет перемещаться). Увеличение R_L приведёт к уменьшению градиента прямой, и наоборот. Вполне очевидно, что коллекторное напряжение никогда не превысит V_{CC} (точка В), и точно так же коллекторный ток никогда не будет больше, чем ток, который мог бы снизить V_{CE} до нуля (точка А).

Используя схему, изображённую на **Рис. 52.15**, имеем

$$V_{CE} = V_{CC} = 12 \text{ В, когда } I_C = 0,$$

$$I_C = \frac{V_{CC}}{R_L} = \frac{12}{1\,000} = 12 \text{ мА, когда } V_{CE} = 0.$$

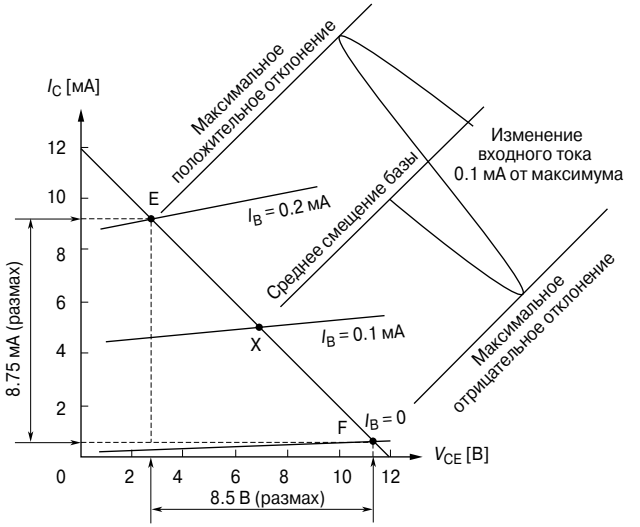

Рис. 52.21

Нагрузочная прямая изображена на характеристиках, показанных на **Рис. 52.21**, которые можно считать характеристиками транзистора, применяемого в схеме, изображённой на **Рис. 52.15**.

Заметим, что нагрузочная прямая проходит через рабочую точку X так, как и положено, так как каждое положение на прямой характеризует соотношение между V_{CE} и I_C для определённых заданных значений V_{CC} и R_L.

Предположим, что ток базы «вынужден» колебаться в районе (плюс-минус) 0.1 мА, около смещения базы при постоянном токе 0.1 мА. В результате I_B меняется с 0 до 0.2 мА и обратно до 0 во время каждого цикла на входе.

Следовательно, рабочая точка двигается вверх-вниз по линии нагрузки в одной фазе с входным током, а значит, и с входным напряжением. На **Рис. 52.21** показан синусоидальный входной цикл.

Коэффициенты усиления по току и напряжению

Напряжение выходного сигнала (υ_{ce}) и ток выходного сигнала (i_c) можно получить, если отметить проекцию прямой нагрузки на вертикальную ось V_{CE} и на горизонтальную ось I_C. Когда входной ток i_b изменяется по синусоиде, как показано на **Рис. 52.21**, то υ_{ce} изменяется тоже по синусоиде, если точки E и F на крайних точках входных сигналов равномерно распределены на обеих сторонах X.

Размах выходного напряжения, как видно, равняется 8.5 В, что даёт эффективное значение 3 В $\left(\text{то есть } 0.707 \times \frac{8.5}{2}\right)$. Ток удвоенной амплитуды равен 8.75 мА, что обеспечивает эффективное значение 3.1 мА. Исходя из этих значений можно получить коэффициенты усиления напряжения и тока.

Динамический коэффициент усиления по току A_i ($= \alpha_e$) в отличие от статического коэффициента α_E равен

$$A_i = \frac{\text{изменение коллекторного тока}}{\text{изменение базового тока}}$$

Это всегда ведёт к иному значению, нежели полученному непосредственно от отношения $\frac{I_C}{I_B}$, что предполагает, что резистор нагрузки равен нулю.

Из **Рис. 52.21** видно, что пиковый входной ток равен 0.1 мА, а пиковый выходной ток равен 4.375 мА. Отсюда

$$A_{\mathrm{i}} = \frac{4.375 \times 10^{-3}}{0.1 \times 10^{-3}} = 43.75 .$$

Коэффициент усиления по напряжению A_{υ} равен

$$A_{\upsilon} = \frac{\text{изменение коллекторного напряжения}}{\text{изменение базового напряжения}} .$$

Этот коэффициент нельзя подсчитать с помощью имеющихся данных, но если предположить, что во входном резисторе течёт ток базы, то можно определить базовое напряжение. Входное сопротивление можно выявить по входной характеристике, как это было показано ранее.

Тогда

$$R_{\mathrm{i}} = \frac{\text{изменение } V_{\mathrm{BC}}}{\text{изменение } I_{\mathrm{B}}}$$

и

$$\upsilon_{\mathrm{i}} = i_{\mathrm{b}} R_{\mathrm{C}} \quad \text{и} \quad \upsilon_0 = i_{\mathrm{C}} R_{\mathrm{L}},$$

тогда

$$A_{\upsilon} = \frac{i_{\mathrm{C}} R_{\mathrm{L}}}{I_{\mathrm{b}} R_{\mathrm{i}}} = a_{\mathrm{c}} \frac{R_{\mathrm{L}}}{R_{\mathrm{i}}} .$$

Для резистивной нагрузки *коэффициент усиления по мощности* A_p равен

$$A_p = A_{\upsilon} \times A_{\mathrm{i}} .$$

Тепловой пробой и способы его предотвращения

Когда транзистор используют в качестве усилителя, необходимо убедиться в том, что он не перегрет. Перегрев может возникать по внешним независимым от транзистора причинам, таким, как близость радиаторов или нагретых резисторов, или же причина в самом транзисторе, например это результат рассеивания мощности при протекании через него большого тока.

Мощность, рассеиваемая в транзисторе, примерно равная произведению I_{C} и V_{CE}, — это потерянная мощность; она ничего не даёт мощности выходного сигнала, а лишь повышает температуру транзистора. Такой перегрев может привести к очень нежелательным результатам.

Рост температуры транзистора повышает генерацию электронно-дырочных пар, а появление дополнительных неоснов-

ных носителей заряда повышает ток утечки. В свою очередь рост этого тока ведёт к росту коллекторного тока, что увеличивает величину произведения I_C и V_{CE}. Этот эффект может продолжаться очень долго и закончиться *тепловым пробоем* и разрушением транзистора.

Существуют два основных способа предотвращения теплового пробоя, и в каждой определённой ситуации можно использовать как один, так и оба способа одновременно.

Способ первый

Использование одного резистора цепи смещения R_B, как ранее было показано на **Рис. 52.18**, не совсем удачный пример для практического применения. Если температура транзистора растёт, то ток утечки тоже растёт. Коллекторный ток, коллекторное напряжение и ток базы изменяются, а ток базы уменьшается с ростом I_C.

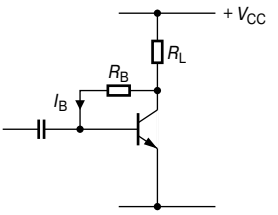

Рис. 52.22

На **Рис. 52.22** показан другой вариант. Здесь резистор R_B присоединён не к точке V_{CC}, а непосредственно к самому коллектору.

Если коллекторный ток по какой-либо причине растёт, коллекторное напряжение V_{CE} будет падать. Следовательно, постоянный базовый ток I_B упадёт, так как $I_B = \frac{V_{CE}}{R_B}$. Следовательно, коллекторный ток $I_C = \alpha_E I_B$ будет также падать и компенсирует первоначальный рост.

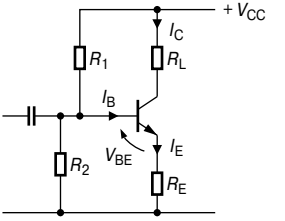

Рис. 52.23

На **Рис. 52.23** показан наиболее часто используемый способ смещения. Если значение суммарного сопротивления резисторов R_1 и R_2 такое, что ток, текущий через делитель, имеет большую величину по сравнению с постоянным током смещения I_B, тогда базовое напряжение V_{BE} будет оставаться в основном постоянным, несмотря на изменения коллекторного тока. Резистор R_E в свою очередь определяет величину эмиттерного тока, текущего при заданном базовом напряжении в точке соединения резисторов R_1 и R_2. Любое увеличение I_C приводит к росту I_E, а следовательно, к росту напряжения на R_E. Это уменьшает напряжение прямого смещения V_{BE} и приводит к компенсации I_C.

Способ второй

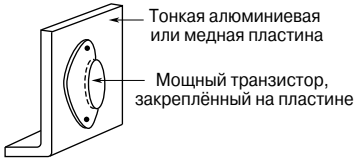

Рис. 52.24.

Этот метод связан с некоторыми средствами, удерживающими невысокую температуру транзистора с помощью внутреннего охлаждения. Для этой цели применяется поглотитель тепла, как это показано на **Рис. 52.24**.

Если транзистор прикреплён к токопроводящему материалу большой площади, например к алюминиевой или медной пластине (которые могут иметь рёбра теплоотвода), охлаждение достигается с помощью конвекции или излучения.

Поглотитель тепла обычно бывает тёмного цвета, чтобы способствовать излучению. Как правило, его применяют там, где имеет место большое рассеивание мощности. Для небольших транзисторов поглотители тепла необязательны. В частности, у кремниевых транзисторов ток утечки невелик, и поэтому проблемы с перегревом возникают редко.

53. ТЕОРИЯ ЦЕПЕЙ ПОСТОЯННОГО ТОКА

Введение

К законам, определяющим поведение тока и напряжения в сетях постоянного тока, относятся:

- закон Ома (гл. 40),
- законы для резисторов в цепях с последовательным и параллельным соединением (гл. 43),
- правила Кирхгофа.

Кроме того, существует несколько теорем, которые были сформулированы для решения некоторых других проблем электрических цепей. К ним относятся:

- теорема суперпозиции,
- теорема Тевенина—Гельмгольца,
- теорема Нортона,
- теорема о максимуме отдаваемой мощности.

Законы Кирхгофа

Два *закона Кирхгофа* гласят:

закон токов:

> ***в любом разветвлении электрической цепи суммарный ток, текущий к этому разветвлению, равен суммарному току, текущему от этого разветвления, то есть $\sum I = 0$.***

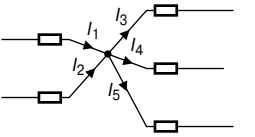

Рис. 53.1

закон напряжений:

Следовательно, глядя на **Рис. 53.1**, можно сказать, что

$$I_1 + I_2 = I_3 + I_4 + I_5$$

или

$$I_1 + I_2 - I_3 - I_4 - I_5 = 0.$$

> ***в любом замкнутом контуре сети алгебраическая сумма падений напряжений (то есть произведения силы тока и сопротивления), зафиксированных в этом контуре, равна результирующей ЭДС, действующей в этом контуре.***

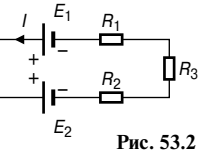

Рис. 53.2

Следовательно, глядя на **Рис. 53.2**, можно сказать, что

$$E_1 - E_2 = IR_1 + IR_2 + IR_3.$$

(Заметим, что если ток течёт от положительного вывода источника, то

источник принято считать положительным. Следовательно, направление тока против часовой стрелки в замкнутом контуре, показанном на **Рис. 53.2**, положительно, а величина E_2 соответственно отрицательна.)

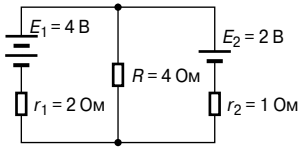

Рис. 53.3

Например, определение токов, текущих в каждом ответвлении схемы, показанной на **Рис. 53.3**, с помощью законов Кирхгофа реализуют в последовательности, представленной ниже.

1.

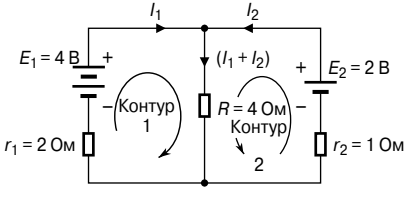

Рис. 53.4

С помощью закона Кирхгофа для токов отмечаем направления токов на имеющейся схеме. Направления выбираем произвольно, но, как правило, в качестве отправной точки предполагается, что ток течёт от положительных выводов батарей. Это показано на **Рис. 53.4**, где три тока в ответвлениях показаны только как I_1 и I_2, так как ток, текущий через R, равен $(I_1 + I_2)$.

2. Разделим цепь на два замкнутых контура и применим к каждому из них закон Кирхгофа для напряжений. Для первого контура, показанного на **Рис. 53.4**, выбираем движение по часовой стрелке (направление не имеет значения) и получаем

$$E_1 = I_1 r_1 + (I_1 + I_2)R,$$

то есть

$$4 = 2I_1 + 4(I_1 + I_2)$$

или

$$6I_1 + 4I_2 = 4. \qquad (1)$$

3. Для второго контура, показанного на **Рис. 53.4**, выбираем движение против часовой стрелки (и снова направление движения не важно; оно не обязательно должно идти в том же направлении, как и в первом контуре) и получаем

$$E_2 = I_2 r_2 + (I_1 + I_2)R,$$

то есть

$$2 = I_2 + 4(I_1 + I_2)$$

или

$$4I_1 + 5I_2 = 2. \qquad (2)$$

Решаем уравнения (1) и (2) относительно I_1 и I_2.

$$2 \times (1) \quad \text{и получаем:} \quad 121I_1 + 8I_2 = 8, \qquad (3)$$

$$3 \times (2) \quad \text{и получаем:} \quad 121I_1 + 15I_2 = 6, \qquad (4)$$

$$(3) - (4) \quad \text{и получаем:} \quad -7I_2 = 2,$$

откуда

$$I_2 = -\frac{2}{7} = \mathbf{-0.286\ A}$$

(то есть I_2 течёт в направлении, противоположном направлению, показанному на **Рис. 53.4**).

Подставим значение I_2 в уравнение (1):

$$6I_1 + 4(-0.286) = 4,$$

$$6I_1 = 4 + 1.144,$$

откуда

$$I_1 = \frac{5.144}{6} = \mathbf{0.857\ A}.$$

Ток, текущий через сопротивление R, равен

$$(I_1 + I_2) = 0.857 + (-0.286) = \mathbf{0.571\ A.}$$

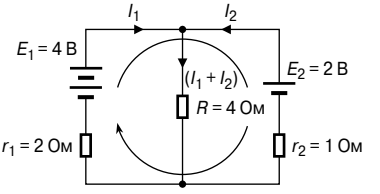

Рис. 53.5

Заметим, что третий контур тоже возможен, как это видно из **Рис. 53.5**, и тогда получается третье уравнение, которое можно использовать для проверки:

$$E_1 - E_2 = I_1 r_1 + I_2 r_2,$$
$$4 - 2 = 2I_1 - I_2,$$
$$2 = 2I_1 - I_2.$$

Проверим, подставив вместо I_1 и I_2 найденные ранее их значения:

$$2I_1 - I_2 = 2(0.857) - (-0.286) = 2.$$

Как применять законы Кирхгофа для цепей переменного тока, см. в гл. 70.

Принцип суперпозиции

Принцип суперпозиции гласит:

> ***В любой сети, состоящей из линейных сопротивлений и соединяющей более одного источника ЭДС, результирующий ток, текущий в любом ответвлении, равен алгебраической сумме токов, которые бы текли в этом ответвлении, если бы каждый источник был бы отделён от остальных источников, которые в это время были бы заменены на соответствующие им внутренние сопротивления.***

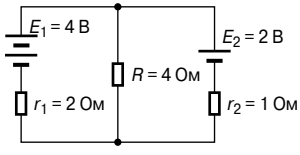

Рис. 53.6

Например, определение тока, текущего в каждом ответвлении сети, показанной на **Рис. 53.6**, с помощью принципа суперпозиции реализуют в следующей последовательности.

1.

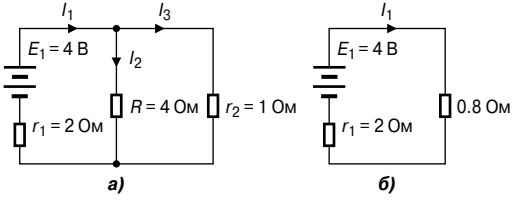

Рис. 53.7

Изобразим первоначальную схему так, чтобы не было источника E_2, который заменим сопротивлением r_2, как показано на **Рис. 53.7а**.

2. Отметим токи, текущие в каждом ответвлении, и их направления, как это показано на **Рис. 53.7а**, и определим их значения. (Заметим, что выбор направления тока зависит от полярности батареи. Принято считать, что ток течёт от положительного вывода батареи, то есть так, как это показано на рисунке.)

Резистор R включён параллельно с r_2, и поэтому эквивалентное сопротивление равно

$$\frac{4 \times 1}{4 + 1} = 0.8 \text{ Ом}.$$

Из **Рис. 53.7б** получаем

$$I_1 = \frac{E_1}{r_1 + 0.8} = \frac{4}{2 + 0.8} = 1.429 \text{ А}.$$

Возвращаясь к **Рис. 53.7а** имеем следующее распределение токов:

$$I_2 = \left(\frac{1}{4+1}\right) I_1 = \frac{1}{5}(1.429) = 0.286 \text{ А}$$

и

$$I_3 = \left(\frac{4}{4+1}\right) I_1 = \frac{4}{5}(1.429) = 1.143 \text{ А}.$$

3.

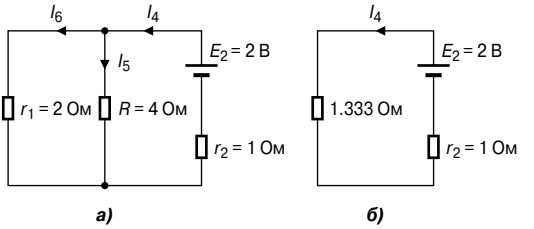

Рис. 53.8

Изобразим первоначальную схему так, чтобы вместо источника E_1 оставалось только сопротивление r_1, как это показано на **Рис. 53.8а**.

4. Отметим токи, текущие в каждом ответвлении, и их направление, как это сделано на **Рис. 53.8а**, и определим их значения. Сопротивление r_1 параллельно соединено с R, поэтому эквивалентное сопротивление равно $\frac{2 \times 4}{2+4} = \frac{8}{6} = 1.333$ Ом.

Из эквивалентной схемы на **Рис. 53.8б** получаем

$$I_4 = \frac{E_2}{1.333 + r_2} = \frac{2}{1.333 + 1} = 0.857 \text{ А}.$$

Из **Рис. 53.8а** следует:

$$I_5 = \left(\frac{2}{2+4}\right) I_4 = \frac{2}{6}(0.857) = 0.286 \text{ А},$$

$$I_6 = \left(\frac{4}{2+4}\right) I_4 = \frac{4}{6}(0.857) = 0.571 \text{ А}.$$

5.

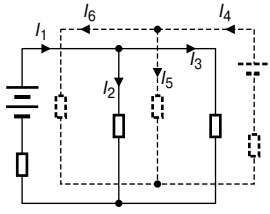

Рис. 53.9

Накладываем **Рис. 53.8а** на **Рис. 53.7а**, как это показано на **Рис. 53.9**.

6. Подсчитываем алгебраическую сумму токов, текущих в каждом ответвлении:

результирующий ток через первый источник:

$$I_1 - I_6 = 1.429 - 0.571 = \mathbf{0.858\ A},$$

результирующий ток через второй источник:

$$I_4 - I_3 = 0.857 - 1.143 = \mathbf{-0.286\ A},$$

результирующий ток через резистор R:

$$I_2 + I_5 = 0.286 + 0.286 = \mathbf{0.572\ A}.$$

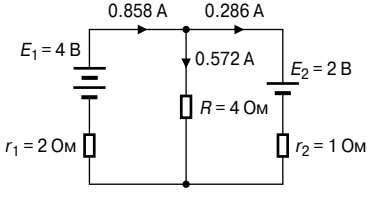

Рис. 53.10

Результирующие токи и их направления показаны на **Рис. 53.10**. Принцип суперпозиции для цепей переменного тока рассматривается в гл. 72.

Предварительный анализ цепей постоянного тока

Перед тем как решать проблемы с помощью теорем Тевенина и Нортона, необходимо сначала оценить указанные ниже ситуации, включающие анализ цепи постоянного тока.

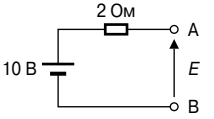

Рис. 53.11

- Напряжение в разомкнутой цепи E на выводах АВ, как показано на **Рис. 53.11**, равно 10 В, так как через сопротивление 2 Ом ток не течёт, а следовательно, падение напряжения отсутствует.

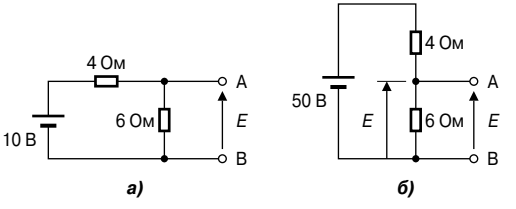

Рис. 53.12

- Напряжение в незамкнутой цепи E на выводах AB (**Рис. 53.12а**) равно напряжению на резисторе с сопротивлением 6 Ом.

Эту схему можно изобразить так, как показано на **Рис. 53.12б**. Тогда из распределения напряжения в последовательной цепи следует, что

$$E = \left(\frac{6}{6+4}\right) \times 50 = 30 \text{ В}.$$

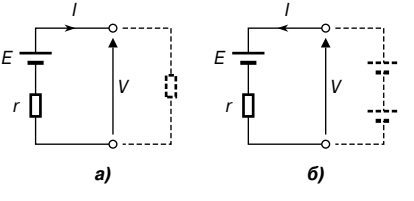

Рис. 53.13

- Для схемы, показанной на **Рис. 53.13а** (характеризующей источник питания, используемый на практике), $V = E - Ir$, где E — батарея ЭДС, V — напряжение на выводах батареи, а r — внутреннее сопротивление батареи (как показано в гл. 42).

В случае схемы, показанной на **Рис. 53.13б,** получаем

$$V = E - (-I)r = E + Ir.$$

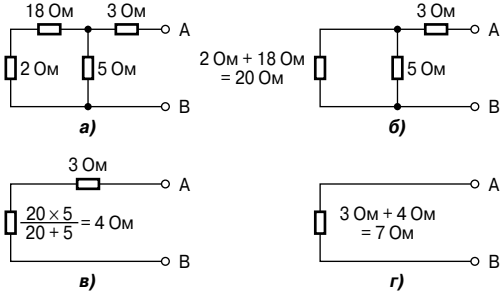

Рис. 53.14

- Сопротивление, «выходящее» на выводы АВ (**Рис. 53.14а**), получено благодаря уменьшению цепи на стадиях, показанных на схемах от **Рис. 53.14б** до **Рис. 53.14г**.

Следовательно, эквивалентное сопротивление на АВ равно 7 Ом.

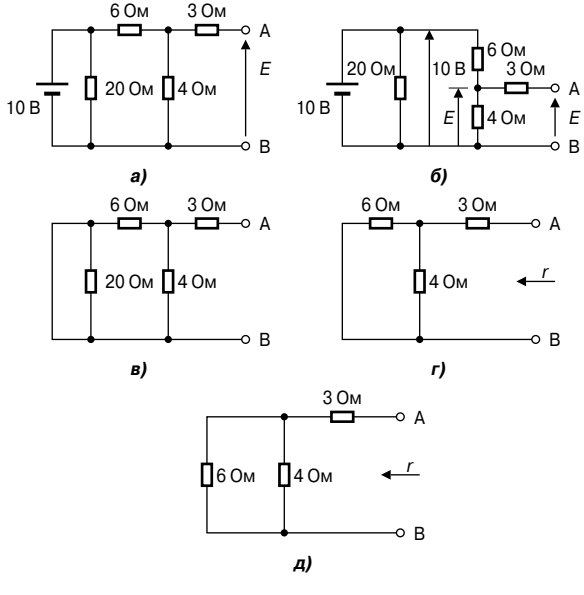

Рис. 53.15

- Для схемы, показанной на **Рис. 53.15а,** резистор 3 Ом не несёт никакого тока, и разность потенциалов на резисторе с сопротивлением 20 Ом равняется 10 В.

Перестроив схему, получаем эквивалентную ей, показанную на **Рис. 53.15б,** откуда

$$E = \frac{4}{4+6} \times 10 = 4 \text{ В}.$$

- Если из цепи удалить батарею 10 В (**Рис. 53.15а**) и поставить на её место короткозамкнутую цепь, как видно из **Рис. 53.15в**, тогда можно убрать резистор 20 Ом. Это делается потому, что в цепи короткого замыкания сопротивление равно нулю, а зашунтированный резистор 20 Ом даёт эквивалентное сопротивление, равное $\frac{20 \times 0}{20+0}$, то есть 0 Ом.

Тогда получается цепь, показанная на **Рис. 53.15г**, которая преобразуется в цепь на **Рис. 53.15д**. Глядя на **Рис. 53.15д** ясно, что эквивалентное сопротивление r на выводах AB равно

$$r = \frac{6 \times 4}{6+4} + 3 = 2.4 + 3 = \mathbf{5.4\ Ом}.$$

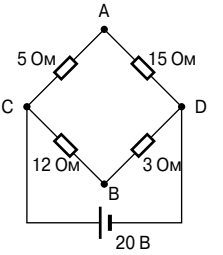

Рис. 53.16

- Подсчитываем напряжение на выводах AB (**Рис. 53.16**):

Так как источник питания 20 В последовательно соединён с резисторами 5 Ом и 15 Ом, то благодаря распределению напряжения падение напряжения на AC равно

$$V_{AC} = \left(\frac{5}{5+15}\right)(20) = 5 \text{ В}.$$

Точно так же

$$V_{CB} = \left(\frac{12}{12+3}\right)(20) = 16 \text{ В}.$$

V_C имеет потенциал, равный + 20 В.

$$V_A = V_C - V_{AC} = +20 - 5 = 15 \text{ В},$$

$$V_B = V_C - V_{BC} = +20 - 16 = 4 \text{ В}.$$

Отсюда напряжение между А и В равно

$$V_A - V_B = 15 - 4 = 11 \text{ В},$$

и ток потечёт от А к В, так как А обладает более высоким потенциалом, чем В.

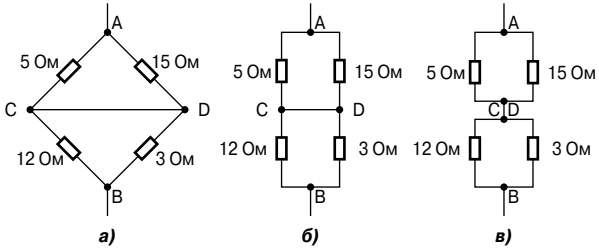

Рис. 53.17

- Если требуется найти эквивалентное сопротивление АВ, то схема, показанная на **Рис. 53.17а,** может быть преобразована в схемы, показанные на **Рис. 53.17б** и **Рис. 53.17в**.

Например, из **Рис. 53.17в** получаем, что эквивалентное сопротивление

$$R_{AB} = \frac{5 \times 15}{5 + 15} + \frac{12 \times 3}{12 + 3} = 3.75 + 2.4 = 6.15 \text{ Ом}.$$

Теорема Тевенина—Гельмгольца

Теорема Тевенина—Гельмгольца гласит:

> ***Ток в любом ответвлении сети равен току, который получится в случае, если ЭДС, равная разности потенциалов на разрыве, сделанном в ответвлении, была бы введена в это ответвление и при этом все остальные ЭДС были бы удалены из цепи и представлены в виде внутренних сопротивлений источника.***

Ниже описана процедура, которую следует проводить, если необходимо применить теорему Тевенина—Гельмгольца для определения силы тока в любом из ответвлений активной цепи (то есть цепи, которая содержит источник ЭДС).

1. Удалить из ответвления сопротивление R.

2. Определить напряжение разомкнутой цепи E на разрыве.

3. Удалить все источники ЭДС и поставить вместо них их внутренние сопротивления, а затем определить сопротивление r, «выходящее» на разрыв.

4.

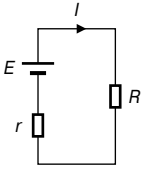

Рис. 53.18

Определить значение силы тока в эквивалентной цепи, показанной на **Рис. 53.18**, то есть воспользоваться уравнением

$$I = \frac{E}{R + r}.$$

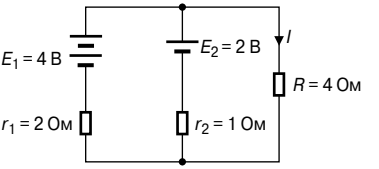

Рис. 53.19

Например, используя теорему Тевенина, определим силу тока, проходящего через резистор 4 Ом, показанный на **Рис. 53.19**, с помощью приведённой выше процедуры.

1. Резистор с сопротивлением 4 Ом удаляется из цепи, как показано на **Рис. 53.20а**.

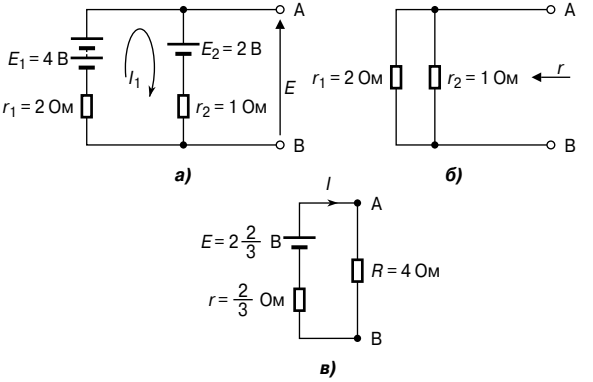

Рис. 53.20

2. Ток $I_1 = \dfrac{E_1 - E_2}{r_1 + r_2} = \dfrac{4 - 2}{2 + 1} = \dfrac{2}{3}$ А.

Разность потенциалов на выводах АВ

$$E = E_1 - I_1 r_1 = 4 - \frac{2}{3}(2) = 2\frac{2}{3} \text{ В.}$$

(Другой вариант нахождения разности потенциалов на АВ

$$E = E_2 + I_1 r_2 = 2 + \frac{2}{3}(1) = 2\frac{2}{3} \text{ В.)}$$

3. Удалив источники ЭДС, получаем цепь, показанную на **Рис. 53.20б**, откуда

$$r = \frac{2 \times 1}{2 + 1} = \frac{2}{3} \text{ Ом.}$$

Эквивалентная цепь Тевенина показана на **Рис. 53.20в**. Отсюда получаем, что сила тока равна

$$I = \frac{E}{r + R} = \frac{2\frac{2}{3}}{\frac{2}{3} + 4} = \frac{\frac{8}{3}}{\frac{14}{3}} = \frac{8}{14} = 0.571 \text{ А.}$$

О применении теоремы Тевенина для цепей переменного тока см. в гл. 73.

Генератор неизменяющегося постоянного тока

При расчетах электрических схем в качестве источника электроэнергии может выступать источник ЭДС, последовательно соединённый с сопротивлением. В предыдущем разделе источник неизменяющегося постоянного напряжения состоял из неизменяющейся ЭДС E, последовательно соединённой с внутренним сопротивлением r. Однако это не единственная возможная форма представления источника электроэнергии. В этом качестве может также выступать источник неизменяющегося постоянного тока с запараллеленным внутренним сопротивлением. Можно показать, что эти формы представления эквивалентны.

Идеальный *генератор постоянного напряжения* — это генератор с нулевым внутренним сопротивлением, подающий одинаковое напряжение на любую нагрузку.

Идеальный *генератор постоянного тока* имеет бесконечное внутреннее сопротивление, поэтому в любой нагрузке ток будет одинаков.

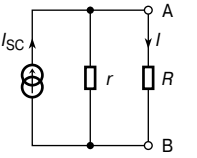

Рис. 53.21

На **Рис. 53.21** показано символьное изображение эквивалентной схемы идеального источника тока.

(На практике генератором напряжения считают источник электроэнергии, внутреннее сопротивление которого много меньше сопротивления нагрузки, а генератором тока — источник электроэнергии, внутреннее сопротивление которого много больше сопротивления нагрузки. — *Прим. редактора перевода.*)

Теорема Нортона

Теорема Нортона гласит:

> ***ток, текущий в любом ответвлении сети, равен току, который бы протекал в этом ответвлении, если бы оно было последовательно соединено с источником электроэнергии, ток короткого замыкания которого равен току, который бы протекал в цепи короткого замыкания, соединённой последовательно с ответвлением, и внутреннее сопротивление которого равнялось бы сопротивлению, которое возникает на разомкнутых выводах ответвления.***

Ниже описана процедура, которую следует провести, если необходимо применить теорему Нортона для определения тока, текущего через резистор R в ответвлении AB активной цепи.

1. Закоротить выводы A и B.

2. Определить ток короткого замыкания I_{SC}, протекающий в ответвлении.

3. Удалить все источники ЭДС и заменить их внутренними сопротивлениями (или, если существует источник тока, заменить его разомкнутой цепью), затем определить сопротивление r, «выходящее» на разрыв, сделанный между A и B.

4. Определить ток I, текущий в резисторе R эквивалентной схемы Нортона, показанной на **Рис. 53.21**, то есть

$$I = \left(\frac{r}{r+R}\right) I_{SC}.$$

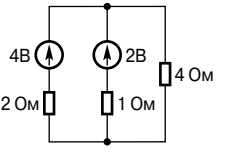

Рис. 53.22

Например, по теореме Нортона определим ток через резистор с сопротивлением 4 Ом (**Рис. 53.22**), используя приведённую выше процедуру.

1.

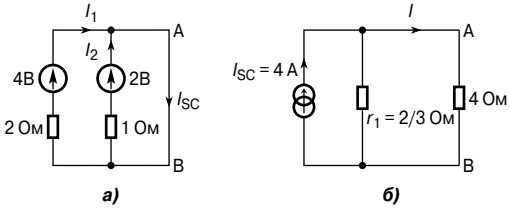

Рис. 53.23

Ответвление с сопротивлением 4 Ом короткозамкнуто, а сам резистор удалён, как показано на **Рис. 53.23а**

2. Из **Рис. 53.23а** следует, что

$$I_{SC} = I_1 + I_2 = \frac{4}{2} + \frac{2}{1} = 4 \text{ А}.$$

3. Если удалить источники ЭДС, то сопротивление, «выходящее» на ответвление между A и B, равно

$$r = \frac{2 \times 1}{2+1} = \frac{2}{3} \text{ Ом}.$$

4. Из эквивалентной схемы Нортона, показанной на **Рис. 53.23б**, следует, что ток через резистор с сопротивлением 4 Ом равен

$$I = \left(\frac{\frac{2}{3}}{\frac{2}{3} + 4} \right)(4) = 0.571 \text{ А}.$$

(О применении теоремы Нортона для цепей переменного тока см. гл. 73.)

Эквивалентные схемы Тевенина и Нортона

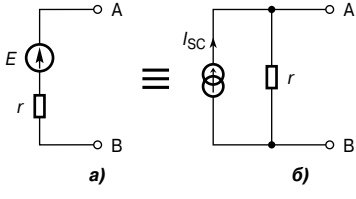

Рис. 53.24

Показанные на **Рис. 53.24** эквивалентные схемы Тевенина и Нортона равнозначны по отношению друг к другу.

Сопротивление, «выходящее» на выводы АВ, одинаково в каждой из схем, то есть равно *r*.

Если выводы АВ на **Рис. 53.24а** короткозамкнуты, то ток короткого замыкания равняется $\frac{E}{r}$.

Если замкнуты выводы АВ, показанные на **Рис. 53.24б,** то ток короткого замыкания равен I_{SC}.

Чтобы схема, показанная на **Рис. 53.24а,** была эквивалентна схеме, показанной на **Рис. 53.24б**, ток короткого замыкания должен быть одинаковым. Следовательно, $I_{SC} = \frac{E}{r}$.

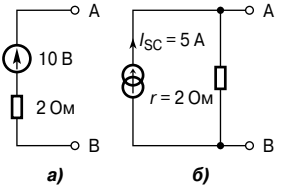

Рис. 53.25

Например, схема на **Рис. 53.25а** эквивалентна схеме на **Рис. 53.25б**.

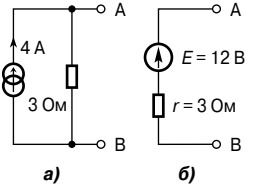

Рис. 53.26

Точно так же схема на **Рис. 53.26а** эквивалентна схеме на **Рис. 53.26б**.

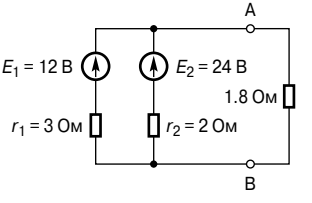

Рис. 53.27

Другой пример. Схему слева от выводов АВ (**Рис. 53.27**) преобразуем в эквивалентную ей схему Тевенина.

Для ответвления, состоящего из источника напряжения 12 В, превращение в эквивалентную схему Нортона даёт

$$I_{SC} = \frac{12}{3} = 4 \text{ А} \qquad \text{и} \qquad r_1 = 3 \text{ Ом}.$$

Для ответвления, содержащего источник 24 В, превращение в эквивалентную схему Нортона даёт

$$I_{SC2} = \frac{24}{2} = 12 \text{ А} \qquad \text{и} \qquad r_2 = 2 \text{ Ом}.$$

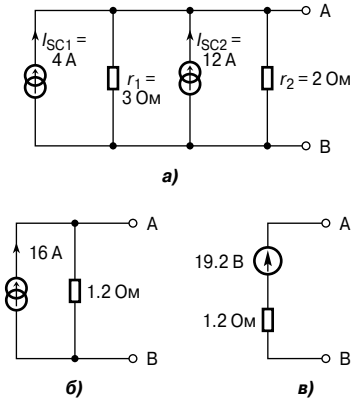

Рис. 53.28

Следовательно, на **Рис. 53.28а** показана схема, эквивалентная схеме, изображённой на **Рис. 53.27**.

Из **Рис. 53.28а** получаем, что суммарный ток короткого замыкания равен

$$4 + 12 = 16 \text{ А},$$

а суммарное сопротивление равно

$$\frac{3 \times 2}{3 + 2} = 1.2 \text{ Ом}.$$

Следовательно, **Рис. 53.28б** упрощает **Рис. 53.28а**.

Напряжение разомкнутой цепи на АВ (**Рис. 53.28б**)

$$E = 16 \times 1.2 = 19.2 \text{ В},$$

а сопротивление, «выходящее» на АВ, равно 1.2 Ом.

Тогда эквивалентная схема Тевенина примет вид, показанный на **Рис. 53.28в**.

Когда сопротивление 1.8 Ом подсоединено между выводами А и В (**Рис. 53.28в**), сила тока равна

$$I = \left(\frac{19.2}{1.2 + 1.8}\right) = 6.4 \text{ А}.$$

Теорема о максимуме отдаваемой мощности

Теорема о максимуме отдаваемой мощности гласит:

> ***мощность, отдаваемая источником питания нагрузке, максимальна, если сопротивление нагрузки равно внутреннему сопротивлению источника.***

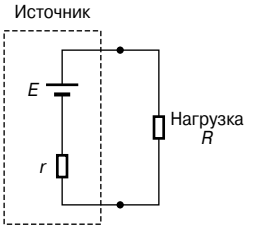

Рис. 53.29

То есть мощность, отдаваемая нагрузке (**Рис. 53.29**), максимальна, если $R = r$.

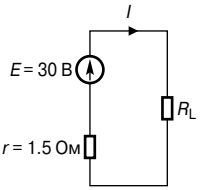

Рис. 53.30

Например, имеется источник постоянного тока. Его напряжение разомкнутой цепи равно 30 В, а внутреннее сопротивление равно 1.5 Ом, как показано на **Рис. 53.30**.

Из теоремы о максимуме отдаваемой мощности следует, что при максимальной рассеиваемой мощности

$$R_L = r = 1.5 \text{ Ом}.$$

Сила тока, текущего в цепи, показанной на **Рис. 53.30**, равна

$$I = \frac{E}{r + R_L} = \frac{30}{1.5 + 1.5} = 10 \text{ А},$$

а максимальная рассеиваемая мощность равна

$$P = I^2 R_{\text{L}} = (10)^2(1.5) = \mathbf{150\ Вт}.$$

Применение теоремы о максимуме рассеиваемой мощности для цепей переменного тока рассмотрено в гл. 75.

54. ПЕРЕМЕННЫЙ ТОК И НАПРЯЖЕНИЕ ПЕРЕМЕННОГО ТОКА

Введение

Электричество производят генераторы на электростанциях, а затем оно передаётся по высоковольтным линиям электропередачи (в Великобритании это единая государственная энергетическая система — National Grid sistem) на многочисленные объекты для удовлетворения промышленных и бытовых нужд. Легче и дешевле генерировать *переменный ток*, а не постоянный. Его удобнее передавать, так как *напряжение переменного тока* легко можно изменить с помощью трансформатора. В тех случаях, когда необходим постоянный ток, используют специальные устройства, называемые *преобразователями напряжения* (см. гл. 51).

Генератор переменного тока

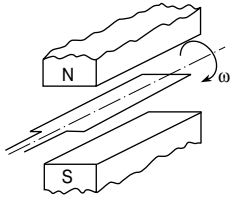

Рис. 54.1

Пусть катушка с одним витком свободно вращается с постоянной угловой скоростью между полюсами системы магнитов, как это показано на **Рис. 54.1**.

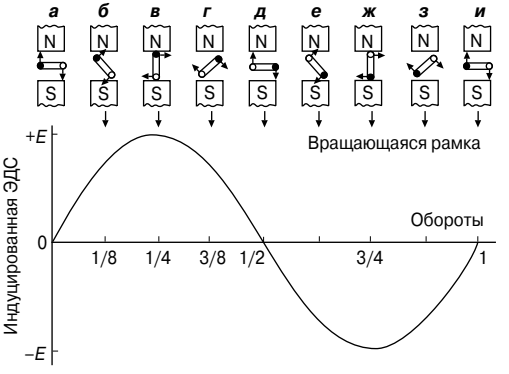

Рис. 54.2

В катушке (по закону электромагнитной индукции Фарадея) генерируется ЭДС, которая изменяется по величине, и меняет направление на обратное с одинаковым интервалом. Причины этого изменения показаны на **Рис. 54.2**.

В положении (а), (д) и (и) проводники, образующие петлю, движутся вдоль магнитного поля, и ни одна силовая линия магнитного потока не прерывается рамкой, а следовательно, ЭДС не индуцируется.

В положении (в) и (ж) прерывается максимальное количество линий потока, и следовательно, индуцируется максимальная ЭДС. Однако, используя правило правой руки, в случае (ж) индуцируемая ЭДС имеет направление, противоположное направлению в токее (в), и её поэтому изображают как $-E$. В положении (б), (г), (е) и (з) прерывается часть линий магнитного потока, а следовательно, индуцируется какая-то часть от максимальной ЭДС. Если рассматривать все такие положения

катушки за один оборот её вращения, то можно воспроизвести один цикл изменения ЭДС, что и показано. Таков принцип действия *генератора переменного тока*.

Форма сигналов переменного тока

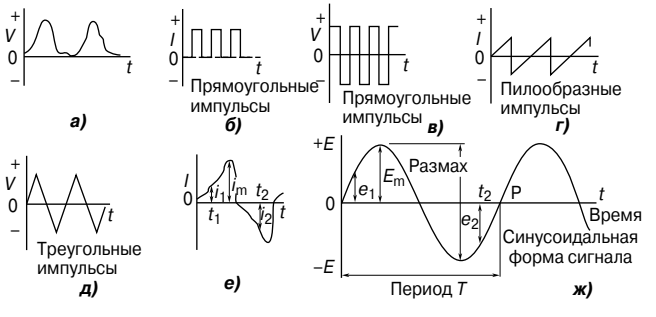

Рис. 54.3

Если значения физических величин, зависящих от времени *t*, нанести на временную ось, то в результате получится график, который называют *формой сигнала*. На **Рис. 54.3** показаны некоторые часто встречающиеся формы сигналов.

Сигналы (а) и (б) — это *однонаправленные сигналы*, потому что, несмотря на то, что они изменяются со временем, они сохраняют только одну полярность (то есть они не пересекают временную ось и не принимают отрицательных значений). *Сигналы* от (в) до (ж) называют переменными сигналами, так как их величины постоянно меняют полярность (то есть становятся то положительными, то отрицательными).

Сигнал, показанный на **Рис. 54.3ж**, называют *синусоидальной* (*гармонической*) *волной*. Такую волну ЭДС производит генератор переменного тока, и, следовательно, электричество в энергосетях подаётся в синусоидальной форме.

Одна полная серия величин называется *циклом* (то есть время от точки О до точки Р на **Рис. 54.3ж**).

Время, необходимое для того, чтобы переменная величина завершила полный цикл, называется *периодом T* переменного сигнала или *временем прохождения* цикла сигналом.

Число полных циклов за одну секунду называется *частотой* распространения сигнала *f* и измеряется в *герцах* [Гц].

$$\boxed{T = \frac{1}{f}} \qquad \text{или} \qquad \boxed{f = \frac{1}{T}}$$

Стандартная частота источников электроэнергии в Великобритании равна 50 Гц. (В России номинальное напряжение и частота переменного тока низковольтных сетей — 220 В, 50 Гц. — *Прим. редактора перевода.*)

Например, если, предположим, переменный ток проходит 5 циклов за 8 мс, то время одного цикла (то есть период)

$$T = \frac{8}{5}\ \text{мс} = \mathbf{1.6\ мс},$$

а частота

$$f = \frac{1}{T} = \frac{1}{1.6 \times 10^{-3}} = \frac{1\,000}{1.6} = \frac{10\,000}{16} = \mathbf{625\ Гц}.$$

Величины переменного тока

Мгновенные значения переменных величин — это значения переменных величин в текущий момент времени. Они выражаются строчными буквами: i, υ, e и т. д. (**Рис. 54.3е** и **Рис. 54.3ж)**.

Самое большое значение, достигнутое за половину цикла, называется *пиковым значением*, *максимальным значением*, *предельным значением*, или *амплитудой* волны. Такие значения выражаются прописными буквами: V_m, I_m, E_m и т. д. (**Рис. 54.3е** и **Рис. 54.3ж**). На **Рис. 54.3ж** показан *полный размах* (двойная амплитуда) ЭДС, который представляет собой разность между максимальным и минимальным значением за один цикл.

Среднее значение симметричной изменяющейся величины (такой, например, как синусоидальное колебание) — это среднее значение за половину цикла (так как за полный цикл среднее значение равно нулю).

$$\boxed{\text{среднее значение} = \frac{\text{площадь под кривой}}{\text{длина основания}}}$$

Площадь под кривой вычисляется с помощью методов аппроксимации, таких, как формула трапеции, метод средней линии или формула Симпсона. Средние значения обозначаются символами: V_{AV}, I_{AV}, E_{AV} и т. д.

Для синусоидальной волны

$$\text{среднее значение} = \frac{2}{\pi} \times \text{максимальное значение} = \\ = 0.637 \times \text{максимальное значение}$$

Например, если пиковое значение синусоидального сигнала равно 200 В, то среднее значение равняется $0.637 \times 200 = 127.4$ В.

Действующая (*эффективная*) *величина* переменного тока — это ток, который производит тепловой эффект, равный тепловому эффекту эквивалентного постоянного тока. Действующее значение величины называют также *среднеквадратическим значением* (*rms*), и условно считается, что в любой момент времени переменная величина равна среднеквадратическому значению.

Например, напряжение в энергосети Великобритании равно 240 В, и считается, что это значит «240 В (rms)».

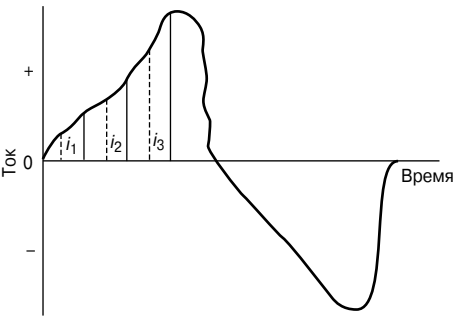

Рис. 54.4

Обозначаются среднеквадратические величины как I, V, E и т. д. Для сигнала несинусоидального вида, например, такого, как показанный на **Рис. 54.4**, среднеквадратическая величина вычисляется по формуле

$$I = \sqrt{\left(\frac{i_1^2 + i_2^2 + \ldots + i_n^2}{n}\right)},$$

где n — число использованных интервалов.

Для синусоидального сигнала:

$$\text{Действующая величина} = \frac{1}{\sqrt{2}} \times \text{ максимальное значение} =$$
$$= 0.707 \times \text{ максимальное значение}$$

Например, если пиковое значение синусоидального сигнала равно 200 В, то rms величина равна 0.707 × 200 = **141.4 В**.

$$\text{Коэффициент формы} = \frac{\text{действующая величина}}{\text{средняя величина}}$$

Для синусоидального сигнала *коэффициент формы* равен 1.11.

$$\text{Коэффициент амплитуды} = \frac{\text{максимальная величина}}{\text{действующая величина}}$$

Для синусоидального сигнала *коэффициент амплитуды* равен 1.41.

Значения *коэффициента формы* и *коэффициента амплитуды* дают представление о форме сигнала.

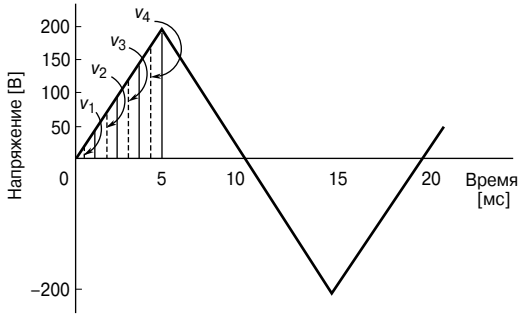

Рис. 54.5

Например, определим периметры сигнала треугольной формы, показанного на **Рис. 54.5**.

Время полного цикла (то есть период T)= **20 мс**.
Отсюда частота равна

$$f = \frac{1}{T} = \frac{1}{20 \times 10^{-3}} = \frac{1\,000}{20} = \mathbf{50\ Гц}.$$

Площадь под графиком сигнала для половины цикла равна

$$\frac{1}{2} \times \text{основание} \times \text{высота} = \frac{1}{2} \times (10 \times 10^{-3} \times 200) = 1 \text{ В·с}.$$

Тогда

$$\text{среднее значение напряжения} = \frac{\text{площадь под кривой}}{\text{«длина» основания}} =$$

$$= \frac{1 \text{ вольт-секунда}}{10 \times 10^{-3} \text{ секунда}} = \frac{1\,000}{10} = \mathbf{100\ В}.$$

На **Рис. 54.5** первая четверть цикла поделена на 4 интервала. Следовательно,

$$V(\text{rms}) = \sqrt{\left(\frac{\upsilon_1^2 + \upsilon_2^2 + \upsilon_3^2 + \upsilon_4^2}{4}\right)} =$$

$$= \sqrt{\frac{25^2 + 75^2 + 125^2 + 175^2}{4}} = \mathbf{114.6\ В}.$$

Заметим, что, чем больше интервалов, тем выше точность результата.

Например, если использовать в 2 раза больше ординат, чем это показано выше, выясняется, что V(rms) равно 115.6 В.

$$\text{Коэффициент формы} = \frac{\text{действующая величина}}{\text{средняя величина}} = \frac{114.6}{100} =$$

$$= \mathbf{1.15}.$$

$$\text{Коэффициент амплитуды} = \frac{\text{максимальная величина}}{\text{действующая величина}} =$$

$$= \frac{200}{114.6} = \mathbf{1.75}.$$

Уравнение гармонической волны

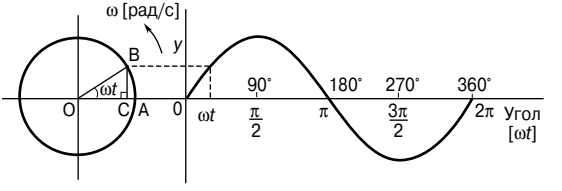

Рис. 54.6

На **Рис. 54.6** OA характеризует вектор, который свободно вращается против часовой стрелки вокруг точки O с угловой скоростью ω рад/с.

Вращающийся вектор называется *фазовым вектором*.

Спустя t секунд вектор OA поворачивается на угол ωt. Если прямая BC отложена перпендикулярно к OA, как это показано на **Рис. 54.6**, то

$$\sin\omega t = \frac{BC}{OB}, \text{ то есть } BC = OB \sin\omega t.$$

Если все такие вертикальные составляющие отложить на графике зависимости y от ωt (в радианах), то получится синусоида, амплитуда которой равна OB. Следовательно, через фазовый вектор можно выразить любую величину, изменяющуюся по синусоиде.

Синусоида не всегда начинается с 0°. Чтобы это доказать, возьмём периодическую функцию, выраженную уравнением

$$y = \sin(\omega t \pm \varphi),$$

где φ — фазовая (или угловая) разность, сравнимая с $y = \sin \omega t$.

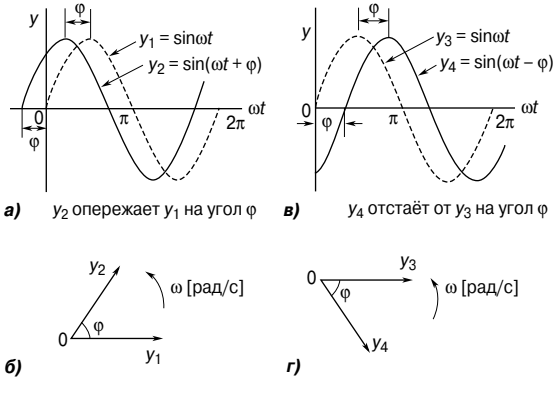

Рис. 54.7

На **Рис. 54.7а** кривая $y_2 = \sin(\omega t \pm \varphi)$ достигает φ радиан раньше, чем кривая $y_1 = \sin\omega t$, и поэтому говорят, что y_2 *опережает* y_1 на φ радиан. На **Рис. 54.7б** показаны фазовые векторы y_1 и y_2, когда $t = 0$.

На **Рис. 54.7в** кривая $y_4 = \sin(\omega t - \varphi)$ достигает φ радиан позже, чем кривая $y_3 = \sin\omega t$, и поэтому говорят, что y_4 *запаздывает* (отстаёт) от y_3 на φ радиан. На **Рис. 54.7г** показаны фазовые векторы y_3 и y_4, когда $t = 0$.

Обычное синусоидальное напряжение $\upsilon = V_m \sin(\omega t \pm \varphi)$ характеризуется приведёнными ниже параметрами:

- амплитудой, или максимальным значением, V_m;
- полным размахом, $2V_m$;
- угловой скоростью, ω [рад/с];

- продолжительностью цикла (периодом), $T = 2\pi/\omega$ с;
- частотой, $f = \omega/2\pi$ [Гц] (так как $\omega = 2\pi f$);
- углом отставания или углом опережения (по сравнению с $V_m \sin\omega t$), φ.

Например, переменное напряжение задано уравнением

$$\upsilon = 75 \sin(200\,\pi t - 0.25) \text{ В}.$$

Сравнивая с уравнением для синусоидальной волны

$$\upsilon = V_m \sin(\omega t \pm \varphi),$$

получим параметры заданного уравнения.

1. Амплитуда, или максимальное значение V_m = **75 В**.
2. Размах $2V_m = 2 \times 75$ = **150 В**.
3. Напряжение rms $V = 0.707 \times$ амплитуда $= 0.707 \times 75$ = **53 В**.
4. Угловая скорость ω = **200π рад/с**.
5. Период $T = \dfrac{2\pi}{\omega} = \dfrac{2\pi}{200\pi} = \dfrac{1}{100}$ = **0.01 с**, или **10 мс**.
6. Частота $f = \dfrac{1}{T} = \dfrac{1}{0.01}$ = **100 Гц**.
7. Сдвиг по фазе $\varphi = 0.25$ радиан с отставанием от синусоиды $y = 75 \sin 200\pi t$.

Так как 0.25 радиан $= 0.25 \times \dfrac{180°}{\pi} = 14.32°$, то сдвиг по фазе равен **14.32° с отставанием**.

Сложение и вычитание синусоидальных величин

Результат сложения (или вычитания) двух синусоидальных величин можно определить следующими двумя способами:

- с помощью графического изображения периодических функций;
- с помощью геометрического сложения или вычитания фазовых векторов или расчётом.

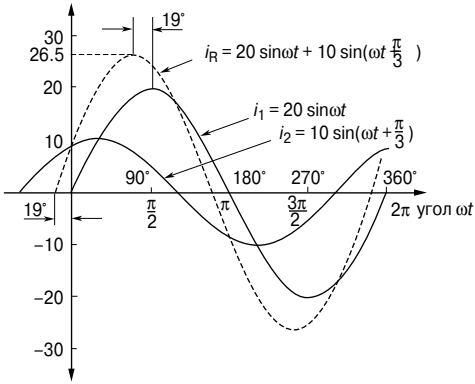

Рис. 54.8

Например, на **Рис. 54.8** графически показаны токи

$$i_1 = 20 \sin\omega t \qquad \text{и} \qquad i_2 = 10 \sin\omega t + \frac{\pi}{3}.$$

Чтобы определить результирующий ток $(i_1 + i_2)$, ординаты i_1 и i_2 складывают через интервалы, предположим, 15°. Тогда

при 30° — $(i_1 + i_2) = 10 + 10 = 20$ А,

при 60° — $(i_1 + i_2) = 17.3 + 8.7 = 26$ А,

при 150° — $(i_1 + i_2) = 10 + (-5) = 5$ А и т. д.

На **Рис. 54.8** результирующая кривая $(i_1 + i_2)$ показана пунктирной линией.

У неё тот же период, а следовательно, и частота такая же, как в случае i_2 и i_1.

Амплитуда, или пиковое значение, равна 26.5 А.

Результирующая волна опережает кривую $i_1 = 20 \sin\omega t$ на 19°, то есть $\left(19 \times \frac{\pi}{180}\right)$ рад = 0.33 радиан.

Следовательно, выражение для синусоиды, полученной в результате сложения ($i_1 + i_2$), равно

$$i_R = i_1 + i_2 = \mathbf{26.5\ sin(\omega t + 0.33)\ A}.$$

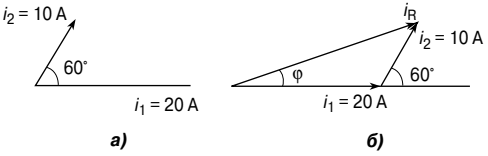

На **Рис. 54.9а** относительное положение i_1 и i_2 в момент времени $t = 0$ показано с помощью фазовых векторов.

а) *б)*

Рис. 54.9

На **Рис. 54.9б** показан результирующий вектор i_R, полученный геометрическим сложением векторов i_1 и i_2. Модуль вектора равен 26 А, а угол φ равен 19°, или 0.33 радиана, с опережением i_1.

Отсюда, после построения получаем

$$i_R = \mathbf{26.5\ sin(\omega t + 0.33)\ A}.$$

Такой же результат получаем, проводя несложный расчёт.

Из треугольника на **Рис. 54.9б** по теореме косинусов получаем

$$i^2_R = 20^2 + 10^2 - 2(20)(10)(\cos 120°),$$

откуда i_R = **26.46 А**.

По теореме синусов имеем

$$\frac{10}{\sin\varphi} = \frac{26.46}{\sin 120°},$$

откуда

$$\varphi = 19.10° = 0.33 \text{ рад}.$$

Следовательно, проведя вычисления, получаем

$$i_R = \mathbf{26.46\ \sin(\omega t + 0.33)\ А}.$$

Выпрямление переменного тока

Процесс получения однонаправленного тока и напряжения из переменного тока и напряжения называется *выпрямлением*. Автоматическое переключение полярности в цепи выполняется приборами, называемыми диодами. (Принципы действия однополупериодного и двухполупериодного выпрямителей см. в гл. 51.)

55. ОДНОФАЗНЫЕ ПОСЛЕДОВАТЕЛЬНЫЕ ЦЕПИ ПЕРЕМЕННОГО ТОКА

Цепь переменного тока с чисто активным сопротивлением

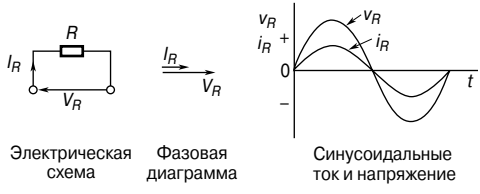

Рис. 55.1

В такой цепи ток I_R и прикладываемое напряжение V_R совпадают по фазе (**Рис. 55.1**).

Цепь переменного тока с чисто индуктивным сопротивлением

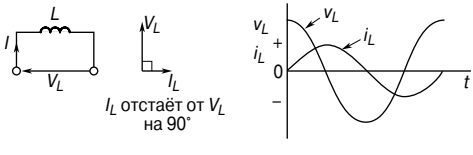

Рис. 55.2

В такой цепи ток I_L отстаёт от приложенного напряжения V_L на 90°, то есть $\frac{\pi}{2}$ рад (**Рис. 55.2**).

В индуктивной цепи переменного тока противостояние переменному току называется *индуктивным сопротивлением* X_L.

$$X_L = \frac{V_L}{I_L} = 2\pi f L \text{ Ом}$$

где f — частота источника питания, измеряемая в герцах [Гц],
L — индуктивность, измеряемая в генри [Гн].

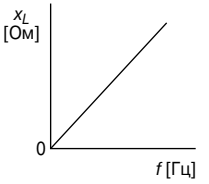

Рис. 55.3

Индуктивное сопротивление X_L пропорционально частоте f, что показано на **Рис. 55.3**.

Например, если индуктивность катушки равна 40 мГн, а её сопротивление так незначительно, что им можно пренебречь, и катушка подсоединена к источнику 240 В, 50 Гц, то индуктивное сопротивление равно

$$X_L = 2\pi fL = 2\pi(50)(40 \times 10^{-3}) = \mathbf{12.57\ Ом},$$

а ток

$$I = \frac{V}{X_L} = \frac{240}{12.57} = \mathbf{19.09\ А}.$$

Цепь переменного тока с чисто ёмкостным сопротивлением

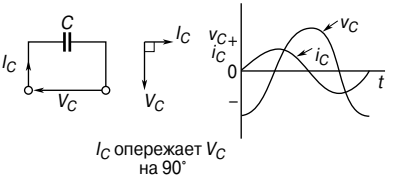

Рис. 55.4

В такой цепи ток I_C опережает приложенное напряжение V_C на 90°, то есть $\frac{\pi}{2}$ рад (**Рис. 55.4**).

В ёмкостной цепи переменного тока противостояние переменному току называется *ёмкостным сопротивлением* X_C.

$$\boxed{X_C = \frac{V_C}{I_C} = \frac{1}{2\pi fC}\ \text{Ом}}$$

где C — ёмкость, измеряемая в фарадах [Ф].

Например, ёмкостное сопротивление конденсатора ёмкостью 10 мкФ при подключении к цепи с частотой 50 Гц равно

$$X_C = \frac{1}{2\pi fC} = \frac{1}{2\pi(50)(10 \times 10^{-6})} = \frac{10^6}{2\pi(50)(10)} = \mathbf{318.3\ Ом}.$$

Если частота, допустим, равна 20 кГц, то

$$X_C = \frac{1}{2\pi fC} = \frac{1}{2\pi(20 \times 10^3)(10 \times 10^{-6})} = \frac{10^6}{2\pi(20 \times 10^3)(10)} =$$

$$= \mathbf{0.796\ Ом}.$$

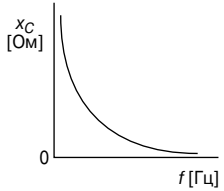

Рис. 55.5

X_C изменяется в обратной пропорции к частоте f, как показано на **Рис. 55.5**.

Последовательные R-L цепи переменного тока

В цепи переменного тока с индуктивностью L и сопротивлением R прикладываемое напряжение V равно сумме фазовых векторов V_R и V_L (**Рис. 55.6**), и, следовательно, ток I отстаёт от прикладываемого напряжения V на угол φ, находящийся между 0° и 90° (в зависимости от соотношения значений V_R и V_L). В любой последовательной цепи переменного тока для всех составляющих цепи ток один и, следовательно, принимается за фазовый вектор.

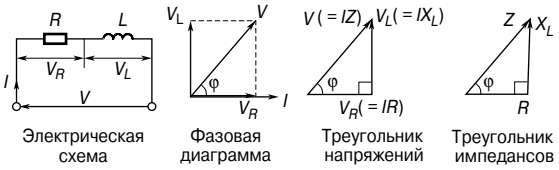

Рис. 55.6

На **Рис. 55.6** схематично показано, как получается *«треугольник напряжений»*.

Для R-L цепи по теореме Пифагора

$$V = \sqrt{V_R^2 + V_L^2},$$

а по определению тангенса

$$\mathrm{tg}\varphi = \frac{V_L}{V_R}.$$

Например, в последовательной R-L цепи разность потенциалов на сопротивлении R равна 12 В, а разность потенциалов на индуктивности L равна 5 В.

Из треугольника напряжений (**Рис. 55.6**) получаем

$$V = \sqrt{12^2 + 5^2} = \mathbf{13\ В}.$$

(Заметим, что в цепях переменного тока прикладываемое напряжение — это не арифметическая сумма разностей потенциалов на составляющих элементах цепи, а *сумма фазовых векторов*.)

$$\mathrm{tg}\varphi = \frac{V_L}{V_R} = \frac{5}{12},$$

откуда фазовый угол цепи

$$\varphi = \mathrm{arctg}\left(\frac{5}{12}\right) = \mathbf{22.62^\circ\ с\ отставанием}.$$

(«Отставание» означает, что ток находится «позади» напряжения, так как фазовые векторы вращаются против часовой стрелки.)

В цепи переменного тока отношение приложенного напряжения V к току I называют *импедансом* — Z, то есть

$$\boxed{Z = \frac{V}{I}}$$

Если каждое напряжение в треугольнике напряжений на **Рис. 55.6** поделить на ток I, то получится «*треугольник импедансов*» (треугольник полного сопротивления).

Для R-L цепи из треугольника импедансов следует

$$Z = \sqrt{R^2 + X_L^2},\ \mathrm{tg}\varphi = \frac{X_L}{R},\ \sin\varphi = \frac{X_L}{Z},\ \cos\varphi = \frac{R}{Z}.$$

Например, в катушке протекает ток 2 А от источника постоянного тока 12 В. При подсоединении к источнику с напряжением 240 В и частотой 50 Гц ток становится равным 20 А. Определим индуктивность катушки.

Активное сопротивление катушки

$$R = \frac{\text{постоянное напряжение}}{\text{постоянный ток}} = \frac{12}{2} = 6 \text{ Ом},$$

а импеданс

$$Z = \frac{\text{переменное напряжение}}{\text{переменный ток}} = \frac{240}{20} = 12 \text{ Ом}.$$

Так как

$$Z = \sqrt{R^2 + X_L^2},$$

то индуктивное сопротивление

$$X_L = \sqrt{Z^2 - R^2} = \sqrt{12^2 - 6^2} = 10.39 \text{ Ом}.$$

Так как $X_L = 2\pi fL$, то индуктивность

$$L = \frac{X_L}{2\pi f} = \frac{10.39}{2\pi(50)} = \mathbf{33.1\ мГн}.$$

Фазовый угол

$$\varphi = \text{arctg}\,\frac{X_L}{R} = \text{arctg}\,\frac{10.39}{6} = \mathbf{60°\ с\ отставанием}.$$

Этот пример иллюстрирует простой метод нахождения индуктивности катушки, для чего сначала следует измерить ток, когда катушка соединена с источником постоянного тока известного напряжения, а затем повторить то же самое, но уже с источником переменного тока.

Последовательные *R-C* цепи переменного тока

В последовательной цепи переменного тока с ёмкостью C и сопротивлением R прикладываемое напряжение V — это сумма фазовых векторов V_R и V_C (**Рис. 55.7**). Следовательно, ток I опережает приложенное напряжение V на угол, находящийся между 0° и 90° (в зависимости от соотношения значений V_R и V_C).

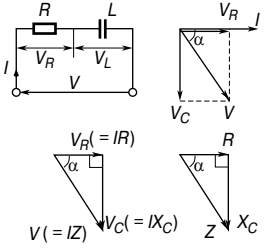

Рис. 55.7

На **Рис. 55.7** приведена схема получения «*треугольника напряжений*».

Для *R-C* цепи по теореме Пифагора

$$V = \sqrt{V_R^2 + V_C^2}$$

и по определению тангенса

$$\mathrm{tg}\alpha = \frac{V_C}{V_R}.$$

Как говорилось выше, в сети переменного тока отношение приложенного напряжения *V* к току *I* называется *импедансом Z*, то есть

$$Z = \frac{V}{I} \text{ Ом.}$$

Если каждое напряжение в треугольнике напряжений на **Рис. 55.7** поделить на ток *I*, то получится «*треугольник импедансов*».

Для *R-C* цепи из треугольника импедансов следует

$$Z = \sqrt{R^2 + X_C^2},\ \mathrm{tg}\alpha = \frac{X_C}{R},\ \sin\alpha = \frac{X_C}{Z},\ \cos\alpha = \frac{R}{Z}.$$

Например, если резистор сопротивлением 25 Ом соединён последовательно с конденсатором ёмкостью 45 мкФ и источником питания 240 В, 50 Гц, то ёмкостное сопротивление равно

$$X_C = \frac{1}{2\pi fC} = \frac{1}{2\pi(50)(45 \times 10^{-6})} = 70.74 \text{ Ом.}$$

Следовательно, импеданс

$$Z = \sqrt{R^2 + X_C^2} = \sqrt{25^2 + 70.74^2} = \mathbf{75.03\ Ом}.$$

Тогда ток в цепи равен

$$I = \frac{V}{Z} = \frac{240}{75.03} = \mathbf{3.20\ A}.$$

Фазовый угол между напряжением и током

$$\alpha = \mathrm{arctg}\left(\frac{X_C}{R}\right), \text{ следовательно,}$$

$$\alpha = \mathrm{arctg}\frac{70.74}{25} = 70.54° \textbf{ с опережением}.$$

(«Опережение» означает, что ток находится «впереди» напряжения, так как фазовые векторы вращаются против часовой стрелки.)

Последовательные R-L-C цепи переменного тока

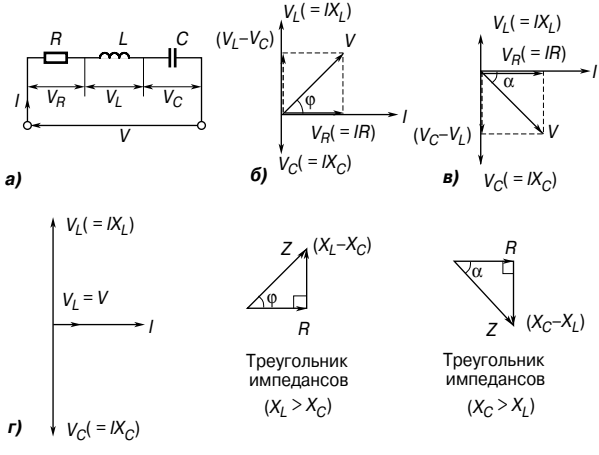

Рис. 55.8

В цепи, содержащей сопротивление R, индуктивность L и ёмкость C, приложенное напряжение V — это сумма фазовых векторов V_R, V_L и V_C (**Рис. 55.8**).

V_L и V_C находятся в противофазе, то есть разность между ними составляет 180°, и существует три возможных варианта графика, — каждый зависит от соотношения между значениями V_L и V_C.

- Когда $X_L > X_C$ (**Рис. 55.8б**):

$$Z = \sqrt{R^2 + (X_L - X_C)^2}$$

и

$$\mathrm{tg}\varphi = \frac{X_L - X_C}{R}.$$

- Когда $X_C > X_L$ (**Рис. 55.8в**):

$$Z = \sqrt{R^2 + (X_C - X_L)^2}$$

и

$$\mathrm{tg}\varphi = \frac{X_C - X_L}{R}.$$

- Когда $X_L = X_C$ (**Рис. 55.8г**), приложенное напряжение V и ток I совпадают по фазе. Этот эффект называют *последовательным резонансом*.

Последовательно соединённые импедансы

Для последовательно соединённых нескольких импедансов суммарный импеданс цепи может быть представлен в виде одноконтурной *L*-*C*-*R* цепи, полученной объединением всех значений сопротивлений, всех значений индуктивностей и всех значений ёмкостей.

(Нельзя забывать, что для последовательного соединения конденсаторов

$$\frac{1}{C} = \frac{1}{C_1} + \frac{1}{C_2} + \ldots)$$

Например, три компонента с соответствующими импедансами присоединены последовательно к источнику напряжением 40 В, 20 кГц: 1-й импеданс — сопротивление 8 Ом, 2-й импеданс — катушка индуктивности 130 мкГн и сопротивление 5 Ом и 3-й импеданс — конденсатор, ёмкость которого 0.25 мкФ и сопротивление 10 Ом. Схема цепи показана на **Рис. 55.9а.** Определим величину тока в цепи и напряжение на каждом импедансе.

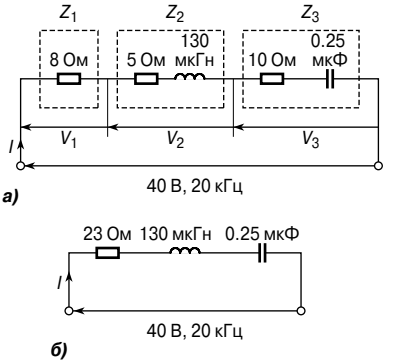

Рис. 55.9

Так как суммарное сопротивление цепи равно 8 + 5 + 10, то есть 23 Ом, электрическая схема эквивалентной цепи может быть такой, как показано на **Рис. 55.9б**.

Индуктивное сопротивление

$$X_L = 2\pi fL = 2\pi(20 \times 10^3)(130 \times 10^{-6}) = 16.34 \text{ Ом}.$$

Ёмкостное сопротивление

$$X_C = \frac{1}{2\pi fC} = \frac{1}{2\pi(20 \times 10^3)(0.25 \times 10^{-6})} = 31.83 \text{ Ом}.$$

Так как $X_C > X_L$, цепь ёмкостная (см. диаграмму фазовых векторов на **Рис. 55.8б**).

$$X_C - X_L = 31.83 - 16.34 = 15.49 \text{ Ом}.$$

Импеданс цепи

$$Z = \sqrt{R^2 + (X_C - X_L)^2} = \sqrt{23^2 + 15.49^2} = 27.73 \text{ Ом}.$$

Ток цепи

$$I = \frac{V}{Z} = \frac{40}{27.73} = \mathbf{1.442\ А}.$$

Из **Рис. 55.8б** фазовый угол цепи

$$\alpha = \operatorname{arctg}\left(\frac{X_C - X_L}{R}\right), \text{ то есть}$$

$$\alpha = \operatorname{arctg}\left(\frac{15.49}{23}\right) = \mathbf{33.96°\ (опережение)}.$$

Из **Рис. 55.9а**

$$V_1 = IR_1 = (1.442)(8) = \mathbf{11.54\ В}.$$

$$V_2 = IZ_2 = I\sqrt{5^2 + 16.34^2} = (1.442)(17.09) = \mathbf{24.64\ В}.$$

$$V_3 = IZ_3 = I\sqrt{10^2 + 31.83^2} = (1.442)(33.36) = \mathbf{48.11\ В}.$$

Приложенное напряжение 40 В — это векторная сумма фазовых векторов V_1, V_2 и V_3.

Резонанс последовательного контура

Как утверждалось ранее, для последовательной *R-L-C* цепи, когда $X_L = X_C$ (**Рис. 55.8г)**, приложенное напряжение V и ток I совпадают по фазе.

Этот эффект называют *последовательным резонансом*. При резонансе:

- $V_L = V_C$;
- $Z = R$ (минимально возможный импеданс в *L-C-R* цепи);
- $I = \dfrac{V}{R}$ (максимально возможный ток в *L-C-R* цепи);
- $X_L = X_C$, или

$$2\pi f_r L = \frac{1}{2\pi f_r C},$$

откуда

$$f_r^2 = \frac{1}{(2\pi)^2 LC}$$

и

$$\boxed{f_r = \frac{1}{2\pi\sqrt{LC}}}$$

где f_r — резонансная частота

- Последовательную резонансную цепь часто описывают как резонансный контур, так как у неё минимальный импеданс, и, следовательно, максимальный ток на резонансной частоте

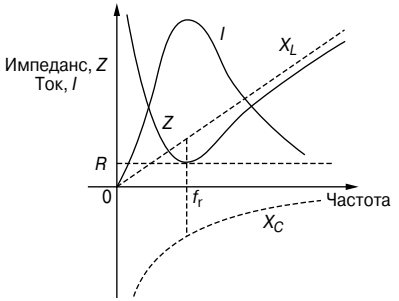

Рис. 55.10

- На **Рис. 55.10** показаны графики зависимости тока I и импеданса Z от частоты.

Например, катушка с сопротивлением 10 Ом и индуктивностью 125 мГн последовательно соединена с конденсатором 60 мкФ к источнику напряжения 120 В. Определим резонансную частоту и ток контура при резонансе.

Резонансная частота

$$f_r = \frac{1}{2\pi\sqrt{LC}} = \frac{1}{2\pi\sqrt{\left[\left(\frac{125}{10^3}\right)\left(\frac{60}{10^6}\right)\right]}} = \frac{1}{2\pi\sqrt{\left(\frac{125\times 6}{10^8}\right)}} =$$

$$= \frac{1}{2\pi\left(\frac{\sqrt{(125)(6)}}{10^4}\right)} = \frac{10^4}{2\pi\sqrt{(125)(6)}} = \mathbf{58.12\ Гц}.$$

При резонансе $X_L = X_C$, а импеданс $Z = R$, следовательно, ток контура

$$I = \frac{V}{R} = \frac{120}{10} = \mathbf{12\ А}.$$

Добротность

Если при резонансе R мало по сравнению с X_L и X_C, для V_L и V_C возможен вариант, когда их напряжения будут во много раз больше, чем подаваемое напряжение (**Рис. 55.8г**).

$$\text{Усиление напряжения при резонансе} = \frac{\text{напряжение на } L \text{ или } C}{\text{приложенное напряжение } V}.$$

Этим отношением, называемым *добротностью*, измеряют количество тока (в качестве резонатора или настроечного устройства). Его можно выразить следующим уравнением:

$$Q = \frac{2\pi f_г}{R} = \frac{1}{2\pi f_г CR} = \frac{1}{R}\sqrt{\frac{L}{C}}.$$

Например, катушка индуктивности 80 мГн с незначительным сопротивлением последовательно соединена с конденсатором, ёмкость которого 0.25 мкФ, и резистором с сопротивлением 12.5 Ом. Источник питания переменной частоты имеет напряжение 100 В. Следовательно, резонансная частота

$$f_г = \frac{1}{2\pi\sqrt{\left[\left(\frac{80}{10^3}\right)\left(\frac{0.25}{10^6}\right)\right]}} = \frac{1}{2\pi\sqrt{\left[\frac{(8)(0.25)}{10^8}\right]}} = \mathbf{1.1254\ кГц}$$

и ток при резонансе

$$I = \frac{V}{R} = \frac{100}{12.5} = \mathbf{8\ А}.$$

Напряжение на катушке индуктивности при резонансе

$$V_L = IX_L = (I)(2\pi fL) = (8)(2\pi(1125.4))(80 \times 10^{-3}) = \mathbf{4\ 525.5\ В}.$$

(Напряжение на конденсаторе такое же, то есть

$$V_C = IX_C = \frac{I}{2\pi fC} = \frac{8}{2\pi(1\ 125.4)(0.25 \times 10^{-6})} = \mathbf{4\ 525.5\ В}.)$$

Повышение напряжения при резонансе $= \frac{V_L}{V}\left(\text{или } \frac{V_C}{V}\right) =$

$$= \frac{4\ 525.5}{100} = \mathbf{45.255\ В},$$

то есть при резонансе напряжение на реактивном сопротивлении в 45.255 раза выше, чем напряжение источника питания.

Следовательно, **добротность цепи равна 45.255**.

Такой же результат даёт другой способ расчёта:

$$Q = \frac{1}{R}\sqrt{\frac{L}{C}} = \frac{1}{12.5}\sqrt{\left(\frac{80 \times 10^{-3}}{0.25 \times 10^{-6}}\right)} = \mathbf{45.255}\,.$$

Полоса частот

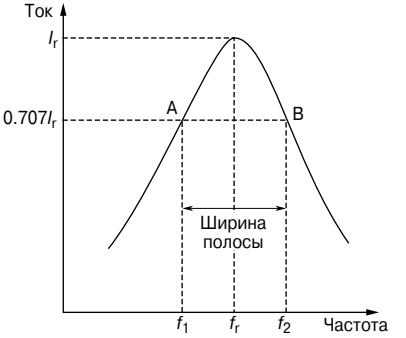

На **Рис. 55.11** показано, как ток I изменяется в зависимости от частоты в последовательной R-L-C цепи.

Ширина полосы и граничные частоты f_1 и f_2

Рис. 55.11

На резонансной частоте f_r ток принимает максимальное значение, показанное как I_r. Так же отмечены точки A и B, в которых ток на частотах f_1 и f_2 равен 0.707 от максимального значения.

Мощность, выделяемая цепью, равна I^2R.

При $I = 0.707\ I_r$ мощность равна $(0.707I_r)^2R = 0.5I_r^2R$, то есть половина мощности, выделяемой при частоте f_r.

Точки, соответствующие f_1 и f_2, называют *точками половинной мощности*. Расстояние между ними, то есть $(f_2 - f_1)$, называют *полосой частот*.

Полосу частот можно определить из уравнения

$$\boxed{Q = \frac{f_r}{(f_2 - f_1)}}$$

откуда

$$\boxed{(f_2 - f_1) = \frac{f_r}{Q}}$$

Например, фильтр в виде последовательной *L-R-C* цепи сконструирован для работы на резонансной частоте 5 кГц и включает в себя катушку индуктивностью 20 мГн и резистор сопротивлением 10 Ом. Определим добротность и полосу частот.

$$Q_{\text{г}} = \frac{\omega_{\text{г}} L}{R} = \frac{(2\pi \times 5\,000)(20 \times 10^{-3})}{10} = \mathbf{62.83}.$$

Так как

$$Q_{\text{г}} = \frac{f_{\text{г}}}{(f_2 - f_1)},$$

то полоса частот:

$$(f_2 - f_1) = \frac{f_{\text{г}}}{Q} = \frac{5\,000}{62.83} = \mathbf{79.6\ Гц}.$$

Избирательность резонансного контура

Избирательность — это свойство цепи «сильнее» отзываться на сигналы определённой частоты, на которую она настроена, чем на сигналы других частот. Отклик становится значительно слабее по мере того, как частота отличается от резонансной частоты. Чем выше добротность, тем уже полоса частот и тем более избирателен контур. Следовательно, цепи, обладающие более высокой добротностью (допустим, в диапазоне 100 ... 300), хорошо использовать в технике связи.

Высокая добротность в последовательном силовом контуре может иметь серьёзные недостатки, а именно возможно возникновение опасно высоких напряжений на изоляции, что может привести к её электрическому пробою.

Более подробно о добротности, полосе частот и избирательности см. гл. 68.

Мощность цепей переменного тока

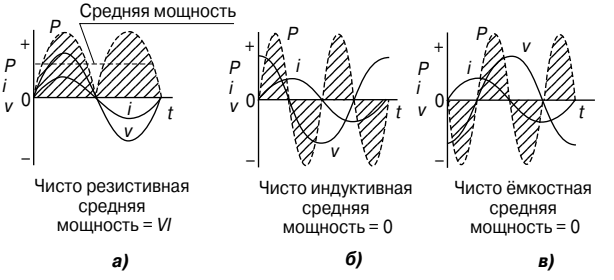

Рис. 55.12

На **Рис. 55.12** видно, что значение мощности в любой момент времени определяется произведением напряжения и тока в данный момент времени, то есть мгновенная мощность $p = vi$, как показано пунктирными линиями, ограничивающими заштрихованные области.

Для цепи переменного тока, включающей только активное сопротивление (**Рис. 55.12а**), средняя рассеиваемая мощность P определяется уравнением

$$\boxed{P = VI = I^2 R = \frac{V^2}{R}}$$

(V и I — эффективные значения).

Для цепи переменного тока, включающей только индуктивность, средняя мощность равна нулю (**Рис. 55.12б**).

Для цепи переменного тока, включающей только ёмкость, средняя мощность равна нулю (**Рис. 55.12в**).

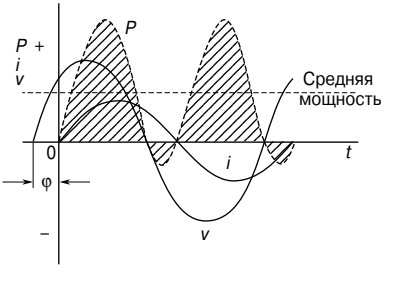

Рис. 55.13

На **Рис. 55.13** показаны изменения тока и напряжения в случае *R-L* цепи, в которой ток отстаёт от напряжения на угол φ.

Форма изменения мощности (где $p = \upsilon i$) показана пунктирной линией, ограничивающей заштрихованную область, и эта форма, а следовательно, и средняя мощность зависят от величины угла φ.

Для *R-L*, *R-C* или *R-L-C* последовательной цепи переменного тока среднее значение мощности *P* определяется формулами

$$\boxed{P = VI\cos\varphi}$$

или

$$\boxed{P = I^2 R\cos\varphi}$$

(*V* и *I* — эффективные значения).

Например, последовательная цепь с сопротивлением 60 ом и индуктивностью 75 мГн соединена с источником питания с напряжением 110 В и частотой 60 Гц. Определим мощность цепи.

Индуктивное сопротивление цепи равно

$$X_L = 2\pi fL = 2\pi(60)\,(75 \times 10^{-3}) = 28.27 \text{ Ом},$$

а импеданс

$$Z = \sqrt{R^2 + X_L^2} = \sqrt{60^2 + 28.27^2} = 66.33 \text{ Ом}.$$

Ток в цепи равен

$$I = \frac{V}{Z} = \frac{110}{66.33} = 1.658 \text{ А}.$$

Следовательно, рассеиваемая мощность равна

$$P = I^2R = (1.658)^2\,(60) = \mathbf{165\ Вт},$$

либо

$$P = IV\cos\varphi,$$

где

$$\cos\varphi = \frac{R}{Z} = \frac{60}{66.33} = 0.9046\,.$$

Тогда

$$P = (110)(1.658)(0.9046) = \mathbf{165\ Вт}.$$

Треугольник мощностей и коэффициент мощности

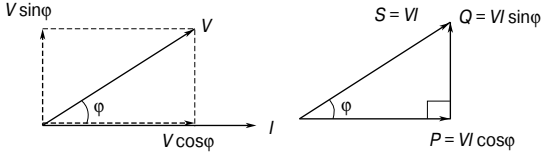

На **Рис. 55.14а** показана векторная диаграмма, где ток I отстаёт от подаваемого напряжения V на угол φ. Горизонтальная составляющая V равна $V\cos\varphi$, а вертикальная составляющая V — $V\sin\varphi$.

а) Фазовая диаграмма ***б)*** Треугольник мощностей

Рис. 55.14

Если каждый вектор напряжения умножить на I, то получится диаграмма, показанная на **Рис. 55.14б**, называемая *треугольником мощностей*.

Кажущаяся мощность

$$\boxed{S = VI \text{ В·А}}$$

Реальная или активная мощность

$$\boxed{P = VI\cos\varphi \text{ Вт}}$$

Реактивная мощность

$$\boxed{Q = VI\sin\varphi \text{ вар}}$$

$$\boxed{\text{Коэффициент мощности} = \frac{\text{активная мощность}}{\text{кажущаяся мощность}} = \frac{P}{S}}$$

Подробнее о треугольнике мощностей см. гл. 66.

Для синусоидальных напряжений и токов

$$\text{коэффициент мощности} = \frac{P}{S} = \frac{VI\cos\varphi}{VI}, \text{ то есть}$$

$$\boxed{\text{Коэффициент мощности} = \cos\varphi = \frac{R}{Z}}$$

Установленные выше соотношения также верны для случая, когда ток I опережает напряжение V.

Например. Номинальная выходная мощность трансформатора равна 200 кВ·А при коэффициенте мощности 0.8.

Тогда кажущаяся мощность

$$VI = 200 \text{ кВ·А} = 200 \times 10^3 \text{ В·А}.$$

Выходная (активная) мощность

$$P = VI\cos\varphi = (200 \times 10^3)(0.8) = \mathbf{160\ кВт.}$$

Реактивная мощность

$$Q = VI\sin\varphi.$$

Поскольку $\cos\varphi = 0.8$, то $\varphi = \arccos 0.8 = 36.87°$, следовательно, $\sin\varphi = \sin 36.87° = 06$.

Тогда реактивная мощность

$$Q = (200 \times 10^3)(0.6) = \mathbf{120\ квар}.$$

56. ОДНОФАЗНЫЕ ПАРАЛЛЕЛЬНЫЕ ЦЕПИ ПЕРЕМЕННОГО ТОКА

Введение

В параллельных цепях, подобных тем, что показаны на **Рис. 56.1** и **Рис. 56.2**, для каждого ответвления цепи напряжение одинаковое, и, следовательно, именно оно принимается за основу при построении векторной диаграммы.

Для любой параллельной цепи переменного тока справедливы соотношения, приведённые ниже.

Активная мощность

$$P = VI\cos\varphi \text{ Вт}$$

или

$$P = I_R^2 R \text{ Вт.}$$

Кажущаяся мощность

$$S = VI \text{ В·А.}$$

Реактивная мощность

$$Q = VI\sin\varphi \text{ вар.}$$

$$\text{Коэффициент мощности} = \frac{\text{активная мощность}}{\text{кажущаяся мощность}} = \frac{P}{S} = \cos\varphi.$$

Эти формулы действуют и в случае последовательных цепей переменного тока (см. гл. 55).

R-L параллельная цепь переменного тока

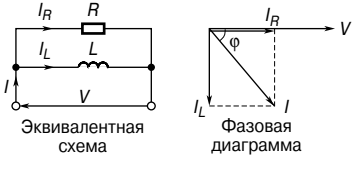

Рис. 56.1

В параллельной цепи с двумя ответвлениями, в состав которой входят сопротивление R и индуктивность L (**Рис. 56.1**), ток сопротивления I_R находится в одной фазе с источником напряжения V, а ток индуктивности I_L отстаёт на 90°.

Ток I — это векторная сумма токов I_R и I_L, и, следовательно, ток I отстаёт от подаваемого напряжения V на угол между 0° и 90° (в зависимости от соотношения значений I_R и I_L), что пока-

зано на векторной диаграмме как угол φ. По теореме Пифагора (см. векторную диаграмму на **Рис. 56.1**)

$$I = \sqrt{I_R^2 + I_L^2},$$

где $I_R = \dfrac{V}{R}$,

$I_L = \dfrac{V}{X_L}$.

$$\operatorname{tg}\varphi = \frac{I_L}{I_R}, \qquad \sin\varphi = \frac{I_L}{I}, \qquad \cos\varphi = \frac{I_R}{I}$$

(по определению тригонометрических функций).

Импеданс цепи $Z = \dfrac{V}{I}$.

Например, резистор сопротивлением 20 Ом соединён параллельно с катушкой индуктивности 2.387 мГн. Напряжение источника питания 60 В, 1 кГц. Определим параметры цепи.

Ток, текущий в резисторе

$$I_R = \frac{V}{R} = \frac{60}{20} = \mathbf{3\ А}.$$

Ток, текущий в катушке индуктивности

$$I_L = \frac{V}{X_L} = \frac{V}{2\pi fL} = \frac{60}{2\pi(1\,000)(2.387 \times 10^{-3})} = \mathbf{4\ А}.$$

Из векторной диаграммы следует, что ток питания

$$I = \sqrt{I_R^2 + I_L^2} = \sqrt{3^2 + 4^2} = \mathbf{5\ А}.$$

Угол между векторами токов

$$\varphi = \operatorname{arctg}\frac{I_L}{I_R} = \operatorname{arctg}\frac{4}{3} = \mathbf{53.13°\ с\ отставанием}.$$

Импеданс цепи

$$Z = \frac{V}{I} = \frac{60}{5} = \mathbf{12\ Ом}.$$

Потребляемая мощность

$$P = VI\cos\varphi = (60)(5)(\cos 53.13°) = \mathbf{180\ Вт}.$$

(Тот же результат можно получить другим путём:

$$P = I_R^2 R = (3)^2 (20) = \mathbf{180\ Вт}.)$$

R-C параллельная цепь переменного тока

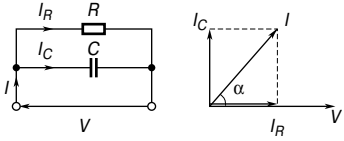

Рис. 56.2

В параллельной цепи с двумя ответвлениями, в состав которой входят резистор R и конденсатор C (**Рис. 56.2**), ток I_R находится в одной фазе с напряжением источника питания V, а ток, текущий в конденсаторе I_C, опережает V на 90°.

Ток I — это векторная сумма токов I_R и I_C. Следовательно, ток I опережает подаваемое напряжение на угол, лежащий между 0° и 90° (в зависимости от соотношения значений I_R и I_C), который на векторной диаграмме обозначен буквой α. По теореме Пифагора (см. векторную диаграмму на **Рис. 56.2**)

$$I = \sqrt{I_R^2 + I_C^2},$$

где $I_R = \dfrac{V}{R}$,

$$I_C = \frac{V}{X_C}.$$

$$\operatorname{tg}\alpha = \frac{I_C}{I_R}, \qquad \sin\alpha = \frac{I_C}{I}, \qquad \cos\alpha = \frac{I_R}{I}$$

(по определению тригонометрических функций).

Импеданс цепи $Z = \dfrac{V}{I}$.

Например, конденсатор ёмкостью 30 мкФ параллельно соединён с резистором сопротивлением 80 Ом. Напряжение источника питания 240 В, частота 50 Гц. Определим параметры цепи.

Ток, текущий в резисторе

$$I_R = \frac{V}{R} = \frac{240}{80} = \mathbf{3\ A}.$$

Ток, текущий в конденсаторе

$$I_C = \frac{V}{X_C} = \frac{V}{\left(\dfrac{1}{2\pi fC}\right)} = 2\pi fCV =$$

$$= 2\pi(50)(30 \times 10^{-6})(240) = \mathbf{2.262\ A}.$$

Ток питания

$$I = \sqrt{I_R^2 + I_C^2} = \sqrt{3^2 + 2.262^2} = \mathbf{3.757\ А}.$$

Угол сдвига фаз цепи

$$\alpha = \operatorname{arctg}\frac{I_C}{I_R} = \operatorname{arctg}\frac{2.262}{3} = \mathbf{37.02^\circ}\ \textbf{с опережением}.$$

Импеданс цепи

$$Z = \frac{V}{I} = \frac{240}{3.757} = \mathbf{63.88\ Ом}.$$

Активная рассеиваемая мощность

$$P = VI\cos\alpha = (240)(3.757)(\cos 37.02^\circ) = \mathbf{720\ Вт}.$$

(Тот же результат можно получить другим путём:

$$P = I_R^2 R = (3)^2\,(80) = \mathbf{720\ Вт}.)$$

Кажущаяся мощность

$$S = VI = (240)(3.757) = \mathbf{901.7\ В{\cdot}А}.$$

L-C параллельная цепь

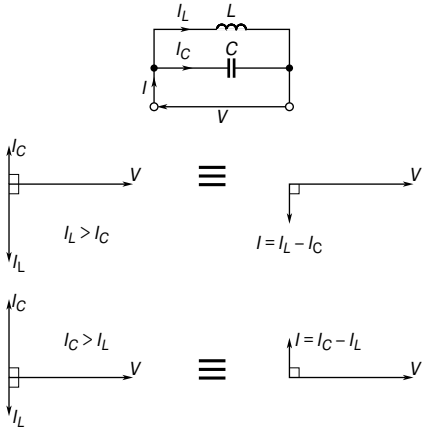

Рис. 56.3

В параллельной цепи с двумя ответвлениями, в состав которой входит катушка индуктивности L и конденсатор C (**Рис. 56.3**), ток I_L отстаёт от напряжения V на 90°, а ток I_C опережает V на 90°.

Теоретически возможно существование трёх векторных диаграмм, каждая из которых зависит от соотношения значений I_L и I_C.

- $I_L > I_C$ (общий ток $I = I_L - I_C$, отставая от V на 90°);
- $I_C > I_L$ (общий ток $I = I_C - I_L$, опережая V на 90°);
- $I_C = I_L$ (общий ток $I = 0$).

Последнее условие на практике выполнить невозможно, так как в цепи неизбежно присутствует активное сопротивление.

Для L-C параллельной цепи:

$$I_L = \frac{V}{X_L},\ I_C = \frac{V}{X_C},\ Z = \frac{V}{I}.$$

Ток I определяют как разность векторов между I_L и I_C.

- Когда $X_L < X_C$,

$I_L > I_C$, и I отстаёт от V на 90°.

- Когда $X_L > X_C$,

$I_L < I_C$, и I опережает V на 90°.

В параллельной цепи, не имеющей активного сопротивления, поглощаемая мощность равна нулю.

L-R-C параллельная цепь переменного тока

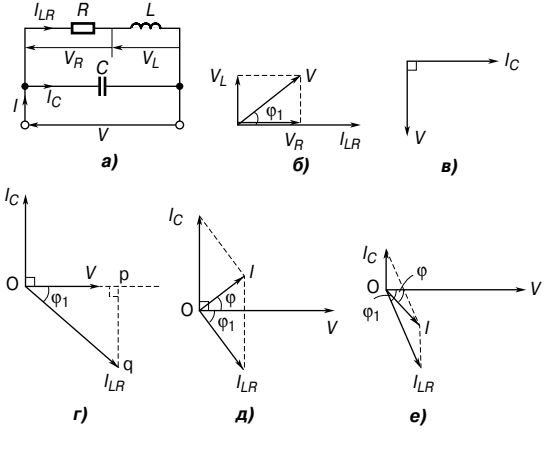

Рис. 56.4

На **Рис. 56.4а** показана цепь с двумя ответвлениями, включающая конденсатор C, включённый параллельно с катушкой индуктивности L и резистором R, которые соединены последовательно (такая ситуация отражает реальную картину, когда катушка индуктивности представляет собой витую проволоку, обладающую не только индуктивностью, но и активным сопротивлением).

На **Рис. 56.4б** показана векторная диаграмма только LR ветви, а на **Рис. 56.4в** — векторная диаграмма C ветви. Расположив вектор V горизонтально и наложив одну диаграмму на другую, получаем полную векторную диаграмму, показанную на **Рис. 56.4г**.

Ток I_{LR} на **Рис. 56.4г** можно разложить на горизонтальную и вертикальную составляющие. Горизонтальная составляющая, показанная как **ор**, равна $I_{LR}\cos\varphi_1$, а вертикальная составляющая **pq** равна $I_{LR}\sin\varphi_1$. Для такой цепи существует три возможных соотношения между токами I_C и I_{LR}:

- $I_C > I_{LR}\sin\varphi_1$ (если ток I опережает напряжение V на угол φ, как показано на **Рис. 56.4д**);
- $I_{LR}\sin\varphi_1 > I_C$ (если ток I отстаёт от V на угол φ, как показано на **Рис. 56.4е**);
- $I_C = I_{LR}\sin\varphi_1$ (такое соотношение называют параллельным резонансом. См. стр. 218).

Существуют два метода нахождения векторной суммы токов I_{LR} и I_C, показанных на **Рис. 56.4д** и **Рис. 56.4е**, а именно:

- точное построение векторной диаграммы и измерение длины вектора I и фазового угла φ или
- разложение каждого тока на их «совпадающие по фазе» (то есть горизонтальную) и «сдвинутую по фазе» (то есть вертикальную) компоненты.

Из векторных диаграмм на **Рис. 56.4** имеем:
импеданс LR ветви

$$Z_{LR} = \sqrt{R^2 + X_L^2},$$

токи I_{LR} и I_C

$$I_{LR} = \frac{V}{Z_{LR}},\ I_C = \frac{V}{X_C}.$$

Ток I равен векторной сумме токов I_{LR} и I_C, то есть

$$I = \sqrt{(I_{LR}\cos\varphi_1)^2 + (I_C - I_{LR}\sin\varphi_1)^2} \quad \text{(расчёт)}.$$

Импеданс цепи

$$Z = \frac{V}{I},$$

$$\operatorname{tg}\varphi_1 = \frac{V_L}{V_R} = \frac{X_L}{R},\ \sin\varphi_1 = \frac{X_L}{Z_{LR}} \text{ и } \cos\varphi_1 = \frac{R}{Z_{LR}},$$

$$\operatorname{tg}\varphi = \frac{I_C - I_{LR}\sin\varphi_1}{I_{LR}\cos\varphi_1} \text{ и } \cos\varphi = \frac{I_{LR}\cos\varphi_1}{I}.$$

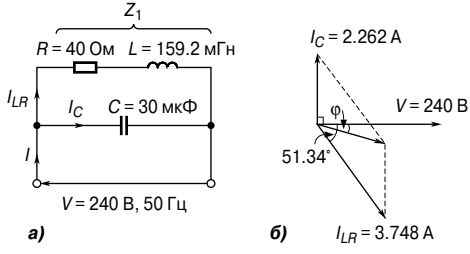

Рис. 56.5

Например, катушка с индуктивностью 159.2 мГн и сопротивлением 40 Ом параллельно соединена с конденсатором ёмкостью 30 мкФ и общим источником питания 240 В, 50 Гц. Эта цепь показана на **Рис. 56.5а**. Определим токи I_{LR} и I_C, а также ток цепи I.

Индуктивное сопротивление катушки

$$X_L = 2\pi fL = 2\pi(50)(159.2 \times 10^{-3}) = 50 \text{ Ом}.$$

Импеданс

$$Z_1 = \sqrt{R^2 + X_L^2} = \sqrt{40^2 + 50^2} = 64.03 \text{ Ом}.$$

Ток в катушке

$$I_{LR} = \frac{V}{Z_1} = \frac{240}{64.3} = \mathbf{3.748\ A}.$$

Фазовый угол ответвления

$$\varphi_1 = \text{arctg}\frac{X_L}{R} = \text{arctg}\frac{50}{40} = \text{arctg}1.25 = \mathbf{51.34°\ с\ отставанием},$$

то есть ток в катушке $I_{LR} = 3.748$ А с отставанием 51.34°.
(См. векторную диаграмму на **Рис. 56.5б.**)

Ёмкостное сопротивление конденсатора

$$X_C = \frac{1}{2\pi fC} = \frac{1}{2\pi(50)(50 \times 10^{-6})} = 106.1 \text{ Ом}.$$

Тогда ёмкостной ток I_C

$$I_C = \frac{V}{X_C} = \frac{240}{106.1} = \mathbf{2.262\ A},$$

опережая напряжение питания на 90° (см. векторную диаграмму на **Рис. 56.5б**).

Ток I — это векторная сумма I_{LR} и I_C. Как было сказано выше, она может быть получена с помощью векторной диаграммы и измерения тока I и его фазового угла относительно V. (Ток I всегда является диагональю получившегося параллелограмма, как показано на **Рис. 56.5б**).

Найдём ток в цепи вторым способом, то есть разложением каждого тока на горизонтальную (I_H) и вертикальную (I_V) составляющие.

Горизонтальная составляющая I_{LR}

$$I_{LR}\cos 51.34° = 3.748\cos 51.34° = 2.341\ \text{A}.$$

Горизонтальная составляющая I_C

$$I_C\cos 90° = 0.$$

Следовательно, суммарная горизонтальная составляющая

$$I_H = \mathbf{2.341\ A}.$$

Вертикальная составляющая I_{LR} равна

$$-I_{LR}\sin 51.34° = -3.748\sin 51.34° = -2.927\ \text{A}.$$

Вертикальная составляющая I_C равна

$$I_C\sin 90° = 2.262\sin 90° = 2.262\ \text{A}.$$

Следовательно, суммарная вертикальная составляющая

$$I_V = -2.927 + 2.262 = \mathbf{-0.665\ A}.$$

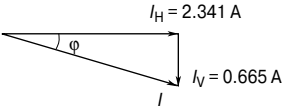

Рис. 56.6

I_H и I_V показаны на **Рис. 56.6**, откуда

$$I = \sqrt{2.341^2 + (-0.665)^2} = 2.434\ \text{A}.$$

$$\text{Угол}\,\varphi = \text{arctg}\frac{0.665}{2.341} = 15.86°\ \text{с отставаним.}$$

Отсюда

$$I = \mathbf{2.434\ A\ с\ отставанием\ от}\ V\ \mathbf{на\ угол\ 15.86°}.$$

Параллельный резонанс и добротность

Параллельный резонанс

Резонанс возникает в цепи с двумя ответвлениями, в состав которой входят ёмкость C, соединённая параллельно с индуктивностью L и сопротивлением R, которые между собой соединены последовательно (**Рис. 56.4а**) в тот момент, когда вертикальная составляющая тока I_{LR} равна I_C. В этих условиях ток I находится в одной фазе с напряжением питания V. Поскольку в цепи катушка индуктивности и конденсатор соединены параллельно, такой резонанс получил название *параллельного*.

Резонансная частота

Когда вертикальная составляющая I_{LR} равна I_C, то

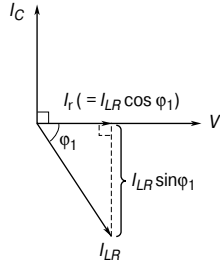

Рис. 56.7

$$I_C = I_{LR} \sin\varphi_1 \text{ (\textbf{Рис. 56.7})}.$$

Это может быть показано для частоты параллельного резонанса:

$$\boxed{f_r = \frac{1}{2\pi}\sqrt{\left(\frac{1}{LC} - \frac{R^2}{L^2}\right)}}$$

Если величиной R можно пренебречь, то

$$f_r = \frac{1}{2\pi\sqrt{LC}},$$

что совпадает с ситуацией при последовательном резонансе.

Ток при резонансе

$$I_r = \frac{VRC}{L}.$$

При резонансе ток достигает *минимального значения*.

Резонансное сопротивление

Так как ток при резонансе находится в одной фазе с напряжением, импеданс цепи работает как активное сопротивление. Такое сопротивление называется *резонансным сопротивлением*, R_D (иногда его называют *резонансным импедансом*). Резонансное сопротивление равно

$$\boxed{R_D = \frac{L}{RC}}$$

Заграждающий фильтр

Зачастую параллельную резонансную цепь используют как *заграждающий фильтр*, так как максимальный импеданс она имеет на резонансной частоте, где результирующий ток достигает минимума.

Добротность

По параллельным ответвлениям параллельной резонансной цепи могут циркулировать токи, значительно большие, чем ток питания; при этом ток, вытекающий из конденсатора, устанавливает магнитное поле индуктивности, которое впоследствии приводит к перезарядке конденсатора, и цикл повторяется вновь.

Добротность параллельной резонансной цепи — это отношение тока, циркулирующего в параллельных ответвлениях, к току питания, то есть это усиление тока. В формулах добротность обозначают символом Q.

$$\text{Добротность при резонансе} = \text{усиление тока} =$$

$$= \frac{\text{циркулирующий ток}}{\text{ток питания}},$$

или

$$\boxed{Q = \frac{2\pi f_r L}{R}}$$

(что равнозначно ситуации в последовательных цепях).

Заметим, что в параллельной цепи добротность — это показатель усиления тока, а в последовательной цепи — показатель усиления напряжения.

При частотах, существующих в энергосетях, добротность параллельной цепи обычно ниже 10, но в радиочастотных цепях добротность может достигать очень высоких значений.

Например, катушка индуктивности 0.20 Гн и сопротивлением 60 Ом соединена параллельно с конденсатором 20 мкФ через источник напряжения переменной частоты 20 В. Определим ток при резонансе и добротность параллельной цепи.

Резонансная частота параллельной цепи равна

$$f_{\text{г}} = \frac{1}{2\pi}\sqrt{\left(\frac{1}{LC} - \frac{R^2}{L^2}\right)} = \frac{1}{2\pi}\sqrt{\left(\frac{1}{(0.20)(20\times 10^{-6})} - \frac{(60)^2}{(0.20)^2}\right)} =$$

$$= \frac{1}{2\pi}\sqrt{250\,000 - 90\,000} = 63.66 \text{ Гц}.$$

Резонансное сопротивление

$$R_{\text{D}} = \frac{L}{RC} = \frac{0.20}{(60)(20\times 10^{-6})} = \mathbf{166.7\ Ом}.$$

Ток при резонансе

$$I_{\text{г}} = \frac{V}{R_{\text{D}}} = \frac{20}{166.7} = \mathbf{0.12\ А}.$$

Добротность при резонансе

$$Q = \frac{2\pi f_{\text{г}} L}{R} = \frac{2\pi(63.66)(0.20)}{60} = \mathbf{1.33}\,.$$

Добротность можно подсчитать другим способом. Для параллельной цепи добротность при резонансе — это усиление тока, то есть $\frac{I_C}{I_{\text{г}}}$.

$$I_C = \frac{V}{X_C} = \frac{V}{\left(\frac{1}{2\pi f_{\text{г}} C}\right)} = 2\pi f_r C V =$$

$$= 2\pi(63.66)(20\times 10^{-6})(20) = 0.16 \text{ А}.$$

Зная I_C, находим Q.

$$Q = \frac{I_C}{I_{\text{г}}} = \frac{0.16}{0.12} = \mathbf{1.33},$$

как и было получено выше.

Более подробно о параллельном резонансе и добротности см. гл. 69.

57. ПЕРЕХОДНЫЕ ПРОЦЕССЫ В ЦЕПЯХ ПОСТОЯННОГО ТОКА

Введение

Когда к последовательно соединённым конденсатору C и резистору R прикладывают напряжение постоянного тока, сразу же после подачи напряжения существует некоторый интервал времени, когда ток, текущий в цепи, и напряжение на конденсаторе C и резисторе R изменяются.

Схожим образом, когда на последовательно соединённые катушку индуктивности L и резистор R подают напряжение постоянного тока, то существует такой интервал времени, в течение которого меняются ток в цепи и напряжение на L и R.

Эти временные изменения называют *переходными процессами*.

Зарядка конденсатора

1.

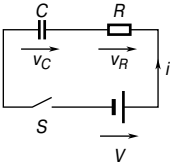

Рис. 57.1

На **Рис. 57.1** показана принципиальная схема цепи с последовательно соединёнными конденсатором C и резистором R.

Когда с помощью выключателя S цепь замкнута, то по закону Кирхгофа для напряжений

$$V = \upsilon_C + \upsilon_R. \qquad (1)$$

2. Напряжение гальванической батареи V постоянно. Напряжение на конденсаторе υ_C равно $\frac{q}{C}$, где q — заряд на конденсаторе.

Падение напряжения на резисторе R равно iR, где i — ток цепи.

Следовательно, в любой момент времени справедливо соотношение

$$V = \frac{q}{C} + iR. \qquad (2)$$

В момент замыкания цепи выключателем S (первоначальное состояние цепи) предполагается, что на конденсаторе нет начального заряда, то есть q_0 равно нулю, и, следовательно, υ_{C_0} равно нулю.

Из уравнения (1) получаем

$$V = 0 + \upsilon_{R_0},$$

то есть

$$\upsilon_{R_0} = V.$$

Из этого следует, что ток в цепи определяется исключительно благодаря сопротивлению R, и первоначальный ток

$$i_0 = I = \frac{V}{R}.$$

3. Спустя короткое время (через t_1 секунд после замыкания выключателя S) конденсатор частично зарядится до величины, предположим, q_1 кулонов, так как всё это время ток протекал. Напряжение υ_{C1} теперь равно $\frac{q_1}{C}$ вольт. Если ток равен i_1 ампер, то падение напряжения на резисторе R достигнет величины i_1R вольт.

Следовательно, теперь падение напряжения на резисторе в соответствии с уравнением (2) равно

$$V = \frac{q_1}{C} + i_1R.$$

4. Немного времени спустя (через t_2 секунд после замыкания переключателя) заряд возрастёт до величины, предположим, q_2 кулонов, а υ_C до — $\frac{q_2}{C}$ вольт. Так как $V = \upsilon_C + \upsilon_R$ и V константа, то υ_R уменьшится до величины i_2R. Следовательно, со временем υ_C растёт, а i и υ_R падает.

5. И вот, наконец, спустя несколько секунд после замыкания выключателя S (то есть в окончательном, или *стационарном, состоянии*) конденсатор полностью заряжается, допустим, до Q кулонов, и ток перестаёт течь, то есть

$$i = 0,$$

и, следовательно,

$$\upsilon_R = iR = 0.$$

Из уравнения (1) следует, что

$$\upsilon_C = V.$$

6.

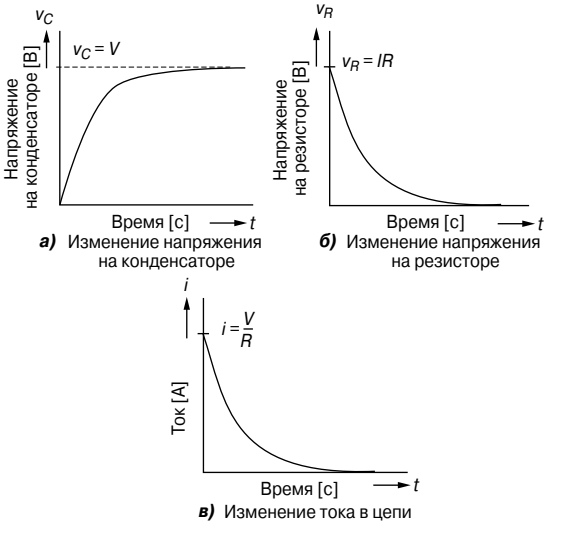

На **Рис. 57.2** показаны кривые, иллюстрирующие изменение υ_C, υ_R и i в зависимости от времени.

Кривую, иллюстрирующую изменение υ_C со временем, называют *экспонентой роста*, а график — характеристикой «напряжение на конденсаторе/время».

Кривые зависимости υ_R и i от времени называют *экспонентой затухания*, а графики — соответственно характеристикой «напряжение на резисторе/время» и характеристикой «ток резистора/ время».

а) Изменение напряжения на конденсаторе

б) Изменение напряжения на резисторе

в) Изменение тока в цепи

Рис. 57.2

(Слово «экспонента» говорит о том, что форма кривой может быть выражена математически с помощью уравнения, содержащего основание натуральных логарифмов (число *e*), как это будет показано далее.)

Постоянная времени для *R-C* цепи

Ниже приведено определение *постоянной времени* .

> ***Постоянная времени — это время, затраченное изменяющимся процессом на то, чтобы прийти в конечное состояние, если поддерживается первоначальная скорость изменения.***

Для последовательной *R-C* цепи *постоянная времени*

$$\boxed{\tau = RC}$$

Кривые переходного процесса *R-C* цепи

Существует два основных метода графического изображения кривой переходного процесса.

- *Метод касательных* (этот метод приводится ниже в качестве примера).

- *Метод трёх точек и первоначального наклона*, который основывается на следующих свойствах экспоненциальной кривой переходного процесса:

✓ для кривой роста значение изменяющейся величины в момент времени, равный постоянной времени, равно 0.632 от его установившегося значения (как правило, берётся 63% от установившегося значения); в момент времени, равный постоянной времени, умноженной на два с половиной, равно 0.918 от его установившегося значения (как правило, берётся 92%) и в момент времени, равный постоянной времени, умноженной на пять, равно его установившемуся значению;

✓ для кривой спада значение переходного процесса в момент времени, равный постоянной времени, равно 0.368 от его первоначального значения (как правило, берётся 37%); в момент времени, равный постоянной времени, умноженной на два с половиной, равно 0.082 от его первоначального значения (как правило, берётся 8%) и в момент времени, равный постоянной времени, умноженной на пять, равно нулю.

Кривая переходного процесса, показанная на **Рис. 57.2**, имеет математическое выражение, полученное с помощью решений разных уравнений, характеризующих работу цепи. Ниже приведены уравнения, характеризующие переменные процессы во время разрядки конденсатора в последовательной *R-C* цепи.
Рост напряжения на конденсаторе

$$\boxed{\upsilon_C = V(1 - e^{-t/RC}) = V(1 - e^{-t/\tau})}$$

Спад напряжения на резисторе

$$\boxed{\upsilon_R = Ve^{-t/RC} = Ve^{-t/\tau}}$$

Спад тока

$$\boxed{i = Ie^{-t/RC} = Ie^{-t/\tau}}$$

Например, разряженный конденсатор ёмкостью 15 мкФ последовательно соединён с резистором 47 кОм через источник постоянного напряжения 120 В. Тогда постоянная времени

$$\tau = CR = 15 \text{ мкФ} \times 47 \text{ кОм} =$$
$$= 15 \times 10^{-6} \times 47 \times 10^{3} = \mathbf{0.705\ с}.$$

Установившееся значение величины $\upsilon_C = V$, то есть $\upsilon_C = 120$ В.

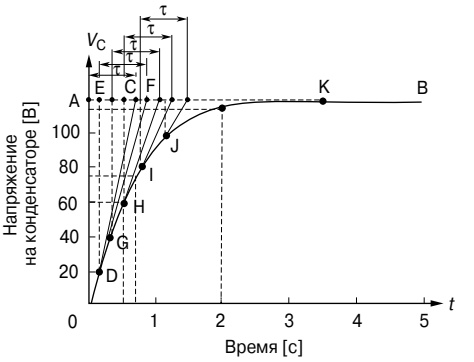

Рис. 57.3

На **Рис. 57.3** видно, что на горизонтальной оси помещается, как минимум, пять значений постоянной времени, то есть 5×0.705, или примерно 3.5 секунды.

Масштаб вертикальной оси позволяет охватить весь диапазон изменения напряжения на конденсаторе, то есть от 0 до 120 В. Пунктирная линия AB соответствует окончательному значению υ_C. Точка C отмеряется на прямой AB так, чтобы AC было равно 1τ, то есть AC = 0.705 с.

Строим прямую OC. Полагая, что для точного построения кривой необходимо около пяти промежуточных точек, на отрезке OC откладываем точку D в соответствии с υ_C, равной примерно 20 В. DE проводим вертикально. EF строим так, чтобы соответствовать 1τ, то есть, EF = 0.705 с. Соединяя точки D и F, получаем прямую. Такова процедура построения кривой, включающая:

- построение вертикальной прямой через выбранные точки;
- построение горизонтальной прямой, соответствующей 1τ при установившемся значении;
- соединение первой и последующих точек.

Процедура повторяется для значений υ_C, равных 40, 60, 80 и 100 В (при этом получаются точки G, H, I и J).

Напряжение на конденсаторе достигает своего установившегося значения 120 В после периода, равного пяти постоянным времени, что отражено точкой K на графике. Соединив точки O, D, G, H, I, J и K дугой, мы получаем экспоненциальную кривую роста напряжения на конденсаторе.

Судя по графику, значение напряжения на конденсаторе в момент времени, равный постоянной времени, равно примерно **74 В**. Характеристикой всех экспоненциальных кривых роста является то, что после момента времени, равного постоянной времени, значение переходного процесса равно 0.632 от его устано-

вившегося значения. В данном примере это $0.632 \times 120 = 75.84$ В. Также из графика видно, что, когда t равно двум секундам, υ_C равняется примерно 115 В. Это значение можно проверить, используя уравнение

$$\upsilon_C = V(1 - e^{-t/\tau}),$$

где $V = 120$ В,
$\tau = 0.705$ с,
$t = 2$ с.

Подставив значения в уравнение, получаем $\upsilon_C = 112.97$ В.

Определить время, когда υ_C достигает значения половины своего окончательного значения, можно по графику, и это время приближённо равно 0.5 с. Это значение также можно проверить с помощью формулы

$$\upsilon_C = V(1 - e^{-t/\tau}),$$

где $V = 120$ В,
$\upsilon_C = 60$ В,
$\tau = 0.705$ с.

После вычислений следует, что

$$t = 0.489 \text{ с}.$$

Разрядка конденсатора

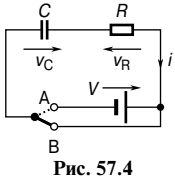

Рис. 57.4

Когда конденсатор заряжен (то есть переключатель находится в положении А (**Рис. 57.4**)), а затем переключатель перемещают в положение В, электроны, накопленные в конденсаторе, непродолжительное время обеспечивают наличие тока в контуре.

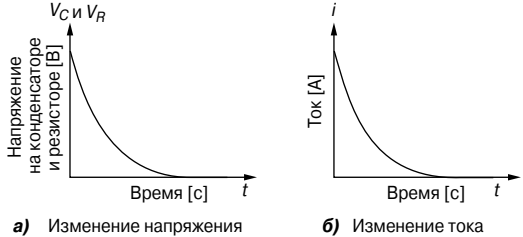

Изначально, в момент переключения из А в В, напряжение на конденсаторе υ_C уравновешивается равным и противоположным напряжением $\upsilon_R = iR$. Так как в первый момент $\upsilon_C = \upsilon_R = V$, то $i = I = V/R$. После окончания переходного процесса, применяя закон Кирхгофа о напряжении к ситуации на **Рис. 52.4**, получаем $\upsilon_C = \upsilon_R = 0$. Кривые переходного процесса, характеризующие напряжение и ток, показаны на **Рис. 57.5**.

а) Изменение напряжения на конденсаторе и резисторе

б) Изменение тока

Рис. 57.5

Ниже приведены уравнения, характеризующие переходные процессы во время разрядки конденсатора в последовательной *R*-*C* цепи.

Спад напряжения

$$\boxed{\upsilon_C = \upsilon_R = Ve^{-t/RC} = Ve^{-t/\tau}}$$

Спад тока

$$\boxed{i = Ie^{-t/RC} = Ie^{-t/\tau}}$$

Например, конденсатор, заряженный до 100 В, разряжается через резистор 50 кОм. Постоянная времени цепи равна 0.8 с. Определим время, за которое напряжение на конденсаторе упадёт до 20 В.

Зная, что $\tau = RC$, определим ёмкость конденсатора

$$C = \frac{\tau}{R} = \frac{0.8}{50 \times 10^3} = 16 \text{ мкФ}.$$

Время, необходимое для того, чтобы напряжение на конденсаторе упало до 20 В, определим из формулы

$$\upsilon_C = Ve^{-t/\tau}.$$

Подставляя значения υ_C и τ, имеем

$$20 = 100e^{-t/0.8}, \text{ или}$$

$$\frac{1}{5} = e^{-t/0.8}.$$

Следовательно,

$$e^{t/0.8} = 5,$$

и после логарифмирования получаем

$$\frac{t}{0.8} = \ln 5,$$

откуда

$$t = 0.8 \ln 5 = \mathbf{1.29\ с}.$$

Когда конденсатор (в том числе и находящийся в составе электрической схемы) отключают от источника питания, он может быть по-прежнему заряжен и сохранять этот заряд продолжительное время. Поэтому необходимо принять меры предосторожности, чтобы гарантировать, что конденсатор автомати-

чески разрядится после того, как источник питания отключен. Это делается присоединением к выводам конденсатора резистора с высоким сопротивлением.

В цепи постоянного тока конденсатор блокирует ток всегда, кроме моментов, когда изменяется приложенное к нему напряжение.

Рост силы тока в L-R цепи

1.

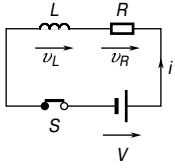

Рис. 57.6

На **Рис. 57.6** показана принципиальная схема последовательной L-R цепи. Когда выключатель S замыкает цепь, то по закону Кирхгофа для напряжения справедливо соотношение

$$V = \upsilon_L + \upsilon_R. \qquad (3)$$

2. Напряжение гальванической батареи V постоянно. Напряжение на катушке индуктивности — это индуцированное напряжение, то есть

$$\upsilon_L = L \times \frac{\text{изменение тока}}{\text{интервал времени}} = L\frac{di}{dt}.$$

Падение напряжения на резисторе υ_R определяется произведением iR. Отсюда в любой момент справедливо соотношение

$$V = L\frac{di}{dt} + iR. \qquad (4)$$

3. В момент замыкания выключателя скорость изменения тока такова, что он индуцирует в индуктивности ЭДС, равную и противоположную по знаку V, отсюда

$$V = \upsilon_L + 0,$$

то есть

$$\upsilon_L = V.$$

Так как $\upsilon_L = V$, то из уравнения (3) получаем, что

$$\upsilon_R = 0 \qquad \text{и} \qquad i = 0.$$

4. Спустя некоторое время после замыкания выключателя S, в момент t_1, начинает течь ток i_1. Это происходит потому, что изначально есть какое-то изменение силы тока, что в результате приводит к падению напряжения i_1R на резисторе. Так как

V (константа) $= \upsilon_L + \upsilon_R$, индуцируемая ЭДС уменьшается, и уравнение (4) принимает вид

$$V = L\frac{di}{dt} + i_1 R\,.$$

5. Спустя немного времени предположим, что в момент t_2, после замыкания выключателя S, ток равен i_2, и падение напряжения на резисторе увеличивается до i_2R. Так как υ_R растёт, то υ_L уменьшается.

6. Наконец, спустя несколько секунд после замыкания выключателя S ток полностью определяется сопротивлением резистора R, скорость изменения его становится равной нулю, следовательно, υ_L тоже равняется нулю. Отсюда $V = iR$. В таких условиях ток установившегося режима обычно обозначают буквой I. Следовательно, в стационарных условиях

$$I = \frac{V}{R}, \qquad \upsilon_R = IR, \qquad \upsilon_L = 0.$$

7.

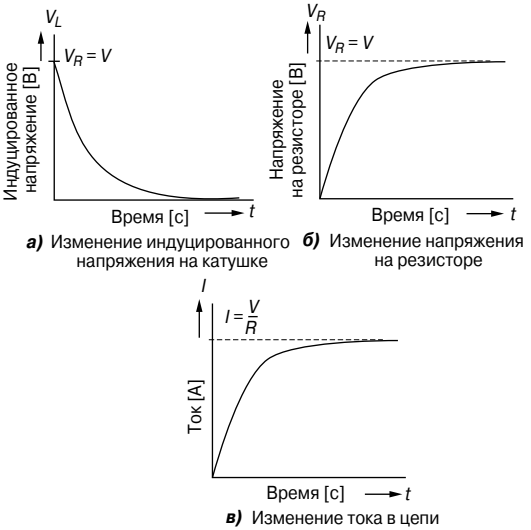

На **Рис. 57.7** показаны кривые, отображающие изменения υ_L, υ_R и i в зависимости от времени.

а) Изменение индуцированного напряжения на катушке ***б)*** Изменение напряжения на резисторе

в) Изменение тока в цепи

Рис. 57.7

Они показывают, что υ_L в первый момент принимает максимальное значение (то есть равное V), а затем по экспоненте падает до нуля, в то время как υ_R и i растут по экспоненциальному закону от нуля до их установившихся значений V и $I = \frac{V}{R}$ соответственно.

Постоянная времени L-R цепи

Постоянная времени последовательной L-R цепи определяется тем же способом, что и постоянная времени последовательной C-R цепи, то есть

$$\boxed{\tau = \frac{L}{R}}$$

Кривые переходного процесса L-R цепи

Кривые переходного процесса, отображающие характеристики «индуцированное напряжение/время», «напряжение на резисторе/время» и «ток/время», могут изображаться графически, как это было показано ранее. У всех кривых на **Рис. 57.7** есть свои математические выражения, приведённые ниже.
Спад индуцированного напряжения

$$\boxed{\upsilon_L = Ve^{-Rt/L} = Ve^{-t/\tau}}$$

Рост напряжения на резисторе

$$\boxed{\upsilon_R = V(1 - e^{-Rt/L}) = V(1 - e^{-t/\tau})}$$

Рост силы тока

$$\boxed{i = Ie^{-Rt/L} = Ie^{-t/\tau}}$$

Например, индуктивность реле 100 мГн, а сопротивление 20 Ом. Реле соединено с источником постоянного тока 60 В. Тогда постоянная времени

$$\tau = \frac{L}{R} = \frac{100 \times 10^{-3}}{20} = 5 \text{ мс};$$

окончательное значение тока

$$I = \frac{V}{R} = \frac{60}{20} = 3 \text{ А}.$$

Построим график переходного процесса «ток реле/время».

1. На горизонтальной оси должна помещаться, как минимум, постоянная времени, увеличенная в 5 раз, то есть 25 мс, а на вертикальной оси — 3 А.

2.

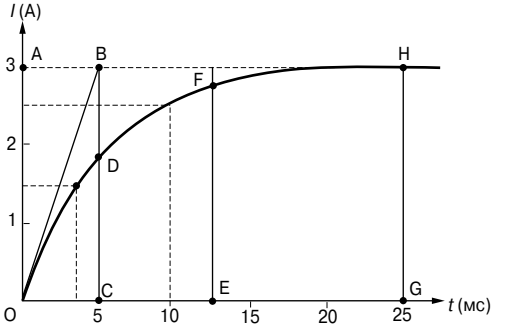

Рис. 57.8

На **Рис. 57.8** начальный наклон кривой формируется за счёт построения отрезка АВ, равного одной постоянной времени (то есть 5 мс) и последующего соединения точки О с точкой В.

3. В момент времени, равный одной постоянной времени, CD равно $0.632 \times I = 0.632 \times 3 = 1.896$ А;

в момент времени, равный 2.5 постоянным времени, EF равно $0.918 \times I = 0.918 \times 3 = 2.754$ А;

в момент времени, равный 5 постоянным времени, GH равно $I = 3$ А.

4. Через точки O, D, F и H проводится плавная кривая, которая и характеризует зависимость тока от времени.

Сравним результаты, полученные из построенного графика, с расчётом по формуле.

Из характеристики **Рис. 57.8** получаем, что при $t = 2\tau$ ток $i \approx$ **2.6 А**. Если провести расчёт, исходя из формулы

$$i = I\,(1 - e^{-t/\tau}),$$

где $I = 3$ А,

$t = 2\tau$,

то в результате получим, что $i =$ **2.59 А**.

Когда ток равен 1.5 А, по тому же графику получим, что ток достигнет этой величины приблизительно через 3.6 мс (см. пунктирную линию).

Если вновь провести расчёт, используя формулу

$$i = I\,(1 - e^{-t/\tau}),$$

где $i = 1.5$ А,

$I = 3$ А,

$\tau = 5$ мс,

то в результате получим, что $t = 3.466$ мс.

Спад тока в L-R цепи

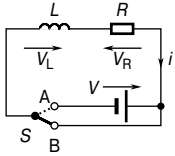

Рис. 57.9

Когда последовательную L-R цепь замыкают с источником постоянного тока, как показано на **Рис. 57.9**, с помощью переключателя S, устанавливая его в положение A, ток $I = \dfrac{V}{R}$ течёт

спустя короткий интервал времени, создавая магнитное поле ($\Phi \sim I$), связанное с катушкой индуктивности.

Когда S переключается в положение B, ток уменьшается, вызывая снижение напряжённости магнитного поля. Возникает потокосцепление, генерирующее напряжение v_L, равное $L\dfrac{di}{dt}$. По закону Ленца это напряжение заставляет ток i течь по цепи, при этом его величина ограничивается сопротивлением резистора R.

Следовательно, $\upsilon_L = \upsilon_R$.

Ток по экспоненте спадает до нуля, и, так как υ_R пропорционально текущему току, υ_R спадает по экспоненте до нуля.

Так как $\upsilon_L = \upsilon_R$, υ_L также спадает по экспоненте до нуля.

Кривые, характеризующие эти переходные процессы, схожи с теми, что показаны на **Рис. 57.5**. Ниже приведены уравнения, характеризующие спад напряжения и тока.

Спад напряжения

$$\boxed{\upsilon_L = \upsilon_R = Ve^{-Rt/L} = Ve^{-t/\tau}}$$

Спад тока

$$\boxed{i = Ie^{-Rt/L} = Ie^{-t/\tau}}$$

Например, катушка с индуктивностью 6 Гн и сопротивлением R последовательно соединена с резистором 10 Ом и источником постоянного тока 120 В. Постоянная времени цепи равна 300 мс. Когда достигаются условия стационарного состояния, источник питания заменяют на цепь короткого замыкания. Определим ток в цепи через 1 с.

Постоянная времени этой цепи

$$\tau = \frac{\text{индуктивное сопротивление цепи}}{\text{общее сопротивление цепи}} = \frac{L}{R+10},$$

откуда

$$R = \frac{L}{\tau} - 10 = \frac{6}{0.3} - 10 = 10 \text{ Ом}.$$

Ток установившегося режима

$$I = \frac{V}{R} = \frac{120}{10+10} = 6 \text{ А}.$$

Ток переходного процесса через 1 с

$$i = Ie^{-t/\tau} = 6e^{-1/0.3} = 6 \times 0.03567 = \mathbf{0.214\ А}.$$

Время, затраченное на то, чтобы ток упал, допустим, до 10% от его первоначального значения, определяется следующей последовательностью действий.

10% от первоначального значения тока составляет

$$\frac{10}{100} \times 6 = 0.6 \text{ А}.$$

Используя уравнение $\boldsymbol{i} = Ie^{-t/\tau}$, получаем

$$0.6 = 6e^{-1/0.3},$$

откуда

$$e^{t/0.3} = \frac{6}{0.6} = 10 .$$

Логарифмируя левую и правую части этого уравнения, получим

$$\frac{t}{0.3} = \ln 10 ,$$

откуда

$$t = 0.3 \ln 10 = \mathbf{0.691\ с}.$$

Переключаемые индуктивные цепи

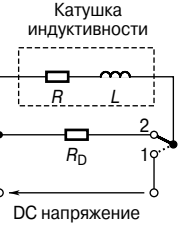

Рис. 57.10

Накопленная в магнитном поле катушки индуктивности энергия существует потому, что изменяющийся ток обеспечивает наличие магнитного поля. Когда источник постоянного тока отключают, ток быстро падает и магнитное поле резко исчезает, вызывая большую индуцируемую ЭДС, из-за которой либо образуется электрическая дуга между контактами переключателя, либо пробой изоляции между соседними витками катушки. Большая индуцированная ЭДС действует по направлению, которое стремится сохранить ток, то есть в том же направлении, что и приложенное ранее напряжение. Тем самым энергия магнитного поля поддерживает дугу, помогая питающему напряжению, что может повредить переключатель. Для того чтобы уменьшить ЭДС, переключатель, отключив источник напряжения, соединяет катушку индуктивности с разрядным резистором R_D, как это показано на **Рис. 57.10**.

Энергия магнитного поля рассеивается, так как удаётся избежать дуги на контактах переключателя и разогрева резисторов R_D и R.

Влияние постоянной времени на сигнал прямоугольной формы

Интегрирующая цепь

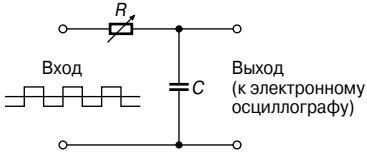

Рис. 57.11

Изменяя либо величину ёмкости конденсатора C, либо сопротивление резистора R в последовательной R-C цепи, можно изменять постоянную времени цепи ($\tau = CR$). Если на R-C цепь поступает сигнал прямоугольной формы, изменяющийся от $+E$ до $-E$, как показано на **Рис. 57.11**, напряжение на выходе конденсатора будет иметь разную форму в зависимости от значения сопротивления R.

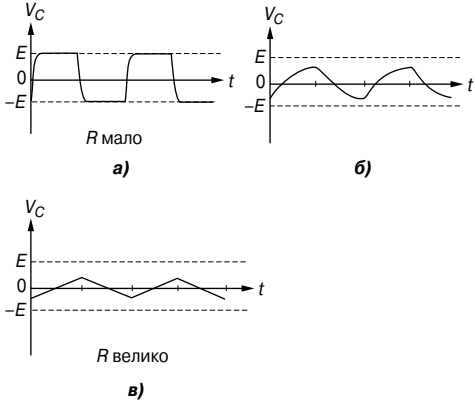

Рис. 57.12

Когда сопротивление R мало, $\tau = RC$ также мало и форма выходного напряжения будет такой, как показано на **Рис. 57.12а.**

По мере того как сопротивление R увеличивается, форма выходного напряжения меняется до состояния, показанного на **Рис. 57.12б**. Когда сопротивление R большое, форма напряжения такова, как это показано на **Рис. 57.12в**. Такая цепь называется *интегрирующей цепью*.

Дифференцирующая цепь

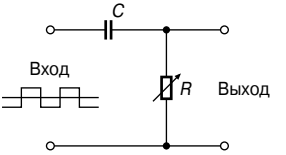

Рис. 57.13

Если сигнал прямоугольной формы, изменяющийся от $+E$ до $-E$, поступает к последовательной R-C цепи и на резисторе можно наблюдать изменение напряжения, как это показано на **Рис. 57.13**, то при изменении сопротивления R форма напряжения на выходе будет изменяться, так как с изменением сопротивления изменяется постоянная времени ($\tau = RC$).

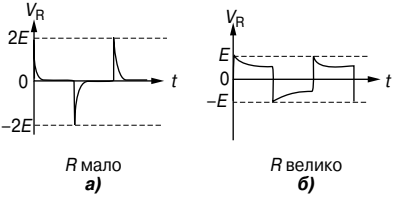

Рис. 57.14

Когда сопротивление R мало, форма сигнала такая, как показано на **Рис. 57.14а,** при этом напряжение на резисторе R быстро спадает благодаря очень быстро разряжающемуся конденсатору.

Так как изменение напряжения на конденсаторе колеблется от $+E$ до $-E$, изменение тока разрядки равно $2E/R$, в результате чего возникает изменение напряжения на резисторе — $2E$. Такую цепь называют *дифференцирующей цепью*. Когда сопротивление R велико, форма сигнала будет такой, как показано на **Рис. 57.14б**.

58. ОПЕРАЦИОННЫЕ УСИЛИТЕЛИ

Введение

Изначально *операционные усилители* (ОУ) выполнялись из дискретных элементов и разрабатывались для решения математических уравнений электронным способом, выполняя такие операции, как сложение и деление в аналоговых вычислительных машинах. В настоящее время ОУ выпускаются в виде интегральных схем (ИС) и в таком виде находят широкое применение. Одним из основных видов применения является использование их в качестве усилителей напряжения постоянного и переменного тока с высоким коэффициентом усиления.

К основным свойствам такого усилителя относятся:

- очень высокий коэффициент усиления по напряжению при разомкнутой цепи обратной связи, равный примерно 10^5 для постоянного тока и низкочастотного переменного тока, однако уменьшающийся с увеличением частоты;
- очень высокий входной импеданс, как правило, равный от 10^6 до 10^{12} Ом, что позволяет при малом выходном токе подключённого прибора или питающей цепи иметь входное напряжение на ОУ с малыми потерями;
- очень низкий выходной импеданс (около 100 Ом), что позволяет почти без потерь передавать выходное напряжение любой нагрузке, превышающей несколько килоом.

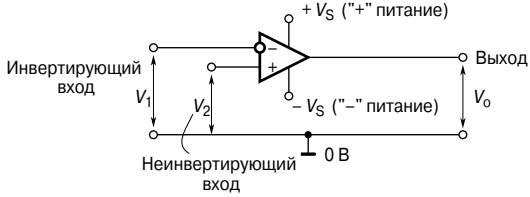

Рис. 58.1

На **Рис. 58.1** показано символьное обозначение операционного усилителя. У него один выход V_o и два входа; *инвертирующий вход* V_1 отмечен знаком «–», а *неинвертирующий вход* V_2 — знаком «+».

Операции, выполняемые операционным усилителем, больше годятся для парно сбалансированного источника питания $\pm V_S$ (то есть $+V_S$, 0, $-V_S$); центральная точка источника питания, то есть 0 В, общая для входной и выходной цепей и принимается за уровень опорного напряжения. Соединения источника питания на принципиальной схеме обычно не показываются.

Операционный усилитель, как правило, является *дифференциальным усилителем* напряжения, то есть он усиливает разность между входными напряжениями V_1 и V_2. Возможны три ситуации:

если $V_2 > V_1$, то V_o положительно;

если $V_2 < V_1$, то V_o отрицательно;

если $V_1 = V_2$, то V_o равно нулю.

В общем случае

$$V_o = A_o (V_2 - V_1)$$

или

$$A_o = \frac{V_o}{V_2 - V_1}, \qquad (1)$$

где A_o — коэффициент усиления по напряжению при разомкнутой цепи обратной связи.

Например, если коэффициент усиления по напряжению у дифференциального усилителя равен 120, а входные сигналы равны 2.45 и 2.35 В, то выходное напряжение
$V_o = A_o (V_2 - V_1) = 120(2.45 - 2.35) = (120)(0.1) =$ **12 В**.

Передаточная характеристика

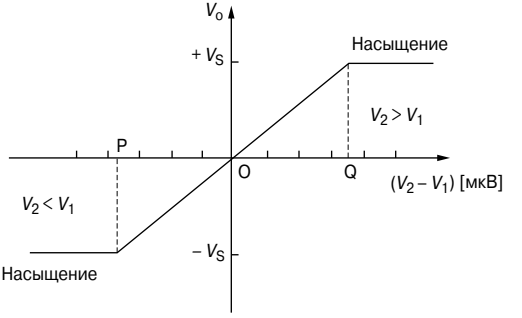

Рис. 58.2

На **Рис. 58.2** показана типичная выходная характеристика, иллюстрирующая, как выходное напряжение V_o зависит от разности входных сигналов $(V_2 - V_1)$.

На **Рис. 58.2** видно, что только в очень малом входном диапазоне POQ напряжение на выходе прямо пропорционально напряжению на входе; именно в этом диапазоне характеристика операционного усилителя линейна, и на выходе усилителя наблюдаются минимальные искажения. Входные сигналы вне линейной зоны имеют насыщение, и поэтому выходной сигнал близок к своему максимальному значению, то есть $+V_S$ или $-V_S$. Ограниченный линейный характер возникает из-за очень высокого коэффициента усиления по напряжению A_o, и, чем выше коэффициент, тем больше это ограничение.

Отрицательная обратная связь

Операционные усилители почти всегда используют *отрицательную обратную связь* (ООС), получаемую за счёт возвращения некоторых, или всех, выходных сигналов обратно к инвертирующему (–) входу (как будет показано на **Рис. 58.5** в следующем разделе). Обратная связь создаёт выходное напряжение, противоположное тому, откуда оно было взято. Это уменьшает новый выходной сигнал усилителя, и полученный в результате коэффициент усиления по напряжению A становится меньше, чем коэффициент усиления по напряжению A_o. Однако в результате введения ООС ко входу можно приложить напряжение более широкого диапазона. Пока $A_o >> A$, отрицательная обратная связь даёт:

- постоянный и предсказуемый коэффициент усиления по напряжению A;
- уменьшенное искажение выходного сигнала;
- лучший частотный отклик.

Преимущества использования отрицательной обратной связи перевешивают сопровождающие потери коэффициента усиления, который легко увеличить за счёт использования двух или более каскадов операционных усилителей.

Ширина полосы частот

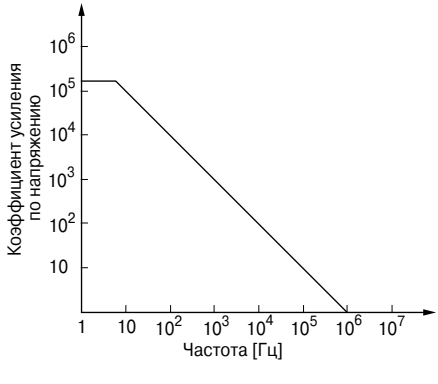

Рис. 58.3

У операционного усилителя коэффициент усиления по напряжению при разомкнутой цепи обратной связи не является постоянной величиной на всех без исключения частотах; из-за ёмкостных эффектов на высоких частотах он падает. На **Рис. 58.3** показана зависимость коэффициента усиления от полосы частот для 741 операционного усилителя.

На частотах ниже 10 Гц коэффициент неизменен, но на более высоких частотах он падает с постоянной скоростью, равной 6 дБ на октаву (эквивалентно скорости 20 дБ на декаду), до 0 дБ.

Произведение коэффициента усиления и ширины полосы для любого усилителя равно коэффициенту усиления линейного напряжения, умноженному на ширину полосы при этом коэффициенте. Значение частоты, при которой коэффициент усиления по напряжению падает до единицы, называется *переходной частотой* f_T.

$$f_T = \text{коэффициент усиления по напряжению с обратной связью} \times \times \text{ширина полосы частот.} \quad (2)$$

На **Рис. 58.3** $f_T = 10^6$ Гц, или 1 МГц; коэффициент 20 дБ (то есть 20 lg10) даёт ширину полосы 100 кГц, в то время как коэффициент 80 дБ (то есть 20 $\lg 10^4$) ограничивает ширину полосы до 100 Гц.

Некоторые параметры ОУ

Входной ток

Входной ток I_B — это среднее значение входных токов инвертирующего и неинвертирующего входов при выходном напряжении, равном 0 В. Типовая величина входного тока операционного усилителя 741 составляет около 80 нА (то есть, 80×10^{-9} А).

Входной ток смещения вызывает падение напряжения на импедансе эквивалентного источника.

Разность входных токов

Разность входных токов I_{os} операционного усилителя — это разность между двумя входными токами при нуле вольт на выходе. В 741 операционном усилителе типовое значение I_{os} — 20 нА.

Входное напряжение смещения

В идеальном операционном усилителе при нуле на обоих входах должен быть и нулевой выход. Из-за нарушения равновесия внутри усилителя это не всегда бывает именно так, и поэтому на выходе присутствует небольшое напряжение. Этот эффект можно исключить, если к усилителю приложить небольшое напряжение смещения V_{os}. В усилителе 741 V_{os} типовое значение напряжения смещения равно 1 мВ.

Коэффициент ослабления синфазного сигнала

Выходное напряжение операционного усилителя пропорционально разности напряжений, приложенных к двум его входам. В идеале, когда два напряжения равны, выходное напряже-

ние должно быть равно нулю. Сигнал, приложенный к обоим входам, называется *синфазным сигналом*, и, как правило, это нежелательное шумовое напряжение. Способность усилителя подавлять синфазные сигналы выражается через *коэффициент ослабления синфазного сигнала (КОСС)*, который определяется соотношением

$$\text{КОСС} = 20\lg\frac{\text{дифф. коэфф. усиления по напряжению}}{\text{коэфф. усиления синфазного сигнала}}. \quad (3)$$

Для усилителя 741 типовое значение КОСС — 90 дБ.

Коэффициент усиления синфазного сигнала A_{com} определяется соотношением

$$\boxed{A_{com} = \frac{V_o}{V_{com}}} \quad (4)$$

где V_{com} — синфазный входной сигнал.

Например, если коэффициент усиления дифференциального усилителя по напряжению равен 120, а синфазный входной сигнал 3.0 В для обоих входов, и в результате сигнал на выходе равен 24 мВ, то коэффициент усиления синфазного сигнала равен

$$A_{com} = \frac{V_o}{V_{com}} = \frac{24\times10^{-3}}{3.0} = 8\times10^{-3} = \mathbf{0.008},$$

а коэффициент ослабления синфазного сигнала равен

$$\text{КОСС} = 20\lg\left(\frac{120}{0.008}\right) = 20\lg 15\,000 = \mathbf{83.52\ дБ}.$$

Скорость нарастания выходного напряжения

Скорость нарастания выходного напряжения — это максимальная скорость изменения выходного напряжения при воздействии входного ступенчатого сигнала.

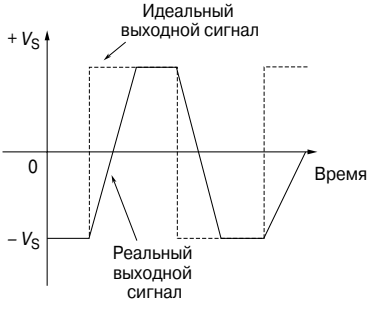

Рис. 58.4

На **Рис. 58.4** показан эффект нарастания, являющийся причиной более низкой скорости изменения выходного напряжения по сравнению с входным.

В результате низкой скорости выходной сигнал — это искажённый входной сигнал. Типовое значение максимальной скорости нарастания выходного напряжения — 0.5 В/мкс.

ОУ в качестве инвертирующего усилителя

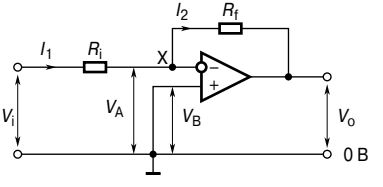

Рис. 58.5

Основная электрическая схема *инвертирующего усилителя* с использованием операционного усилителя показана на **Рис. 58.5**, где входное напряжение V_i (входной сигнал может быть как переменным, так и постоянным), которое надо уси-

лить, прикладывается через резистор R_i к инвертирующему (–) входу; следовательно, выходное напряжение V_o находится в противофазе с входным.

На неинвертирующем (+) входе сохраняется 0 В. Отрицательная обратная связь обеспечивается резистором цепи обратной связи R_f, возвращающим обратно на инвертирующий вход определённую часть выходного напряжения (индекс i от англ. inverting — инвертирующий, индекс f — от feedback — обратная связь. — *Прим. переводчика*).

Коэффициент усиления

В *идеальном операционном усилителе* сделано два допущения, а именно:

- каждый вход получает нулевой ток от источника сигнала, то есть их входной импеданс бесконечен;
- оба входа имеют одинаковый потенциал, если операционный усилитель находится не в режиме насыщения, то есть $V_A = V_B$ на **Рис. 58.5**.

На **Рис. 58.5** $V_B = 0$, отсюда $V_A = 0$, а точку X называют точкой с заземлённым потенциалом. Следовательно,

$$I_1 = \frac{V_i - 0}{R_i} \text{ и } I_2 = \frac{0 - V_o}{R_f}.$$

Однако из первого допущения следует, что (1) $I_1 = I_2$.

Следовательно, $\frac{V_i}{R_i} = -\frac{V_o}{R_f}$,

знак минус показывает, что V_o отрицательно, когда V_i положительно, и наоборот.

Коэффициент усиления при замкнутой цепи обратной связи равен

$$A = \frac{V_o}{V_i} = -\frac{R_f}{R_i}. \qquad (5)$$

Это соотношение показывает, что коэффициент усиления зависит только от двух резисторов, которые могут быть подобраны с требуемой точностью, а не от характеристик операционного усилителя, которые могут отличаться у разных образцов.

Например, если $R_i = 10$ кОм и $R_f = 100$ кОм, то коэффициент усиления при замкнутой цепи обратной связи

$$A = -\frac{R_f}{R_i} = \frac{-100 \times 10^3}{10 \times 10^3} = -10.$$

Следовательно, входное напряжение 10 мВ вызовет изменение напряжения на выходе, равное 1 В.

Входной импеданс

Так как точка X — это точка с заземлённым потенциалом (то есть её потенциал равен 0 В), можно считать, что резистор R_i подсоединён между инвертирующим (–) выводом и 0 В. Следовательно, *входной импеданс* цепи — это резистор R_i, параллельно соединённый с гораздо бо́льшим входным импедансом операционного усилителя, то есть фактически он равен R_i. Поэтому управлять входным импедансом цепи можно просто заменой резистора R_i.

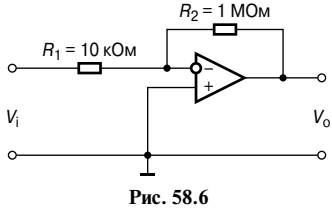

Рис. 58.6

Например, операционный усилитель, показанный на **Рис. 58.6**, при 20°C имеет входной ток смещения 100 нА.

Следовательно, в соответствии с уравнением (5) имеем коэффициент усиления по напряжению

$$A = \frac{-R_f}{R_i} = \frac{-1 \times 10^6}{10 \times 10^3} = -100.$$

Входной ток смещения I_B вызывает падение напряжения на эквивалентном импедансе источника, видимое как вход усилителя. В этом случае R_i и R_f соединены параллельно. Отсюда напряжение смещения V_{os} на входе из-за входного тока смещения I_B 100 нА равно

$$V_{os} = I_B\left(\frac{R_i R_f}{R_i + R_f}\right) = (100 \times 10^{-9})\left(\frac{10 \times 10^3 \times 1 \times 10^6}{(10 \times 10^3) + (1 \times 10^6)}\right) =$$

$$= (10^{-7})(9.9 \times 10^3) = 9.9 \times 10^{-4} = \mathbf{0.99\ мВ}.$$

Влияние входного тока смещения можно свести к минимуму, если убедиться, что оба входа «видят» одно и то же сопротивление. Это значит, что между неинвертирующим (+) входом и землёй надо поместить сопротивление 9.9 кОм, как показано на **Рис. 58.6**.

ОУ в качестве неинвертирующего усилителя

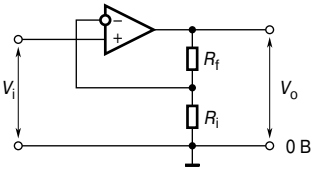

Рис. 58.7

Основная электрическая схема *неинвертирующего усилителя* с использованием операционного усилителя показана на **Рис. 58.7**, где входное напряжение V_i (входной сигнал может быть как переменным, так и постоянным) приложено к неинвертирующему (+) входу операционного усилителя.

В результате на выходе появляется выходное напряжение V_o, которое находится в одной фазе с входным напряжением. Отрицательная обратная связь возникает за счёт того, что часть напряжения V_o на резисторе R_i делителя напряжения, образованного резисторами R_f и R_i, поступает обратно на инвертирующий (−) выход.

Коэффициент усиления

Допустим, что коэффициент обратной связи в случае, показанном на **Рис. 58.7**, равен $\beta = \dfrac{R_i}{R_i + R_f}$.

Можно показать, что для усилителя с коэффициентом усиления при разомкнутой цепи обратной связи A_o коэффициент уси-

ления по напряжению при замкнутой цепи обратной связи равен $A = \dfrac{A_o}{1 + \beta A_o}$.

Для обычного операционного усилителя $A_o = 10^5$, следовательно, βA_o много больше 1, и приведённое выше выражение приближается к

$$\boxed{A = \frac{A_o}{\beta A_o} = \frac{1}{\beta}} \qquad (6)$$

или к

$$\boxed{A = \frac{V_o}{V_i} = \frac{R_i + R_f}{R_i} = 1 + \frac{R_f}{R_i}} \qquad (7)$$

Например, если $R_i = 10$ кОм, а $R_f = 100$ кОм, тогда

$$A = 1 + \frac{100 \times 10^3}{10 \times 10^3} = 1 + 10 = 11 .$$

Снова, как и в случае с инвертирующим усилителем, коэффициент усиления зависит только от величины резисторов R_i и R_f и не зависит от коэффициента усиления при разомкнутой цепи обратной связи A_o.

Входной импеданс

Так как на неинвертирующем (+) выходе нет точки с заземлённым потенциалом, входной импеданс намного больше (обычно 50 МОм) чем входной импеданс инвертирующего усилителя. Также на него не влияет изменение коэффициента усиления за счёт изменения R_f и/или R_i. Эта схема с неинвертирующим усилителем даёт хорошее совпадение, когда входной сигнал подаётся источником с высоким импедансом.

ОУ в качестве повторителя напряжения

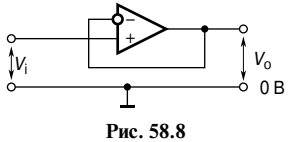

Рис. 58.8

Повторитель напряжения — это особый случай неинвертирующего усилителя, в котором при непосредственном соединении выхода с инвертирующим (–) выходом устанавливается 100%-ная отрицательная обратная связь, как это показано на **Рис. 58.8**.

Следовательно, R_f на **Рис. 58.7** равно нулю, а R_i «бесконечно» велико.

Из уравнения (6) следует, что $A = \frac{1}{\beta}$ (когда A_o очень велико).

Так как на схеме **Рис. 58.8** все сигналы с выходов передаются обратно на вход, то $\beta = 1$, а $A \approx 1$.

Значит, коэффициент усиления по напряжению почти равен 1, а $V_o = V_i$ с точностью до нескольких милливольт.

Электрическую схему, показанную на **Рис. 58.8**, называют повторителем напряжения, так как (как и в случае с её эквивалентом — эмиттерным повторителем на транзисторе) V_o повторяет V_i. У этой схемы очень высокий входной импеданс и низкий выходной импеданс. Основное её применение — это *буферный усилитель*, который обеспечивает усиление тока, чтобы источник с большим импедансом совпадал с нагрузкой с низким импедансом.

Например, эта схема применяется в качестве входного каскада аналогового вольтметра, где нужен самый высокий из возможных импедансов, чтобы не было искажений при измерениях цепи; выходное напряжение измеряется магнитоэлектрическим измерительным прибором с подвижной катушкой, у которого относительно большой импеданс.

ОУ в качестве сумматора

Благодаря потенциальной заземлённой точке операционный усилитель можно использовать для сложения нескольких напряжений (входной сигнал может быть как переменным, так и постоянным), если его подсоединить как инвертирующий усилитель со многими входами. Такая возможность является следствием высокого коэффициента усиления по напряжению при разомкнутой цепи обратной связи A_o. Такие схемы, называемые *сумматорами*, можно применять в качестве «смесителей» в аудиосистемах, чтобы соединять выходные сигналы микрофонов, электрогитар, адаптеров и т. д. Их также используют для выполнения математических операций сложения при аналоговой обработке данных.

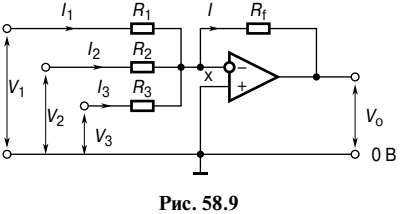

Рис. 58.9

На **Рис. 58.9** показана электрическая схема сумматора с тремя входными напряжениями — V_1 V_2 и V_3, приложенными к инвертирующему входу (–) через входные резисторы — R_1 R_2 и R_3.

Если предположить, что инвертирующий (–) вход операционного усилителя не пропускает никакого тока, а весь он проходит через R_f, тогда

$$I = I_1 + I_2 + I_3.$$

Так как X — это точка заземлённого потенциала (то есть её потенциал равен 0 В), то из этого следует, что

$$\frac{-V_o}{R_f} = \frac{V_1}{R_1} + \frac{V_2}{R_2} + \frac{V_3}{R_3}.$$

Отсюда

$$V_o = -\left(\frac{R_f}{R_1}V_1 + \frac{R_f}{R_2}V_2 + \frac{R_f}{R_3}V_3\right) = -R_f\left(\frac{V_1}{R_1} + \frac{V_2}{R_2} + \frac{V_3}{R_3}\right). \qquad (8)$$

Три входных напряжения складываются и усиливаются, если R_f больше, чем сопротивление каждого из входных резисторов; в таких случаях говорят, что возникает «взвешенное» суммирование. Иным способом входные напряжения складываются и ослабляются, если R_f меньше, чем каждое входное сопротивление.

Например, если

$$\frac{R_f}{R_1} = 4, \ \frac{R_f}{R_2} = 3, \ \frac{R_f}{R_3} = 1, \text{ а}$$

$$V_1 = V_2 = V_3 = +1 \text{ В, то}$$

$$V_o = -\left(\frac{R_f}{R_1}V_1 + \frac{R_f}{R_2}V_2 + \frac{R_f}{R_3}V_3\right) = -(4 + 3 + 1) = \mathbf{-8\ В}.$$

Если $R_1 = R_2 = R_3 = R_i$, входное напряжение равнозначно усиливается или ослабляется, и

$$V_o = \frac{R_f}{R_i}(V_1 + V_2 + V_3).$$

А если $R_i = R_f$, то

$$V_o = -(V_1 + V_2 + V_3).$$

Точка заземления называется также *точкой суммирования* усилителя. Она изолирует входы друг от друга, и каждый вход ведёт себя так, как будто остальных не существует и как будто больше никакой вход не питает другие входы, хотя все резисторы соединены на инвертирующем (–) входе.

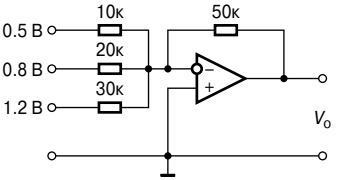

Рис. 58.10

Например, для суммирующего операционного усилителя, показанного на **Рис. 58.10**, выходное напряжение определяется выражением

$$V_o = -R_f\left(\frac{V_1}{R_1} + \frac{V_2}{R_2} + \frac{V_3}{R_3}\right) =$$

$$= -(50 \times 10^3)\left(\frac{0.5}{10 \times 10^3} + \frac{0.8}{20 \times 10^3} + \frac{1.2}{30 \times 10^3}\right) = \mathbf{-6.5\ В}.$$

ОУ в качестве компаратора напряжений

Компаратором (от лат. comparare — сравнивание) называют устройство сравнения двух сигналов для определения момента их равенства. Выходное напряжение V_o при каждом равенстве нулю разности двух сигналов изменяется от нижнего до верхнего (или наоборот) предельного значения.

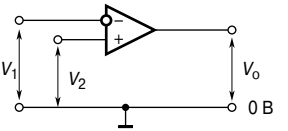

Рис. 58.11

Если оба входа операционного усилителя, показанного на **Рис. 58.11**, используются одновременно, тогда выходное напряжение, определяемое из уравнения (1), равно

$$V_o = A_o(V_2 - V_1).$$

- Когда $V_2 > V_1$, V_o положительно, а его максимальное значение является положительным напряжением питания $+V_S$, которое оно принимает, тогда

$$(V_2 - V_1) \geq \frac{V_S}{A_o}.$$

В этом случае операционный усилитель входит в насыщение.

Например, если $V_S = +9$ В, а $A_o = 10^5$, то насыщение наступает, когда $(V_2 - V_1) \geq \frac{9}{10^5}$, то есть когда V_2 превышает V_1 на 90 мкВ, а $V_o = +V_S = +9$ В.

- Когда $V_1 > V_2$, то V_o отрицательно, и наступает насыщение. Если V_1 превышает V_2 на $\frac{V_S}{A_o}$, то есть, примерно 90 мкВ в приведённом выше примере, то $V_o \approx -V_S = -9$ В.

Следовательно, небольшое изменение в $(V_2 - V_1)$ «вынуждает» V_o переключаться между примерно $+V_S$ и примерно $-V_S$ и даёт возможность операционному усилителю показывать, когда V_2 больше или меньше, чем V_1, то есть работать как *дифференциальный усилитель* и сравнивать два напряжения.

Такая схема применяется в электронном цифровом вольтметре.

Светочувствительная схема сигнализации

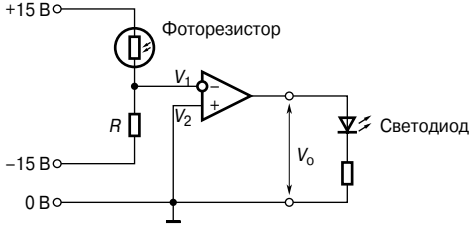

Рис. 58.12

На **Рис. 58.12** показана типичная *светочувствительная схема сигнализации*.

Резистор R и фоторезистор (ФР) образуют делитель напряжения, соединённый с источником питания +15/0/–15 В. Усилитель сравнивает напряжение V_1 на средней точке делителя, то есть на инвертирующем (–) входе, с напряжением на неинвертирующем (+) входе, то есть с V_2, который равен 0 В. В темноте сопротивление фоторезистора намного больше, чем сопротивление R, поэтому основная часть от 30 В на делителе падает на ФР, что «вынуждает» V_1 падать ниже 0 В. Теперь $V_2 > V_1$, и выходное напряжение V_o переключается от примерно –15 В до примерно +15 В, и «загорается» светоизлучающий диод.

ОУ в качестве интегратора

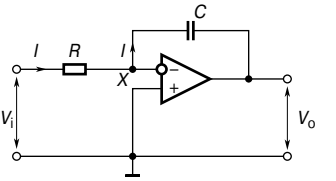

Рис. 58.13

На **Рис. 58.13** показан *интегратор* (интегрирующая схема), выполненный на операционном усилителе.

Это устройство названо интегратором потому, что его выходное напряжение V_o пропорционально интегралу по времени от входного напряжения V_i.

Его электрическая схема такая же, как схема инвертирующего усилителя, показанная на **Рис. 58.5**, только обратная связь здесь реализуется через конденсатор C, а не через резистор.

Выходное напряжение в такой схеме

$$\boxed{V_o = -\frac{1}{CR}\int V_i dt} \qquad (9)$$

В схеме, показанной на **Рис. 58.13**, используется инвертирующий (–) вход, V_o отрицательно, если V_i положительно, и наоборот. Именно поэтому в уравнении (9) появляется знак «минус».

Так как X — точка заземления, то есть при 0 В напряжение на R равно V_i, а напряжение на C — соответственно V_o.

Снова предполагаем, что ни один из входных токов I не попадает в инвертирующий (–) вход операционного усилителя. Тогда весь ток I потечёт через конденсатор C и сделает значение выше.

Если V_i постоянно, ток I также будет постоянным, и его можно определить по формуле

$$I = \frac{V_i}{R}.$$

Следовательно, конденсатор C будет заряжаться с постоянной скоростью, и потенциал стороны выхода C (= V_o, так как сторона входа равна нулю) заряжается так, что цепь обратной связи поглощает I. Если Q — это заряд на конденсаторе C в момент времени t, а разность потенциалов на нём (то есть выходное напряжение) меняется в этот период от 0 до V_o, то

$$Q = -V_oC = It \text{ (см. гл. 44)},$$

то есть

$$-V_oC = \frac{V_i}{R}, \text{ откуда}$$

$$V_o = \frac{1}{CR}V_i t.$$

Этот результат получается также из формулы

$$V_o = -\frac{1}{CR}\int V_i dt,$$

если V_i равно постоянной величине.

Например, если выходное напряжение $V_i = -2$ В а, $CR = 1$ с, тогда

$$V_o = -(-2)t = 2t.$$

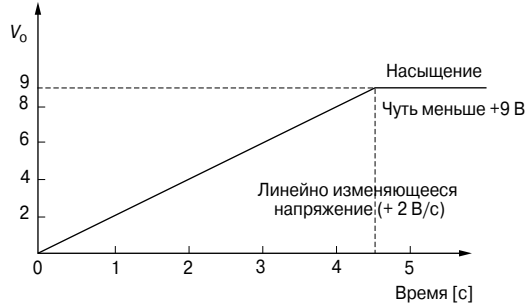

Рис. 58.14

График зависимости V_o от t — линейная функция, как показано на **Рис. 58.14** ($V_o = 2t$ — это график прямой линии $y = mx + c$,

где $y = V_o$; $x = t$, градиент; m = 2 и отрезок на вертикальной оси c = 0).

V_o растёт постепенно на +2 В в секунду, как видно из **Рис. 58.14**, и, если напряжение источника питания равно, допустим, ±9 В, тогда V_o достигает +9 В спустя 4.5 с, когда операционный усилитель входит в режим насыщения.

Другой пример. Если установившееся напряжение –0.75 В подаётся на интегрирующую схему, где $R = 200$ кОм, а $C = 2.5$ мкФ и предполагая, что изначально заряд конденсатора равен нулю, то значение выходного напряжения V_o спустя 100 мс после приложения входного сигнала равно

$$V_o = -\frac{1}{CR}\int V_i dt = -\frac{1}{(2.5\times10^{-6})(200\times10^{3})}\int(-0.75)dt =$$

$$= -\frac{1}{0.5}\int(-0.75)dt = -2[-0.75t] = +1.5t.$$

Когда время $t = 100$ мс, выходное напряжение

$$V_o = (1.5)(100\times10^{-3}) = \mathbf{0.15\ В}.$$

ОУ в качестве дифференциального усилителя

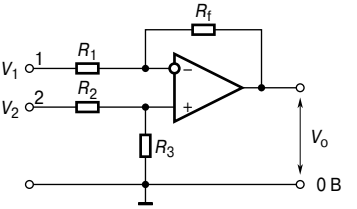

Рис. 58.15

На **Рис. 58.15** показана электрическая схема, выполняющая функцию дифференцирования, где напряжения V_1 и V_2 приложены к двум его входным выводам, а усиливается разность между этими напряжениями.

Пусть V_1 приложено к выводу 1, а к выводу 2 приложено 0 В. Разность потенциалов на инвертирующем (–) и неинвертирующем (+) входе операционного усилителя практически равна нулю, и поэтому инвертирующий выход должен быть с нулевым потенциалом. В этом случае $I_1 = \dfrac{V_1}{R_1}$.

Так как входное сопротивление операционного усилителя высоко, этот ток течёт через резистор цепи обратной связи R_f. Напряжение приложено к R_f, поэтому выходное напряжение $V_o = \dfrac{V_1}{R_1} R_f$, отсюда коэффициент усиления по напряжению при замкнутой цепи обратной связи A равняется

$$\boxed{A = \frac{V_o}{R_1} = -\frac{R_f}{R_1}} \qquad (10)$$

По схожим причинам, если V_2 приложено к выводу 2, а к выводу 1 приложено 0 В, то возникающее на неинвертируемом выходе напряжение равно $\dfrac{R_3}{R_2 + R_3} V_2$ вольт.

Это напряжение также появится на инвертирующем (–) входе, и, следовательно, напряжение на R_1 равно $-\left(\dfrac{R_3}{R_2 + R_3}\right) V_2$ вольт.

Теперь выходное напряжение равно

$$V_o = \frac{R_3}{R_2 + R_3} V_2 + \left[-\left(\frac{R_3}{R_2 + R_3}\right) V_2\right]\left(-\frac{R_f}{R_1}\right),$$

и коэффициент усиления по напряжению

$$A = \frac{V_o}{V_2} = \left(\frac{R_3}{R_2 + R_3}\right) + \left[-\left(\frac{R_3}{R_2 + R_3}\right)\right]\left(-\frac{R_f}{R_1}\right),$$

то есть

$$\boxed{A = \frac{V_o}{V_2} = \left(\frac{R_3}{R_2 + R_3}\right)\left(1 + \frac{R_f}{R_1}\right)} \qquad (11)$$

Наконец, если напряжения, приложенные к выходам 1 и 2, равны V_1 и V_2 соответственно, тогда разность двух напряжений будет усилена.

Если $V_1 > V_2$, тогда

$$V_o = (V_1 - V_2)\left(-\frac{R_f}{R_1}\right). \qquad (12)$$

Если $V_2 > V_1$, тогда

$$V_o = (V_2 - V_1)\left(\frac{R_3}{R_2 + R_3}\right)\left(1 + \frac{R_f}{R_1}\right). \qquad (13)$$

Например, если в дифференциальном усилителе, показанном на **Рис. 58.15**, $R_1 = 10$ кОм, $R_2 = 10$ кОм, $R_3 =$ 100 кОм и $R_f = 100$ кОм, то

при условии, что $V_1 = 5$ мВ и $V_2 = 0$, выходное напряжение V_o равно

$$V_o = -\frac{R_f}{R_1}V_1 = -\left(\frac{100 \times 10^3}{10 \times 10^3}\right)(5) = \mathbf{-50\ мВ},$$

а если $V_1 = 25$ мВ и $V_2 = 50$ мВ, тогда

$$V_o = (V_2 - V_1)\left(\frac{R_3}{R_2 + R_3}\right)\left(1 + \frac{R_f}{R_1}\right) =$$

$$= (50 - 25)\left(\frac{100}{100 + 10}\right)\left(1 + \frac{100}{10}\right)(5) = \mathbf{+250\ мВ}.$$

Цифро-аналоговое преобразование

Существует несколько ситуаций, когда цифровые сигналы надо преобразовать в аналоговые. Например, зачастую на экране цифрового компьютера необходимо показать графическое изображение; для этого нужно, чтобы *цифро-аналоговый преобразователь (ЦАП)* изменил двухуровневое цифровое выходное напряжение компьютера на непрерывно меняющееся аналоговое напряжение на входе катодной лучевой трубки, чтобы она могла отклонить пучок электронов и на экране появилось графическое изображение.

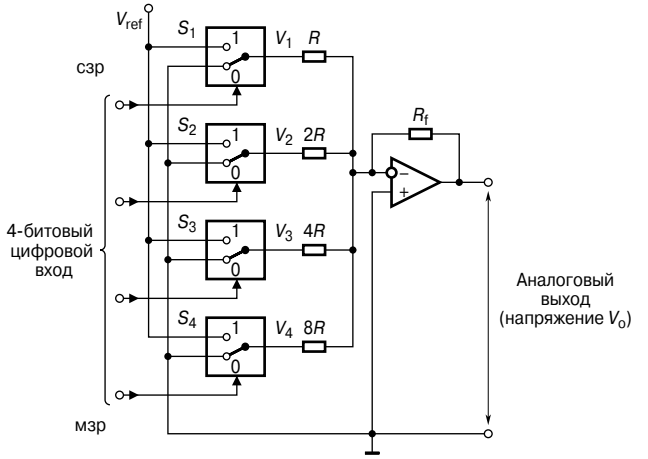

Рис. 58.16

На **Рис. 58.16** показан двоичный ЦАП со взвешенным сопротивлением, рассчитанный для четырёхбитового входного сигнала. Величины резисторов R, $2R$, $4R$, $8R$ увеличиваются согласно двоичной системе счисления — отсюда и название преобразователя.

В схеме в качестве суммирующего усилителя с резистором обратной цепи R_f используется операционный усилитель. Электронные переключатели с цифровым управлением на **Рис. 58.16** показаны как S_1, S_2, S_3 и S_4. Каждый переключатель, последовательно подключённый к резистору, соединяет этот резистор с фиксированным опорным напряжением V_{ref} в том случае, если входной контролирующий бит равен 1, и с землёй (0 В), если бит равен 0. Следовательно, входные напряжения от V_1 до V_4, приложенные к операционному усилителю четырёхбитовым входом через резисторы, принимают два значения: либо V_{ref}, либо 0 В.

Из уравнения (8) получаем, что напряжение аналогового выходного сигнала V_o равно

$$V_o = \left(\frac{R_f}{R}V_1 + \frac{R_f}{2R}V_2 + \frac{R_f}{4R}V_3 + \frac{R_f}{8R}V_4\right).$$

Допустим, $R_f = R = 1$ кОм, тогда

$$V_o = -\left(V_1 + \frac{1}{2}V_2 + \frac{1}{4}V_3 + \frac{1}{8}V_4\right).$$

Если на четырёхбитовом входе 0001 (то есть 1 в десятиричной системе счисления), то S_4 соединяет $8R$ с V_{ref}, то есть $V_4 = V_{ref}$, а

S_1, S_2 и S_3 соединяют R, $2R$ и $4R$ с 0 В, отчего $V_1 = V_2 = V_3 = 0$. И снова, если $V_{ref} = -8$ В, то выходное напряжение

$$V_o = -\left(0 + 0 + 0 + \frac{1}{8}(-8)\right) = +1 \text{ В}.$$

Если на четырёхбитовом входе 0101 (то есть 5 в десятиричной системе), то выходное напряжение S_2 и S_4 соединяют $2R$ и $4R$ с V_{ref}, то есть $V_2 = V_4 = V_{ref}$, и S_1 и S_3 соединяют R и $3R$ с 0 В, отчего $V_1 = V_3 = 0$. Вновь если $V_{ref} = -8$ В, то выходное напряжение

$$V_o = -\left(0 + \frac{1}{2}(-8) + 0 + \frac{1}{8}(-8)\right) = +5 \text{ В}.$$

Если на входе 0111 (то есть 7 в десятиричной системе), то выходное напряжение 7 В, и т. д.

Из этих примеров видно, что напряжение на выходе аналогового сигнала V_o прямо пропорционально сигналу цифрового входа.

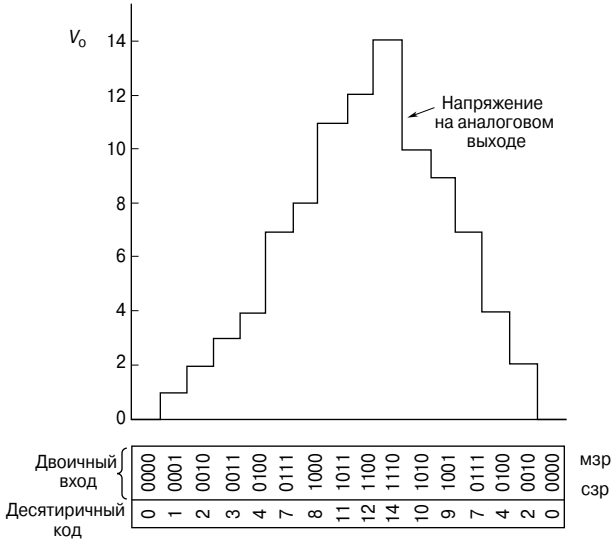

Рис. 58.17

V_o имеет «ступенчатую» форму кривой, которая зависит от цифрового входа. На **Рис. 58.17** показана типичная форма полученной кривой. Аббревиатуры мзр и сзр означают соответственно «младший знак разряда» и «старший знак разряда».

Аналогово-цифровое преобразование

К цифровому вольтметру входной сигнал поступает в аналоговой форме, а показания отражены на экране в цифровом виде. Это пример прибора, в котором применяется *аналогово-цифровой преобразователь* (*АЦП*).

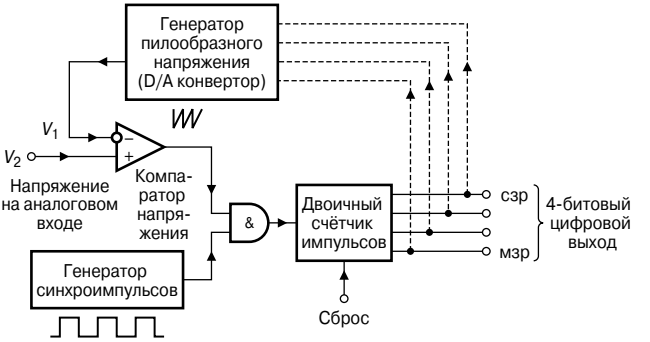

Рис. 58.18

На **Рис. 58.18** показана блок-схема четырёхбитового АЦП счётчика. Как и на **Рис. 58.16** и **Рис. 58.17,** аббревиатуры мзр и сзр означают соответственно «младший знак разряда» и «старший знак разряда».

Здесь снова применяется операционный усилитель, но теперь в качестве компаратора напряжений. Напряжение на аналоговом входе V_2, показанное на **Рис. 58.19а** как стационарное напряжение постоянного тока, прикладывается к неинвертирующему (+) входу, в то время как пилообразное напряжение V_1 подаётся на инвертирующий (–) вход.

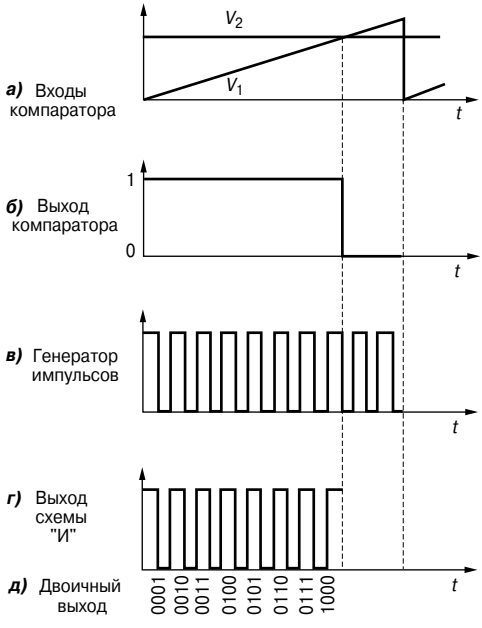

Рис. 58.19

Выходной сигнал компаратора, равный 1 (то есть уровень сигнала «ВЫСОКИЙ»), подаётся на один вход логического элемента «И» до тех пор, пока V_1 равно или превышает V_2, а потом он переходит в 0 (то есть уровень сигнала «НИЗКИЙ»), как показано на **Рис. 58.19б**.

На другой вход логического элемента «И» подаётся постоянная последовательность импульсов от генератора импульсов, как это показано на **Рис. 58.19в**. Когда оба сигнала на входе логического элемента «ВЫСОКИЕ», он «открыт» и даёт «ВЫСОКИЙ» выходной сигнал, то есть импульс, как это показано на **Рис. 58.19г**. Время, за которое V_1 достигает значения V_2, пропорционально аналоговому напряжению, если пилообразная наклонная линейна. Выходные импульсы логического элемента фиксируются двоичным счётчиком импульсов, и, как видно на **Рис. 58.19д**, они являются цифровым эквивалентом напряжения на аналоговом входе V_2. На практике генератор пилообраз-

ного напряжения — это ЦАП, у которого на входе цифровой сигнал с двоичного счётчика импульсов, что показано пунктирной линией на **Рис. 53.18**. По мере прохождения импульсов через счётчик на выходе ЦАП будет выстраиваться ступенчатая кривая с равными промежутками между ступеньками (то есть пилообразный сигнал), что характеризует первые несколько ступенек на **Рис. 58.17**.

59. ТРЁХФАЗНЫЕ СИСТЕМЫ

Введение

Генерация, передача и распределение электричества через Национальную Электросеть Великобритании реализуется с помощью трёхфазного переменного тока.

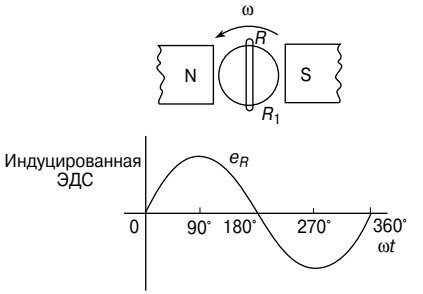

Рис. 59.1

На **Рис. 59.1** показано напряжение, индуцированное единичной катушкой при её вращении в однородном магнитном поле. Такое напряжение называется *однофазным*.

Большинство потребителей электричества получают его от однофазного источника питания переменного тока. Для этого используют два провода, один из которых называют проводом под напряжением (как правило, красного цвета), а другой — нулевым проводом (как правило, чёрного цвета). Нулевой провод обычно соединён с землёй через защитное устройство, а провод заземления делают зелёного цвета. Стандартное напряжение для однофазного источника питания переменного тока равно 240 В. Большинство однофазных источников получают путём подсоединения соответствующим образом к трёхфазному источнику (**Рис. 59.6**).

Трёхфазные источники тока

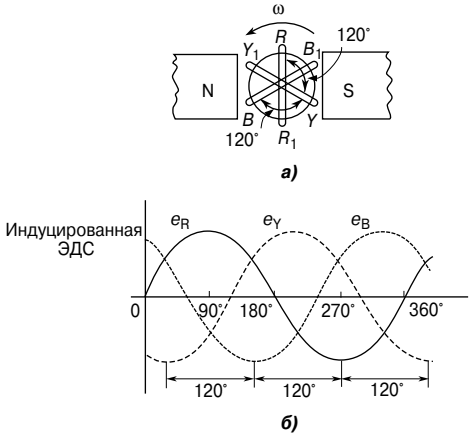

Рис. 59.2

Токи в трёхфазной системе генерируются в случае, когда три катушки индуктивности расположены под углом 120° друг к другу, и вся эта система вращается в однородном магнитном поле, как показано на **Рис. 59.2а**. В результате получают три независимых источника питания с одинаковыми напряжениями, которые перемещаются по отношению друг к другу под углом 120°. На **Рис. 59.2б** показаны индуцированные этим источником

ЭДС, которые также смещены по фазе на 120° по отношению друг к другу. Каждое из этих напряжений называют *фазным*.

- По общей договорённости каждому из трёх фазных напряжений присвоен цвет: R — красный (*Red*), Y — жёлтый (*Yellow*), B — синий (*Blue*), как показано на **Рис. 59.2**.
- *Фазовая последовательность* получается благодаря последовательности, в которой проводники, вращаясь в магнитном поле, минуют некую условную точку, изначально занимаемую красным проводником. Принятый в Британии стандарт фазовой последовательности: R, Y, B.

Трёхфазное питание реализуется тремя проводниками, называемыми «*линиями*», окрашенными в красный, жёлтый и синий цвета.

Токи в этих проводниках называют *линейными* (I_L), а разность потенциалов между ними — *напряжением в сети* (V_L). Четвёртый проводник, называемый *нейтралью* (чёрного цвета, подсоединённый к земле через защитное устройство), обычно используется при реализации трёхфазного питания.

Если трёхфазные обмотки, показанные на **Рис. 59.2**, независимы друг от друга, то для подсоединения источника питания (такого, как генератор) к нагрузке (такой, как мотор) требуется шесть проводов. Для уменьшения числа проводов три фазы обычно объединяют. Как правило, это делают одним из двух способов: *соединением звездой* и *соединением треугольником* (или *многоугольником*). Источники трёхфазного тока, то есть генераторы переменного тока, как правило, соединены звездой, хотя обмотки трёхфазных трансформаторов, моторов и других нагрузок могут быть соединены либо звездой, либо треугольником.

Соединение звездой

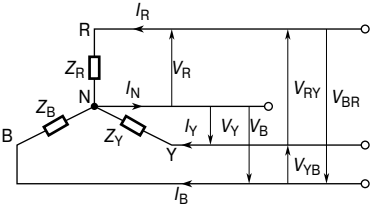

Рис. 59.3

- На **Рис. 59.3** показана *нагрузка, соединенная звездой*, где каждый из проводников генератора соединён с нагрузкой, а выходы нагрузок объединены вместе в точке N, и образуют то, что называют *нейтральной точкой* или *точкой звезды*.

- Напряжения V_R, V_Y и V_B называют *фазовыми напряжениями*. Фазовые напряжения обычно обозначаются как V_p (индекс p от англ. phase — фаза. — *Прим. переводчика*).
- Напряжения V_{RY}, V_{YB} и V_{RB} называют *линейными напряжениями*.
- Из **Рис. 59.3** следует, что фазовые токи (то есть I_p) равны соответствующим им линейным токам I_R, I_Y и I_B, то есть для соединения звездой

$$\boxed{I_L = I_p}$$

- В случаях, когда выполняются соотношения

$$I_R = I_Y = I_B;$$
$$V_R = V_Y = V_B;$$
$$V_{RY} = V_{YB} = V_{RB};$$
$$Z_R = Z_Y = Z_B,$$

систему называют *симметричной*, и тогда ток в нейтральном проводнике $I_N = 0$.

- Когда система, соединённая звездой, симметрична, нейтральный проводник необязателен, и часто им пренебрегают.

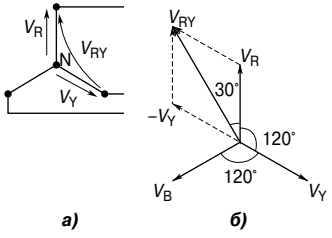

Рис. 59.4

Линейное напряжение V_{RY}, показанное на **Рис. 59.4а**, равно $V_{RY} = V_R - V_Y$ (V_Y — отрицательно, так как оно имеет противоположное V_{RY} направление). На векторной диаграмме, показанной на **Рис. 59.4б**, вектор V_Y обращён (показан пунктирной линией), а вектор V_{RY} получен векторным сложением, то есть $V_{RY} = V_R + (-V_Y)$. По формулам тригонометрии или с помощью измерений $V_{RY} = \sqrt{3}\,V_R$, то есть для симметрично-

го соединения звездой, линейное напряжение равно фазовому, умноженному на $\sqrt{3}$, то есть

$$V_L = \sqrt{3}\,V_p$$

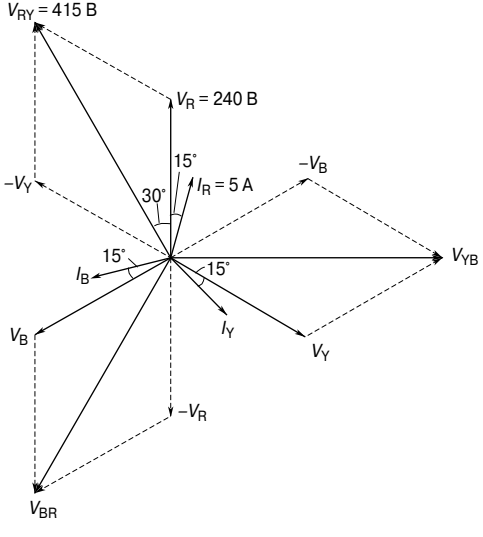

Рис. 59.5

На **Рис. 59.5** показана векторная диаграмма симметричной, трёхпроводной трёхфазной нагрузки с системой соединения звездой, имеющей фазовое напряжение 240 В, линейный ток 5 А и коэффициент мощности с отстающим током, равный 0.966.

Построим такую векторную диаграмму.

1. Из одной точки построим векторы $V_R = V_Y = V_B = 240$ В, разнесённые на 120°. (Заметим, что вектор V_R идёт вертикально

вверх, хотя это не имеет особого значения, и он может быть направлен в любом направлении.)

2. Коэффициент мощности cosφ = 0.966 (отставание). Следовательно, фазовый угол нагрузки равен arccos0.966, то есть 15° (отставание). Отсюда $I_R = I_Y = I_B = 5$ А с соответствующим отставанием от V_R V_Y и V_B на 15°.

3. $V_{RY} = V_R - V_Y$. Так как это разность векторов, то обращённый вектор V_Y векторно складывается с вектором V_R. С помощью измерений получаем, что напряжение V_{RY} равно 415 В и опережает V_R на 30°. (Тот же результат получим, используя формулы тригонометрии: $\sqrt{3} \times 240 = 415$.) Точно так же $V_{YB} = V_Y - V_B$ и $V_{BR} = V_B - V_R$.

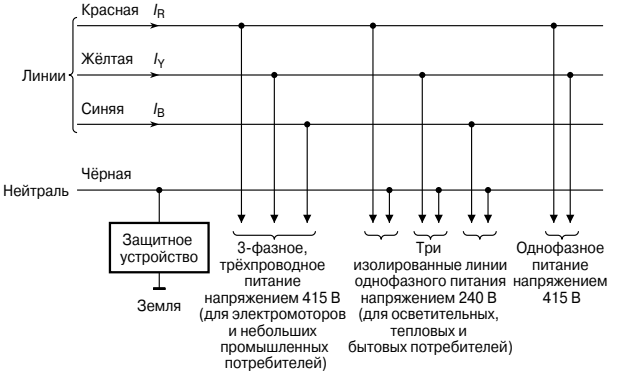

Рис. 59.6

- Соединённые звездой три фазы источника питания вместе с нейтральным проводником позволяют использовать два напряжения – фазовое и линейное. Система с четырьмя проводами используется в случаях, когда нагрузка несимметрична. В электросетях Великобритании стандартное низковольтное напряжение — трёхфазное, четырёхпроводное, переменное (415/240 В, 50 Гц). На **Рис. 59.6** показана схема соединений с нагрузками различных типов.

Соединение треугольником

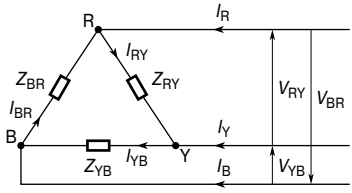

Рис. 59.7

На **Рис. 59.7** показано соединение нагрузки треугольником, где конец одной нагрузки соединён с началом следующей.

Из **Рис. 59.7** следует, что линейные напряжения V_{RY}, V_{YB} и V_{BR} являются соответствующими фазовыми напряжениями, то есть при соединении треугольником

$$\boxed{I_L = I_p}$$

Применяя закон Кирхгофа к электрической схеме, изображённой на **Рис. 59.7**, получаем

$$I_R = I_{RY} - I_{BR} = I_{RY} + (-I_{BR}).$$

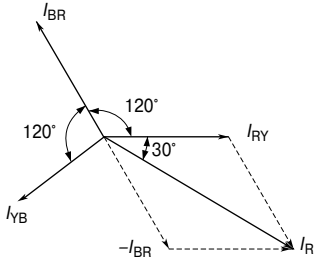

Рис. 59.8

Из векторной диаграммы на **Рис. 59.8** по формулам тригонометрии или с помощью измерений получаем $I_R = \sqrt{3} I_{RY}$, то есть для соединения треугольником линейный ток равен фазовому току, умноженному на $\sqrt{3}$, или

$$\boxed{I_L = \sqrt{3} I_p}$$

Например, активное сопротивление каждой из трёх катушек индуктивности равно 3 Ом, а индуктивное — 4 Ом. Катушки соединены (а) звездой и (б) треугольником с трёхфазным источником 415 В. Определим фазовое напряжение и фазовый и линейный токи для обоих случаев.

Для соединения звездой

$$I_L = I_p \quad \text{и} \quad V_L = \sqrt{3} V_p .$$

Поскольку напряжение трёхфазного источника равно 415 В, то и линейное напряжение V_L равно **415 В**.

Тогда

фазовое напряжение $V_р = \frac{V_L}{\sqrt{3}} = \frac{415}{\sqrt{3}} = \mathbf{240\ В}$;

импеданс нагрузки $Z_р = \sqrt{R^2 + X_L^2} = \sqrt{3^2 + 4^2} = \mathbf{5\ Ом}$;

фазовый ток $I_р = \frac{V_р}{Z_р} = \frac{240}{5} = \mathbf{48\ А}$;

линейный ток $I_L = I_р = \mathbf{48\ А}$.

Для соединения треугольником

$$V_L = V_р \text{ и } I_L = \sqrt{3} I_р .$$

Как было сказано выше, линейное напряжение $V_L = \mathbf{415\ В}$.

Тогда

фазовое напряжение $V_р = V_L = \mathbf{415\ В}$;

фазовый ток $I_р = \frac{V_р}{Z_р} = \frac{415}{5} = \mathbf{83\ А}$;

линейный ток $I_L = \sqrt{3} I_р = \sqrt{3}(83) = \mathbf{144\ А}$.

Следовательно,

> ***когда нагрузка подсоединена треугольником, то от источника питания получают линейный ток, в 3 раза превышающий линейный ток, получаемый при соединении звездой.***

Мощность в трёхфазных системах

Для любого симметричного соединения, будь то звездой или треугольником, полная мощность равна

$$\boxed{P = \sqrt{3} V_L I_L \cos\varphi \text{ Вт}}$$

или

$$\boxed{P = 3 I_р^2 R_р \text{ Вт}}$$

Кажущаяся мощность равна

$$\boxed{S = \sqrt{3} V_L I_L \text{ В·А}}$$

Например, три одинаковые катушки индуктивности, каждая с сопротивлением 10 Ом и индуктивностью 42 мГн, подсоединены (а) звездой и (б) треугольником к трёхфазному источнику 415 В, 50 Гц. Определим полную мощность для обоих случаев.

Соединение звездой

Предварительно найдём:

индуктивное сопротивление $X_L = 2\pi fL = 2\pi(50)(42 \times 10^{-3}) =$
$= 13.19$ Ом;

импеданс нагрузки $Z_\text{р} = \sqrt{R^2 + X_L^2} = \sqrt{10^2 + 13.19^2} = 16.55$ Ом;

линейное напряжение $V_\text{L} = 415$ В;

фазовое напряжение $V_\text{р} = \dfrac{V_\text{L}}{\sqrt{3}} = \dfrac{415}{\sqrt{3}} = 240$ В;

фазовый ток $I_\text{р} = \dfrac{V_\text{р}}{Z_\text{р}} = \dfrac{240}{16.55} = 14.50$ А;

линейный ток $I_\text{L} = I_\text{р} = 14.50$ А;

коэффициент мощности $\cos\varphi = \dfrac{R_\text{р}}{Z_\text{р}} = \dfrac{10}{16.55} = 0.6042$ (отставание).

Теперь можно найти полную мощность:

$$P = \sqrt{3}V_\text{L}I_\text{L}\cos\varphi = \sqrt{3}(415)(14.50)(0.6042) = \mathbf{6.3\ кВт}.$$

(Этот же результат можно получить иначе:

$$P = 3I_\text{р}^2R_\text{р} = 3(14.50)^2(10) = \mathbf{6.3\ кВт.})$$

Соединение треугольником

Выше было найдено, что

$V_\text{L} = V_\text{р} = 415$ В,
$Z_\text{р} = 16.55$ Ом,
$\cos\varphi = 0.6042$ (отставание). Тогда

фазовый ток $I_\text{р} = \dfrac{V_\text{р}}{Z_\text{р}} = \dfrac{415}{16.55} = 25.08$ А;

линейный ток $I_\text{L} = \sqrt{3}I_\text{р} = \sqrt{3}(25.08) = 43.44$ А.

Теперь можно найти полную мощность:

$$P = \sqrt{3}V_\text{L}I_\text{L}\cos\varphi = \sqrt{3}(415)(43.44)(0.6042) = \mathbf{18.87\ кВт}.$$

(Этот же результат можно получить иначе:

$$P = 3I_\text{р}^2R_\text{р} = 3(25.08)^2(10) = \mathbf{18.87\ кВт.})$$

Следовательно,

> ***нагрузки, соединённые треугольником, получают мощность, в 3 раза большую, чем в случае, когда они соединены звездой, и соответственно в первом случае линейный ток в 3 раза больше.***

Измерение мощности в трёхфазных системах

Мощность в трёхфазных нагрузках может измеряться несколькими способами.

Метод с одним ваттметром для симметричной нагрузки

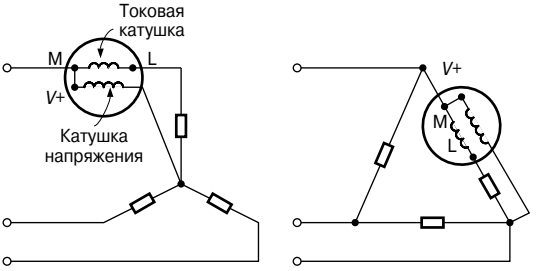

Рис. 59.9

На **Рис. 59.9** показаны подсоединения ваттметра к симметричной системе нагрузок, соединенных звездой и треугольником.

Полная мощность = 3 × показание ваттметра

Метод с двумя ваттметрами для симметричных и несимметричных нагрузок

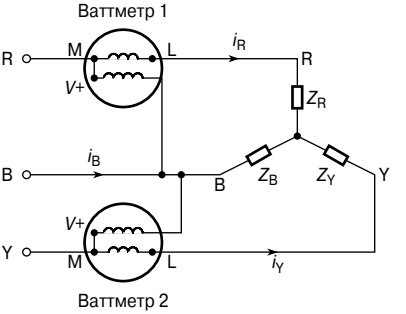

Рис. 59.10

Схема соединения для нагрузок, подсоединённых звездой, показана на **Рис. 59.10**. Похожие соединения делаются и для нагрузок, подсоединённых треугольником.

Полная мощность = Сумма показаний ваттметра = $P_1 + P_2$

Коэффициент мощности может быть определен из формулы

$$\boxed{\mathrm{tg}\varphi = \sqrt{3\left(\frac{P_1 - P_2}{P_1 + P_2}\right)}}$$

Возможны случаи, когда один ваттметр подсоединяют «в обратную сторону», чтобы снять показания, — всё зависит от коэффициента мощности нагрузки.

Например, два ваттметра показывают 10 и 3 кВт соответственно.

При этом на счётчике, дающем показания 3 кВт, работает реверсивный переключатель.

Следовательно, 3 кВт считываются как –3 кВт.

Общая входная мощность $P = P_1 + P_2 = 10 + (-3) =$ **7 кВт**.

Найдём tgφ.

$$\mathrm{tg}\varphi = \sqrt{3}\left(\frac{P_1 - P_2}{P_1 + P_2}\right) = \sqrt{3}\left(\frac{10 - (-3)}{10 + (-3)}\right) = \sqrt{3}\left(\frac{13}{7}\right) = 3.2167\,.$$

Откуда
угол φ = arctg3.2167 = 72.73°.

Следовательно,
коэффициент мощности = cosφ = cos72.73° = **0.297**.

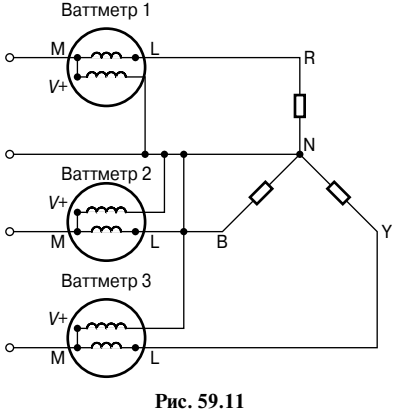

Рис. 59.11

Метод с тремя ваттметрами
для трёхфазной четырёхпроводной системы
для симметричной и несимметричной нагрузки

$$\boxed{\text{Полная мощность} = P_1 + P_2 + P_3}$$

Сравнение соединений нагрузок звездой и треугольником

- Соединённые треугольником с источником питания нагрузки рассеивают в 3 раза большую мощность по сравнению с нагрузками, соединёнными звездой.
- Для одной и той же мощности фазовые токи должны быть одинаковыми как для соединений треугольником, так и для соединений звездой (так как мощность = $3I_{\text{Р}}^2R_{\text{Р}}^2$). Следовательно, линейный ток в системе с треугольником больше, чем линейный ток в соответствующей системе со звездой. Для получения в системе звездой того же фазового тока, как и в системе треугольника, линейное напряжение в системе звездой должно равняться линейному напряжению в системе треугольника, умноженному на $\sqrt{3}$.

Следовательно, для заданной передачи мощности система треугольника завязана с линейными токами большей величины (а следовательно, с необходимостью большей площади поперечного сечения проводников), а соединение звездой связано с бóльшим линейным напряжением (а следовательно, с необходимостью более надёжной изоляции).

Преимущества трёхфазных систем

Подключение ваттметров для трёхфазной четырёхпроводной системы показано на **Рис. 59.11**.

- Для заданной мощности, передаваемой через систему для трёхфазной системы, необходимы проводники с меньшей площадью поперечного сечения. Это значит, что экономится медь (или алюминий), и, следовательно, такая система дешевле.
- Возможно использование двух напряжений.
- Трёхфазные электродвигатели очень надёжны и относительно дёшевы. Они обладают самостартующими свойствами, обеспечивают более плавный запуск и требуют меньше затрат на профилактику по сравнению с однофазными электродвигателями.

60. ТРАНСФОРМАТОРЫ

Введение

Трансформатор — это устройство, предназначенное для изменения величины переменных напряжений и токов, в работе которого используется явление взаимоиндукции (гл. 48 и 49). На практике одним из основных преимуществ передачи и распределения именно переменного тока является простота, с которой трансформатор может увеличивать или уменьшать напряжение такого тока.

Как правило, потери в трансформаторе малы, следовательно, велика его эффективность. Не обладая движущимися частями, эти устройства имеют продолжительный срок службы и очень надёжны в эксплуатации.

Трансформаторы отличаются размерами и могут быть как миниатюрными компонентами электронных схем, так и крупногабаритными силовыми объектами электростанций. Но принцип их работы везде одинаков.

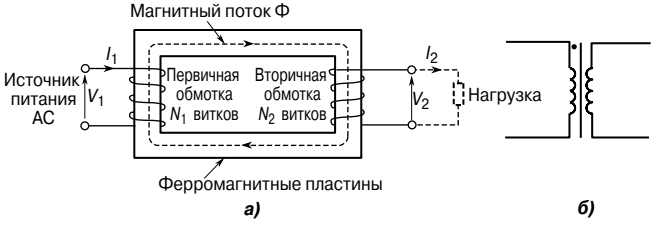

Рис. 60.1

На **Рис. 60.1а** показан трансформатор, состоящий из двух электрических контуров, объединённых общим ферромагнитным сердечником.

Одну катушку называют *первичной обмоткой*, она соединена с источником питания переменного тока (АС), а другую — *вторичной обмоткой*, её можно подсоединять к нагрузке. На **Рис. 60.1б** показано символьное изображение трансформатора, используемое в электрических схемах.

Принцип работы трансформатора

Когда вторичная обмотка разомкнута, а на первичную подаётся переменное напряжение V_1, то в ней начинает течь небольшой ток, называемый *током холостого хода* I_0, создавая магнитный поток в сердечнике. Возникшая магнитная цепь соединяет первичную и вторичные обмоткии благодаря взаимоиндукции индуцирует в них две ЭДС — соответственно E_1 и E_2.

Индуцируемая в катушке с N витками ЭДС E равна

$$E = -N\frac{d\Phi}{dt} \text{ вольт,}$$

где $\frac{d\Phi}{dt}$ — скорость изменения магнитного потока.

В идеальном трансформаторе скорость изменения магнитного потока одинакова как для первичной, так и для вторичной обмотки, следовательно,

$$\frac{E_1}{N_1} = \frac{E_2}{N_2},$$

то есть
ЭДС, индуцируемая на один виток, постоянна.

При отсутствии потерь

$$E_1 = V_1 \quad \text{и} \quad E_2 = V_2.$$

Тогда

$$\frac{V_1}{N_1} = \frac{V_2}{N_2}, \quad \text{или} \quad \frac{V_1}{V_2} = \frac{N_1}{N_2}. \qquad (1)$$

$\frac{V_1}{V_2}$ называют *коэффициентом передачи по напряжению*, а $\frac{N_1}{N_2}$ — *отношением витков обмоток трансформатора* или *коэффициентом трансформации*. Если N_2 меньше N_1, тогда V_2 меньше V_1, и такой прибор называют *понижающим трансформатором*. Если N_2 больше N_1, тогда V_2 больше V_1, и такой трансформатор называют *повышающим*.

Когда ко вторичной обмотке подсоединена нагрузка, в ней появляется ток I_2. В идеальном трансформаторе потери ничтожны, и поэтому его КПД считается равным 100%.

Следовательно, входная мощность равна выходной мощности, или

$$V_1 I_1 = V_2 I_2,$$

то есть в идеальном трансформаторе *ампер-витки первичной и вторичной обмотки равны*.
В этом случае

$$\frac{V_1}{V_2} = \frac{I_2}{I_1}. \qquad (2)$$

Объединяя уравнения (1) и (2), получаем

$$\boxed{\frac{V_1}{V_2} = \frac{N_1}{N_2} = \frac{I_2}{I_1}} \qquad (3)$$

Например, определим напряжение и ток вторичной обмотки идеального трансформатора, если коэффициент трансформации определён как 8 : 1, а ток первичной обмотки равен 3 А, когда она подключена к источнику питания 240 В.

Коэффициент трансформации 8:1 означает, что $\frac{N_1}{N_2} = \frac{8}{1}$, то есть это понижающий трансформатор.

$$\frac{N_1}{N_2} = \frac{V_1}{V_2},$$

откуда напряжение на вторичной обмотке

$$V_2 = V_1\left(\frac{N_2}{N_1}\right) = 240\left(\frac{1}{8}\right) = \mathbf{30\ В}.$$

Далее, известно, что

$$\frac{N_1}{N_2} = \frac{I_2}{I_1},$$

откуда ток вторичной обмотки

$$I_2 = I_1\left(\frac{N_1}{N_2}\right) = 3\left(\frac{8}{1}\right) = \mathbf{24\ А}.$$

Номинальный режим работы трансформатора выражается в *вольт-амперах*, которые он может трансформировать не перегреваясь. Как следует из **Рис. 60.1а,** номинальный режим работы трансформатора будет либо V_1I_1, либо V_2I_2, где I_2 — это ток полностью нагруженной вторичной обмотки. В приведённом выше примере номинальный режим работы составляет $V_1I_1 = (240)(3) = 720$ В·А, или $V_2I_2 = (30)(24) = 720$ В·А.

Векторная диаграмма ненагруженного трансформатора

Магнитный поток в сердечнике трансформатора общий для первичной и вторичной обмотки, и поэтому его принимают за основной вектор при построении векторной диаграммы. Когда во вторичной обмотке отсутствует нагрузка, в первичной обмотке течёт небольшой ток холостого хода I_0, и поэтому, без учёта потерь, первичная обмотка становится «чистой» катушкой индуктивности, и, следовательно, ток отстаёт от приложенного напряжения V_1 на 90°.

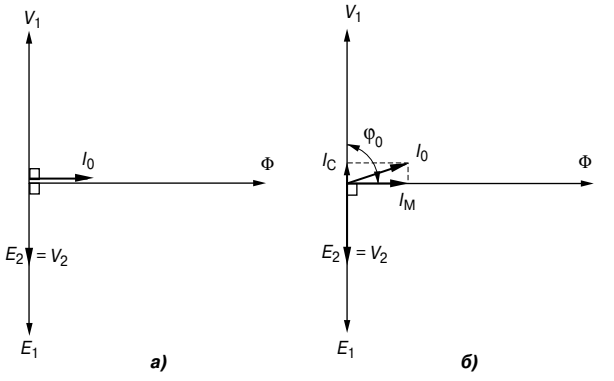

Рис. 60.2

На векторной диаграмме, изображённой на **Рис. 60.2а**, ток I_0 создаёт магнитный поток, находящийся с ним в одной фазе (потерями пренебрегают). Индуцируемая в первичной обмотке ЭДС E_1 находится в противофазе с V_1 (по закону Ленца) и изображена вектором, находящимся в 180° от фазы V_1, но равна ей по величине. Индуцируемая во вторичной обмотке ЭДС E_2 показана с учётом коэффициента трансформации 2:1.

На **Рис. 60.2б** показана векторная диаграмма реального трансформатора без нагрузки во вторичной обмотке (то есть режим холостого хода). Если течёт ток, то появляются потери. Когда потери берутся в расчёт, то ток холостого хода I_0 является векторной суммой двух составляющих: во-первых, *намагничивающего тока* I_M, который находится в фазе с магнитным потоком; во-вторых, *потерь в сердечнике* I_C (определяемых гистерезисными потерями и вихревыми токами). Из **Рис. 60.2б** получаем, что ток холостого хода равен

$$I_0 = \sqrt{I_M^2 + I_C^2},$$

где $I_M = I_0 \sin\varphi_0$,
$I_C = I_0 \cos\varphi_0$.

Коэффициент мощности без нагрузки $\cos\varphi_0 = \dfrac{I_C}{I_0}$.

Полные потери на сердечнике (то есть, потери на сталь) = $= V_1 I_0 \cos\varphi_0$.

Уравнение ЭДС трансформатора

Действующее значение (rms) ЭДС, индуцируемой в первичной обмотке, равно

$$E_1 = 4.44 f \Phi_m N_1 \text{ В}. \qquad (4)$$

Действующее значение (rms) ЭДС, индуцируемой во вторичной обмотке, равно

$$E_2 = 4.44 f \Phi_m N_2 \text{ В}. \qquad (5)$$

Разделив левую и правую части уравнения (4) соответственно на левую и правую части уравнения (5), имеем соотношение, уже полученное ранее:

$$\frac{E_1}{E_2} = \frac{N_1}{N_2}.$$

Например, определим максимальный магнитный поток, если однофазный трансформатор с параметрами 50 Гц, 100 кВ·А, 4 000 В/200 В имеет 100 витков во вторичной обмотке.

Из уравнения (5) имеем

$$E_2 = 4.44 f \Phi_m N_2.$$

Откуда, полагая, что $E_2 = V_2$, получим

$$\Phi_m = \frac{E_2}{4.44 f N_2} = \frac{200}{(4.44)(50)(100)} =$$

$$= \mathbf{9.01 \times 10^{-3}\ Вб,}\ \text{или}\ \mathbf{9.01\ мВб}.$$

Векторная диаграмма трансформатора под нагрузкой

Если не брать в расчёт падение напряжения в обмотках трансформатора, то конечное напряжение V_2 будет таким же, как индуцируемая ЭДС E_2 во вторичной обмотке. Точно так же $V_1 = E_1$. Полагая, что число витков первичной и вторичной обмотки одинаково, получаем $E_1 = E_2$ и допускаем, что фазовый угол отставания нагрузки равен φ_2.

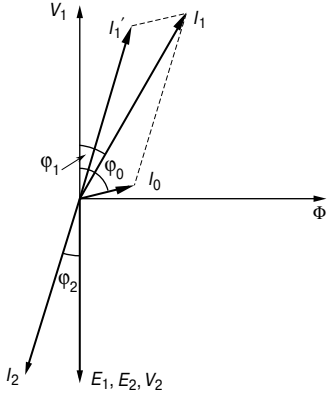

Рис. 60.3

На векторной диаграмме, изображённой на **Рис. 60.3**, ток I_2 отстаёт от V_2 на угол φ_2.

Когда нагрузка подсоединена ко вторичной обмотке, в ней появится ток I_2. Появившаяся в результате вторичная ЭДС

действует так, как будто стремится уменьшить магнитный поток в сердечнике. Однако этого не происходит, так как уменьшение потока в сердечнике уменьшает E_1. Следовательно, возникает отражённое увеличение первичного тока I_1', что обеспечивает восстанавливающую магнитодвижущую силу. Значит, при всех нагрузках магнитодвижущая сила первичной и магнитодвижущая сила вторичной обмотки равны, но противоположны по направлению, а поток в сердечнике остаётся постоянным. Ток I_1' иногда называют «уравновешивающим», равным по величине, но противоположным по направлению току I_2, как это показано на **Рис. 60.3**. Ток I_0, показанный на **Рис. 60.3** под углом φ_0 к V_1, — это ток холостого хода трансформатора.

Векторная сумма I_1' и I_0 определяет ток питания I_1, а угол, показанный как φ_1, есть не что иное, как фазовый угол между напряжением и током первичной обмотки, то есть между V_1 и I_1.

Конструкции трансформаторов

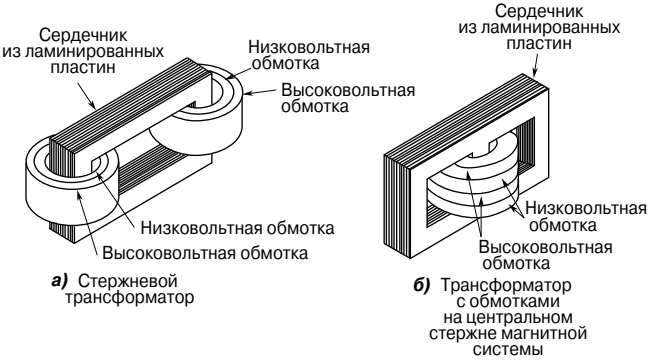

Рис. 60.4

Широкое применение находят показанные на **Рис. 60.4** два вида однофазного трансформатора с двумя обмотками: *стержневой трансформатор* и *трансформатор с обмотками на центральном стержне магнитной системы*.

Чтобы уменьшить ток утечки, высоковольтные и низковольтные обмотки навиты так, как изображено на **Рис. 60.4**.

В случае силовых трансформаторов (номиналом в несколько МВ·А, работающих в Британии на частоте 50 Гц) материалом для сердечника, как правило, служит ламинированная (то есть состоящая из тонких, плоских слоёв) кремнистая сталь или листовая электротехническая сталь. Расщепление сердечника на тонкие листы уменьшает вихревые токи, а кремнистая сталь сводит гистерезисные потери к минимуму.

Большие силовые трансформаторы применяют в основных электросетях и в промышленных линиях электропитания. Широкое распространение получили небольшие трансформаторы, в том числе в сварочных аппаратах и выпрямляющих источниках питания, в цепях электрических звонков, стиральных машинах и т. д.

В *низкочастотных трансформаторах*, номиналом от нескольких мВ·А до более чем 20 В·А, работающих на частотах до 15 кГц, используют сердечник из ламинированной кремнистой стали. Типичное применение таких трансформаторов — аудиоусилительные системы.

В *трансформаторах высокой частоты*, работающих в мегагерцовом диапазоне, сердечник либо воздушный, ферритовый, либо порошковый. Феррит — это керамический материал, магнитные свойства которого схожи со свойствами кремнистой стали, но имеющий более высокое удельное сопротивление. Порошковые сердечники состоят из мелких частиц карбонильного железа или пермаллоя (сплава никеля и железа), каждая частица которого изолирована от соседней. Такие трансформаторы находят применение в радио- и телевизионных приёмниках.

Обмотки трансформаторов обычно делают из медной или алюминиевой проволоки, покрытой эмалью. Небольшие трансформаторы обычно охлаждаются воздухом, большие — маслом.

Эквивалентная схема трансформатора

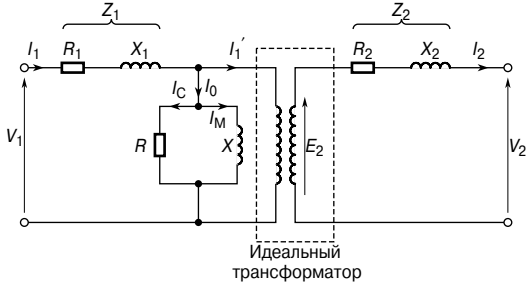

Рис. 60.5

На **Рис. 60.5** показана эквивалентная схема трансформатора.

Резисторы R_1 и R_2 определяют активное сопротивление первичной и вторичной обмоток, а X_1 и X_2 — их реактивное сопротивление, появляющееся в результате тока утечки.

Потери в сердечнике из-за гистерезиса и вихревых токов заменены резистором R, через который течёт ток I_C. Реактивное сопротивление X характеризует намагничивающую составляющую I_M.

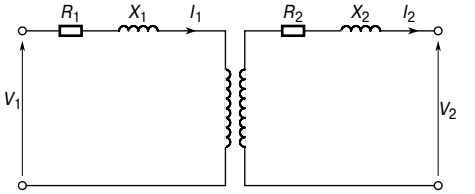

Рис. 60.6

В упрощённой эквивалентной схеме, показанной на **Рис. 60.6**, активным и реактивным сопротивлением R и X пренебрегают, так как ток холостого хода I_0 обычно составляет лишь 3...5% от тока первичной обмотки при наличии полной нагрузки во вторичной обмотке.

Обычно при расчётах принимают, что все активные и реактивные сопротивления находятся на одной стороне трансформатора.

Сопротивление R_2 на **Рис. 60.6** можно заменить дополнительным сопротивлением R_2' в первичной цепи, которое добавляется так, чтобы мощность, рассеиваемая на R_2' в первичной цепи, была бы равна мощности, рассеиваемой на R_2 во вторичной обмотке, то есть

$$I_1^2 R_2' = I_2^2 R_2 ,$$

откуда

$$R_2' = R_2\left(\frac{I_2}{I_1}\right)^2 = R_2\left(\frac{V_1}{V_2}\right)^2 .$$

Тогда общее эквивалентное сопротивление R_e первичной цепи равно первичному и вторичному сопротивлению реального трансформатора. Значит,

$$R_e = R_1 + R_2' ,$$

то есть

$$\boxed{R_e = R_1 + R_2\left(\frac{V_1}{V_2}\right)^2}$$

По схожим причинам эквивалентное реактивное сопротивление в первичной цепи равно

$$X_e = X_1 + X_2' ,$$

то есть

$$\boxed{X_e = X_1 + X_2\left(\frac{V_1}{V_2}\right)^2}$$

Эквивалентный импеданс Z_e, замещающий активные и реактивные сопротивления первичной и вторичной обмоток, равен

$$\boxed{Z_e = \sqrt{R_e^2 + X_e^2}}$$

Если φ_e — это фазовый угол между током I_1 и падением напряжения $I_1 Z_e$, тогда

$$\boxed{\cos\varphi_e = \frac{R_e}{Z_e}}$$

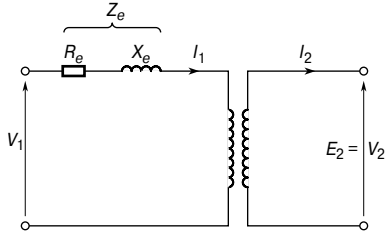

Рис. 60.7

С учётом вышесказанного упрощённая эквивалентная схема трансформатора приобретает вид, показанный на **Рис. 60.7**.

Изменение выходного напряжения трансформатора

Когда вторичная обмотка трансформатора находится под нагрузкой, вторичное напряжение V_2 падает по сравнению с напряжением холостого хода. Так как коэффициент мощности уменьшается, то это падение напряжения увеличивается. Этот процесс называют *изменением выходного напряжения*, ΔV_2 *трансформатора*.

Обычно ΔV_2 выражается в процентах от напряжения на вторичной обмотке при холостом ходе E_2. Для условий полной нагрузки

$$\boxed{\Delta V_2 = \left(\frac{E_2 - V_2}{E_2}\right) \times 100\,\%}$$

Падение напряжения $(E_2 - V_2)$ вызвано активным и реактивным сопротивлением обмоток.

Обычно в небольших трансформаторах ΔV_2 составляет примерно 3%, а в крупных — 1%.

Например, определим изменение выходного напряжения однофазного трансформатора (5 кВ·А, 200 В/400 В), находящегося под нагрузкой, если напряжение на вторичной обмотке равно 387.6 вольта.

$$\Delta V_2 = \left(\frac{E_2 - V_2}{E_2}\right) \times 100\%,$$

где E_2 — напряжение на вторичной обмотке без нагрузки (напряжение холостого хода),

V_2 — напряжение на вторичной обмотке под нагрузкой (напряжение нагрузки).

Тогда

$$\Delta V_2 = \left(\frac{400 - 387.6}{400}\right) \times 100 = \frac{12.4}{400} \times 100 = \mathbf{3.1\%}\,.$$

Потери и коэффициент полезного действия трансформаторов

Потери мощности в трансформаторах

К основным источникам потерь в трансформаторах, находящихся под нагрузкой, относятся *потери на медь* и *потери на сталь*.

Потери на медь не постоянны; в результате прохождения тока проводники (как правило, медные) нагреваются из-за того, что обладают сопротивлением. Если R_1 и R_2 — это сопротивление первичной и вторичной обмотки, то общие потери на медь составят

$$I_1^2 R_1 + I_2^2 R_2\,.$$

Потери на железо постоянны для заданной частоты и плотности магнитного потока. Существуют два вида потерь на железо: гистерезисные потери и потери на вихревые токи.

- *Гистерезисные потери* — это нагрев сердечника в результате изменения полярности молекул сердечника, которые возникают при изменении магнитного потока. Потери пропорциональны площади гистерезисной петли, и поэтому в качестве материала для сердечников стремятся использовать сплавы железа и никеля, имеющие малые потери, так как гистерезисные петли этих сплавов имеют небольшие площади (гл. 45).
- *Потери на вихревые токи* — это нагрев сердечника в результате возникновения ЭДС не только в обмотках трансформатора, но также и в самом сердечнике. Такие микроЭДС вызывают циркулирующие токи, называемые *вихревыми*. При низком сопротивлении сердечника вихревые токи могут оказаться значительными и вызывать большие потери мощ-

ности и излишний нагрев сердечника. Потери от них можно снизить, если увеличить удельное сопротивление материала сердечника или, что бывает чаще, ламинировать сердечник (то есть расщепить его на тонкие, плоские слои) и поместить между каждой парой расщеплённых слоёв тонкий слой изоляционного материала. Это увеличит сопротивление вихревым токам и уменьшит их величину.

Коэффициент полезного действия трансформатора

Коэффициент полезного действия (КПД) трансформатора

$$\eta = \frac{\text{выходная мощность}}{\text{входная мощность}} = \frac{\text{выходная мощность} - \text{потери}}{\text{входная мощность}},$$

то есть

$$\boxed{\eta = 1 - \frac{\text{потери}}{\text{входная мощность}}}$$

Как правило, КПД трансформатора выражают в процентах. Обычно КПД силовых трансформаторов составляет от 95 до 98%.

Выходная мощность = $V_2 I_2 \cos\varphi_2$.

Общие потери = потери на медь + потери на железо.

Входная мощность = выходная мощность + потери.

Например, определим КПД трансформатора при полной нагрузке, если его коэффициент мощности 0.85, номинальная мощность 200 кВ·А, полные потери на медь — 1.5 кВт, а на железо — 1 кВт.

Выходная мощность при полной нагрузке = $VI\cos\varphi$ =
= (200)(0.85) = 170 кВт.

Общие потери = 1.5 + 1.0 = 2.5 кВт.

Входная мощность = выходная мощность + потери =
= 170 + 2.5 = 172.5 кВт.

Тогда

$$\text{КПД} = \left(1 - \frac{2.5}{172.5}\right) = 1 - 0.01449 = 0.9855, \text{ или}$$

98.55%.

Определим КПД этого же трансформатора, когда его нагрузка уменьшена в 2 раза.

$$\text{Выходная мощность при половинной нагрузке} =$$

$$= \frac{1}{2}(200)(0.85) = 85 \text{ кВт.}$$

Потери на медь (или I^2R потери) пропорциональны квадрату тока.

Значит, потери на медь при половинной нагрузке равны

$$\left(\frac{1}{2}\right)^2(1\,500) = 375 \text{ Вт.}$$

Потери на железо = 1 000 Вт (постоянны).

Общие потери = 375 + 1 000 = 1 375 Вт, или 1.375 кВт.

$$\left.\begin{array}{c}\text{Входная мощность при}\\ \text{половинной нагрузке}\end{array}\right\} = \begin{array}{c}\text{выходная мощность при}\\ \text{половинной нагрузке}\end{array} +$$

$$+ \text{ потери} = 85 + 1.375 = 86.375 \text{ кВт.}$$

Значит,

$$\text{КПД} = 1 - \frac{\text{потери}}{\text{входная мощность}} = \left(1 - \frac{1.375}{86.375}\right) =$$

$$= 0.9841, \text{ или } \mathbf{98.41\%}.$$

Максимальный коэффициент полезного действия

Можно показать, что КПД трансформатора принимает максимальное значение, когда изменяющиеся потери на медь, то есть $(I_1^2R_1 + I_2^2R_2)$, равны постоянным потерям на железо.

Согласование сопротивлений источника питания и нагрузки

Изменение сопротивления нагрузки, с тем чтобы она была равна или почти равна внутреннему сопротивлению источника питания, называется *согласованием*. К случаям, когда согласование сопротивлений имеет большое значение, относятся соединение антенны с передатчиком или приёмником или соединение громкоговорителя с усилителем.

Трансформаторы тогда используют для передачи максимальной мощности.

Внутреннее сопротивление генератора постоянного тока или аккумулятора обычно очень мало. Тогда при попытке сделать со-

противление нагрузки таким же низким, как и внутреннее сопротивление источника питания, возникает перегрузка источника.

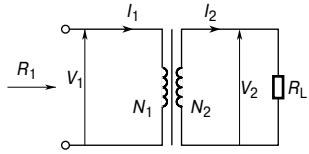

Рис. 60.8

Для корректировки величины сопротивления нагрузки так, чтобы оно согласовывалось с внутренним сопротивлением источника, применяется метод достижения максимума мощности между источником и нагрузкой (см. гл. 53). В качестве устройства согласования сопротивлений можно использовать трансформатор, подсоединив его между нагрузкой и источником. Из схемы, показанной на **Рис. 60.8**, можно вычислить сопротивление R_1:

$$\boxed{R_1 = \left(\frac{N_1}{N_2}\right)^2 R_L}$$

Из уравнения следует, что, изменяя коэффициент трансформации, можно добиться того, чтобы эквивалентное внутреннее сопротивление трансформатора «согласовалось» бы с внутренним сопротивлением нагрузки и был достигнут максимум передаваемой мощности.

Например, если трансформатор с коэффициентом трансформации 4 : 1 подключён к нагрузке с сопротивлением 100 Ом, то эквивалентное входное сопротивление определяется из соотношения

$$R_1 = \left(\frac{N_1}{N_2}\right)^2 R_L = \left(\frac{4}{1}\right)^2 (100) = \mathbf{1\,600\ Ом}.$$

Автотрансформаторы

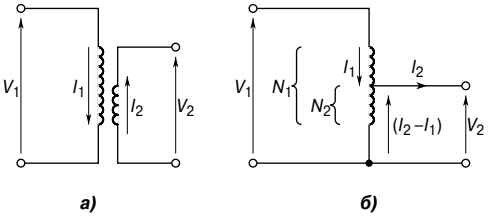

Рис. 60.9

Автотрансформатор — это трансформатор, у которого часть обмотки является общей как для первичной, так и для вторичной цепи. На **Рис. 60.9а** показана схема трансформатора с двумя обмотками, а на **Рис. 60.9б** — схема автотрансформатора.

На последнем из них видно, что вторичная цепь — это часть первичной цепи, при этом ток во вторичной цепи равен $(I_2 - I_1)$. Так как ток в этой части меньше, площадь поперечного сечения провода обмотки можно уменьшить, и от этого уменьшится количество необходимого материала.

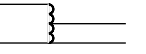

Рис. 60.10

На **Рис. 60.10** изображён символьный знак, которым на схеме обозначают автотрансформатор.

Например, отношение напряжений однофазного автотрансформатора 320 В : 250 В, и он подключён к нагрузке, мощность которой 20 кВ·А при 250 В. Определим ток в каждой части обмотки, если трансформатор идеальный.

Номинальное значение мощности = 20 кВ·А = $V_1 I_1 = V_2 I_2$,

откуда ток первичной обмотки

$$I_1 = \frac{20 \times 10^3}{V_1} = \frac{20 \times 10^3}{320} = \mathbf{62.5\ A},$$

а ток вторичный обмотки

$$I_2 = \frac{20 \times 10^3}{V_2} = \frac{20 \times 10^3}{250} = \mathbf{80\ A}.$$

Тогда ток в общей части обмотки = 80 – 62.5 = **17.5 А**.

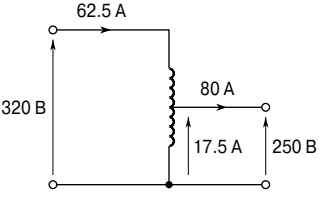

Рис. 60.11

Экономия меди при изготовлении автотрансформаторов

Величины токов в каждой части автотрансформатора показаны на **Рис. 60.11**.

Если выход и коэффициент трансформации по напряжению такие же, как и в трансформаторе с двумя обмотками, то при изготовлении автотрансформатора потребность в медном проводе снижается.

Если

$$\frac{N_2}{N_1} = x \text{, то}$$

(масса меди в автотрансформаторе) = $(1 - x)$ (масса меди в двухобмоточном трансформаторе).

Предположим, что

$$x = \frac{4}{5},$$

тогда

(масса меди в автотрансформаторе) = $\left(1 - \frac{4}{5}\right)$, откуда

(масса меди в автотрансформаторе) =

$= \frac{1}{5}$ (масса меди в двухобмоточном трансформаторе).

Экономия меди составляет 80%.

Если $x = \frac{1}{4}$, то экономится 25% и т. д.

Чем ближе N_1 к N_2, тем больше экономия меди.

Преимущества автотрансформаторов

Автотрансформаторы имеют ряд преимуществ перед двухобмоточными трансформаторами. Это

- экономия материала, так как требуется меньше медного провода (см. выше);
- меньший объём, что является следствием меньшего количества используемого материала;
- более высокий КПД в результате меньших потерь I^2R;
- используя подвижный контакт, можно получить меняющееся выходное напряжение;
- меньшее (в процентах) изменение выходного напряжения ΔV_2.

Недостатки автотрансформаторов

Первичная и вторичная обмотки электрически не изолированы, значит, если во вторичной обмотке цепь размыкается, то на выходе цепи появляется полное первичное напряжение.

Применение автотрансформаторов

Автотрансформаторы используют для уменьшения напряжения при запуске асинхронного двигателя (см. гл. 62) и для связи систем, работающих примерно на одинаковом напряжении.

Изолирующие трансформаторы

Трансформаторы нужны не только для изменения величины тока или напряжения. Они также обеспечивают средства электрической изоляции одной части цепи от другой в условиях, когда между первичной и вторичной обмоткой не должно быть гальванической связи. *Изолирующий трансформатор* — это трансформатор с коэффициентом 1:1. Его основное применение — розетки в ванной комнате, переносные электрические инструменты, модели железных дорог и т. д.

Трёхфазные трансформаторы

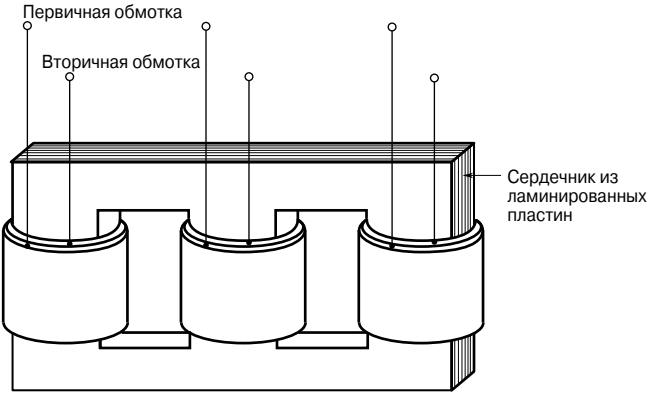

Рис. 60.12

Трёхфазные двухобмоточные трансформаторы применяют в основном при передаче электроэнергии, и, как правило, их изготавливают по типу трансформаторов с сердечником. Такие трансформаторы состоят из трёх пар однофазных обмоток, навитых на единый сердечник, как это показано на **Рис. 60.12**.

Это даёт существенную экономию в количестве используемого железа. Первичная и вторичная обмотки на **Рис. 60.12** прикреплены к верхней части друг друга в форме концентрических цилиндров, как это показано на **Рис. 60.4а**.

Первичные обмотки могут быть соединены треугольником, а вторичные — звездой, или наоборот; возможны также соедине-

ния звезда—звезда или треугольник—треугольник,— всё зависит от применения трансформатора.

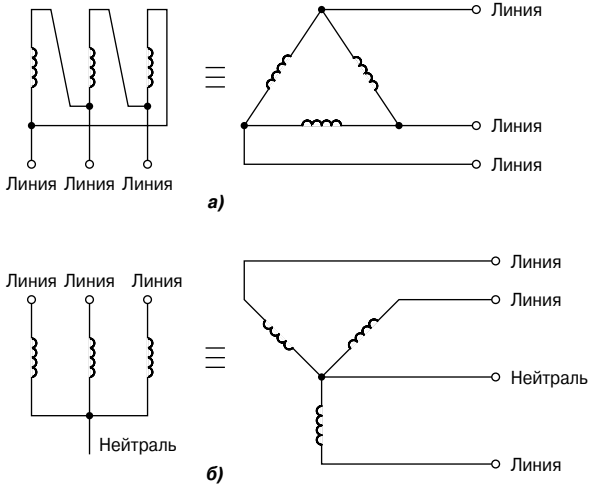

Рис. 60.13

Соединение треугольником показано на **Рис. 60.13а**, а соединение звездой — на **Рис. 60.13б**.

Токовые трансформаторы

Для измерения токов, превышающих 100 А, обычно применяют токовые трансформаторы. При магнитоэлектрическом амперметре постоянного тока с подвижной катушкой ток, необходимый для получения отклонения на всю шкалу, очень мал — обычно несколько миллиампер. Когда надо измерить большой ток, то в цепь добавляют шунтирующий резистор (см. гл. 50). Однако даже с такими резисторами не всегда можно измерить очень большие токи. Когда измеряют переменный ток, шунтирующий резистор неприменим, так как ток, текущий через измерительный прибор, будет зависеть от его импеданса, который зависит от частоты.

В двухобмоточном трансформаторе справедливо соотношение

$$\frac{I_1}{I_2} = \frac{N_2}{N_1},$$

откуда ток вторичной обмотки

$$I_2 = I_1\left(\frac{N_1}{N_2}\right).$$

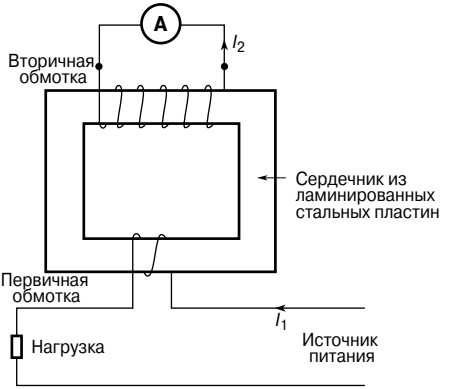

Рис. 60.14

В *токовых трансформаторах* первичная обмотка обычно состоит из двух витков, а вторичная имеет несколько сот витков. Типичное устройство такого трансформатора показано на **Рис. 60.14.**

Например, если первичная обмотка имеет 2 витка, а вторичная 200, то при токе в первичной обмотке 500 А ток во вторичной обмотке равен

$$I_2 = I_1\left(\frac{N_1}{N_2}\right) = (500)\left(\frac{2}{200}\right) = \mathbf{5\ A}.$$

Токовые трансформаторы изолируют амперметр от основной цепи и позволяют использовать стандартный набор амперметров, дающих полное отклонение шкалы 1 А, 2 А или 5 А. В случае очень больших токов вокруг проводника или шины можно приварить сердечник трансформатора. Тогда первичная обмотка будет иметь всего один виток.

Перед тем как удалить амперметр, необходимо закоротить вторичную обмотку. Это следует делать потому, что, когда в первичной обмотке течёт ток, во вторичной могут индуцироваться опасно высокие напряжения, если она не замкнута.

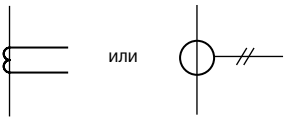

Рис. 60.15

На **Рис. 60.15** показаны символьные обозначения токовых трансформаторов, применяемые для их изображения на схемах.

Трансформаторы напряжения

Для измерения напряжений, превышающих 500 В, зачастую бывает безопаснее использовать *трансформаторы напряжений*. Как правило, это двухобмоточные трансформаторы с большим числом витков в первичной обмотке, которая подсоединена к источнику высокого напряжения, и с малым числом витков во вторичной обмотке.

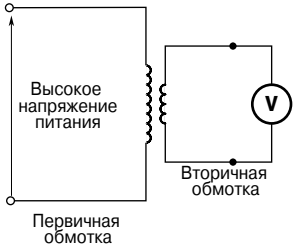

Рис. 60.16

На **Рис. 60.16** показано типичное устройство такого трансформатора.

Так как $\frac{V_1}{V_2} = \frac{N_1}{N_2}$, то напряжение на вторичной обмотке

$$V_2 = V_1\left(\frac{N_2}{N_1}\right).$$

Следовательно, если трансформатор, изображённый на **Рис. 60.16,** имеет 4 000 витков в первичной обмотке и 20 витков во вторичной, то при напряжении 22 кВ в первичной обмотке напряжение во вторичной обмотке определяется из уравнения

$$V_2 = V_1\left(\frac{N_2}{N_1}\right) = (22\,000)\left(\frac{20}{4\,000}\right) = \mathbf{110\ В.}$$

61. МАШИНЫ ПОСТОЯННОГО ТОКА

Введение

Когда на вход машины поступает электроэнергия (то есть на электрические выводы машины подают напряжение), а на её выходе получают механическую энергию (то есть вращающийся вал), такую машину называют *электродвигателем*.

Следовательно, электродвигатель преобразует электрическую энергию в механическую. Принцип работы электродвигателя описан в гл. 47. Когда на вход электрической машины поступает механическая энергия (то есть, допустим, дизельный двигатель, соединённый с машиной валом), а на выходе снимают электрическую энергию, (то есть напряжение, возникающее на электрических выводах машины), то такую машину называют *генератором*.

Следовательно, генератор преобразует механическую энергию в электрическую.

Принцип работы генератора объясняется в гл. 48.

Механическое действие электрического тока

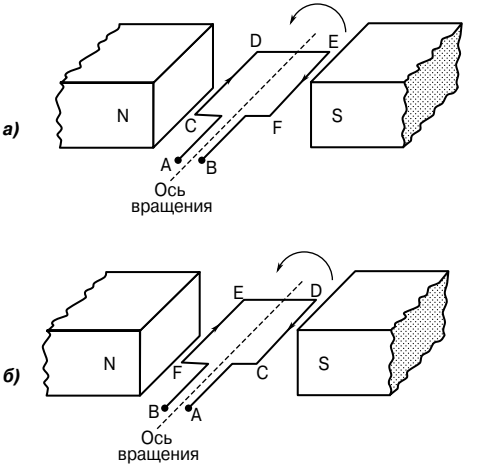

Рис. 61.1

В электродвигателях проводники с током вращаются в постоянном магнитном поле. На **Рис. 61.1** показан проводник, образующий одноконтурную петлю, заключённую между постоянными магнитами.

Постоянное напряжение подаётся к точкам A и B.

В результате взаимодействия магнитного поля двух магнитов и магнитного поля, возникшего вследствие протекающего в петле тока, на петлю действует сила *F*. Эта сила пропорциональна плотности магнитного потока *B*, силе тока *I* и рабочей длине проводника *l*, то есть

$$F = BIl.$$

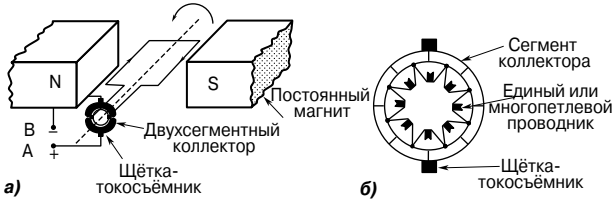

Рис. 61.2

Сила *F* состоит из двух составляющих: одна действует вертикально вниз благодаря току, текущему от C к D, а другая действует вертикально вверх благодаря току, текущему от E к F (по правилу левой руки). Если петля свободно вращается, то при повороте на 180° проводники займут положение, показанное на **Рис. 61.1б**. Чтобы вращение продолжилось в том же направлении, необходимо, чтобы ток изменил направление и был направлен от D к C и от F к E, как показано на **Рис. 61.1б**. Изменение направления тока, называемое переключением, достигается переменой полярности приложенного напряжения.

Из **Рис. 61.2а** видно, что с появлением напряжения на выводах A и B контур под действием возникших сил начинает вращение против часовой стрелки. Достигнув вертикального положения, контур должен остановиться, поскольку вращающий момент в этом положении уменьшится до нуля. Чтобы движение продолжалось, коллектор, вращающийся вместе с контуром, должен быть разделён на два сектора, благодаря чему при достижении контуром вертикального положения происходит смена полярности напряжения в контуре. Ток в проводнике контура меняет направление, силы, действующие на него, также меняют направление, заставляя вращаться контур против часовой стрелки до следующего вертикального положения, где направление тока вновь меняется, и ситуация повторяется.

Следовательно, существуют силы, придающие постоянное вращение в направлении против часовой стрелки. Показанное на **Рис. 61.2а** устройство называется *двухсегментным коллектором*.

Напряжение к вращающимся элементам передаётся с помощью стационарных *щёток* (как правило, это графитовые блоки), которые скользят по материалу коллектора (обычно это медь) во время вращения рамки.

На практике конструкция вращающихся частей машин постоянного тока состоит из многих проводников, подсоединённых ко многим сегментам коллектора. На **Рис. 61.2б** схематично показан пример *многосегментного коллектора*.

Плохое контактирование приводит к искрению, возникающему на задней кромке щёток. Конструкцию можно улучшить с помощью *добавочных полюсов* (расположенных между каждой парой основных полюсов), щёток с высоким сопротивлением или с помощью щёток, перекрывающих несколько сегментов коллектора.

Устройство машины постоянного тока

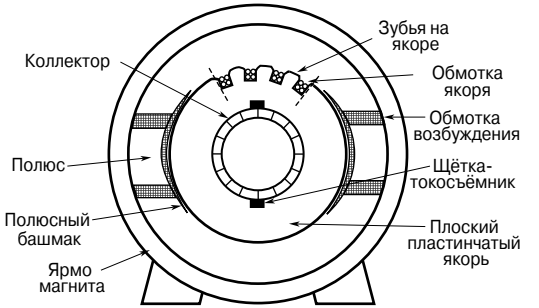

Рис. 61.3

На **Рис. 61.3** показаны основные части машины постоянного тока. К ним относятся:

во-первых, стационарная часть, называемая *статором* и включающая:

- стальное кольцо, называемое *станиной*;
- *магнитные полюсы*, закреплённые на станине;
- *обмотки подмагничивания*, то есть много витков проводника, навитых вокруг сердечника полюса; проходящий через этот проводник ток образует электромагнит (а не постоянные магниты, показанные на **Рис. 61.1** и **Рис. 61.2**);

во-вторых, вращающаяся часть, называемая *якорем* (ротором), закреплённым на шейках вала, расположенных в станине. Эта часть состоит из:

- цилиндра, называемого *якорем*, изготовленного из железных или стальных пластин, в котором сформированы зубья;

- обмоток якоря, образующих систему из одного или нескольких проводников, размещённых в пазах между зубьями;
- коллектора.

Обмотки якоря можно разделить на две группы в зависимости от способа подсоединения проводов к коллектору. К этим группам относятся волновые и петлевые обмотки.

В *волновых обмотках* есть две параллельные дорожки, не зависящие от числа полюсов. Каждая дорожка обеспечивает половину общего тока на выходе. Генераторы с волновыми обмотками производят высокое напряжение при низком выходном токе.

В *петлевых обмотках* параллельных дорожек столько, сколько в машине полюсов. Общий ток на выходе делится между дорожками. Генераторы с петлевыми обмотками производят большой ток при низком выходном напряжении.

Параллельные, последовательные и смешанные обмотки

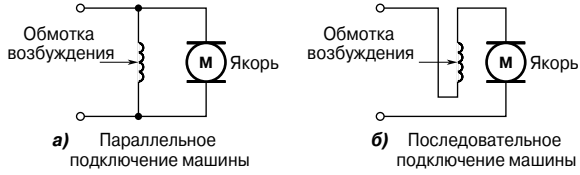

Рис. 61.4

Когда обмотка возбуждения машины постоянного тока соединена с якорем параллельно, как это показано на **Рис. 61.4а**, её называют машиной с *параллельной обмоткой*.

Если обмотка возбуждения соединена с якорем последовательно, как, показано на **Рис. 61.4б,** то такую машину называют машиной с *последовательной обмоткой*. В машине со *смешанной обмоткой* есть и тот, и другой вид обмотки.

В зависимости от типа обмотки машины различается и характер работы машины под нагрузкой. Поведение машины постоянного тока в различных условиях показывается схематично на графиках, называемых *характеристическими кривыми* или характеристиками. Данные в следующих разделах характеристики — теоретические, так как они не учитывают реакцию якоря.

Реакция якоря — это эффект, заключающийся в том, что магнитное поле, создаваемое якорем, берёт на себя магнитное поле, создаваемое системой возбуждения. В генераторе реакция якоря вызывает уменьшение выходного напряжения, а в электродвигателе она вызывает увеличение скорости.

Предотвратить эффект реакции якоря можно с помощью установки компенсирующих обмоток, расположенных в щелях лицевой поверхности полюса.

ЭДС, генерируемая обмотками якоря

Если Z — число проводников якоря,

Ф — полезный магнитный поток, приходящийся на один полюс, измеряемый в веберах [Вб],

p — число пар полюсов,

n — скорость якоря, измеряемая в оборотах в секунду [об/с],

c — число параллельных дорожек через обмотку между положительными и отрицательными щётками, тогда генерируемая ЭДС

$$\boxed{E = \frac{2p\Phi nZ}{c}} \qquad (1)$$

где $c = 2$ — для волновой обмотки,

$c = 2p$ — для петлёвой обмотки.

Например, у восьмиполюсного якоря с петлевой обмоткой имеется 1 200 проводников, а магнитный поток из расчёта на один полюс равен 0.03 Вб. Определим ЭДС, генерируемую при скорости вращения якоря 500 об/с.

Для машины с петлевой обмоткой

$$E = \frac{2p\Phi nZ}{c} = \frac{2p\Phi nZ}{2p},$$

то есть

$$E = \Phi nZ = (0.03)\left(\frac{500}{60}\right)(1\,200) = \mathbf{300\ В}.$$

Если якорь имеет волновую обмотку (для волновой обмотки $c = 2$), то генерируемая ЭДС

$$E = \frac{2p\Phi nZ}{c} = \frac{2p\Phi nZ}{2} =$$

$$= p\Phi nZ = (4)(\Phi nZ) = (4)(300) = \mathbf{1\,200\ В}.$$

Так как в уравнении (1) Z, p и c — постоянные для заданной машины, то $E \sim \Phi n$.

Однако $2\pi n$ равно угловой скорости ω (в радианах в секунду), следовательно, генерируемая ЭДС пропорциональна Ф и ω, то есть

$$\boxed{E \sim \Phi\omega} \qquad (2)$$

Генераторы постоянного тока

Генераторы *постоянного тока* классифицируют по способу возбуждения магнитного поля.

Во-первых, это генераторы *с независимым возбуждением*, где обмотки возбуждения соединены с источником питания иначе, чем якорь собственной машины.

Во-вторых, это генераторы *с самовозбуждением*, где обмотки возбуждения получают питание от якоря собственной машины и которые в свою очередь подразделяются на генераторы параллельного, последовательного и смешанного возбуждения.

Типы генераторов постоянного тока и их характеристики

Генератор с независимым возбуждением

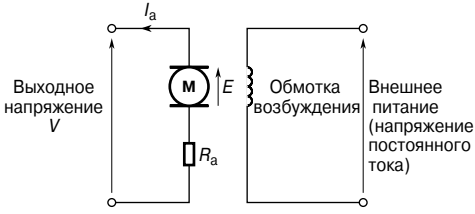

Рис. 61.5

Схема типичного генератора *с независимым возбуждением* показана на **Рис. 61.5**.

Когда нагрузку подсоединяют к выводам якоря, появляется ток нагрузки I_a. Напряжение V на выводе окажется меньше величины ЭДС при разомкнутой цепи (E) вследствие падения напряжения, вызванного током, текущим через сопротивление якоря, показанного как R_a, то есть выходное напряжение

$$V = E - I_a R_a$$

Тогда генерируемая ЭДС

$$E = V + I_a R_a \qquad (3)$$

<u>*Характеристики*</u>

К двум основным характеристикам генератора относят:

- зависимость генерируемого напряжения от тока возбуждения, называемую *характеристикой холостого хода*;

- зависимость выходного напряжения от тока нагрузки, называемую *характеристикой нагрузки* или *выходной характеристикой*.

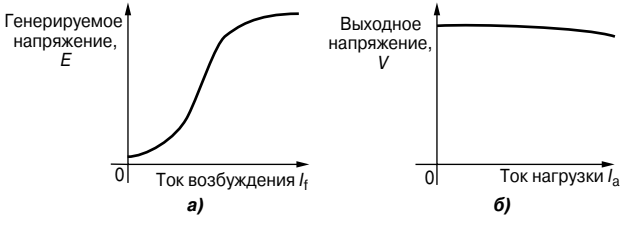

Рис. 61.6

Типичная характеристика холостого хода генератора с независимым возбуждением показана на **Рис. 61.6а**, а типичная характеристика нагрузки — на **Рис. 61.6б**.

Генератор с независимым возбуждением применяют только в отдельных случаях, когда, например, требуется широкий диапазон изменения выходного напряжения или когда требуется точное управление током возбуждения.

Недостаток этих генераторов состоит в необходимости отдельного источника питания постоянного тока.

Генератор параллельного возбуждения

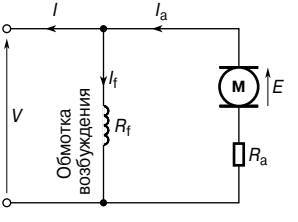

Рис. 61.7

В генераторе *параллельного возбуждения* обмотка намагничивания соединена параллельно с якорем, как это видно на **Рис. 61.7**.

Обмотка имеет относительно высокое сопротивление, и, следовательно, ток возбуждения — это только часть тока в обмотке якоря. Для схемы на **Рис. 61.7** имеем
выходное напряжение

$$V = E - I_a R_a ,$$

откуда генерируемая ЭДС

$$E = V + I_a R_a .$$

По закону Кирхгофа для тока

$$I_a = I_f + I,$$

где I_a — ток в обмотке якоря,

I_f — ток возбуждения $\left(= \dfrac{V}{R}\right)$,

I — ток нагрузки.

Характеристики

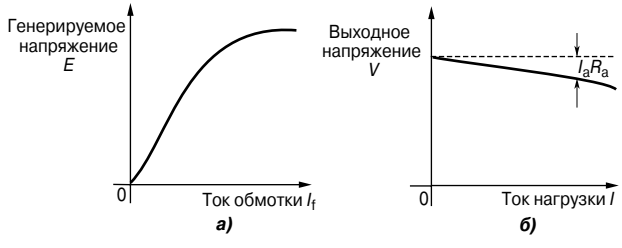

Рис. 61.8

Генерируемая ЭДС E пропорциональна $\Phi\omega$, следовательно, скорость постоянна, так как $\omega = 2\pi n$, $E \sim \Phi$. Поток Φ пропорционален току возбуждения I_f до тех пор, пока не возникает магнитное насыщение стального магнитопровода, и тогда характеристика холостого хода принимает вид, показанный на **Рис. 61.8а**.

Так как ток нагрузки в генераторе с постоянным током возбуждения, работающего с постоянной скоростью, растёт, ток в обмотке якоря увеличивается, и, следовательно, падение напряжения на якоре I_aR_a увеличивается. Генерируемое напряжение E больше, чем окончательное напряжение V, и уравнение напряжения для цепи с якорем определяется соотношением

$$V = E - I_aR_a .$$

Так как E в данном случае величина постоянная, то с увеличением тока нагрузки напряжение V уменьшается. Характеристика нагрузки показана на **Рис. 61.8б**. У многих реальных генераторов параллельного возбуждения падение напряжения находится в пределах примерно 10% от напряжения без нагрузки до напряжения полной нагрузки.

Этот тип генераторов на практике используют чаще других, однако необходимо следить, чтобы величина тока нагрузки была значительно ниже максимального значения. Тогда можно избежать излишних колебаний выходного напряжения.

Обычно эти генераторы применяют для зарядки батарей и в автомобильных двигателях.

Генератор последовательного возбуждения

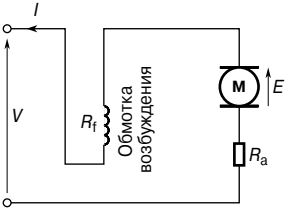

Рис. 61.9

Характеристики

В генераторе *последовательного возбуждения* обмотки намагничивания последовательно соединены с якорем, как это видно на **Рис. 61.9**.

Нагрузочная характеристика — это зависимость выходного напряжения от тока нагрузки. Генерируемая ЭДС E пропорциональна $\Phi\omega$, и при постоянной скорости ω ($= 2\pi n$) постоянна. Следовательно, E пропорциональна Φ. Для величин тока ниже магнитного насыщения статора, полюсов, воздушных зазоров и сердечника якоря поток Φ пропорционален току, а значит, $E \sim \Phi$. Для величин тока выше тех, которые приводят к магнитному насыщению, генерируемая ЭДС примерно постоянна.

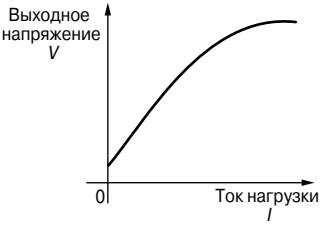

Рис. 61.10

В машине с последовательным возбуждением величины сопротивления обмотки возбуждения и сопротивления якоря малы, и, следовательно, выходное напряжение V почти приближается к значению E. Типичная нагрузочная характеристика генератора последовательного возбуждения показана на **Рис. 61.10**.

В таком генераторе обмотка намагничивания соединена последовательно с якорем, и, когда выводы разомкнуты, ток возбуждения получить невозможно, поэтому нельзя получить и характеристику холостого хода. На практике генераторы последовательного возбуждения используются редко, но их можно рассматривать в качестве «усилителей» в линиях электропередачи постоянного тока.

Генератор смешанного возбуждения

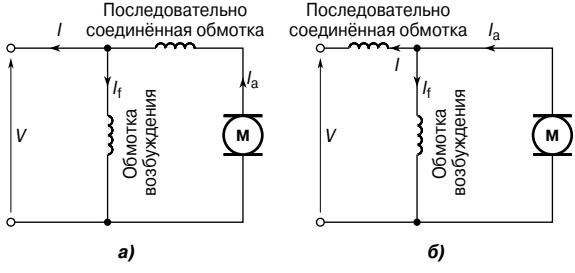

Рис. 61.11

Генератор *смешанного возбуждения* содержит соединения двух типов, сочетающих в себе параллельные и последовательные обмотки так, чтобы извлечь преимущества каждого вида соединения. На **Рис. 61.11а** показан генератор смешанного возбуждения с *длинным шунтом*, а на **Рис. 61.11б** — генератор смешанного возбуждения с *коротким шунтом*. Последний находит наиболее широкое применение.

Например, генератор смешанного возбуждения с коротким шунтом потребляет ток 80 А при напряжении 200 В. Определим ЭДС, если сопротивление обмотки возбуждения R_f = 40 Ом, последовательное сопротивление обмотки короткого шунта R_{Se} = 0.02 Ом, сопротивление якоря R_a = 0.04 Ом.

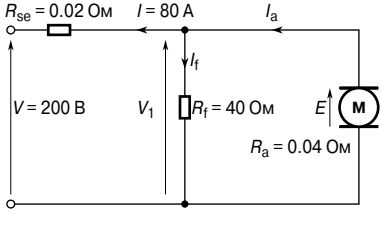

Рис. 61.12

Электрическая схема с приведёнными параметрами приведена на **Рис. 61.12**.

Падение напряжения на последовательной обмотке

$$IR_{Se} = (80)(0.02) = 1.6 \text{ В}.$$

Напряжение на обмотке возбуждения определяется напряжением на якоре

$$V_1 = 200 + 1.6 = 201.6 \text{ В}.$$

Ток возбуждения

$$I_f = \frac{V_1}{R_f} = \frac{201.6}{40} = 5.04 \text{ A}.$$

Ток якоря

$$I_a = I + I_f = 80 + 5.04 = 85.04 \text{ A}.$$

Тогда генерируемая ЭДС

$$E = V_1 + I_a R_a = 201.6 + (85.04)(0.04) = \mathbf{205\ В}.$$

Характеристики

В машине смешанного возбуждения с согласованным включением обмоток магнитный поток, производимый полями параллельной и последовательной обмоток, является дополнительным. В эту группу входят машины с *перекомпаундированным*, *недокомпаундированным* и *плоскокомпаундированным* возбуждением, — степень *компаундированности* (смешанности) зависит от числа витков провода на последовательной обмотке.

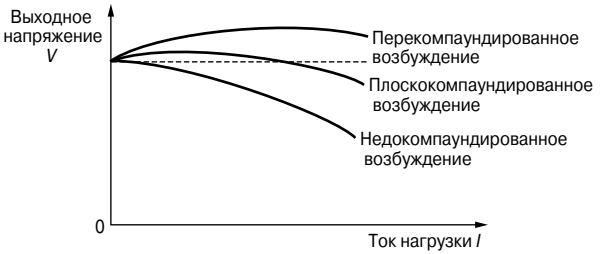

Рис. 61.13

Большое число витков последовательной обмотки приводит к перекомпаундированной характеристике, показанной на **Рис. 61.13**.

Здесь выходное напряжение при полной нагрузке превышает напряжение без нагрузки. В плоскокомпаундированном генераторе напряжение на выводах при полной нагрузке приблизительно равно напряжению без нагрузки, как показано на **Рис. 61.13**.

В недокомпаундированном генераторе напряжение при полной нагрузке меньше, чем напряжение без нагрузки, как видно на **Рис. 61.13**. Однако даже эта последняя характеристика немного лучше, чем характеристика генератора с параллельным возбуждением.

Генераторы смешанного возбуждения применяются в аппаратах дуговой электросварки, в системах освещения и морском оборудовании.

Потери мощности в машинах постоянного тока

Как уже говорилось ранее, генератор — это машина для преобразования механической энергии в электрическую, а электродвигатель — машина для преобразования электрической энергии в механическую. При такого рода преобразованиях возникают определённые потери мощности, главным образом в виде тепла.

К основным видам потерь относят:

- *потери на медь* в обмотке из-за омических (I^2R), а следовательно, и тепловых потерь в обмотках якоря и электромагнита;
- *потери на сталь* (или в сердечнике) из-за гистерезисных потерь и вихревых токов в якоре. Эти потери можно уменьшить, если якорь готовить из пластин стали, легированной кремнием, обладающих высоким сопротивлением и низкими гистерезисными потерями. При постоянной скорости вращения якоря потери на сталь считаются постоянными;
- *потери на трение* и сопротивление воздуха из-за трения щёток и шейки вала и сопротивления воздуха относительно движущихся деталей. При постоянной скорости вращения якоря эти потери считаются постоянными;
- *потери на контакт* между щётками и коллектором. Эти потери примерно пропорциональны току нагрузки.

Общие потери машины могут оказаться значительными. Как правило, коэффициент полезного действия электрических машин составляет от 80 до 90%.

Коэффициент полезного действия генератора постоянного тока

Коэффициент полезного действия (КПД) электрической машины определяется отношением выходной мощности к входной, обычно выражаемым в процентах. Для обозначения этой величины используется греческая буква «η», и так как это отношение двух одноимённых величин, то есть $\frac{\text{мощность}}{\text{мощность}}$, то КПД — безразмерная величина. Значит, коэффициент полезного действия

$$\boxed{\eta = \left(\frac{\text{выходная мощность}}{\text{входная мощность}}\right) \times 100\%}$$

Если суммарное сопротивление цепи якоря (включая сопротивление контакта щёток) равно $R_а$, то потери в цепи якоря равны $I_а^2 R_а$.

Если выходное напряжение равно V, а ток в параллельной цепи возбуждения равен I_f, то потери в параллельной цепи равны $I_f V$.

Если сумма потерь на сталь, на трение и на сопротивление воздуха равна C, тогда суммарные потери равны

$$I_a^2 R_a + I_f V + C$$

($I_a^2 R_a + I_f V$ — это фактически «потери на медь»).

Если ток на выходе равен I, тогда

$$\text{выходная мощность} = VI,$$

$$\text{суммарная входная мощность} = VI + I_a^2 R_a + I_f V + C.$$

Тогда КПД электрических машин

$$\boxed{\eta = \frac{\text{выход}}{\text{вход}} = \left(\frac{VI}{VI + I_a^2 R + I_f V + C}\right) \times 100\%} \qquad (4)$$

Например, генератор с параллельным возбуждением мощностью 10 кВт имеет сопротивление цепи якоря 0.75 Ом, а сопротивление обмотки возбуждения — 125 Ом. Выходное напряжение при полной нагрузке — 250 В. Определим КПД генератора при полной нагрузке, полагая, что потери на сталь, на трение и на сопротивление воздуха равны 600 Вт.

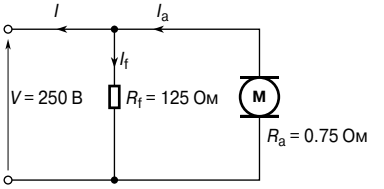

Рис. 61.14

Электрическая схема с приведёнными параметрами приведена на **Рис. 61.14**.

$$\text{Выходная мощность} = 10\,000 \text{ Вт} = VI,$$

откуда ток нагрузки

$$I = \frac{10\,000}{V} = \frac{10\,000}{250} = 40 \text{ А}.$$

Ток в цепи возбуждения

$$I_f = \frac{V}{R_f} = \frac{250}{125} = 2 \text{ А}.$$

Ток якоря

$$I_a = I_f + I = 2 + 40 = 42 \text{ A}.$$

Тогда коэффициент полезного действия

$$\eta = \left(\frac{VI}{VI + I_a^2 R + I_f V + C}\right) \times 100\% =$$

$$= \left(\frac{10\,000}{10\,000 + (42)^2(0.75) + (2)(250) + 600}\right) \times 100\% =$$

$$= \mathbf{80.50\%}.$$

Коэффициент полезного действия генератора максимален, когда выполняется равенство

$$I_a^2 R_a = VI_f + C,$$

то есть когда переменные потери равны постоянным потерям.

Электродвигатель постоянного тока

Устройство *электродвигателя постоянного тока* такое же, как устройство генератора постоянного тока. Единственное отличие заключается в том, что в генераторе ЭДС выше, чем выходное напряжение, в то время как в электродвигателе ЭДС ниже, чем выходное напряжение.

Электродвигатели постоянного тока часто применяют на электростанциях в системах управления аварийными насосами, приводимыми в действие для защиты жизненно важного оборудования и всего производства, в тех случаях, когда отказывают обычные насосы или источники питания переменного тока.

Противо-ЭДС и полная электрическая мощность

Когда якорь электродвигателя постоянного тока вращается, в его проводниках индуцируется ЭДС. По закону Ленца это индуцирует ЭДС, противоположно направленную напряжению V, и такая ЭДС называется *противо-ЭДС*. Тогда

$$\boxed{V = E + I_a R_a} \quad \text{или} \quad \boxed{E = V - I_a R_a} \qquad (5)$$

Из уравнения (5) в случае электродвигателя постоянного тока напряжение питания

$$V = E + I_a R_a.$$

Умножая каждую из величин на I_a, получаем

$$VI_a = EI_a + I_a^2 R_a.$$

Выражение $VI_а$ называют *полной электрической мощностью*, подаваемой на якорь; выражение $I_а^2 R_а$ отражает потери на сопротивлении якоря, а выражение $EI_а$ — механическую мощность, развиваемую якорем.

Вращающий момент электродвигателя

Если M — *вращающий момент*, измеряемый в ньютон-метрах [Н·м], то выделяемая механическая мощность равна $M\omega$ ватт (гл. 28).

Следовательно,

$$M\omega = 2\pi n M = EI_а,$$

откуда

$$\boxed{M = \frac{EI_а}{2\pi n}} \qquad (6)$$

Из уравнения (1) генерируемая ЭДС

$$E = \frac{2p\Phi nZ}{c},$$

тогда, используя уравнение (6), имеем

$$2\pi n M = EI_а = \left(\frac{2p\Phi nZ}{c}\right) I_а.$$

Следовательно, вращающий момент

$$M = \frac{\left(\frac{2p\Phi nZ}{c}\right)}{2\pi n} I_а,$$

или

$$\boxed{M = \frac{p\Phi ZI_а}{\pi c}} \qquad (7)$$

Для каждой данной машины Z, c и p имеют фиксированные значения.

Отсюда, вращающий момент

$$\boxed{M \sim \Phi I_а} \qquad (8)$$

Например, электродвигатель постоянного тока с восемью полюсами имеет якорь с волновой обмоткой с 900 проводниками. Полезный магнитный поток, приходящийся на один полюс, равен 25 мВб. Определим вращающий момент, возникающий, когда в каждом проводнике якоря течёт ток 30 А.

Так как для волновой обмотки с = 2, то вращающий момент

$$M = \frac{p\Phi Z I_a}{\pi c} = \frac{(4)(25 \times 10^{-3})(900)(30)}{\pi(2)} = \mathbf{429.7\ Н{\cdot}м}.$$

Типы электродвигателей и их характеристики

Электродвигатель параллельного возбуждения

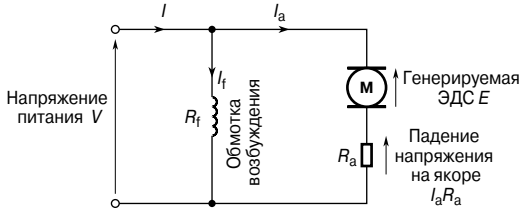

Рис. 61.15

В электродвигателе *параллельного возбуждения* обмотка возбуждения соединена параллельно с якорем, как показано на **Рис. 61.15**.

Для показанной на **Рис. 61.15** схеме напряжение питания

$$V = E + I_a R_a ,$$

откуда генерируемая ЭДС

$$E = V - I_a R_a .$$

По закону Кирхгофа ток в цепи питания

$$I = I_a + I_f .$$

Характеристики

Две основные характеристики — это зависимость вращающего момента от тока в якоре и зависимость скорости вращения от тока в якоре. Из этих двух характеристик можно вывести зависимость скорости от вращающего момента.

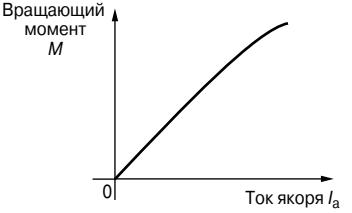

Рис. 61.16

- Теоретически характеристику «вращающий момент/скорость якоря» можно вывести из выражения $T \sim \Phi I_a$. Для электродвигателя параллельного возбуждения обмотка возбуждения параллельно соединена с якорной схемой, и, следовательно, прикладываемое напряжение даёт постоянный ток возбуждения, то есть электродвигатель параллельного возбуждения — это машина с постоянным магнитным потоком. А если это так, то $M \sim I_a$. Эта характеристика показана на **Рис. 61.16**.

- Якорная схема электродвигателя постоянного тока обладает активным сопротивлением, определяемым сопротивлениями обмотки якоря и щёток и равным R_a Ом. С протеканием тока якоря I_a из-за этого сопротивления возникает падение напряжения, равное I_aR_a вольт. В схеме на **Рис. 61.15** для лучшего понимания сопротивление якоря показано как отдельный резистор в якорной цепи.

Хотя в данном случае рассматривается электродвигатель, тем не менее проводники якоря, вращающиеся в магнитном поле, генерируют напряжение $E \sim \Phi\omega$.

Из уравнения (5)

$$E = V - I_aR_a.$$

Однако

$$E \sim \Phi n,$$

откуда

$$n \sim \frac{E}{\Phi},$$

то есть, имея в виду уравнение (5), скорость вращения

$$n \sim \frac{E}{\Phi} \sim \frac{V - I_aR_a}{\Phi}. \qquad (9)$$

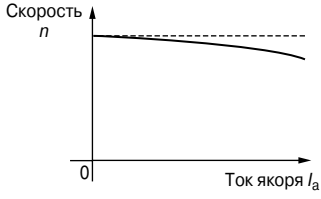

Рис. 61.17

Для электродвигателя с параллельным возбуждением V, Φ и R_a — величины постоянные, значит, с увеличением тока якоря I_a увеличивается I_aR_a, а $(V - I_aR_a)$ уменьшается, и, сле-

довательно, скорость, пропорциональная этой величине, также уменьшается, что показано на **Рис. 61.17**.

Когда нагрузка на вал электродвигателя растёт, I_a увеличивается и скорость немного падает. На практике в большинстве электродвигателей параллельного возбуждения скорость падает примерно на 10% между режимом без нагрузки и с полной нагрузкой. Так как это довольно незначительное падение, электродвигатели параллельного возбуждения, как правило, считаются машинами с постоянной скоростью вращения якоря и могут применяться для управления токарными станками, линиями валов, вентиляторами, конвейерными лентами, насосами, компрессорами, бурильными машинами и т. д.

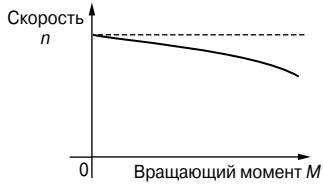

Рис. 61.18

- Так как вращающий момент пропорционален току якоря (см. выше), теоретическую характеристику «скорость/вращающий момент», показанную на **Рис. 61.18,** можно построить из характеристик «вращающий момент/ток якоря» и «скорость вращения/ток якоря».

Электродвигатель последовательного возбуждения

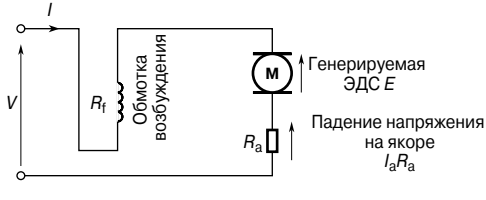

Рис. 61.19

В *электродвигателе последовательного возбуждения* обмотка возбуждения соединена с якорем последовательно, как показано на **Рис. 61.19**.

Напряжение питания

$$V = E + I(R_a + R_f),$$

откуда генерируемая ЭДС

$$E = V - I(R_a + R_f).$$

Характеристики

В электродвигателе последовательного возбуждения ток якоря течёт в обмотке возбуждения и, следовательно, равен току в цепи питания I.

Характеристика «вращающий момент/ток»

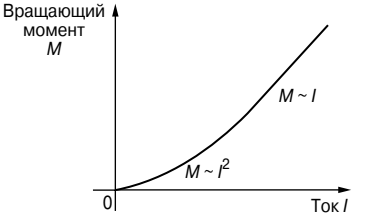

Рис. 61.20

Ранее было показано, что вращающий момент $M \sim \Phi I_a$. Так как ток якоря и ток возбуждения в такой машине равны току I, то $M \sim \Phi I$ в ограниченном диапазоне до того, как достигается магнитное насыщение магнитной цепи в электродвигателе (то есть на линейной части B-H кривой магнитной цепи — станина статора, полюсы, воздушные зазоры, щётки и якорь). Следовательно, $\Phi \sim I$ и $M \sim I^2$.

После магнитного насыщения Ф становится практически постоянной и $M \sim I$. На **Рис. 61.20** показана теоретическая характеристика «вращающий момент/ток».

Характеристика «скорость/ток»

В уравнении (9) показано, что

$$n \sim \frac{V - I_a R_a}{\Phi}.$$

В электродвигателе с последовательным возбуждением $I_a = I$ и магнитный поток ниже уровня магнитного насыщения, поэтому $\Phi \sim I$.

Следовательно,

$$n \sim \frac{V - IR}{I},$$

где R — суммарное сопротивление последовательной обмотки и якорной цепи.

Так как IR мало по сравнению с V, справедливо приблизительное соотношение для скорости

$$n \sim \frac{V}{I} \sim \frac{1}{I}, \text{ так как } V \text{ постоянная.}$$

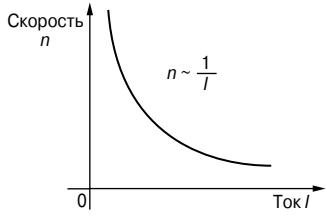

Рис. 61.21

Теоретическая характеристика «скорость вращения/ток» показана на **Рис. 61.21**.

Высокая скорость при малом токе показывает, что этот тип электродвигателя не должен работать с очень малыми нагрузками, и такие электродвигатели непременно фиксированно сопряжены с их нагрузками.

Характеристика «скорость/вращающий момент»

Теоретически такая характеристика может вытекать из двух первых, если для разных значений тока получить вращающий момент и скорость и нанести координаты на характеристику «скорость/вращающий момент». На **Рис. 61.22** показана типичная характеристика «скорость вращения/вращающий момент».

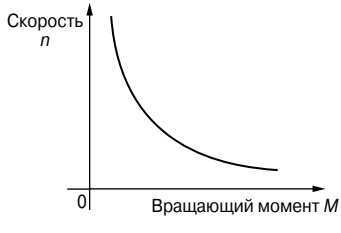

Рис. 61.22

При запуске электродвигателя последовательного возбуждения нужен большой ток, и характеристика на **Рис. 61.20** показывает, что электродвигатель с последовательным возбуждением имеет большой вращающий момент при большом токе. Поэтому эти электродвигатели применяют в устройствах, где требуется большая тяга (например, в поездах, молоковозах и т. д.), используют в кранах и подъёмниках, где необходим большой начальный вращающий момент.

Электродвигатель смешанного возбуждения

Существует два типа *электродвигателей смешанного возбуждения:*

- с *согласованно включёнными обмотками*, где последовательная обмотка соединена так, что поле, возникающее в ней, благоприятствует полю, возникшему в параллельной обмотке;
- с *дифференциально включенными обмотками*, где последовательная обмотка соединена так, что поле, возникающее в ней, противостоит полю, возникающему в параллельной обмотке.

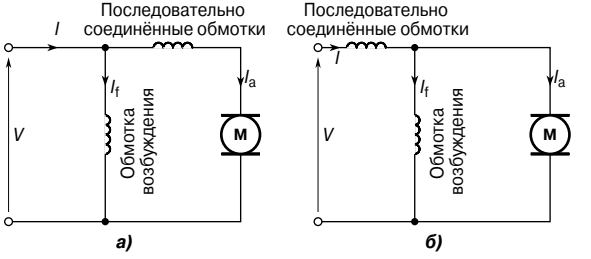

Рис. 61.23

Характеристики

На **Рис. 61.23а** показана схема электродвигателя смешанного возбуждения с *длинным шунтом*, а на **Рис. 61.23б** — с *коротким шунтом*.

Электродвигатель со смешанным возбуждением имеет как последовательную, так и параллельную обмотку (то есть одна обмотка соединена с якорем последовательно, а другая — параллельно), и обычно проводники навиты так, чтобы его характеристики были похожи по форме на характеристики электродвигателя последовательного возбуждения (см. **Рис. 61.20**, **Рис. 61.21**, **Рис. 61.22**).

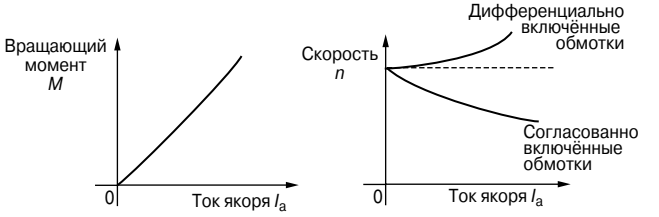

Рис. 61.24

Чтобы удержать скорость в режиме без нагрузки в безопасных пределах, число витков параллельной обмотки ограниченно. Однако, изменяя число витков в последовательных и параллельных обмотках и направления магнитных полей, создаваемых этими обмотками (благоприятствующих или препятствующих), можно получить семейства характеристик, приспособленных к любым условиям применения. Обычно электродвигатели со смешанным возбуждением применяются для тяжёлых режимов работы, особенно там, где большая нагрузка может возникнуть внезапно. Например, их используют для управления поршневыми насосами, прессами, шестерёночными подъёмниками, конвейерами, кранами и т. д. На **Рис. 61.24** показаны типичные характеристики вращающего момента и скорости электродвигателя.

Коэффициент полезного действия электродвигателей постоянного тока

Как было показано ранее, *коэффициент полезного действия электродвигателя постоянного тока* равен

$$\eta = \frac{\text{выходная мощность}}{\text{входная мощность}} \times 100\%.$$

$$\text{Общие потери электродвигателя} = I_a^2 R_a + I_f V + C,$$

где C — сумма потерь на сталь, на трение и на сопротивление воздуха.

Для электродвигателя

$$\text{входная мощность} = VI,$$

$$\text{выходная мощность} = VI - \text{потери} =$$

$$= VI - I_a^2 R_a - I_f V - C.$$

Тогда коэффициент полезного действия

$$\boxed{\eta = \left(\frac{VI - I_a^2 R_a - I_f V - C}{VI}\right) \times 100\%} \qquad (10)$$

Например, электродвигатель последовательного возбуждения, находящийся под нагрузкой, имеет скорость вращения 30 об/с и потребляет при этом ток 10 А при напряжении питания 400 В. Определим коэффициент полезного действия, если общее сопротивление электродвигателя равно 2 Ом, а потери на сталь, на трение и на сопротивление воздуха достигают 300 Вт.

Коэффициент полезного действия равен

$$\eta = \left(\frac{VI - I^2 R - C}{VI}\right) \times 100\% =$$

$$= \left(\frac{(400)(10) - (10)^2(2) - 300}{(400)(10)}\right) \times 100\% =$$

$$\mathbf{= 87.5\%}.$$

КПД электродвигателя максимален, когда выполняется условие

$$I_a^2 R_a = I_f V + C.$$

Стартёр электродвигателя постоянного тока

Если электродвигатель постоянного тока со стационарным якорем подключить непосредственно к источнику питания, скорее всего предохранители электродвигателя сгорят. Это произойдёт потому, что сопротивление якоря мало (зачастую меньше одного ома). Следовательно, в тот момент, когда переключатель замыкается для запуска электродвигателя, в цепь якоря следует добавить дополнительное сопротивление.

С увеличением скорости электродвигателя проводники якоря пересекают магнитный поток, и генерируется напряжение, действующее противоположно приложенному напряжению, что ограничивает ток якоря. Следовательно, величину дополнительного сопротивления якоря можно после запуска уменьшить.

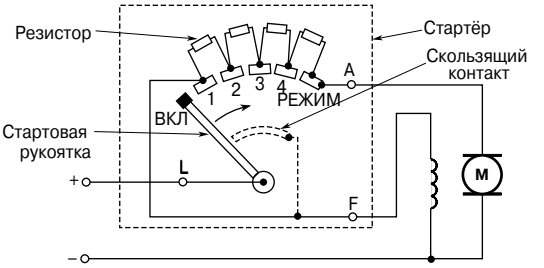

Рис. 61.25

Когда при нормальной скорости индуцированная ЭДС принимает постоянную величину, в цепи якоря уже не требуется никакого дополнительного сопротивления. Для реализации этого меняющегося сопротивления в цепи электродвигателя постоянного тока при старте применяется *стартёр*, показанный на **Рис. 61.25**.

Чтобы запустить электродвигатель, пусковая рукоять двигается медленно в направлении против часовой стрелки. В случае электродвигателя параллельного возбуждения обмотка возбуждения подсоединяется к l или L посредством скользящего контакта на пусковой рукояти, чтобы обеспечить максимальный ток возбуждения, а следовательно, и максимальный магнитный поток, и максимальный вращающий момент при запуске (напомним, что $M \sim \Phi I_a$). Для электродвигателя последовательного возбуждения используется схожее устройство без соединения обмотки.

Управление скоростью электродвигателя постоянного тока

Электродвигатель с параллельным возбуждением

Скорость электродвигателя с параллельным возбуждением n в соответствии с уравнением (9) пропорциональна выражению

$$\frac{V - I_a R_a}{\Phi},$$

откуда следует, что скорость можно изменять, изменяя либо величину магнитного потока Ф, либо величину сопротивления якоря R_a.

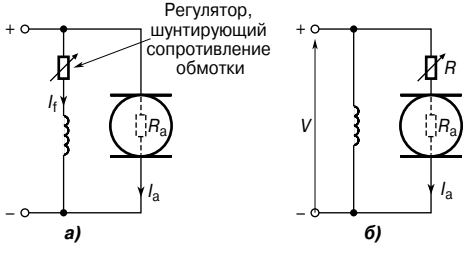

Рис. 61.26

Первое достигается благодаря резистору, последовательно соединённому с обмоткой возбуждения, как это показано на **Рис. 61.26а**. Такой резистор называют *стабилизатором поля параллельной обмотки*.

Когда увеличивают сопротивление регулятора параллельной обмотки возбуждения, значение тока обмотки возбуждения *Ir* уменьшается. В результате уменьшается значение потока Ф, а следовательно, увеличивается скорость, так как $n \sim 1/\Phi$. Следовательно, с помощью этого метода можно получить только те скорости, которые выше скоростей, полученных без регулятора параллельной обмотки возбуждения. Скорости ниже тех, что вычисляются по формуле $\frac{V - I_a R_a}{\Phi}$, получаются увеличением сопротивления в цепи якоря, как это показано на **Рис. 61.26б**, где

$$n \sim \frac{V - I_a(R_a + R)}{\Phi}.$$

Так как резистор R соединён с якорем последовательно, через него течёт полный ток якоря, что приводит к значительной потери мощности в больших моторах, где требуется, чтобы довольно продолжительное время наблюдалось значительное снижение скорости.

Электродвигатель с последовательным возбуждением

Управление скоростью двигателей с последовательным возбуждением достигается за счёт использования либо а) сопротивления обмотки возбуждения, либо б) методом сопротивления обмотки якоря.

Управление скоростью
путём изменения сопротивления обмотки возбуждения

Скорость двигателя с последовательным возбуждением задаётся соотношением

$$n = k\left(\frac{V - IR}{\Phi}\right),$$

где k — постоянная,
V — напряжение на зажимах,
R — объединённое сопротивление якоря и последовательной обмотки возбуждения,
Φ — магнитный поток.

Следовательно, в результате уменьшения потока увеличивается скорость. Это достигается тем, что обмотки возбуждения шунтируют резистором переменного сопротивления, а также уменьшают ток обмотки возбуждения, а значит, и поток до заданного значения тока питания. Принципиальная схема такого устройства показана на **Рис. 61.27а**.

Переменный резистор, соединённый параллельно с последовательным возбуждением для управления скоростью, называют *отводным устройством*. Этот метод позволяет получить скорости выше тех, что даны без отводного устройства.

Управление скоростью
путём изменения омического сопротивления

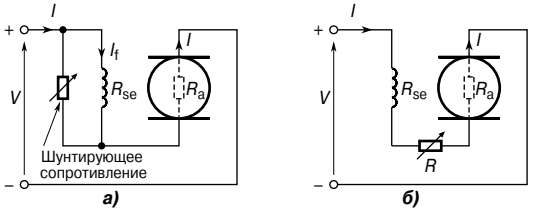

Рис. 61.27

Скорости ниже нормальных получают последовательным соединением резистора переменного сопротивления с обмоткой возбуждения и цепью якоря, как показано на **Рис. 61.27б.** Этот приём увеличивает сопротивление R в уравнении $n = k\left(\frac{V - IR}{\Phi}\right)$, а следовательно, уменьшает скорость.

Так как дополнительный резистор пропускает полный ток питания, большие потери мощности — свойство больших электродвигателей, в которых требуется значительное уменьшение скорости в течение продолжительного времени.

Охлаждение электродвигателя

Электродвигатели часто классифицируют по типу кожуха, который выбирают в зависимости от условий, в которых применяется электродвигатель, и уровня необходимой вентиляции.

Самый распространённый тип защищённого электродвигателя — это электродвигатель с *защитным экраном* и с вентилятором внутри корпуса, при этом зазоры на конце электродвигателя согласуются с проволочным каркасом.

Электродвигатель *влагозащищённого* типа похож на электродвигатель с защитным экраном, но у него имеется колпак над экраном, чтобы капли воды не попадали в машину.

Электродвигатель с принудительным охлаждением обычно остужается отводом тепла из корпуса электродвигателя.

Воздух по трубе поступает к электродвигателю из объёма с обеспыленной атмосферой, а установленный внутри вентилятор обеспечивает циркуляцию этого холодного воздуха.

62. ЭЛЕКТРОДВИГАТЕЛИ ПЕРЕМЕННОГО ТОКА

Введение

Широкое применение нашли два основных типа электродвигателя переменного тока, а именно *асинхронный двигатель* и *синхронный двигатель*. Каждый из них можно подразделять и дальше: на работающих от трёхфазного промышленного источника питания, и называемых *трёхфазными двигателями*, и на тех, которые в основном используются в бытовой технике и называются *однофазными двигателями*.

В электродвигателях постоянного тока, о которых речь шла в гл. 61, обмотки вращающегося якоря проходят через стационарное магнитное поле. В трёхфазных асинхронных двигателях вращается магнитное поле, и преимущество такой конструкции состоит в том, что нет необходимости создавать дополнительные электрические соединения с ротором. Название «асинхронный» (в английской терминологии такой двигатель характеризуется термином induced, то есть индуцируемый. — *Прим. переводчика*) происходит от того, что ток в роторе индуцируется магнитным полем, а не подаётся за счёт электрического соединения с источником питания.

В результате такой электродвигатель обладает рядом достоинств. Во-первых, он дешёвый и прочный; во-вторых, взрывобезопасен, так как отсутствуют коллектор или скользящие кольца и щётки и вызываемые ими искры; в-третьих, требует незначительного (или вообще не требует) квалифицированного технического обслуживания и, наконец, в-четвёртых, обладает свойствами самопроизвольного старта, когда его переключают на источник питания без дополнительных расходов на периферийное оборудование. Основной недостаток этих двигателей в том, что нельзя быстро устанавливать их скорость.

Создание вращающегося магнитного поля

Когда трёхфазный источник питания соединён с симметричными трёхфазными обмотками, токи, текущие в этих обмотках, создают магнитное поле. Это магнитное поле имеет постоянную величину и вращается, как показано ниже, с постоянной скоростью, которая называется *синхронной скоростью*.

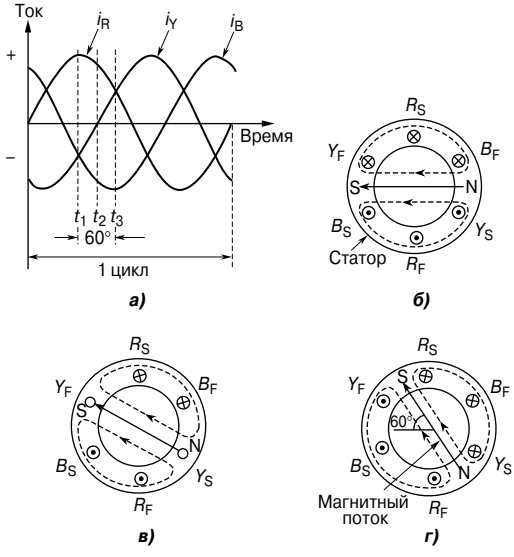

Рис. 62.1

На **Рис. 62.1** видно, что обмотки состоят из трёх однопетлевых проводников (по одному на каждую фазу), отмеченными буквами R_SR_F, Y_SY_F и B_SB_F, где буквы R, Y, B, S и F означают красный провод (**R**ed), жёлтый провод (**Y**ellow), синий провод (**B**lue), старт (**S**tart) и финиш (**F**inish) соответственно.

В реальных конструкциях каждая фазная обмотка состоит из многих витков, распределённых вокруг статора; конструкция с одной петлёй используется лишь для простоты пояснения. Когда обмотки статора подсоединены к трёхфазному источнику питания, текущий в каждой обмотке ток меняется со временем, как это показано на **Рис. 62.1а**. Если величина тока в обмотке положительна, считается, что ток течёт от начала к концу обмотки, то есть если фаза «красная», ток течёт от R_S к R_F, то есть от наблюдателя в R_S, к наблюдателю в R_F. Когда значение тока отрицательно, считается, что ток течёт от конца к началу, то есть к наблюдателю в «S» обмотке от наблюдателя в «F» обмотке. В момент времени t_1, как показано на **Рис. 62.1а**, ток, текущий в «красной» фазе, достигает максимального положительного значения. В тот же момент времени t_1 каждый из токов, текущих в «жёлтой» и «синей» фазе равен половине максимального значения и имеет отрицательный знак.

Следовательно, ток в обмотках статора распределяется так, как это показано на **Рис. 62.1б,** где ток течёт от наблюдателя (показанного как ⊗)в R_S, так как он положителен, но в направлении наблюдателя в Y_S и B_S (показанных как ⊙), так как он отрицателен.

В результате действия «соленоида» и в соответствии с правилом буравчика создаётся магнитное поле, направление которого показано пунктиром на **Рис. 62.1б**.

Спустя короткий интервал времени, в момент t_2 ток, текущий в «красной» фазе, уменьшается примерно до значения в 0.87 раза меньше своего максимума, и он положителен, ток в «жёлтой» фазе равен нулю, а ток в «синей» фазе примерно в 0.87 раза меньше своего максимума и отрицателен. Значит, токи и получившееся в результате магнитное поле будут такими, как показано на **Рис. 62.1в**.

В момент времени t_3 токи в «красной» и «жёлтой» фазе имеют величину в 2 раза меньше своего максимума, а ток в «синей» фазе принимает своё максимальное отрицательное значение. Эти токи и получившееся в результате магнитное поле показаны на **Рис. 62.1г**.

Диаграммы, схожие с диаграммами на **Рис. 62.1б**, **Рис. 62.1в** и **Рис. 62.1г** можно получить для любого момента времени, и тогда станет очевидно, что магнитное поле совершает полный оборот за каждый цикл приложенного к обмоткам статора напряжения. Ниже показано, что вращающееся магнитное поле имеет постоянную величину магнитного потока. Для этого рассмотрим величину магнитного потока, а не величины токов.

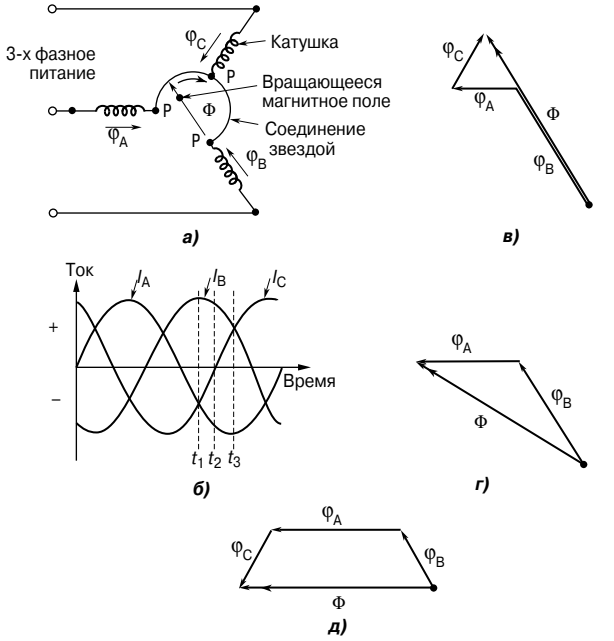

Рис. 62.2

Три катушки, показанные на **Рис. 62.2а,** соединены звездой с трёхфазным источником тока.

Пусть положительные направления магнитных потоков, созданных токами, текущими в катушках, будут φ_A, φ_B и φ_C, соответственно. Их направления не меняются, а значения пропорциональны токам, текущим в катушках, в любой момент времени. В момент t_1, показанный на **Рис. 62.2б**, в катушке текут токи: i_B, максимальное положительное значение, то есть поток к точке P; i_A и i_C, равные половине максимального значения и отрицательные, то есть их магнитные потоки направлены от точки P.

Эти токи порождают магнитные потоки φ_A, φ_B и φ_C, чьи значения и направления показаны на **Рис. 62.2в.** Результирующий поток — это векторная сумма φ_A, φ_B и φ_C, показанная как Ф на **Рис. 62.2в**.

В момент времени t_2 токи будут такими:

i_B — 0.866 от максимального положительного значения,

i_C — ноль,

i_A — 0.866 от максимального отрицательного значения.

Магнитные потоки и результирующее магнитное поле такие, как показано на **Рис. 62.2г.**

В момент времени t_3:

i_B — 0.5 от максимального значения и положителен,

i_A — максимален и отрицателен,

i_C — 0.5 от максимального значения и положителен.

На **Рис. 62.2д** показаны магнитные потоки и результирующий магнитный поток.

Анализ **Рис. 62.2в**, **Рис. 62.2г** и **Рис. 62.2д** показывает, что величина результирующего потока Ф в каждом случае постоянна и равна $1\frac{1}{2}$ от максимального значения φ_A, φ_B или φ_C, но направление потока меняется.

Процесс определения результирующего магнитного потока можно повторить для любого момента. И всегда величина результирующего магнитного потока будет постоянна для всех значений времени, и при этом поток вращается с постоянной скоростью, совершая один оборот за каждый цикл изменения напряжения питания.

Скорость синхронизации

Вращающееся магнитное поле, созданное трёхфазными обмотками, могло бы быть создано благодаря вращению северного и южного полюса постоянного магнита с синхронной скоростью, (показанных как N и S на концах векторов потока на **Рис. 62.1б**, **Рис. 62.1в** и **Рис. 62.1г**). Такая конструкция называется *двухполюсной системой*, а асинхронный двигатель, использующий только трёхфазные обмотки, называется *двухполюсным асинхронным двигателем*.

Если шесть обмоток сместить одну по отношению к другой на 60°, как показано на **Рис. 62.3а**, построив графики тока и результирующего магнитного поля в разные моменты времени, то можно показать, что за один цикл тока питания, подаваемого на обмотки статора, магнитное поле переместится на половину оборота.

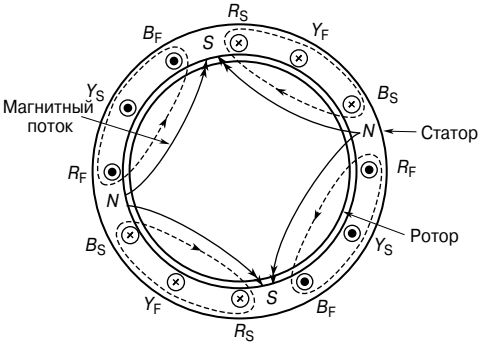

а)

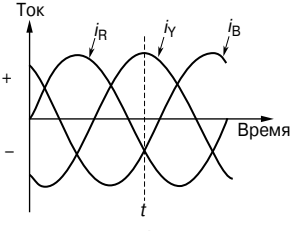

б)

Рис. 62.3

На **Рис. 62.3б** изображено распределение тока в обмотках статора, показанного на **Рис. 62.3а**, для момента времени *t*.

Можно увидеть, что для шести обмоток на статоре создаваемый магнитный поток такой же, как магнитный поток, создаваемый вращением северных и южных полюсов двух постоянных магнитов с синхронной скоростью. Такая конструкция называется *четырёхполюсной системой*, а асинхронный двигатель с шестью фазовыми обмотками называется *четырёхполюсным асинхронным двигателем*. Увеличивая число фазных обмоток, число полюсов можно увеличить до любого чётного числа.

В общем случае если f — частота токов в обмотках статора, навитых так, чтобы быть эквивалентом p пар полюсов, то ско-

рость вращения магнитного поля, то есть синхронная скорость n_s, равна

$$\boxed{n_s = \frac{f}{p}}$$

Например, трёхфазный асинхронный двигатель с четырьмя полюсами подсоединён к источнику питания с рабочей частотой 50 Гц. Синхронная скорость двигателя, измеряемая в оборотах в минуту, в таком случае равна

$$n_s = \frac{50}{2} = 25 \text{об/с},$$

или

$$25 \times 60 = \mathbf{1\,500\ об/мин}.$$

Устройство трёхфазного асинхронного двигателя

Статор трёхфазного асинхронного двигателя — это стационарная часть, соответствующая станине статора машины постоянного тока. Его обмотка выполнена так, чтобы создавать 2-полюсное, 4-полюсное, 6-полюсное и т. д. вращающееся магнитное поле в зависимости от требуемой скорости ротора. Ротор, соответствующий якорю машины постоянного тока, состоит из стальных ламинированных пластин, чтобы уменьшить вихревые токи.

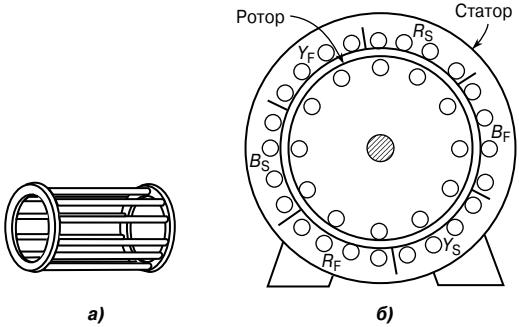

В наиболее широко применяемом типе ротора, называемом *короткозамкнутым ротором* (известном также под названием «беличье колесо»), медные или алюминиевые стержни помещены в вырезанные в стальных пластинах отверстия, при этом концы стержней приварены или припаяны твёрдым припоем к хорошо проводящему кольцу (**Рис. 62.4а**).

а) *б)*

Рис. 62.4

На **Рис. 62.4б** показано поперечное сечение трёхфазного асинхронного двигателя.

Проводники помещены в щели в пластинчатом стальном сердечнике электродвигателя. Если щели скошены, то это позволяет достичь лучшего запуска и обеспечить менее шумную работу ротора. В роторе этого типа нет никаких внешних соединений, и это означает, что не нужны скользящие кольца и щётки. Двигатель с короткозамкнутым ротором дёшев, надёжен и эффективен.

Другой тип ротора называется *фазным ротором*. В роторе этого типа имеются фазные обмотки в щелях, похожие на те, что есть в статоре. Обмотки могут быть соединены звездой или треугольником, и эти соединения ведут к трём скользящим кольцам. Скользящие кольца используют для того, чтобы добавить внешнее сопротивление к цепи ротора, особенно во время запуска, однако в обычном рабочем режиме кольца разомкнуты.

Принцип действия у фазного ротора и короткозамкнутого ротора одинаков.

Принцип работы трёхфазного асимметричного двигателя

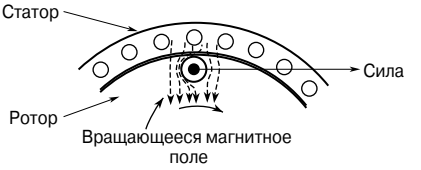

Рис. 62.5

Когда трёхфазный источник питания подсоединён к обмоткам статора, возникает вращающееся магнитное поле. Когда магнитный поток пересекает стержень ротора, в нём возникает ЭДС, и, так как он подсоединён через конец проводящего кольца к другому стержню, отстоящему на один полюсный шаг, в стержнях начинает течь ток. Магнитное поле, связанное с этим потоком в стержнях, взаимодействует с вращающимся магнитным полем, и возникает сила, стремящаяся повернуть ротор в том же направлении, что и вращающееся магнитное поле (**Рис. 62.5**).

Схожие силы прикладываются ко всем проводникам ротора так, что возникает вращающий момент, заставляющий ротор вращаться.

Скольжение

Сила, создаваемая стержнями ротора, заставляет ротор поворачиваться в направлении вращающегося магнитного поля. С увеличением скорости вращения ротора темп, с которым магнитное поле пересекает стержни ротора, уменьшается, а частота индуцируемой в стержнях ЭДС падает. Если ротор вращается с такой же скоростью, как и вращающееся магнитное поле, никакой ЭДС в роторе не возникает, следовательно, не возникает и сила, действующая на стержни ротора, и вращающий момент в роторе отсутствует. Значит, движение ротора замедляется. По этой причине он никогда не может работать с синхронной скоростью.

Когда на роторе нет нагрузки, сила сопротивления, возникающая из-за сопротивления воздуха и трения, мала, и скорость ротора очень близка к синхронной скорости. Когда ротор находится под нагрузкой, скорость падает, что вызывает увеличение частоты ЭДС, индуцированной в стержнях ротора, а значит, и рост тока в роторе, силы и вращающего момента. Разность между скоростью ротора n_r и синхронной скоростью n_s называют *скоростью скольжения*, то есть

$$\text{скорость скольжения} = n_s - n_r \text{ об/с.}$$

Отношение $\frac{n_s - n_r}{n_s}$ называют *относительным скольжением* или просто *скольжением s*. Скольжение, как правило, определяют в процентах.

Значит,

$$\boxed{s = \left(\frac{n_s - n_r}{n_s}\right) \times 100\%}$$

Типичные значения скольжения между режимом без нагрузки и режимом с нагрузкой составляют примерно от 4 до 5% для небольших двигателей и 1.5...2% — для больших.

Например, определим скольжение у статора трёхфазного асинхронного двигателя с четырьмя полюсами, подсоединённого к источнику питания с рабочей частотой 50 Гц. Ротор при полной нагрузке вращается со скоростью 1 455 об/мин.

Определим сначала синхронную скорость

$$n_s = \frac{f}{p} = \frac{50}{2} = 25 \text{ об/с.}$$

Затем определим скорость ротора в оборотах в секунду

$$n_r = \frac{1\,455}{60} = 24.25 \text{ об/с.}$$

Тогда скольжение

$$s = \left(\frac{n_s - n_г}{n_s}\right) \times 100\% = \left(\frac{25 - 24.25}{25}\right) \times 100\% = \mathbf{3\%}.$$

ЭДС и частота вращения ротора

ЭДС ротора

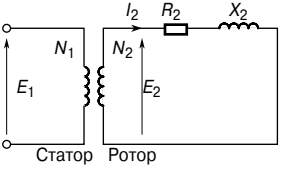

Рис. 62.6

Когда асинхронный двигатель неподвижен, обмотки статора и ротора образуют эквивалент трансформатора, как показано на **Рис. 62.6**.

Тогда ЭДС ротора в покое равна

$$E_2 = \left(\frac{N_2}{N_1}\right) E_1, \qquad (1)$$

где E_1 — источник напряжения из расчёта одной фазы на статор.

Когда асинхронный двигатель работает, индуцируемая в роторе ЭДС меньше, чем E_2, так как меньше относительное перемещение между проводниками и вращающимся магнитным полем.

Индуцируемая ЭДС пропорциональна этому перемещению, значит, она должна быть пропорциональна скольжению s.

Следовательно, во время работы ЭДС ротора, приходящаяся на одну фазу

$$E_г = sE_2,$$

то есть

$$\text{ЭДС ротора на фазу} = s\left(\frac{N_2}{N_1}\right) E_1. \qquad (2)$$

Частота ротора

ЭДС ротора индуцируется благодаря изменяющемуся магнитному потоку, а скорость, при которой поток пересекает проводники, является скоростью скольжения. Значит, частота ЭДС ротора

$$f_г = (n_s - n_г)p = \left(\frac{n_s - n_г}{n_s}\right)(n_s p).$$

Однако $\left(\frac{n_s - n_г}{n_s}\right)$ — это скольжение s, а $(n_s\ p)$ — частота источника f, значит,

$$\boxed{f_г = sf} \qquad (3)$$

Импеданс и ток ротора

Активное сопротивление ротора

Активное сопротивление ротора R_2 не зависит от частоты или скольжения и, следовательно, остаётся постоянным.

Реактивное сопротивление ротора

Реактивное сопротивление ротора изменяется с частотой тока ротора.

В состоянии покоя *реактивное сопротивление* на фазу

$$X_2 = 2\pi fL.$$

Во время работы ротора реактивное сопротивление на фазу

$$X_г = 2\pi fL.$$

С учётом уравнения (3)

$$X_г = 2\pi(sf)L = s(2\pi fL),$$

то есть

$$X_г = sX_2. \qquad (4)$$

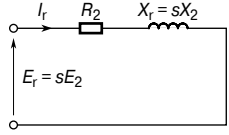

Рис. 62.7

На **Рис. 62.7** показана эквивалентная электрическая схема ротора во время работы.

Импеданс ротора

Импеданс ротора на фазу

$$Z_г = \sqrt{R_2^2 + (sX_2)^2}. \qquad (5)$$

В состоянии покоя скольжение $s = 1$, тогда

$$Z_2 = \sqrt{R_2^2 + X_2^2}. \qquad (6)$$

Ток ротора

Из **Рис. 62.6** и **Рис. 62.7** следует: ток при запуске (состояние покоя)

$$\boxed{I_2 = \frac{E_2}{Z_2} = \frac{\left(\frac{N_2}{N_1}\right)E_1}{\sqrt{R_2^2 + X_2^2}}} \qquad (7)$$

ток во время работы

$$\boxed{I_\text{г} = \frac{E_\text{г}}{Z_\text{г}} = \frac{s\left(\frac{N_2}{N_1}\right)E_1}{\sqrt{R_2^2 + (sX_2)^2}}} \qquad (8)$$

Потери на медь

Мощность $P = 2\pi nM$, где M — вращающий момент, измеряемый в ньютон-метрах [Н·м], откуда вращающий момент

$$M = \frac{P}{2\pi n}.$$

Если P_2 — это мощность на входе ротора, определяемая вращающимся магнитным полем, а P_m — механическая мощность на выходе (включая потери на трение), то

$$M = \frac{P_2}{2\pi n_\text{s}} = \frac{P_\text{m}}{2\pi n_\text{г}},$$

откуда

$$\frac{P_2}{n_\text{s}} = \frac{P_\text{m}}{n_\text{г}},$$

или

$$\frac{P_\text{m}}{P_2} = \frac{n_\text{г}}{n_\text{s}}.$$

Не нарушая равенства, можем записать

$$1 - \frac{P_\text{m}}{P_2} = 1 - \frac{n_\text{г}}{n_\text{s}},$$

или

$$\frac{P_2 - P_\text{m}}{P_2} = \frac{n_\text{s} - n_\text{г}}{n_\text{s}} = s.$$

$P_2 - P_\text{m}$ — это электрические потери, или потери на медь в роторе, то есть

$$P_2 - P_\text{m} = I_\text{г}^2 R_2.$$

Значит, скольжение

$$s = \frac{\text{потери ротора на медь}}{\text{мощность на входе ротора}} = \frac{I_r^2 R_2}{P_2} \qquad (9)$$

откуда мощность на входе ротора

$$P_2 = \frac{I_r^2 R_2}{s} \qquad (10)$$

Потери асинхронного двигателя и коэффициент полезного действия

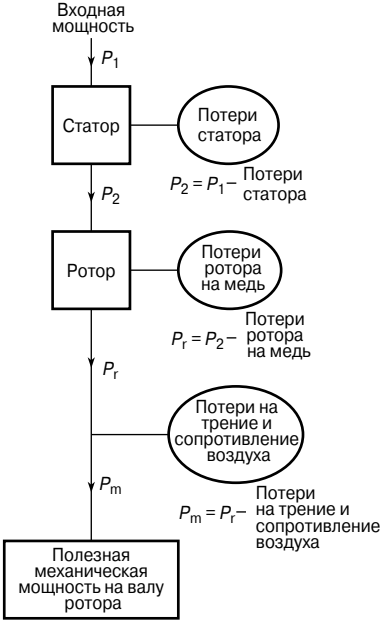

Рис. 62.8

На **Рис. 62.8** показаны все возможные потери в асинхронных двигателях.

Коэффициент полезного действия двигателя

$$\eta = \frac{\text{выходная мощность}}{\text{входная мощность}} = \frac{P_m}{P_1} \times 100\%$$

Например, мощность, подводимая к трёхфазному асинхронному двигателю, равна 32 кВт, а потери статора составляют 1 200 Вт. Определим его коэффициент полезного действия, если скольжение составляет 5%, а потери на трение и сопротивление воздуха равны 750 Вт.

Во-первых, определим мощность, поступающую на ротор.

Входная мощность ротора равна входной мощности статора минус потери статора, то есть

входная мощность ротора = 32 кВт – 1.2 кВт = **30.8 кВт.**

Во-вторых, определим потери ротора на медь.

Из уравнения (9) имеем

$$\text{скольжение} = \frac{\text{потери ротора на медь}}{\text{мощность на входе ротора}},$$

то есть

$$\frac{5}{100} = \frac{\text{потери ротора на медь}}{30.8},$$

откуда

потери ротора на медь = (0.05)(30.8) = **1.54 кВт.**

В-третьих, определим полную механическую мощность, развиваемую ротором.

Полная механическая мощность, развиваемая ротором, равна мощности на входе ротора минус потери ротора, то есть

полная механическая мощность = 30.8 – 1.54 = **29.26 кВт**.

В-четвёртых, определим мощность на выходе двигателя.

Мощность на выходе двигателя равна мощности, развиваемой ротором, минус потери на трение и сопротивление воздуха, то есть

мощность на выходе двигателя = 29.26 – 0.75 = **28.51 кВт**.

Наконец, определим коэффициент полезного действия асинхронного двигателя

$$\eta = \left(\frac{\text{выходная мощность}}{\text{входная мощность}}\right) \times 100\% =$$

$$= \left(\frac{28.51}{32}\right) \times 100\% = \mathbf{89.10\%}.$$

Уравнение вращающего момента для асинхронного двигателя

Из уравнения (10) имеем вращающий момент

$$M = \frac{P_2}{2\pi n_s} = \left(\frac{1}{2\pi n_s}\right)\left(\frac{I_г^2 R_2}{s}\right).$$

Из уравнения (8)

$$I_г = \frac{s\left(\frac{N_2}{N_1}\right)E_1}{\sqrt{R_2^2 + (sX_2)^2}}.$$

Значит, вращающий момент на фазу

$$M = \left(\frac{1}{2\pi n_s}\right)\left(\frac{s^2\left(\frac{N_2}{N_1}\right)^2 E_1^2}{R_2^2 + (sX_2)^2}\right)\left(\frac{R_2}{s}\right) =$$

$$= \left(\frac{1}{2\pi n_s}\right)\left(\frac{s\left(\frac{N_2}{N_1}\right)^2 E_1^2 R_2}{R_2^2 + (sX_2)^2}\right).$$

Если в двигателе m фаз, тогда

$$\boxed{M = \left(\frac{m\left(\frac{N_2}{N_1}\right)^2}{2\pi n_s}\right)\left(\frac{sE_1^2 R_2}{R_2^2 + (sX_2)^2}\right)} \qquad (11)$$

или

$$M = k\left(\frac{sE_1^2 R_2}{R_2^2 + (sX_2)^2}\right),$$

где k — константа для определённой машины, то есть

$$\boxed{M \sim \left(\frac{sE_1^2 R_2}{R_2^2 + (sX_2)^2}\right)} \qquad (12)$$

В нормальных условиях источник напряжения обычно стабилен, то есть $E = \text{const}$, значит, уравнение (12) можно изменить:

$$M \sim \frac{sR_2}{R_2^2 + (sX_2)^2} \sim \frac{R_2}{\frac{R_2^2}{s} + sX_2^2}.$$

Вращающий момент максимален, когда минимален знаменатель, а это бывает, когда

$$\frac{R_2^2}{s} = sX_2^2,$$

то есть когда

$$s = \frac{R_2}{X_2};$$

откуда

$$R_2 = sX_2,$$

или в соответствии с уравнением (4)

$$R_2 = X_г.$$

Следовательно, *максимальный вращающий момент* возможен в случаях, когда активное сопротивление ротора равно реактивному сопротивлению ротора, то есть когда $R_2 = X_г$.

Характеристики «вращающий момент/скорость»

В нормальных условиях вращающий момент при запуске асинхронного двигателя может быть меньше, чем вращающий момент при полной нагрузке. Скорость, при которой возникает максимальный вращающий момент, определяется величиной сопротивления ротора.

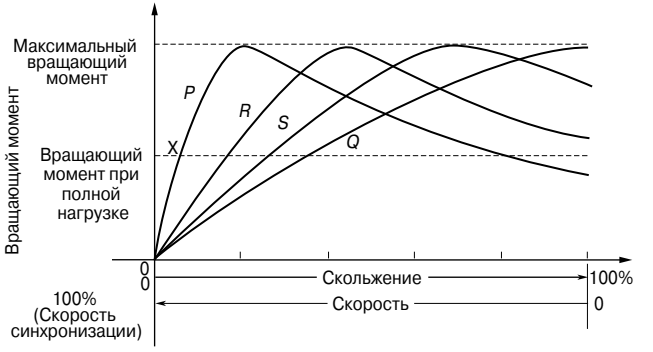

Рис. 62.9

При синхронной скорости проскальзывание равно нулю, и вращающий момент тоже равен нолю. Исходя из этих наблюдений, на **Рис. 62.9** показаны характеристики асинхронного двигателя «вращающий момент/скорость» и «вращающий момент/скольжение».

Активное сопротивление ротора асинхронного двигателя обычно мало по сравнению с реактивным сопротивлением (например, $R_2 = 0.35$ Ом и $X_2 = 3.5$ Ом — довольно типичные случаи), так что максимальный вращающий момент возникает при высокой скорости, как правило, равной около 80% синхронной скорости.

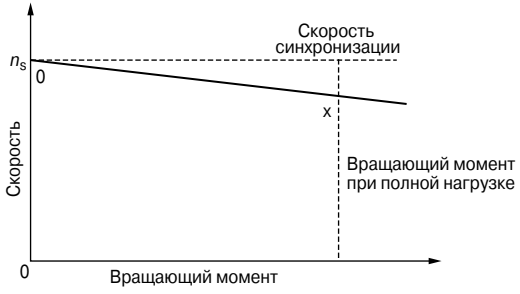

Рис. 62.10

Кривая P на **Рис. 62.9** — это типичная характеристика асинхронного двигателя. В точке X кривая P пересекает прямую вращающего момента при полной нагрузке, то есть при полной нагрузке скольжение равно примерно 4...5%. Нормальные рабочие условия находятся между 0 и X, следовательно, можно увидеть, что для нормальной работы изменение скорости в зависимости от нагрузки довольно мало, то есть асинхронный двигатель — это машина, работающая практически с постоянной скоростью. Построив заново характеристику «скорость/вращающий момент» между точками 0 и X, получим характеристику, показанную на **Рис. 62.10**, которая похожа на характеристику двигателя параллельного возбуждения, приведённую в гл. 61.

Если при запуске необходимо получить максимальный вращающий момент, тогда следует обеспечить высокое сопротивление ротора, что даёт характеристику Q на **Рис. 62.9**. Однако в этом случае, как можно видеть, двигатель имеет скольжение при полной нагрузке более 30%, что вызывает падение КПД. Такой двигатель имеет также значительное изменение скорости при изменении нагрузки. Кривые R и S на **Рис. 62.9** — это характеристики для значений сопротивления ротора между кривыми P и Q. Вращающий момент при запуске тогда получается лучше, чем для кривой P, но при этом в рабочих условиях КПД ниже и скорость меняется.

Короткозамкнутый асинхронный двигатель обычно имеет характеристическую кривую P. Этот тип машины имеет высокий коэффициент полезного действия и примерно постоянную скорость вращения при нормальных условиях работы. Однако у неё слабый вращающий момент при запуске, поэтому её надо запус-

кать без нагрузки или с очень малой нагрузкой. Кроме того, при запуске ток может быть в четыре-пять раз больше тока при полной нагрузке из-за того, что двигатель работает как трансформатор с закороченной вторичной обмоткой.

Асинхронный двигатель с фазным ротором имеет характеристику P, когда кольца скольжения закорочены, что является нормальным рабочим условием.

Однако кольца скольжения предусматривают добавление внешнего сопротивления в схему ротора, и в результате при запуске двигатель может обладать характеристикой, похожей на кривую Q на **Рис. 62.9**, и тогда можно устранить проблему высокого тока запуска, которую испытывает на себе асинхронный двигатель с короткозамкнутым ротором.

В общем случае для трёхфазных асинхронных двигателей коэффициент мощности обычно находится между 0.8 и 0.9 запаздывания, а коэффициент полезного действия при полной нагрузке, как правило, равен 80...90%.

Из уравнения (12) видно, что вращающий момент пропорционален квадрату напряжения питания. Поэтому любое изменение напряжения будет сильно сказываться на работе асинхронного двигателя.

Методы запуска асинхронных двигателей

Короткозамкнутый ротор

Прямой запуск

При этом методе ток запуска высок и может вызывать помехи в питании других потребителей сети.

Автотрансформаторный запуск

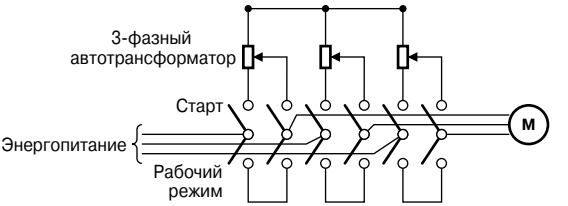

Рис. 62.11

При этом методе напряжение статора E_1 уменьшается с помощью автотрансформатора, а следовательно, уменьшается ток запуска (см. уравнение (7)). Однако вращающий момент при таком запуске сильно уменьшается (см. уравнение (12)), поэтому уменьшение напряжения достаточно только для того, чтобы дать необходимое уменьшение тока запуска. На **Рис. 62.11** показано типичное устройство с автотрансформатором.

В момент запуска переключатель на два положения подсоединяет цепь к автотрансформатору, и, когда двигатель достигает нужной скорости, переключатель переводится в рабочее положение, соединяя источник тока непосредственно с двигателем.

Пуск переключением со звезды на треугольник

При этом методе в момент запуска соединения с обмотками фазы статора выполнены звездой, так, чтобы напряжение на каждой фазной обмотке равнялось $\frac{1}{\sqrt{3}}$ (то есть 0.577) напряжения сети. После запуска на время работы двигателя обмотки переключаются на соединение треугольником.

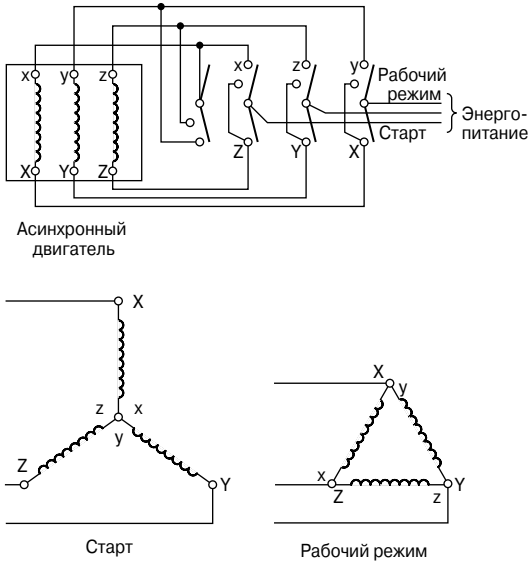

Рис. 62.12

На **Рис. 62.12** показана типичная схема переключения от звезды к треугольнику.

Этот метод запуска менее дорогой, чем запуск с помощью автотрансформатора.

Фазный ротор

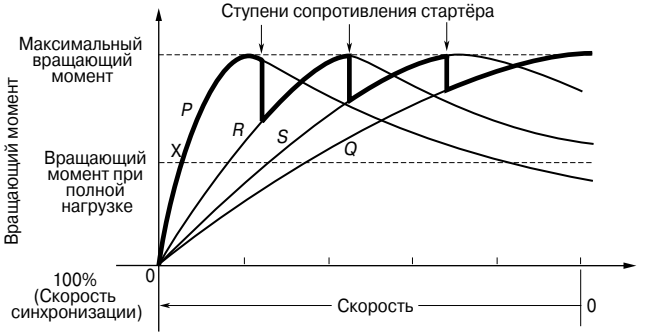

Рис. 62.13

Когда необходим запуск под нагрузкой, следует использовать асинхронный двигатель с фазным ротором, потому что максимальный вращающий момент при запуске можно получить с помощью добавления внешнего сопротивления к цепи ротора через кольца скольжения. Применяют стартер с лицевой панелью, и, так как сопротивление постепенно уменьшается, характеристики машины на каждой стадии будут схожи с Q, S, R и P на **Рис. 62.13**.

На каждой промежуточной стадии работа двигателя переходит от одной характеристики к следующей так, что общая характеристика запуска оказывается такой, как показано «жирной» линией на **Рис. 62.13**.

Для очень больших асинхронных двигателей постепенный и плавный запуск достигается сопротивлением жидкостного типа.

Достоинства асинхронных двигателей с короткозамкнутым ротором

Двигатели с короткозамкнутым ротором по сравнению с асинхронными двигателями с фазным ротором имеют ряд преимуществ:

- они дешевле и более прочные;
- обладают немного большим коэффициентом полезного действия и коэффициентом мощности;
- защищены от взрыва, так как риск появления искр уменьшен ввиду отсутствия колец скольжения и щёток.

Достоинства асинхронных двигателей с фазным ротором

В свою очередь двигатели с фазным ротором по сравнению с короткозамкнутыми двигателями имеют другие достоинства:

- они обладают гораздо б*о*льшим вращающим моментом при запуске;
- имеют гораздо меньший ток запуска;
- содержат устройство для изменения скорости ротора с помощью внешнего сопротивления.

Двухклеточный асинхронный двигатель

Достоинства короткозамкнутого асинхронного двигателя и двигателя с фазным ротором объединены в *двухклеточном асинхронном двигателе*. Этот тип асинхронного двигателя специально устроен так, что ротор имеет две клетки, одну в другой.

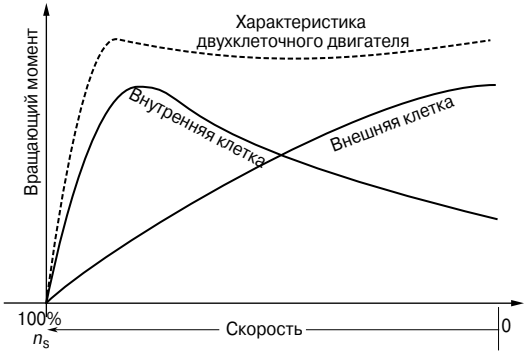

Рис. 62.14

Внешняя клетка обладает проводниками с высоким сопротивлением, чтобы максимальный вращающий момент достигался точно или почти в момент запуска. Внутренняя клетка имеет медные проводники с нормальным низким активным сопротивлением, однако с большим реактивным сопротивлением, так как оно находится глубоко внутри стального сердечника. Характеристика «вращающий момент/скорость» внутренней клетки такая же, что и у обычного асинхронного двигателя, как видно на **Рис. 62.14**.

При запуске вращающий момент создаёт внешняя клетка, но в рабочем режиме вращающий момент обеспечивает внутренняя клетка. Объединённая характеристика внутренней и внешней клеток показана на **Рис. 62.14**. Двухклеточный асинхронный двигатель имеет высокий коэффициент полезного действия в рабочем режиме.

Применение трехфазных асинхронных двигателей

Трёхфазные асинхронные двигатели широко применяются в промышленности, начиная от небольших мастерских и заканчивая крупными промышленными предприятиями, так как они входят в состав почти всех промышленных механизмов с приводом, где требуется практически постоянная скорость,.

Как правило, они применяются в станках, насосах и двигателях на мельницах.

Из всех двигателей переменного тока наиболее часто используется двигатель с короткозамкнутым ротором.

Однофазный асинхронный двигатель

Большинство двигателей с мощностью меньше одной лошадиной силы применяются в бытовой технике. Являясь однофазными асинхронными двигателями, они работают в холодильниках, насосах для горячей воды, фенах и т. д. Однофазный источник питания, подсоединённый к обмотке статора, производит только пульсирующее, а не вращающееся магнитное поле, как это делает трёхфазный источник питания. Поэтому, для того чтобы статоры этих устройств давали некий вращающий момент при нулевой скорости, в статор приходится встраивать дополнительные обмотки. Существует несколько типов таких устройств, и двигатели называются в соответствии с используемым в них устройством. К ним относятся:

- двигатель с реакторным пуском;
- двигатель с конденсаторным пуском;
- конденсаторный двигатель с постоянно включённым мотором;
- двигатель с экранированным полюсом;
- постоянно разделённый конденсаторный двигатель и др.

Трёхфазный синхронный двигатель

Трёхфазные синхронные двигатели обычно имеют две обмотки: трёхфазная обмотка статора производит магнитное поле, а обмотка ротора, питаемая непосредственно постоянным током, намагничивает ротор. В магнитном плане ротор замкнут на вращающееся магнитное поле, и в случае источника постоянной частоты ротор работает с постоянной скоростью, прямо пропорциональной частоте источника.

Эти двигатели можно применять при различных нагрузках, приводимых в движение асинхронными двигателями, но они:

- как правило, дороже;
- требуют источников как постоянного, так и переменного тока;

- требуют дополнительного оборудования, чтобы работать на скорости, близкой к их нормальной рабочей скорости, так, чтобы магнитное поле ротора было бы замкнуто на вращающееся магнитное поле;
- имеют более высокую стоимость технического обслуживания по сравнению с асинхронными двигателями.

Однако они могут работать с более высоким коэффициентом полезного действия и при совместном использовании с несколькими асинхронными двигателями могут повысить КПД всей системы (компенсация коэффициента мощности). Из-за перечисленных выше недостатков трёхфазные синхронные двигатели обычно применяются там, где необходима большая входная мощность, где экономия за счёт высокого КПД перевешивает эти недостатки. К таким способам применения относятся управление водяными насосами (электростанции, водопровод), управление поточными линиями на сталелитейных заводах и управление системой вентиляции в шахтах.

Однофазные синхронные двигатели

Как и в случае однофазных асинхронных двигателей, *однофазные синхронные двигатели* требуют дополнительных устройств запуска. Им также необходим источник постоянного тока для ротора или постоянный магнит, встроенный в ротор. К первому прибегают редко, и основные способы применения однофазных синхронных двигателей сильно ограниченны и сводятся к электронным часам, устройствам отсчёта времени, проигрывателям и т. д. Такие двигатели называются двигателями с *экранированным полюсом*. Как и трёхфазные синхронные двигатели, они работают с постоянной скоростью в случае подключения к источнику постоянной частоты.

63. КОМПЛЕКСНЫЕ ЧИСЛА И ОПЕРАЦИИ НАД НИМИ

Понятие комплексных чисел

Комплексным числом называют выражение $(a + jb)$, где a — *действительное число*, а jb — *мнимая часть комплексного числа* (мнимое число).

$(1 + j2)$ и $(5 - j7)$ — примеры комплексных чисел.

Символ j называют оператором, который по определению равен

$$\boxed{j = \sqrt{-1}}$$

или

$$\boxed{j^2 = -1}$$

Комплексные числа широко применяются при:

- анализе последовательных, параллельных и последовательно-параллельных цепей, работающих от источника переменного напряжения (см. гл. 64...66);
- получении уравнений равновесия в измерительных мостах переменного тока (см. гл. 67);
- анализе цепей переменного тока с использованием законов Кирхгофа (см. гл. 70);
- анализе цепей методами контурных токов и узловых потенциалов (см. гл. 71);
- использовании принципа суперпозиции (см. гл. 72);
- реализации теорем Тевенина—Гельмгольца (об эквивалентном генераторе) и Нортона (см. гл. 73);
- преобразованиях треугольник—звезда и звезда—треугольник (см. гл. 74);
- рассмотрении многих других аспектов электротехники высокого уровня.

Преимущество использования комплексных чисел заключается в том, что процесс сложных преобразований заменяется обычными алгебраическими операциями.

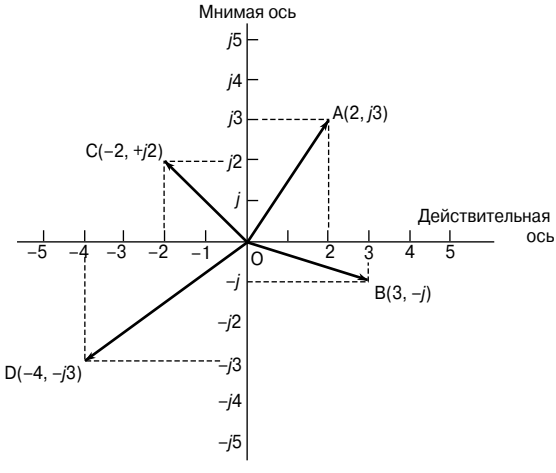

Комплексное число можно представить графически с помощью *диаграммы Арганда*. На **Рис. 63.1** прямая OA представляет комплексное число $(2 + j3)$, OB — $(3 - j)$, OC — $(-2 + j2)$, а OD — $(-4 - j3)$.

Комплексное число в форме $a + jb$ называют *декартовым* или *прямоугольным комплексным числом*.

Диаграмма Арганда

Рис. 63.1

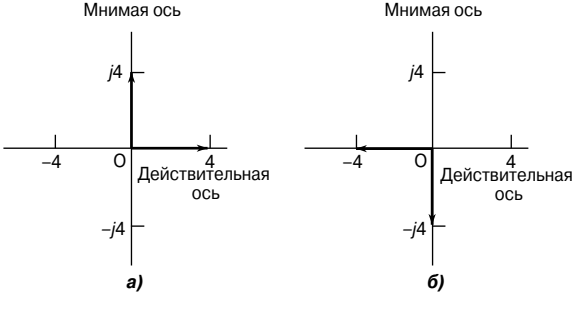

Рис. 63.2

Графически обозначение оператора j показано на **Рис. 63.2**. На **Рис. 63.2а** число 4, то есть $(4 + j0)$, изображено в виде горизонтального вектора вправо от начала действительной оси координат. (Такой вектор может характеризовать, например, переменный ток $i = 4\sin\omega t$, в тот момент, когда время t равно нулю.)

Число $j4$, то есть $(0 + j4)$, изображено на **Рис. 63.2а** вертикально вверх от начала мнимой оси координат. Значит, умножение числа 4 на оператор j приводит к сдвигу против часовой стрелки на 90° без изменения числового значения. Умножение $j4$ на j даёт $j^2 4$, то есть -4, и это показано на **Рис. 63.2б** в виде вектора, численно равного четырём единицам, отложенным по действительной горизонтальной оси влево от начала координат,

что символизирует сдвиг против часовой стрелки на 90°, если сравнивать с положением вектора $(0 + j4)$ на **Рис. 63.2а**. Значит, умножение на j^2 меняет первоначальное направление вектора на противоположное.

Умножение $j^2 4$ на j даёт $j^3 4$, то есть $j(j)^2(4) = -j4$, и это показано на **Рис. 63.2б** в виде вектора в четыре единицы, отложенного по вертикальной мнимой оси вниз от начала координат, что символизирует сдвиг на 90° относительно положения вектора $(-4 + j\,0)$ на **Рис. 63.2б**.

Умножение $j^3 4$ на j даёт $j^4 4$, то есть $j^2\,(j)^2(4) = 4$, что является первоначальным положением вектора, показанным на **Рис. 63.2а**.

Подводя итог вышесказанному, можно утверждать, что на диаграмме Арганда оператор j поворачивает любое число на 90° против часовой стрелки, умножение на j^2 поворачивает его на 180° против часовой стрелки, умножение на j^3 поворачивает его на 270°, а умножение на j^4 — на 360°, то есть возвращает назад в его первоначальное положение. В каждом случае числовое значение вектора не меняется.

По тем же причинам, если вектор умножается на $-j$, то сдвиг составляет –90° (то есть происходит поворот по часовой стрелке), а численное значение вектора не изменится.

В электрических цепях фазовые сдвиги на 90° возникают между напряжением и током в «чистых» конденсаторах и катушках индуктивности. Это и является основной причиной такого частого использования оператора j в анализе электрических цепей. Объяснение этому дано в гл. 64.

Операции с использованием декартовых комплексных чисел

Сложение и вычитание

$$(a + jb) + (c + jd) = (a + c) + j(b + c)$$

и

$$(a + jb) - (c + jd) = (a - c) + j(b - c).$$

Например,

$$(3 + j2) + (2 - j4) = 3 + j2 + 2 - j4 = 5 - j2$$

и

$$(3 + j2) - (2 - j4) = 3 + j2 - 2 + j4 = 1 + j6.$$

Умножение

$$(a + jb)(c + jd) = ac + a(jd) + (jb)c + (jb)(jd) =$$

$$= ac + jad + jbc + (j^2bd).$$

Но

$$j^2 = -1,$$

поэтому

$$(a + jb)(c + jd) = (ac - bd) + j(ad + bc).$$

Например,

$$(3 + j2)(2 - j4) = 6 - j12 + j4 - j^2 8 =$$
$$= 6 - j12 + j4 + 8 = 14 + j(-8) =$$
$$= 14 - j8.$$

Сопряжённые комплексные числа

Комплексному числу $(a + jb)$ соответствует комплексное число $(a - jb)$. Такие пары комплексных чисел называют *сопряженными*.

Например, число, сопряжённое комплексному числу $(3 - j2)$,— это комплексное число $(3 + j2)$.

Произведение комплексного числа и сопряжённого с ним комплексного числа всегда действительное число. (Это важное свойство применяется при делении комплексных чисел.)

Умножим два сопряженных комплексных числа по правилам умножения многочленов:

$$(a + jb)(a - jb) = a^2 - jab + jab - j^2 b^2 = a^2 - (-b^2) =$$
$$= a^2 + b^2.$$

В результате умножения получили действительное число.

Например, $(1 + j2)(1 - j2) = 1^2 + 2^2 = \mathbf{5}$.

Другой пример. $(3 - j4)(3 + j4) = 3^2 + 4^2 = \mathbf{25}$.

Деление

Деление одного комплексного числа на другое комплексное число $(a + jb)$ выполняется путем умноженья числителя и знаменателя на сопряжённое знаменателю комплексное число $(a - jb)$.

Например,

$$\frac{2 + j4}{3 - j4} = \frac{2 + j4}{3 - j4} \times \frac{3 + j4}{3 + j4} = \frac{6 + j8 + j12 + j^2 16}{3^2 + 4^2} =$$

$$= \frac{6 + j8 + j12 - 16}{25} = \frac{-10 + j20}{25} =$$

$$= \mathbf{\frac{-10}{25} + j\frac{20}{25}}, \text{ или } \mathbf{-0.4 + j0.8.}$$

Исключение мнимой части знаменателя с помощью умножения как числителя, так и знаменателя на сопряжённое знаменателю число часто называют «приведением к рациональному виду».

Комплексные уравнения

Если два комплексных числа равны, то соответственно равны их действительные и мнимые части.

Это означает, что если

$$a + jb = c + jd,$$

то

$$a = c,\ b = d.$$

Это полезное свойство, так как уравнения с двумя неизвестными могут быть решены в составе одного уравнения. *Комплексные уравнения* применяют, в частности, при выводе уравнений равновесия измерительных мостов переменного тока (см. гл. 67).

Например, решим комплексное уравнение

$$(2 + j)(-2 + j) = x + jy.$$

Выполнив последовательно операции умножения и сложения, получаем

$$-4 + j2 - j2 + j^2 = x + jy,$$

$$-5 + j0 = x + jy.$$

Приравняв соответствующие действительные и мнимые части, имеем

$$\boldsymbol{x = -5,\ y = 0}.$$

Комплексное число в тригонометрической форме

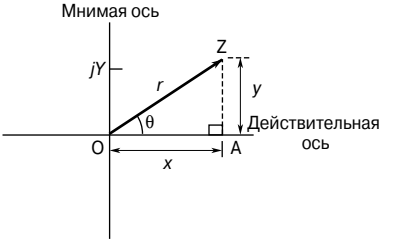

Рис. 63.3

Рассмотрим треугольник OZA на **Рис. 63.3**.

Из тригонометрии известно, что

$$Z = x + jy = r\cos\theta + jr\sin\theta =$$
$$= r(\cos\theta + j\sin\theta).$$

Последнее выражение обычно записывают как $Z = r\angle\theta$ и называют *тригонометрической формой комплексного числа*.

Числовое значение r называют *модулем* числа Z и записывают как mod Z, или $|Z|$.

Числовое значение r определяют из треугольника OAZ по теореме Пифагора, то есть

$$|Z| = r = \sqrt{x^2 + y^2}.$$

На диаграмме Арганда модуль представлен в виде отрезка OZ.

Угол θ называют *аргументом* (или амплитудой) комплексного числа Z и записывают как arg Z.

Угол θ также вычисляется из треугольника OAZ:

$$\arg Z = \angle\theta = \operatorname{arctg}\frac{y}{x}.$$

Например, декартово комплексное число $(3 + j4)$ соответствует числу $r\angle\theta$ в тригонометрической форме, где

$$r = \sqrt{3^2 + 4^2} = 5,$$

$$\angle\theta = \operatorname{arctg}\frac{4}{3} = 53.13°.$$

Тогда

$$(3 + j4) = 5\angle 53.13°.$$

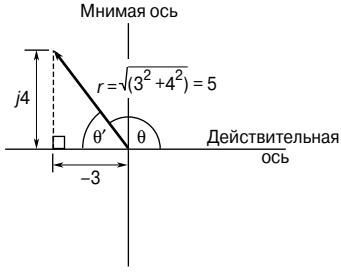

Рис. 63.4

Аналогично для комплексного числа $(-3 + j4)$ (показано на **Рис. 63.4**)

$$r = \sqrt{3^2 + 4^2} = 5,$$

$$\theta' = \operatorname{arctg}\frac{4}{3} = 53.13°,$$

$$\theta = 180° - 53.13° = 126.87°.$$

Значит,

$$(-3 + j4) = 5\angle 126.87°.$$

Другой пример. Чтобы привести вектор $5\angle -132°$ в форму декартового числа следует записать число в тригонометрической форме и провести соответствующие вычисления.

$$5\angle -132° = 5[\cos(-132°) + j\sin(-132°)] =$$

$$= 5\cos(-132°) + j5\sin(-132°) = \mathbf{-3.346 - j3.716}.$$

Умножение и деление комплексных чисел в тригонометрической форме

Умножение

$$[r_1\angle\theta_1][r_2\angle\theta_2] = r_1r_2\angle(\theta_1 + \theta_2).$$

Например,

$$3\angle 25° \times 2\angle 32° = 6\angle 57°;$$

$$4\angle 11° \times 5\angle -18° = 20\angle -7°;$$

$$2\angle(\pi/3) \times 7\angle(\pi/6) = 14\angle(\pi/2).$$

Деление

$$\frac{r_1\angle\theta_1}{r_2\angle\theta_2} = \frac{r_1}{r_2}\angle(\theta_1 - \theta_2).$$

Например,

$$\frac{8\angle 58°}{2\angle 11°} = 4\angle 47°.$$

Другой пример.

$$\frac{9\angle 136°}{3\angle -60°} = 3\angle(136° - (-60°)) =$$

$$= 3\angle 196°, \text{ или } 3\angle -164°.$$

Третий пример.

$$\frac{10\angle(\pi/2)}{5\angle(-\pi/4)} = 2\angle(3\pi/4).$$

Преобразование из декартовой, или прямоугольной, формы в тригонометрическую и наоборот можно провести с ис-

пользованием $R \leftarrow P$ и $P \leftarrow R$ преобразования, доступного практически на всех калькуляторах с функцией экспоненциального представления чисел. Это, конечно, позволяет сберечь много времени.

Возведение в степень комплексных чисел и извлечение корней из них (теорема Муавра)

Теорема Муавра устанавливает, что

$$\boxed{[r\angle\theta]^n = r^n\angle n\theta}$$

Это уравнение действительно для всех положительных, отрицательных или дробных значений n. Следовательно, теорема Муавра применима для определения степеней и корней комплексных чисел.

Например, $[2\angle 15°]^6 = 2^6\angle\,(6 \times 15°) = \mathbf{64\angle 90° = 0 + j64}$.

Квадратный корень из комплексного числа определяется соотношением

$$\sqrt{[r\angle\theta]} = [r\angle\theta]^{\frac{1}{2}} = r^{\frac{1}{2}}\angle\frac{1}{2}\theta\,.$$

Однако важно понимать, что действительное число имеет два квадратных корня, равных по величине и противоположных по знаку. На диаграмме Арганда такие корни отличаются друг от друга на 180°.

Например, определим два квадратных корня из комплексного числа $(12 + j5)$.

В тригонометрической форме числу $(12 + j5)$ соответствует выражение

$$(12 + j5) = \sqrt{12^2 + 5^2}\angle\mathrm{arctg}\left(\frac{5}{12}\right).$$

Так как $(12 + j5)$ находится в первой четверти диаграммы Арганда, то

$$(12 + j5) = 13\angle 22.62°.$$

Так как надо найти квадратные корни из числа $13\angle 22.62°$, то возможны два решения.

Для получения второго решения полезно выразить $13\angle 22.62°$ как $13\angle(360° + 22.62°)$, то есть $13\angle 382.62°$ (чтобы получить этот результат, следует просто добавить один оборот).

Это делается для того, чтобы после деления на 2 получить угол меньше 360°, как это показано ниже.

Первое решение		Второе решение
	$\sqrt{(12+j5)}$	
$= \sqrt{13\angle 22.62°} =$		$= \sqrt{13\angle 382.62°} =$
$= [13\angle 22.62°]^{\frac{1}{2}} =$		$= [13\angle 382.62°]^{\frac{1}{2}} =$
$= 13^{\frac{1}{2}}\angle\left(\frac{1}{2}\times 22.62°\right) =$		$= 13^{\frac{1}{2}}\angle\left(\frac{1}{2}\times 382.62°\right) =$
	по теореме Муавра	
$= \sqrt{13}\angle 11.31° =$		$= \sqrt{13}\angle 191.31° =$
$\mathbf{= 3.61\angle 11.31°}$		$\mathbf{= 3.61\angle -168.69°}$

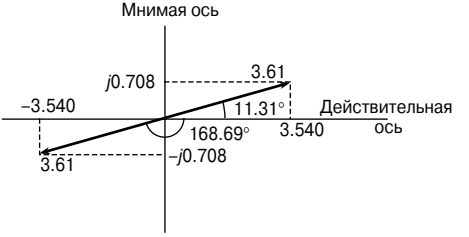

Рис. 63.5

Эти два решения $\sqrt{(12+j5)}$ показаны на диаграмме Арганда на **Рис. 63.5.**

Это решение можно представить и в декартовой форме.

Первое решение	Второе решение
$3.61\angle 11.31° =$	$3.61\angle -168.69° =$
$= 3.61(\cos 11.31° + j\sin 11.31°) =$	$= 3.61[\cos(-168.69°) + j\sin(-168.69°)] =$
$\mathbf{= 3.540 + j0.708}$	$\mathbf{= -3.540 - j0.708}$

Следовательно, в декартовой форме окончательное решение — это два корня $\pm$**(3.540 + *j*0.708)**.

Из диаграммы Арганда видно, что корни находятся в 180° друг от друга, то есть они лежат на прямой линии. При извлечении квадратных корней из комплексных чисел это всегда верно.

64. АНАЛИЗ ПОСЛЕДОВАТЕЛЬНЫХ ЦЕПЕЙ ПЕРЕМЕННОГО ТОКА С ПРИМЕНЕНИЕМ КОМПЛЕКСНЫХ ЧИСЕЛ

Введение

Простые цепи переменного тока можно проанализировать с помощью векторных диаграмм. Однако, когда цепи становятся более сложными благодаря применению комплексных чисел, анализ значительно упрощается. Перед тем как проводить анализ цепей переменного тока, необходимо как следует освоить основные операции с комплексными числами, которые описывались в гл. 63. Теория, изложенная в гл. 55, тоже имеет к этому отношение, так как в ней анализировались электрические цепи, используя понятие оператора j и диаграммы Арганда.

Цепь переменного тока с чисто активным сопротивлением

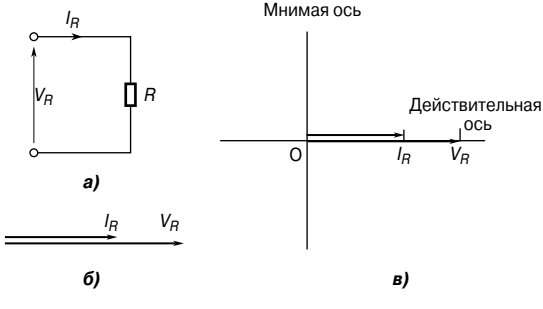

Рис. 64.1

В цепи переменного тока, куда входит только сопротивление R (**Рис. 64.1а**), ток I_R находится в фазе с приложенным напряжением V_R, как это показано на векторной диаграмме на **Рис. 64.1б**. Векторную диаграмму можно наложить на диаграмму Арганда (**Рис. 64.1в**).

Импеданс цепи Z в этом случае

$$Z = \frac{V_R\angle 0^\circ}{I_R\angle 0^\circ} = R\,.$$

Чисто индуктивная цепь переменного тока

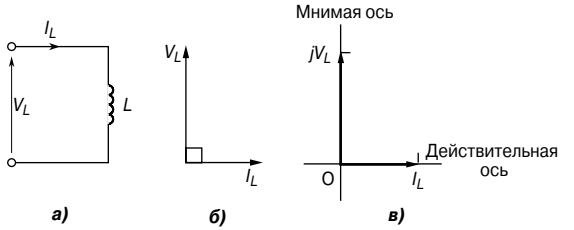

Рис. 64.2

В цепи переменного тока, обладающей только индуктивностью L (**Рис. 64.2а**), ток I_L *отстаёт* от приложенного напряжения V_L на 90°, как показано на векторной диаграмме **Рис. 64.2б**. Векторную диаграмму можно наложить на диаграмму Арганда (**Рис. 64.2в**).

Импеданс цепи Z в этом случае

$$Z = \frac{V_L\angle 90^\circ}{I_L\angle 0^\circ} = \frac{V_L}{I_L}\angle 90^\circ = X_L\angle 90^\circ,$$

или jX_L, где X_L — *индуктивное сопротивление*, равное

$$\boxed{X_L = \omega L = 2\pi f_L}$$

где f — частота в герцах [Гц],
L — индуктивность в генри [Гн].

Чисто ёмкостная цепь переменного тока

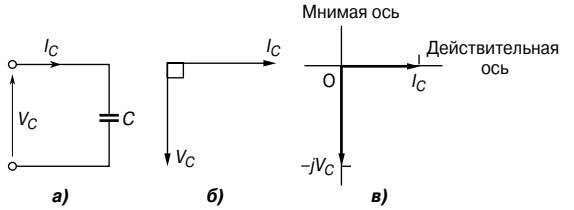

Рис. 64.3

В цепи переменного тока, обладающей только ёмкостью C (**Рис. 64.3а**), ток I_C *опережает* приложенное напряжение V_C на 90°, как показано на векторной диаграмме **Рис. 64.3б**.

Векторную диаграмму можно наложить на диаграмму Арганда, как показано на **Рис. 64.3в**.

Импеданс цепи Z в этом случае

$$Z = \frac{V_C\angle{-90^\circ}}{I_C\angle 0^\circ} = \frac{V_C}{I_C}\angle{-90^\circ} = jX_C\angle{-90^\circ}, \text{ или } -X_C$$

где X_C — ёмкостное сопротивление, равное

$$\boxed{X_C = \frac{1}{\omega C} = \frac{1}{2\pi fC}}$$

где C — ёмкость в фарадах [Ф].

R-L последовательная цепь

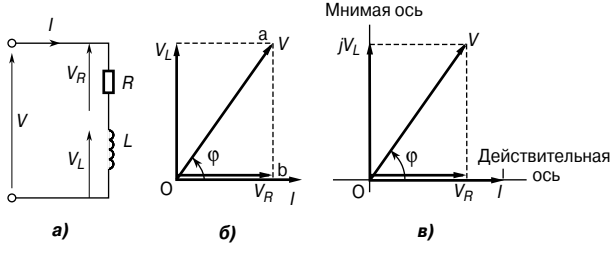

Рис. 64.4

В цепи переменного тока с последовательно соединёнными резистором R и катушкой индуктивности L (**Рис. 64.4а**) приложенное напряжение V — это векторная сумма напряжений V_R и V_L, как видно на векторной диаграмме **Рис. 64.4б**.

Ток I отстаёт от приложенного напряжения V на угол между 0° и 90° — его величина зависит от величин V_R и V_L, которые в свою очередь зависят от величин сопротивления R и индуктивности L. Фазовый угол цепи, то есть угол между током и приложенным напряжением, обозначен на векторной диаграмме буквой φ. В любой последовательной цепи ток одинаков для всех компонентов и, следовательно, принимается за эталонный вектор (**Рис. 64.4б**). Векторную диаграмму можно наложить на диаграмму Арганда, как это показано на **Рис. 64.4в**, где можно видеть, что напряжение питания V в комплексной форме равно

$$V = V_R + jV_L.$$

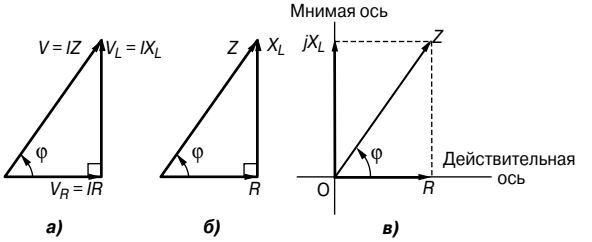

Рис. 64.5

На **Рис. 64.5а** показан треугольник напряжений, получившийся из векторной диаграммы **Рис. 64.4б** (то есть треугольник Oab).

Если каждую сторону этого треугольника поделить на ток I, то получится треугольник импедансов (**Рис. 64.5б**).

Треугольник импедансов можно наложить на диаграмму Арганда, как показано на **Рис. 64.5в**, где видно, что в комплексной форме импеданс Z равен

$$Z = R + jX_L.$$

Например, импеданс, выраженный как (3 + *j*4) Ом, означает, что сопротивление равно 3 Ом, а индуктивное реактивное сопротивление равно 4 Ом.

В тригонометрической форме (в соответствии с треугольником импедансов) импеданс *Z* имеет вид

$$Z = |Z|\angle\varphi\,,$$

где модуль импеданса (в соответствии с треугольником импедансов)

$$|Z| = \sqrt{R^2 + X_L^2}\,,$$

фазовый угол цепи

$$\varphi = \mathrm{arctg}(X_L/R) \text{ с отставанием.}$$

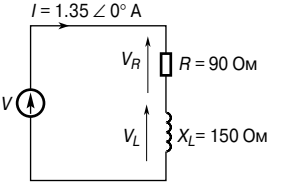

Рис. 64.6

Например, цепь состоит из резистора с сопротивлением 90 Ом, последовательно соединённого с катушкой индуктивности с индуктивным реактивным сопротивлением 150 Ом. Ток в цепи равен 1.35∠0° А. На **Рис. 64.6** показана принципиальная схема такой цепи.

Определим напряжение питания, напряжения на резисторе и катушке индуктивности, а также фазовый угол между током цепи и напряжением питания.

Импеданс цепи

$$Z = R + jX_L =$$
$$= (90 + j150) \text{ Ом, или} 174.93\angle 59.04° \text{ Ом.}$$

Напряжение питания

$$V = IZ =$$
$$= (1.35\angle 0°)(174.93\angle 59.04°) =$$
$$= \mathbf{236.2\angle 59.04°\ В}, \text{ или } \mathbf{(121.5 + j202.5)\ В}.$$

Так как $V = V_R + jV_L$, то напряжение на резисторе

$$V_R = \mathbf{121.5\ В},$$

а напряжение на катушке индуктивности

$$\boldsymbol{V_L = 202.5\ В, \text{ опережая } V_R \text{ на } 90°}.$$

Фазовый угол между током в цепи и напряжением питания

$$\varphi = \mathbf{59.04°\ с\ отставанием} \text{ (ток отстаёт от напряжения).}$$

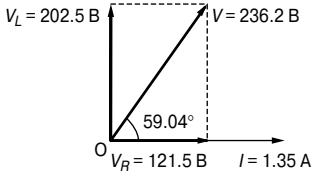

Рис. 64.7

На **Рис. 64.7** показана векторная диаграмма для тока и напряжений.

R-C последовательная цепь

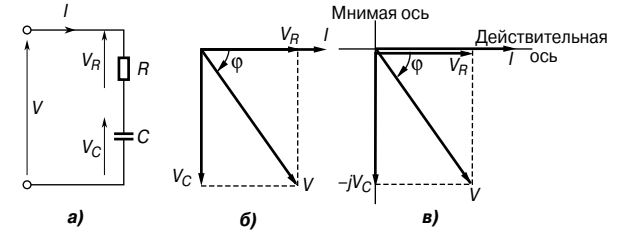

Рис. 64.8

В цепи переменного тока с последовательно соединёнными резистором R и конденсатором C (**Рис. 64.8а**) приложенное напряжение V — это векторная сумма напряжений V_R и V_C, как показано на векторной диаграмме **Рис. 64.8б**.

Ток I опережает приложенное напряжение V на угол, лежащий между 0° и 90°. Величина угла зависит от величин V_R и V_C, которые в свою очередь зависят от величин сопротивления R и ёмкости C. Фазовый угол цепи на векторной диаграмме изобра-

жён как угол φ. Фазовую диаграмму можно наложить на диаграмму Арганда, как это показано на **Рис. 64.8в**, где можно видеть, что напряжение питания V в комплексной форме равно

$$V = V_R - jV_C.$$

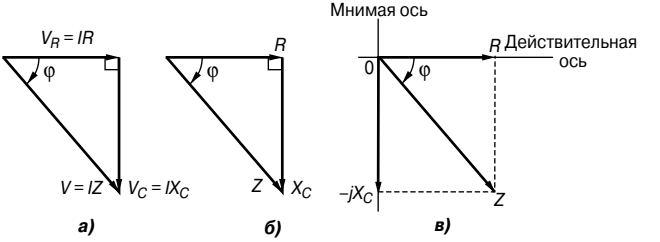

Рис. 64.9

На **Рис. 64.9а** показан треугольник напряжений, полученный из векторной диаграммы **Рис. 64.8б**.

Если каждую сторону треугольника напряжений поделить на ток I, получится треугольник импедансов, как это показано на **Рис. 64.9б**. Треугольник импедансов можно наложить на диаграмму Арганда, как это сделано на **Рис. 64.9в**, где можно видеть, что в форме комплексного числа импеданс Z имеет вид

$$Z = R - jX_C.$$

Например, импеданс, выраженный как $(9 - j14)$ Ом, означает, что омическое сопротивление R равно 9 Ом, а ёмкостное сопротивление X_C равно 14 Ом.

В тригонометрической форме импеданс Z имеет вид

$$Z = |Z|\angle\varphi,$$

где из треугольника импедансов следует, что

$$|Z| = \sqrt{R^2 + X_C^2},$$

$$\varphi = \text{arctg}(X_C/R) \text{ с опережением.}$$

Например, определим ёмкость конденсатора и ток в последовательной *R-C* цепи, если её импеданс, равный (30 – *j*50) Ом, подсоединён к источнику питания 240 В с частотой 50 Гц.

Так как импеданс $Z = (30 - j50)$ Ом, то омическое сопротивление равно 30 Ом, а ёмкостное сопротивление равно 50 Ом.

Так как

$$X_C = \frac{1}{2\pi f C},$$

то ёмкость

$$C = \frac{1}{2\pi f X_C} = \frac{1}{2\pi(50)(50)} = \mathbf{63.66\ мкФ}.$$

Модуль импеданса

$$|Z| = \sqrt{R^2 + X_C^2} = \sqrt{30^2 + 50^2} =$$
$$= \mathbf{58.31\ Ом}.$$

Импеданс

$$Z = (30 - j50) = 58.31\angle\text{arctg}\frac{X_C}{R} =$$
$$= \mathbf{58.31\angle{-59.04}^\circ\ Ом}.$$

Ток в цепи

$$I = \frac{V}{Z} = \frac{240\angle 0^\circ}{58.31\angle{-59.04}^\circ} = \mathbf{4.12\angle 59.04^\circ\ А}.$$

R-L-C последовательная цепь

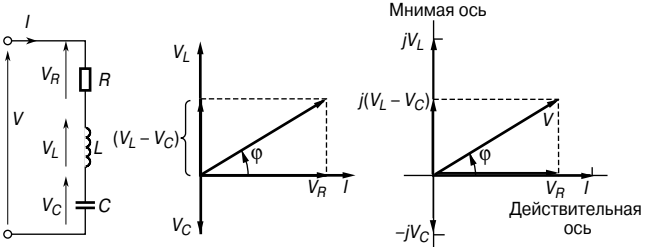

Рис. 64.10

В цепи переменного тока с последовательно соединёнными резистором *R*, катушкой индуктивности *L* и конденсатором *C* (**Рис. 64.10а**) приложенное напряжение *V* — это векторная сумма V_R, V_L и V_C, как видно на векторной диаграмме **Рис. 64.10б** (условно принято, что $V_L > V_C$).

Векторную диаграмму можно наложить на диаграмму Арганда, как показано на **Рис. 64.10в**, где можно увидеть, что напряжение питания *V* в комплексной форме равно

$$V = V_R + j(V_L - V_C).$$

Из треугольника напряжений образуем треугольник импедансов и, наложив его на диаграмму Арганда, получим импеданс в комплексной форме.

Импеданс

$$Z = R + j(X_L - X_C),$$

или

$$Z = |Z| \angle \varphi ,$$

где

$$|Z| = \sqrt{R^2 + (X_L - X_C)^2} ,$$

$$\varphi = \operatorname{arctg}\left(\frac{X_L - X_C}{R}\right) .$$

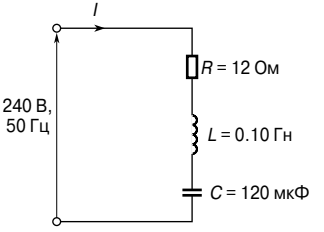

Рис. 64.11

Например, определим ток в последовательной цепи, состоящей из катушки с сопротивлением 12 Ом и индуктивностью 0.10 Гн и конденсатора 120 мкФ, если к ней приложено напряжение 240 В с частотой 50 Гц. На **Рис. 64.11** приведена принципиальная схема этой цепи.

Индуктивное реактивное сопротивление

$$X_L = 2\pi fL = 2\pi(50)(0.10) = 31.4 \text{ Ом}.$$

Ёмкостное реактивное сопротивление

$$X_C = \frac{1}{2\pi fC} = \frac{1}{2\pi(50)(120 \times 10^{-6})} =$$

$$= 26.5 \text{ Ом}.$$

Импеданс

$$Z = R + j(X_L - X_C),$$

то есть

$$Z = 12 + j(31.4 - 26.5) = (12 + j4.9) =$$

$$= 13.0\angle 22.20° \text{ Ом}.$$

Ток в цепи

$$I = \frac{V}{Z} = \frac{240\angle 0°}{13.0\angle 22.2°} = \mathbf{18.5\angle -22.20°} \text{ А},$$

то есть ток равен 18.5 А с отставанием от напряжения на 22.20°.

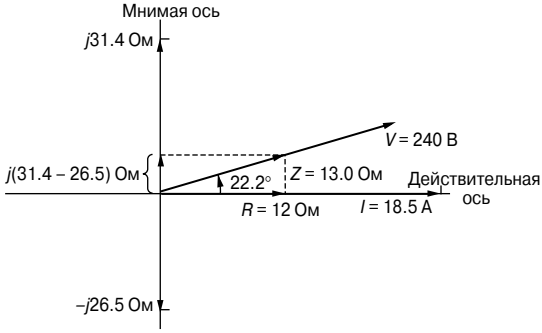

Рис. 64.12

Векторная диаграмма токов и напряжений приведена на диаграмме Арганда на **Рис. 64.12**.

Когда $V_L = V_C$, $X_L = X_C$, то напряжение V и ток I совпадают по фазе. Это явление называют *последовательным резонансом*, подробно рассмотренным в гл. 68.

В цепи переменного тока, где несколько импедансов, предположим, Z_1, Z_2, Z_3, ..., Z_n, соединены последовательно, полный эквивалентный импеданс Z_T равен

$$Z_T = Z_1 + Z_2 + Z_3 + ... + Z_n .$$

65. АНАЛИЗ ПАРАЛЛЕЛЬНЫХ ЦЕПЕЙ ПЕРЕМЕННОГО ТОКА С ПРИМЕНЕНИЕМ КОМПЛЕКСНЫХ ЧИСЕЛ

Введение

Как и в случае с последовательными цепями, анализ параллельных цепей можно проводить с помощью векторных диаграмм. Однако, так как параллельные цепи часто содержат более двух ответвлений, может оказаться, что провести такой анализ достаточно сложно. Поэтому именно в случае параллельных цепей переменного тока анализ с использованием комплексных чисел может оказаться наиболее эффективным.

Проводимость активная, реактивная и полная

Адмиттанс (полная проводимость) определяют как отношение тока I, текущего в цепи переменного тока, к напряжению питания V (то есть это величина, обратная импедансу Z). *Адмиттанс* обозначают буквой Y. Следовательно,

$$\boxed{Y = \frac{I}{V} = \frac{1}{Z}}$$

Единица проводимости — *сименс* [См].

Импеданс можно представить в виде действительной части R и мнимой части X, тогда

$$Z = R \pm jX.$$

Аналогично проводимость можно представить в виде двух частей: действительной части, которую называют *активной проводимостью* G (или просто проводимостью), и мнимой части, называемой *реактивной проводимостью* B, — и выразить это в форме комплексного числа.

Следовательно, адмиттанс, или полная проводимость,

$$Y = G \pm jB.$$

Например, если $Z = (3 - j2)$ Ом, то проводимость

$$Y = \frac{1}{Z} = \frac{1}{(3 - j2)} = \frac{3 + j2}{3^2 + 2^2} = \frac{3}{13} + j\frac{2}{13} =$$

$$= \mathbf{(0.231 + \mathit{j}0.154)\ См}.$$

Тогда активная проводимость

$$G = \mathbf{0.231\ См},$$

а ёмкостная реактивная проводимость

$$B_C = \mathbf{0.154\ См}.$$

Параллельные цепи переменного тока

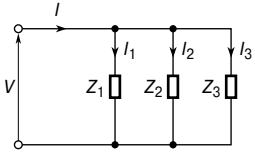

Рис. 65.1

На **Рис. 65.1** показана принципиальная схема, содержащая три компонента с импедансами Z_1, Z_2 и Z_3, соединённые параллельно.

Напряжение на каждом компоненте одинаково, и это напряжение питания V.

Токи, протекающие через компоненты схемы

$$I_1 = \frac{V}{Z_1},\ I_2 = \frac{V}{Z_2},\ I_3 = \frac{V}{Z_3}.$$

Если $Z_\text{Т}$ — это полный эквивалентный импеданс цепи, то

$$I = \frac{V}{Z_\text{Т}}.$$

Ток в цепи питания $I = I_1 + I_2 + I_3$ (в векторном виде). Значит,

$$\frac{V}{Z_\text{Т}} = \frac{V}{Z_1} + \frac{V}{Z_2} + \frac{V}{Z_3}$$

и, следовательно,

$$\boxed{\frac{1}{Z_\text{Т}} = \frac{1}{Z_1} + \frac{1}{Z_2} + \frac{1}{Z_3}}$$

Тогда суммарная проводимость

$$Y_\text{Т} = Y_1 + Y_2 + Y_3.$$

В общем случае полная проводимость n компонентов, соединённых параллельно

$$Y_{\text{Т}} = Y_1 + Y_2 + Y_3 + ... + Y_n \text{ (в векторном виде).}$$

Именно для параллельных цепей анализ с использованием адмиттансов наиболее рационален.

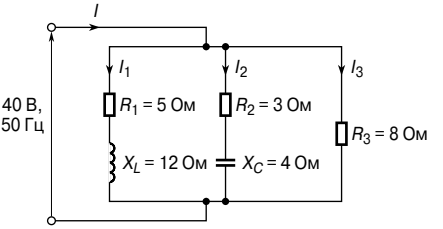

Рис. 65.2

Например, определим ток в цепи питания для показанной на **Рис. 65.2** параллельной цепи, если импеданс $Z_1 = (5 + j12)$ Ом, $Z_2 = (3 - j4)$ Ом, $Z_3 = 8$ Ом, а напряжение питания $V\,40\angle 0°$ В.

Ток в цепи питания

$$I = \frac{V}{Z_{\text{Т}}} = VY_{\text{Т}},$$

где $Z_{\text{Т}}$ — суммарный импеданс цепи.

Определим суммарную проводимость цепи:

$$Y_{\text{Т}} = Y_1 + Y_2 + Y_3 = \frac{1}{Z_1} + \frac{1}{Z_2} + \frac{1}{Z_3} =$$

$$= \frac{1}{(5 + j12)} + \frac{1}{(3 - j4)} + \frac{1}{8} =$$

$$= \frac{5 - j12}{5^2 + 12^2} + \frac{3 + j4}{3^2 + 4^2} + \frac{1}{8} =$$

$$= (0.0296 - j0.0710) + (0.1200 + j0.1600) + (0.1250),$$

то есть

$$Y_{\text{Т}} = (0.2746 + j0.0890) \text{ См},$$

или

$$Y_{\text{Т}} = 0.2887\angle 17.96° \text{ См}.$$

Ток потребления

$$I = VY_{\text{Т}} = (40\angle 0°)(0.2887\angle 17.96°) = 11.55\angle 17.96° \text{ А}.$$

Итак, **ток потребления I равен 11.55 А и опережает напряжение питания 40 В на 17.96°**.

Тот же результат можно получить иным способом:

$$I = I_1 + I_2 + I_3.$$

Находим токи I_1, I_2 и I_3.

$$I_1 = \frac{40\angle 0^\circ}{5 + j12} = \frac{40\angle 0^\circ}{13\angle 67.38^\circ} =$$

$$= 3.077\angle -67.38^\circ \text{ А, или } (1.183 - j2.840) \text{ А.}$$

$$I_2 = \frac{40\angle 0^\circ}{3 - j4} = \frac{40\angle 0^\circ}{5\angle -53.13^\circ} =$$

$$= 8\angle 53.13^\circ \text{ А, или } (4.80 + j6.40) \text{ А.}$$

$$I_3 = \frac{40\angle 0^\circ}{8\angle 0^\circ} = 5\angle 0^\circ \text{, или } (5 + j0) \text{ А.}$$

Тогда ток в цепи питания

$$I = I_1 + I_2 + I_3 =$$

$$= (1.183 - j2.840) + (4.80 + j6.40) + (5 + j0) =$$

$$= 10.983 + j3.560 =$$

$$= \mathbf{11.55\angle 17.96^\circ \text{ А}}.$$

Результат, совпадающий с полученным ранее.

Распределение тока в цепях переменного тока

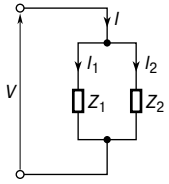

Рис. 65.3

В случае двух параллельно соединённых компонентов с импедансами Z_1 и Z_2, как показано на **Рис. 65.3**, токи определяются уравнениями

$$\boxed{I_1 = I\left(\frac{Z_2}{Z_1 + Z_2}\right)}$$

и

$$\boxed{I_2 = I\left(\frac{Z_1}{Z_1 + Z_2}\right)}$$

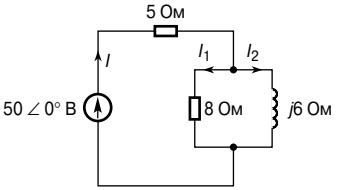

Рис. 65.4

Например, в цепи на **Рис. 65.4** суммарный импеданс цепи равен

$$Z_\text{Т} = 5 + \frac{(8)(j6)}{8 + j6} = 5 + \frac{(j48)(8 - j6)}{8^2 + 6^2} = 5 + \frac{j384 + 288}{100} =$$

$$= (7.88 + j3.84) \text{ Ом, или } 8.77\angle 25.98^\circ \text{ Ом.}$$

Теперь можно определить токи I, I_1 и I_2.

$$I = \frac{V}{Z_T} = \frac{50\angle 0^\circ}{8.77\angle 25.98^\circ} = \mathbf{5.70\angle -25.98^\circ}.$$

$$I_1 = I\left(\frac{j6}{8+j6}\right) = (5.70\angle -25.98^\circ)\left(\frac{6\angle 90^\circ}{10\angle 36.87^\circ}\right) =$$

$$= \mathbf{3.42\angle 27.15^\circ\ A}.$$

$$I_2 = I\left(\frac{8}{8+j6}\right) = (5.70\angle -25.98^\circ)\left(\frac{8\angle 0^\circ}{10\angle 36.87^\circ}\right) =$$

$$= \mathbf{4.56\angle -62.85^\circ\ A.}$$

Заметим, что ток I равен сумме токов $I_1 + I_2$.

$$I = I_1 + I_2 = 3.42\angle 27.15^\circ + 4.56\angle -62.85^\circ =$$
$$= (3.043 - j1.561) + (2.081 - j4.058) =$$
$$= (5.124 - j\,2.497)\ \text{А, или } 5.70\angle -25.98^\circ\ \text{А}.$$

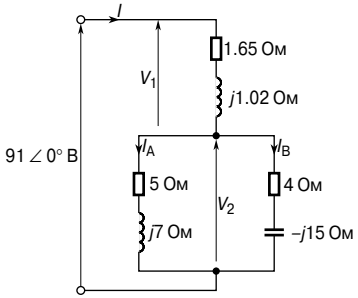

Рис. 65.5

Другой пример. Определим напряжения и токи в цепи с последовательным и параллельным соединением активных и реактивных компонентов, показанной на **Рис. 65.5**.

Импеданс Z двух параллельных ветвей

$$Z = \frac{(5+j7)(4-j15)}{(5+j7)+(4-j15)} = \frac{20-j75+j28-j^2105}{9-j8} =$$

$$= \frac{125-j47}{9-j8} = \frac{133.54\angle -20.61^\circ}{12.04\angle -41.63^\circ} =$$

$$= 11.09\angle 21.02^\circ\ \text{Ом, или } (10.35 + j3.98)\ \text{Ом}.$$

Импеданс эквивалентной последовательной цепи

$$Z_\text{Т} = (1.65 + j1.02) + (110.35 + j3.98) =$$
$$= \mathbf{(12 + j5)\ Ом}, \text{ или } \mathbf{13\angle 22.62^\circ\ Ом}.$$

Ток в цепи питания

$$I = \frac{V}{Z} = \frac{91\angle 0°}{13\angle 22.62°} =$$

$$= \mathbf{7\angle -22.62°\ A}.$$

Напряжение $V_1 = IZ_1$, где

$$Z_1 = (1.65 + j1.02)\ \text{Ом, или } (1.94\angle 31.72°)\ \text{Ом.}$$

Отсюда

$$V_1 = (7\angle -22.62°)(1.94\angle 31.72°) =$$

$$= \mathbf{13.58\angle 9.10°\ B.}$$

Напряжение $V_2 = IZ$,
где Z — эквивалентный импеданс двух параллельных ветвей. Значит,

$$V_2 = (7\angle -22.62°)(11.09\angle 21.02°) =$$

$$= \mathbf{77.63\angle -1.60°\ B.}$$

Ток в ветви А

$$I_A = \frac{V_2}{Z_A},$$

где

$$Z_A = (5 + j7)\ \text{Ом, или } 8.60\angle 54.46°.$$

Значит,

$$I_A = \frac{77.63\angle -1.60°}{8.60\angle 54.46°} =$$

$$= \mathbf{9.03\angle -56.06°.}$$

Ток в ветви В

$$I_{\text{В}} = \frac{V_2}{Z_{\text{В}}},$$

где

$$Z_{\text{В}} = (4 - j15) \text{ Ом, или } 15.524\angle{-75.07^\circ} \text{ Ом.}$$

Значит,

$$I_{\text{В}} = \frac{77.63\angle{-1.60^\circ}}{15.524\angle{75.07^\circ}} =$$

$$\mathbf{= 5.00\angle 73.47^\circ \text{ А.}}$$

Тот же результат можно получить с помощью уравнений разделения тока:

$$I_{\text{А}} = I\left(\frac{Z_{\text{В}}}{Z_{\text{А}} + A_{\text{В}}}\right) = (7\angle{-22.62^\circ})\left(\frac{15.524\angle{-75.07^\circ}}{(5 + j7) + (4 - j15)}\right) =$$

$$= (7\angle 22.62^\circ)\left(\frac{15.524\angle{-75.07^\circ}}{9 - j8}\right) =$$

$$= (7\angle{-22.62^\circ})\left(\frac{15.524\angle{-75.07^\circ}}{12.04\angle{-41.63^\circ}}\right) =$$

$$\mathbf{= 9.03\angle{-56.06^\circ} \text{ А.}}$$

$$I_{\text{В}} = I\left(\frac{Z_{\text{В}}}{Z_{\text{А}} + A_{\text{В}}}\right) = (7\angle{-22.62^\circ})\left(\frac{8.60\angle 54.46^\circ}{12.04\angle{-41.63^\circ}}\right) =$$

$$\mathbf{= 5.00\angle 73.47^\circ \text{ А.}}$$

66. МОЩНОСТЬ И КОЭФФИЦИЕНТ МОЩНОСТИ В ЦЕПЯХ ПЕРЕМЕННОГО ТОКА

Мощность в цепях переменного тока

Как показано в гл. 55, в чисто резистивной цепи переменного тока средняя мощность P определяется уравнением

$$\boxed{P = VI = I^2R = \frac{V^2}{R}}$$

где V и I — действующие значения величин.

В чисто индуктивной цепи переменного тока средняя мощность равна нулю.

В чисто ёмкостной цепи средняя мощность также равна нулю.

В цепи с активным сопротивлением, индуктивностью и/или ёмкостью, будь то последовательное или параллельное соединение, средняя мощность P определяется уравнениями

$$P = VI\cos\varphi,$$

или

$$\boxed{P = I_R^2R}$$

(V, I и I_R — действующие значения величин.)

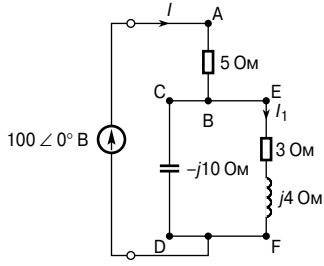

Рис. 66.1

Например, рассчитаем мощность электрической схемы, показанной на **Рис. 66.1**.

Импеданс цепи

$$Z = 5 + \frac{(3+j4)(-j10)}{(3+j4-j10)} =$$

$$= 5 + \frac{(40 - j30)}{(3 - j6)} = 5 + \frac{50\angle -36.87^\circ}{6.71\angle -63.43^\circ} =$$

$$= 5 + 7.45\angle 26.56^\circ = 5 + 6.66 + j3.33 =$$

$$= (11.66 + j3.33) \text{ Ом, или } 12.13\angle 15.94^\circ \text{ Ом.}$$

Ток в цепи питания

$$I = \frac{V}{Z} = \frac{100\angle 0^\circ}{12.13\angle 15.94^\circ} =$$

$$= 8.24\angle -15.94^\circ \text{ А.}$$

Активная мощность ветви между точками A и B

$$P_{AB} = I^2R = (8.24)^2(5) = \mathbf{339.5\ Вт.}$$

Активная мощность ветви между точками C и D равна нулю, так как эта ветвь содержит только «чистую» ёмкость.

Ток ветви EF

$$I_1 = I\left(\frac{Z_{CD}}{Z_{CD} + Z_{EF}}\right) = 8.24\angle -15.94^\circ\left(\frac{-j10}{3 - j6}\right) =$$

$$= 8.24\angle -15.94^\circ\left(\frac{10\angle -90^\circ}{6.71\angle -63.43^\circ}\right) =$$

$$= 12.28\angle -42.51^\circ \text{ А.}$$

Тогда активная мощность ветви между точками E и F

$$P_{EF} = I_1^2R = (12.28)^2(3) = \mathbf{452.4\ Вт}.$$

Из вышесказанного следует, что общая активная мощность

$$P = 339.5 + 452.4 = \mathbf{791.9\ Вт,} \text{ или } \mathbf{792\ Вт}$$

с точностью до трёх значащих цифр.

Тот же результат можно получить иначе.

Общая активная мощность

$$P = I^2R_T = (8.24)^2(11.66) = \mathbf{792\ Вт}$$

(11.66 Ом — это общее эквивалентное сопротивление цепи), или

$$P = VI\cos\varphi = (100)(8.24)\cos 15.94^\circ = \mathbf{792\ Вт}.$$

Треугольник мощностей и коэффициент мощности

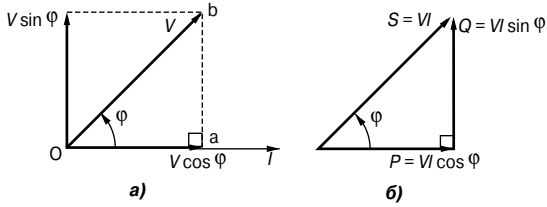

Рис. 66.2

На **Рис. 66.2а** показана векторная диаграмма, на которой ток *I* отстаёт от приложенного напряжения *V* на угол φ (то есть цепь индуктивная).

Горизонтальная составляющая *V* равна *V* cosφ, а вертикальная составляющая *V* равна *V* sinφ. Если каждый вектор напряжения треугольника Oab умножить на *I*, получим диаграмму, изображённую на **Рис. 66.2б**, которую называют «*треугольником мощностей*». Каждая из сторон треугольника характеризует определённый вид мощности.

Активная мощность, *P* = *VeI* cosφ ватт [Вт].
Кажущаяся мощность, *S* = *VI* вольт-ампер [В·А].
Реактивная мощность, *Q* = *VI* sinφ вар [вар].

Треугольник мощностей — это не диаграмма векторов, так как величины *P*, *Q* и *S* — это средние, а не действующие значения величин, изменяющихся по синусоиде.

Наложив треугольник мощностей на диаграмму Арганда, получаем соотношение между *P*, *S* и *Q* в форме комплексного уравнения, то есть

$$S = P + jQ.$$

Кажущаяся мощность, *S*, — величина первостепенной важности, так как устройства переменного тока, такие, как генераторы, трансформаторы и кабели, обычно нормированы в вольт-амперах, а не в ваттах. Допустимый выход таких устройств, как правило, ограничен не механическим напряжением, а ростом температуры и, следовательно, энергетическими потерями в устройстве. Потери определяются напряжением и током и практически не зависят от коэффициента мощности. Значит, количество электрического оборудования для питания определённой нагрузки преимущественно определяется вольт-амперами нагрузки, а не одной только мощностью.

Номинал машины определяют как максимальную кажущуюся мощность, так как её проектируют так, чтобы она работала непрерывно без перегрева.

Реактивная мощность, Q, никак не участвует в передаче энергии в цепи, но тем не менее вызывает такую нагрузку оборудования, как если бы она участвовала. Термин «реактивная мощность» в основном используется в сферах производства, распределения и потребления электроэнергии.

Индуктивную реактивную мощность принято определять как положительную реактивную мощность; ёмкостную реактивную мощность — как отрицательную реактивную мощность.

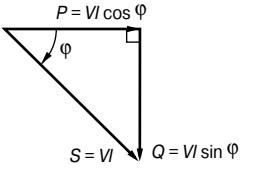

Рис. 66.3

Можно показать, что данные выше соотношения, вытекающие из векторной диаграммы индуктивной цепи, могут быть справедливы и для ёмкостной цепи. Треугольник мощностей для этого случая показан на **Рис. 66.3**.

Коэффициент мощности определяют как отношение активной мощности к кажущейся, то есть

$$\boxed{\text{коэффициент мощности} = \frac{P}{S}}$$

Для синусоидальных напряжений и токов

$$\text{коэффициент мощности} = \frac{P}{S} = \frac{VI\cos\varphi}{VI} =$$

$$= \cos\varphi = \frac{R}{Z} \text{ (из треугольника импедансов).}$$

Говорят, что цепь, в которой ток отстаёт от напряжения (то есть цепь индуктивная), имеет коэффициент мощности при индуктивном (отстающем) токе и показывает реактивную мощность Q при отстающем токе.

Говорят, что цепь, в которой ток опережает напряжение (то есть цепь ёмкостная), имеет коэффициент мощности при опережающем токе и показывает реактивную мощность Q при опережающем токе.

Определение мощности с применением комплексных чисел

Если в цепи переменного тока напряжение и ток определяются выражениями

$$V = (a + jb),$$

$$I = (c + jd),$$

то

активная мощность, $P = ac + bd$, (1)

реактивная мощность, $Q = bc - ad$, (2)

кажущаяся мощность, $S = P + jQ = VI^*$, (3)

где I^* — это сопряжённая с I величина, то есть $(c - jd)$.

Данное выше выражение даёт альтернативный метод определения активной мощности P, реактивной мощности Q и кажущейся мощности S, когда напряжение и ток — комплексные величины.

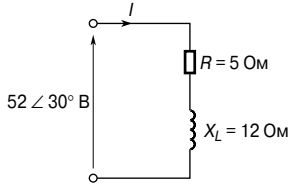

Рис. 66.4

Например, катушка с сопротивлением 5 Ом и индуктивным реактивным сопротивлением 12 Ом соединена с источником напряжения 52∠30° В, как показано на **Рис. 66.4**. Определим активную, реактивную и кажущуюся мощности такой цепи.

Импеданс

$$Z = (5 + j12) \text{ Ом, или } 13\angle 38° \text{ Ом.}$$

Напряжение

$$V = 52\angle 30° \text{ В, или } (45.03 + j26.0) \text{ В.}$$

Ток

$$I = \frac{V}{Z} = \frac{52\angle 30°}{13\angle 67.38°} =$$

$$= 4\angle -37.38° \text{ А, или } (3.18 - j2.43) \text{ А.}$$

Существует три метода подсчёта мощности.

Метод 1

Активная мощность $P = VI\cos\varphi$, где φ — угол между напряжением V и током I.

Значит,

$$P = (52)(4)\cos[30° - (37.38)°] =$$
$$= (52)(4)\cos 67.38° = \mathbf{80\ Вт}.$$

Метод 2
Активная мощность

$$P = I_R^2 R = (4)^2(5) = \mathbf{80\ Вт.}$$

Метод 3
Так как

$$V = (45.03 + j26.0)\ \text{В},$$

$$I = (3.18 - j2.43)\ \text{А},$$

то активная мощность из уравнения (1)

$$P = (45.03)(3.18) + (26.0)(2.43),$$

то есть

$$P = 143.2 - 63.2 = \mathbf{80\ Вт}.$$

Реактивная мощность

$$Q = VI = (52)(4)\sin 67.38° = \mathbf{192\ вар}.$$

Кажущаяся мощность

$$S = VI = (52)(4) = \mathbf{208\ В{\cdot}А}.$$

Для S тот же результат можно получить иным способом.

$$S = VI^* = (45.03 + j26.0)(3.18 + j2.43) =$$
$$= (80 + j192) = P + jQ,$$

откуда

$$|S| = \sqrt{(80^2 + 192^2)} = \mathbf{208\ В{\cdot}А}.$$

Увеличение коэффициента мощности

Для определённой подаваемой активной мощности высокий коэффициент мощности уменьшает ток, текущий в цепи питания, и, следовательно, уменьшает стоимость кабелей, трансформаторов, распределительных устройств и генераторов. Энергоснабжающие организации применяют тарифы, поощряющие потребителей работать с разумно высоким коэффициентом мощности. Один из методов увеличения коэффициента мощности индуктивной нагрузки — это параллельное подсоединение к нагрузке батареи конденсаторов. Конденсаторы но-

минируются в реактивных вольт-амперах, и действие конденсаторов заключается в сокращении реактивной мощности системы без изменения активной мощности. Большинство бытовых и промышленных нагрузок в системе энергоснабжения обладают индуктивным сопротивлением, то есть работают с коэффициентом мощности при отстающем токе.

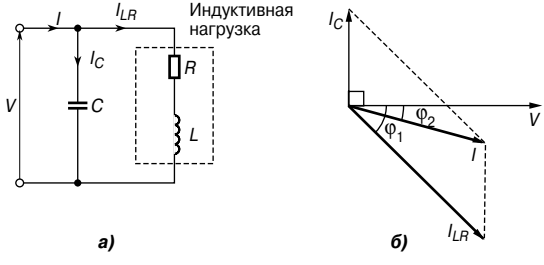

Рис. 66.5

На **Рис. 66.5а** показана упрощённая принципиальная схема, где конденсатор *C* соединён параллельно с индуктивной нагрузкой.

Перед подключением конденсатора ток цепи равен I_{LR}. На векторной диаграмме **Рис. 66.5б** он показан отстающим от напряжения *V* на угол φ_1. Когда конденсатор *C* подключён, через него течет ток I_C, показанный на векторной диаграмме опережающим напряжение *V* на 90°.

Ток потребления *I* на **Рис. 66.5а** является теперь векторной суммой токов I_{LR} и I_C, как показано на **Рис. 66.5б.** Фазовый угол цепи, то есть угол между *V* и *I*, уменьшился с φ_1 до φ_2, а коэффициент мощности повысился от $\cos\varphi_1$ до $\cos\varphi_2$.

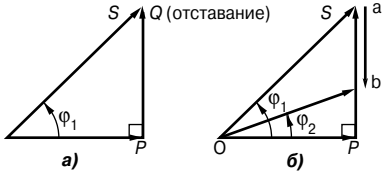

Рис. 66.6

На **Рис. 66.6а** показан треугольник мощностей для индуктивной цепи с коэффициентом мощности $\cos\varphi_1$ при отстающем токе.

На **Рис. 66.6б** угол φ_1 уменьшился до угла φ_2, то есть коэффициент мощности улучшился от $\cos\varphi_1$ до $\cos\varphi_2$ благодаря введению опережающих реактивных вольт-амперов (показано как отрезок ab), что достигается с помощью параллельного присоединения конденсатора к индуктивной нагрузке. Коэффициент

мощности возрос благодаря уменьшению реактивных вольт-амперов; на активную мощность P это никак не повлияло.

Коррекция коэффициента мощности приводит к уменьшению кажущейся мощности S (от Oa до Ob на **Рис. 66.6б**), и следовательно, к снижению тока так, что система энергоснабжения используется более эффективно.

Например, определим активную, реактивную и кажущуюся мощности и коэффициент мощности цепи, импеданс которой $Z = (3 + j4)$ Ом, а источник напряжения $50\angle 30°$ В с частотой 1.5 кГц. Вычислим также ёмкость корректирующего конденсатора, необходимую для увеличения коэффициента мощности до 0.966 с отставанием.

Ток потребления

$$I = \frac{V}{Z} = \frac{50\angle 30°}{(3+j4)} = \frac{50\angle 30°}{5\angle 53.13°} = \mathbf{10\angle -23.13°\ A}.$$

Кажущаяся мощность

$$S = VI^* = (50\angle 30°)(10\angle 23.13°) =$$
$$= 500\angle 53.13°\ \text{В·А} = (300 + j400)\ \text{В·А}.$$

Поскольку

$$S = P + jQ,$$

то

активная мощность P = 300 Вт,

кажущаяся мощность S = 500 В·А,

реактивная мощность Q = 400 вар (отставание),

коэффициент мощности cos$\varphi = 300/500 =$ **0.6**.

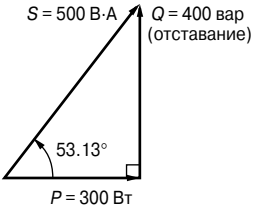

Рис. 66.7

Треугольник мощностей показан на **Рис. 66.7**.

Определим ёмкость, необходимую для увеличения коэффициента мощности до 0.966.

Так как коэффициент мощности должен быть равен 0.966, то есть cos φ = 0.966, то

$$\angle\varphi = \arccos 0.966 = 15°.$$

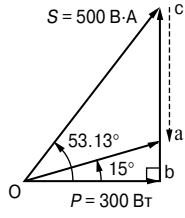

Рис. 66.8

Для увеличения коэффициента мощности от cos53.13°, то есть от 0.60, до 0.966 треугольник мощности нужно изменить с Ocb на **Рис. 66.8** до Oab, при этом отрезок ca характеризует номинал конденсатора, подсоединённого параллельно к цепи.

Из **Рис. 66.8** следует

$$\mathrm{tg}15° = ab/300,$$

откуда

$$ab = 300\ \mathrm{tg}15° = 80.38 \text{ вар}.$$

Значит, номинал конденсатора, ca = cb – ab = 400 – 80.38 = 319.6 вар с опережением.

Ток конденсатора в этом случае

$$I_C = \frac{Q}{V} = \frac{319.6}{50} = 6.39 \text{ А}.$$

Ёмкостное реактивное сопротивление

$$X_C = \frac{V}{I_C} = \frac{50}{6.39} = 7.82 \text{ Ом}.$$

Однако

$$X_C = \frac{1}{2\pi fC},$$

откуда требуемая корректирующая ёмкость конденсатора

$$C = \frac{1}{2\pi(1\,500)(7.82)} = \mathbf{13.57\,мкФ}.$$

Ещё один метод улучшения коэффициента мощности, кроме применения статических конденсаторов, — это метод с использованием синхронных моторов; такие машины могут быть сделаны так, чтобы работать с коэффициентом мощности при опережающем токе.

67. МОСТЫ ПЕРЕМЕННОГО ТОКА

Введение

Мосты переменного тока — это электрические цепи, основанные на расширении принципа моста сопротивлений, используемые для определения неизвестного импеданса с помощью сравнения с известным импедансом, а также для определения частоты. В общем случае они состоят из четырёх плеч-импедансов, источника переменного тока и ноль-индикатора, чувствительного к переменному току. В измерительном мосте переменного тока достичь равновесия сложнее, чем в мосте постоянного тока, потому что на состояние равновесия влияют не только модули, но и фазовые углы импедансов. В этом случае уравнение равновесия можно записать с помощью комплексных чисел. Мосты переменного тока позволяют реализовать точные методы измерения индуктивности, ёмкости и сопротивления.

Состояние равновесия в измерительных мостах переменного тока

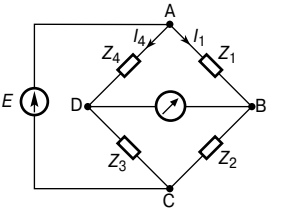

Рис. 67.1

Большинство хорошо известных мостов переменного тока классифицируют как мосты с четырьмя плечами, сконструированные из четырёх импедансов (в комплексной форме — $Z = R + jX$), как показано на **Рис. 67.1**.

Как и в случае моста сопротивлений, мост переменного тока считается «сбалансированным», когда ток, проходящий через индикатор, равен нулю (то есть в ветви BD на **Рис. 67.1** ток отсутствует). Если ток через индикатор равен нулю, то ток I_1, текущий через импеданс Z_1, должен также течь через импеданс Z_2, а ток I_4, текущий через Z_4, должен также течь через Z_3.

В равновесии:

- падение напряжения между A и B равно падению напряжения между A и D, то есть

$$V_{AB} = V_{AD},$$

или

$$I_1Z_1 = I_4Z_4 \qquad (1)$$

(равенство соблюдается как по модулю, так и по фазе);

- падение напряжения между B и C равно падению напряжения между D и C, то есть

$$V_{BC} = V_{DC},$$

или

$$I_1Z_2 = I_4Z_3 \qquad (2)$$

(равенство соблюдается как по модулю, так и по фазе).

Поделив уравнение (1) на уравнение (2), получаем

$$\frac{I_1Z_1}{I_1Z_2} = \frac{I_4Z_4}{I_4Z_3},$$

откуда

$$\frac{Z_1}{Z_2} = \frac{Z_4}{Z_3},$$

или

$$Z_1Z_3 = Z_2Z_4 \qquad (3)$$

Уравнение (3) показывает, что в равновесии произведения импедансов противоположных плеч моста равны.

Запишем члены уравнения (3) в тригонометрической форме:

$$Z_1 = |Z_1|\angle\alpha_1,$$

$$Z_2 = |Z_2|\angle\alpha_2,$$

$$Z_3 = |Z_3|\angle\alpha_3,$$

$$Z_4 = |Z_4|\angle\alpha_4.$$

Тогда уравнение (3) примет вид

$$(|Z_1|\angle\alpha_1)(|Z_2|\angle\alpha_2) = (|Z_3|\angle\alpha_3)(|Z_4|\angle\alpha_4).$$

Для состояния равновесия моста переменного тока должно одновременно выполняться два условия:

$$|\boldsymbol{Z_1}||\boldsymbol{Z_3}| = |\boldsymbol{Z_2}||\boldsymbol{Z_4}|,$$

$$\alpha_1 + \alpha_3 = \alpha_2 + \alpha_4.$$

Выводя уравнения равновесия для мостов переменного тока, в которых хотя бы два импеданса выражены в комплексной форме, важно принять во внимание, что в комплексном уравнении $(a + jb) = (c + jd)$ равны и действительные части, то есть $a = c$, и мнимые, то есть $b = d$, о чём говорилось в гл. 63.

Как правило, импеданс одного плеча моста переменного тока неизвестен, в то время как другие содержат компоненты с известными фиксированными или изменяющимися величинами. Обычно у моста изменяются только два компонента. При установлении равновесия в цепи моста, благодаря последовательным корректировкам величин двух изменяющихся компонентов, ток через индикатор постепенно уменьшается до нуля. В равновесии неизвестный импеданс можно выразить через величины фиксированных или изменяющихся компонентов.

Процедура определения уравнений равновесия для любого моста переменного тока

- Определить импеданс в каждом плече моста в комплексной форме и записать уравнение равновесия в виде уравнения (3). Как правило, с уравнениями легче иметь дело, если L и C изначально выражены в форме X_L и X_C, а не ωL или $\frac{1}{\omega C}$.
- Перенести неизвестные величины налево, придав им вид $(a + jb)$.
- Преобразовать величины в правой части уравнения в вид $(c + jd)$.
- Приравнять действительные части уравнения, то есть $a = c$, и приравнять мнимые части уравнения, то есть $b = d$.
- Подставить ωL вместо X_L и $\frac{1}{\omega C}$ вместо X_C и упростить уравнение.

Типы индикаторов

Применяемые в мостах переменного тока индикаторы должны согласоваться с типом моста и его рабочей частотой. К самым распространённым относятся:

- электронный осциллограф, пригодный для использования в широком диапазоне частот;
- наушники (или шлемофоны), пригодные для частот до 10 кГц и часто используемые на частоте 1 кГц, где человеческое ухо особенно чувствительно;
- различные электронные приборы со схемами, настроенными на определение тока при заданной частоте;
- вибрационные гальванометры, как правило, применяемые для мостов, работающих от сети; этот тип индикатора в основном состоит из узкой подвижной катушки, подвешенной на тонкой проволоке из фосфористой бронзы между полюсами магнита. Когда ток нужной частоты течёт через катушку, гальванометр реагирует на вибрацию. Это происходит потому, что механическая резонансная частота подвески специально выбирается равной электрической частоте тока в ка-

тушке. Прикреплённое к катушке зеркало отражает пятно света на шкалу, и, когда катушка начинает вибрировать, пятно появляется в виде луча света. Когда полоса частот уменьшается до размеров пятна, мост уравновешен. Вибрационные гальванометры подходят для измерений в диапазоне частот 10...300 Гц.

Разновидности мостовых схем переменного тока

К настоящему времени разработано большое количество мостовых схем, и у каждой из них есть несколько особых преимуществ по сравнению с остальными. К основным мостам относятся мосты Максвелла, Хэя (мост с активно-ёмкостным и активно-индуктивным плечами), Оуэна и Максвелла—Вина, с помощью которых измеряют индуктивность, мосты Саути и Шеринга (для измерения ёмкости) и мост Вина (для измерения частоты). Очевидно, что существуют широкие возможности комбинирования составляющих этих мостов.

Обнаружено, что во многих мостах два балансирующих импеданса имеют одну и ту же природу и зачастую состоят из стандартных неиндуктивных резисторов. Чтобы мост быстро пришёл в равновесие, должно выполняться одно из следующих требований:

- соседние плечи — это «чистые» компоненты (то есть либо оба резисторы, либо оба «чистые» конденсаторы, либо один из них). Этот тип моста называется *мостом отношений* (ratio-arm bridge);
- пара противоположных плеч — это «чистые» компоненты. Такой тип моста называется *мостом произведений* (product-arm bridge).

Мост отношений используется только для измерения реактивных свойств того же типа. При использовании product-arm bridge моста реактивная компонента балансирующего импеданса должна иметь знак, противоположный знаку неизвестного реактивного компонента.

Существует также коммерческий, или *универсальный, мост*, который применяют для измерения и сопротивления, и индуктивности, и ёмкости.

Простой мост Максвелла

Мост Максвелла используют для измерения сопротивлений и индуктивностей катушек с высокой добротностью (напомним, что добротность, $Q = \frac{\omega L}{R}$; см. гл. 55 и 68).

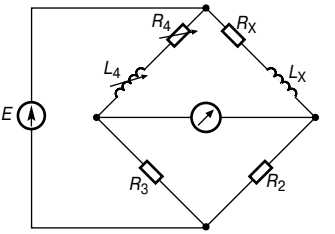

Рис. 67.2

Катушка с неизвестным сопротивлением R_X и индуктивностью L_X показана в составе электрической схемы простого моста Максвелла на **Рис. 67.2**.

Резистор R_4 и катушка индуктивности L_4 представляют собой стандартную катушку с известными изменяющимися значениями. В равновесии значения для R_X и L_X могут быть выражены через известные величины — R_2 R_3 R_4 и L_4.

Процедура решения уравнений равновесия

- Запишем импедансы компонентов моста, показанного на **Рис. 67.2**.

$$Z_X = R_X + jX_{L_X},$$
$$Z_2 = R_2,$$
$$Z_3 = R_3,$$
$$Z_4 = R_4 + jX_{L_4}.$$

В соответствии с уравнением (3)

$$(Z_X)(Z_3) = (Z_2)(Z_4),$$

или

$$(R_X + jX_{L_X})(R_3) = (R_2)(R_4 + jX_{L_4}).$$

- В левой части уравнения оставим только неизвестный импеданс

$$(R_X + jX_{L_X}) = \frac{R_2}{R_3}(R_4 + jX_{L_4}).$$

- Преобразуем правую часть уравнения к виду $(a + jb)$

$$(R_X + jX_{L_X}) = \frac{R_2 R_4}{R_3} + j\frac{R_2 X_{L_4}}{R_3}.$$

- Уравняв действительные члены левой и правой части комплексного уравнения, имеем

$$R_X = \frac{R_2 R_4}{R_3}.$$

Аналогичное уравнивание мнимых членов даёт

$$X_{L_X} = \frac{R_2 X_{L_4}}{R_3}.$$

- Зная, что $X_L = \omega L$, имеем

$$\omega L_X = \frac{R_2(\omega L_4)}{R_3},$$

откуда

$$L_X = \frac{R_2 L_4}{R_3}.$$

Итак, в равновесии неизвестные компоненты в простом мосте Максвелла определяются соотношениями

$$\boxed{R_X = \frac{R_2 R_4}{R_3}} \quad \text{и} \quad \boxed{L_X = \frac{R_2 L_4}{R_3}}$$

Эти соотношения называют *уравнениями равновесия* данного моста.

Мост Хэя

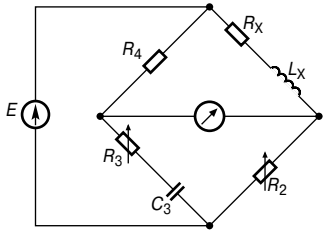

Рис. 67.3

Мост Хэя — мостовая схема с активно-ёмкостным и активно-индуктивным плечами. Этот мост применяется для измерения сопротивления и индуктивности катушки с очень высокой добротностью. На схеме **Рис. 67.3** показана катушка с неизвестными сопротивлением R_X и индуктивностью L_X. Можно показать, что в равновесии неизвестные компоненты моста Хэя равны

$$\boxed{R_X = \frac{\omega^2 C_3^2 R_2 R_3 R_4}{(1 + \omega^2 C_3^2 R_3^2)}} \quad \text{и} \quad \boxed{L_X = \frac{C_3 R_2 R_4}{(1 + \omega^2 C_3^2 R_3^2)}}$$

Так как в уравнениях равновесия появляется частота ω (или $2\pi f$), то этот мост является частотозависимым.

Мост Оуэна

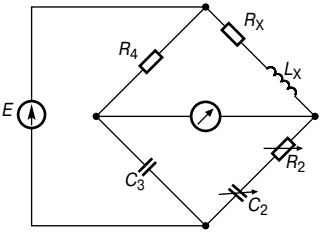

Рис. 67.4

Мост Оуэна, показанный на **Рис. 67.4**, используют для измерения сопротивления и индуктивности катушек с большой индуктивностью.

Можно показать, что в равновесии неизвестные компоненты моста Оуэна равны

$$\boxed{R_X = \frac{R_4 C_3}{C_2}} \quad \text{и} \quad \boxed{L_X = R_2 R_4 C_3}$$

Мост Максвелла—Вина

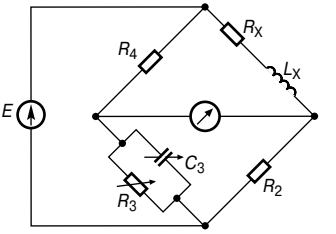

Рис. 67.5

Мост Максвелла—Вина, показанный на **Рис. 67.5**, используют для измерения сопротивления и индуктивности катушки с низкой добротностью.

Можно показать, что в равновесии неизвестные компоненты моста Максвелла — Вина равны

$$\boxed{R_X = \frac{R_2 R_4}{R_3}} \quad \text{и} \quad \boxed{L_X = R_2 R_4 C_3}$$

Мост Саути

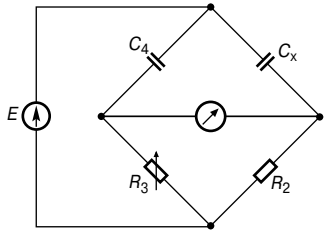

Рис. 67.6

Мост Саути, показанный на **Рис. 67.6**, обеспечивает очень простой метод измерения ёмкости с помощью сравнения с известной ёмкостью.

Можно показать, что в равновесии

$$C_X = \frac{R_3 C_4}{R_2}$$

Этот простой мост по большей части не подходит для практического применения. Коэффициент мощности испытуемого конденсатора значителен из-за внутренних потерь диэлектрика, — эти потери являются результатом рассеивания мощности внутри диэлектрического материала, когда на конденсатор подают переменное напряжение.

Мост Шеринга

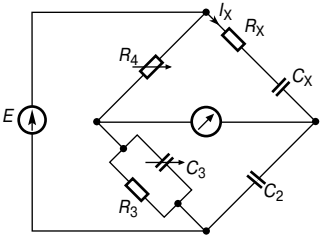

Рис. 67.7

Мост Шеринга, показанный на **Рис. 67.7**, применяют для измерения ёмкости и эквивалентного последовательного сопротивления конденсатора. Из замеренных значений можно определить коэффициент мощности изоляционных материалов и потери в диэлектрике. Можно показать, что в равновесии неизвестные компоненты моста Шеринга равны

$$R_X = \frac{C_3 R_4}{C_2} \quad \text{и} \quad C_X = \frac{C_2 R_3}{R_4}$$

Потери в диэлектрике можно представить либо сопротивлением в параллельном соединении с конденсатором, либо конденсатором без потерь с последовательно соединённым резистором.

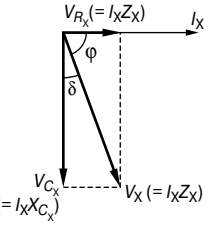

Рис. 67.8

Если диэлектрик представлен последовательной *R-C* цепью, как показано на **Рис. 67.7** (резистор R_X и конденсатор C_X), то векторная диаграмма для неизвестного плеча будет такой, как показано на **Рис. 67.8**.

$$\angle\varphi = \operatorname{arctg}\frac{V_{C_X}}{V_{R_X}} = \operatorname{arctg}\frac{I_X X_{C_X}}{I_X R_X} = \operatorname{arctg}\left(\frac{1}{\omega C_X R_X}\right).$$

Коэффициент мощности неизвестного плеча выражается через cos φ.

Угол δ (= 90° – φ) называют *углом потерь* и определяют как

$$\delta = \operatorname{arctg}\frac{V_{R_x}}{V_{C_x}} = \operatorname{arctg}\omega C_x R_x =$$

$$= \operatorname{arctg}\left[\omega\left(\frac{C_2 R_3}{R_4}\right)\left(\frac{C_3 R_4}{C_2}\right)\right] =$$

$$= \operatorname{arctg}(\omega R_3 C_3).$$

(См. гл. 78.)

Мост Вина

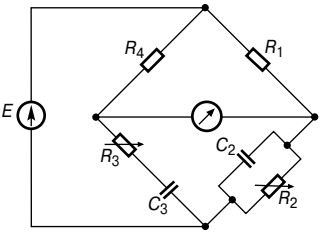

Рис. 67.9

Мост Вина, показанный на **Рис. 67.9**, применяют для измерения частоты с помощью известных компонентов (или для измерения ёмкости, если известна частота).

Его также можно использовать в качестве цепи, стабилизирующей частоту. Можно показать, что в равновесии

$$\boxed{\frac{R_3}{R_2} + \frac{C_2}{C_3} = \frac{R_4}{R_1}}$$

и частота

$$\boxed{f = \frac{1}{2\pi\sqrt{C_2 C_3 R_2 R_3}}}$$

Следует заметить, что если $C_2 = C_3 = C$ и $R_2 = R_3 = R$, то

$$f = \frac{1}{2\pi\sqrt{C^2 R^2}} = \frac{1}{2\pi CR}.$$

Например, определим частоту моста Вина, показанного на **Рис. 67.9**, если $R_2 = R_3 = 39$ кОм и $C_2 = C_3 = 1$ нФ.

Когда мост находится в равновесии, значение сопротивления R_1 определяется из уравнения

$$\frac{R_3}{R_2} + \frac{C_2}{C_3} = \frac{R_4}{R_1}.$$

Так как $R_2 = R_3$ и $C_2 = C_3$, то

$$1 + 1 = \frac{1\,000}{R_1},$$

откуда

$$R_1 = \frac{1\,000}{2} = \mathbf{500\ Ом}.$$

Из условия равновесия находим частоту

$$f = \frac{1}{2\pi\sqrt{C_2 C_3 R_2 R_3}} =$$

$$= \frac{1}{2\pi\sqrt{(10^{-9})^2 (30 \times 10^3)^2}} = \mathbf{5.305\ кГц}.$$

68. ПОСЛЕДОВАТЕЛЬНЫЙ РЕЗОНАНС И ДОБРОТНОСТЬ

Введение

Когда напряжение V, поданное в электрическую цепь, содержащую сопротивление, индуктивность и ёмкость, совпадает по фазе с результирующим током I, говорят, что цепь находится в *резонансе*. Резонанс имеет большое значение для всех областей радиотехники, техники связи и телевидения, в связи с тем что он позволяет выделять небольшие участки частотного спектра для независимого усиления выделенной части.

При резонансе *импеданс* цепи Z чисто резистивный, так как напряжение питания и ток находятся в одной фазе. *Коэффициент мощности* резонансной цепи равен единице (то есть коэффициент мощности = $\cos\varphi = \cos 0° = 1$).

В теории и практике электрических цепей существует два типа резонанса: один связан с последовательными цепями, о чём рассказывалось в гл. 55, когда входной импеданс минимален (в этой главе речь об этом пойдёт позже), а другой связан с простыми параллельными цепями, когда входной импеданс максимален (о чём рассказывалось в гл. 56).

Последовательный резонанс

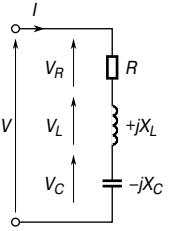

Рис. 68.1

На **Рис. 68.1** показана схема, состоящая из соединённых последовательно катушки индуктивности L, резистора R и конденсатора C.

Импеданс Z последовательной цепи R-L-C равен

$$Z = R + j(X_L - X_C) \text{ Ом},$$

или

$$Z = R + j(\omega L - \frac{1}{\omega C}) \text{ Ом},$$

где $\omega = 2\pi f$.

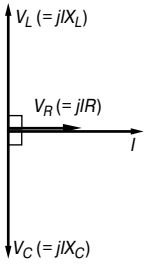

Рис. 68.2

Эта цепь находится в резонансе, когда

$$(X_L - X_C) = 0,$$

то есть когда

$$X_L = X_C$$

или

$$\omega L = \frac{1}{\omega C}.$$

Векторная диаграмма для этого условия показана на **Рис. 68.2**, где $|V_L| = |V_C|$.

Так как при резонансе

$$\omega_г L = \frac{1}{\omega_г C},$$

то

$$\omega_г^2 = \frac{1}{LC} \quad \text{и} \quad \omega_г = \frac{1}{\sqrt{LC}}.$$

Следовательно, так как $\omega = 2\pi f_г$, *резонансная частота*

$$\boxed{f_г = \frac{1}{2\pi\sqrt{LC}}}$$

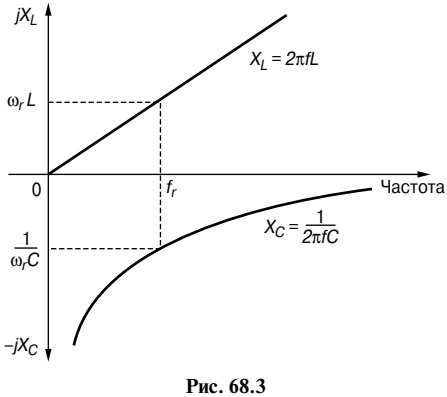

Рис. 68.3

На **Рис. 68.3** показано, как *индуктивное реактивное сопротивление* X_L и *ёмкостное реактивное сопротивление* X_C изменяются с частотой.

На резонансной частоте $f_г$ выполняется равенство $|X_L| = |X_C|$.

Так как импеданс $Z = R + j(X_L - X_C)$ и при резонансе $(X_L - X_C) = 0$, то *при резонансе импеданс* $Z = R$.

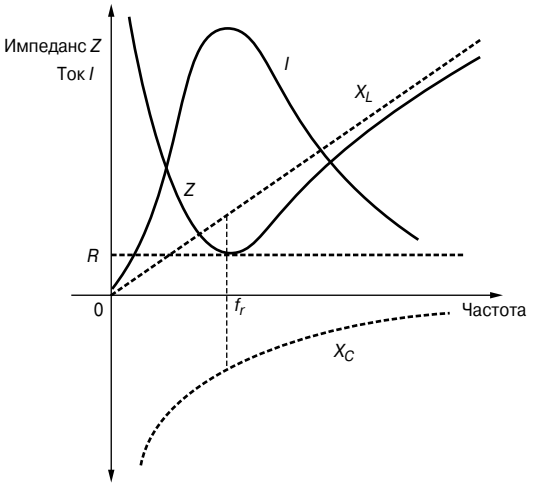

Рис. 68.4

Это значение импеданса наименьшее из возможных, как это видно на графике зависимости модуля импеданса $|Z|$ от частоты (**Рис. 68.4**).

На частотах, меньших, чем f_r, $X_L < X_C$, и цепь является ёмкостной; на частотах, больших, чем f_r, $X_L > X_C$, и цепь является индуктивной.

Ток $I = \dfrac{V}{Z}$; поскольку импеданс Z имеет минимальное значение при резонансе, то *ток I в этом случае максимален* и равен $I = \dfrac{V}{R}$.

Кривая зависимости тока от частоты, имеющая максимум на резонансной частоте, показана на **Рис. 68.4**.

Например, катушка с сопротивлением 10 Ом и индуктивностью 75 мГн последовательно соединена с конденсатором 40 мкФ и источником питания 200 В. Тогда резонансная частота

$$f_r = \frac{1}{2\pi\sqrt{LC}} = \frac{1}{2\pi\sqrt{(75\times10^{-3})(40\times10^{-6})}} = \mathbf{91.9\ Гц},$$

и ток на резонансной частоте

$$I = \frac{V}{R} = \frac{200}{10} = \mathbf{20\ А}.$$

Добротность

Добротность — это величина, характеризующая качество устройства, такого, например, как *L-C-R* цепь. Такая цепь резонирует с цикличным изменением накопленной энергии, сопровождаемым рассеиванием энергии из-за резонанса.

По определению, при резонансе

$$Q = 2\pi\left(\frac{\text{максимальная накопленная энергия}}{\text{потери энергии за цикл}}\right) =$$

$$= 2\pi\left(\frac{\text{максимальная накопленная энергия}}{\text{средняя рассеиваемая мощность} \times \text{период}}\right) =$$

$$= 2\pi\left(\frac{\text{максимальная накопленная энергия}}{\text{средняя рассеиваемая мощность} \times \dfrac{1}{f_г}}\right) =$$

$$= 2\pi f_г\left(\frac{\text{максимальная накопленная энергия}}{\text{средняя рассеиваемая мощность}}\right),$$

то есть

$$Q = \omega_г\left(\frac{\text{максимальная накопленная энергия}}{\text{средняя рассеиваемая мощность}}\right),$$

где $\omega_г$ — угловая частота при резонансе.

В *L-C-R* цепи оба реактивных элемента сохраняют энергию во время четверти цикла входного переменного тока питания и возвращают её в источник цепи во время следующей четверти цикла. Катушка индуктивности накапливает энергию в своём магнитном поле, затем передаёт её в электрическое поле конденсатора, затем конденсатор возвращает энергию обратно в магнитное поле и т. д. Значит, индуктивные и ёмкостные элементы последовательно передают энергию друг другу, источник питания при этом вообще не добавляет никакой дополнительной энергии.

Однако используемые на практике электрические реактивные компоненты не только сохраняют, но и рассеивают энергию. Добротность говорит о «доброкачественности» реактивного компонента.

Для катушки индуктивности имеем

$$Q = \omega\left(\frac{\text{максимум сохранённой энергии}}{\text{средняя рассеиваемая мощность}}\right) =$$

$$= \omega_г\left(\frac{\frac{1}{2}LI_m^2}{I^2R}\right) = \left(\frac{\omega_г\left(\frac{1}{2}LI_m^2\right)}{\left(\frac{I_m}{\sqrt{2}}\right)^2 R}\right),$$

то есть

$$Q = \frac{\omega_г L}{R}. \qquad (1)$$

Аналогично для конденсатора имеем

$$Q = \left(\frac{\omega_г \left(\frac{1}{2} C V_m^2 \right)}{\left(\frac{I_m}{\sqrt{2}} \right)^2 R} \right) = \left(\frac{\omega_г \left(\frac{1}{2} C \right) (I_m X_C)^2}{\left(\frac{I_m}{\sqrt{2}} \right)^2 R} \right) =$$

$$= \left(\frac{\omega_г \left(\frac{1}{2} C I_m^2 \right) \left(\frac{1}{\omega_г C} \right)^2}{\left(\frac{I_m}{\sqrt{2}} \right)^2 R} \right),$$

то есть

$$Q = \frac{1}{\omega_г C R}. \qquad (2)$$

Из выражений (1) и (2) следует, что

$$Q = \frac{X_L}{R} = \frac{X_C}{R} = \frac{\text{реактивное сопротивление}}{\text{активное сопротивление}}.$$

На практике добротность определяют также как отношение реактивной мощности к активной, то есть

$$\text{добротность} = \frac{Q^*}{P},$$

где Q^* — реактивная мощность, являющаяся также пиковой скоростью расхода запасённой энергии,

P — активная мощность, или усреднённая скорость рассеивания энергии.

(Звёздочка * поставлена у символьного обозначения реактивной мощности для того, чтобы избежать путаницы, так как символьные обозначения добротности и реактивной мощности одинаковы. — *Прим. редактора перевода*).

Покажем справедливость такого определения.

Действительно,

$$\text{добротность} = \frac{Q^*}{P} = \frac{I^2 X_L}{I^2 R} = \frac{X_L}{R}$$

или

$$\text{добротность} = \frac{Q^*}{P} = \frac{I^2 X_C}{I^2 R} = \frac{X_C}{R},$$

то есть

$$\boxed{Q = \frac{\text{реактивная мощность}}{\text{активная мощность}}}$$

В последовательной R-L-C цепи количество сохранённой энергии при резонансе постоянно. Когда напряжение на конденсаторе максимально, ток в катушке индуктивности равен нулю, и наоборот, поэтому максимальная энергия в катушке индуктивности равна максимальной энергии в конденсаторе (но не одновременно).

$$\frac{1}{2} L I_m^2 = \frac{1}{2} C V_m^2.$$

Значит, добротность при резонансе $Q_\text{г}$

$$\boxed{Q_\text{г} = \frac{\omega_\text{г} L}{R} = \frac{1}{\omega_\text{г} C R}} \qquad (3)$$

Однако известно, что при резонансе

$$\omega_\text{г} = \frac{1}{\sqrt{LC}}.$$

Значит, подставив в уравнение (1) значение $\omega_\text{г}$, имеем

$$Q_\text{г} = \frac{\omega_\text{г} L}{R} = \frac{1}{\sqrt{LC}},$$

то есть

$$\boxed{Q_\text{г} = \frac{1}{R}\sqrt{\frac{L}{C}}}$$

Следует заметить, что добротность цепи определена для любой частоты, однако на практике, когда говорят о добротности, почти всегда имеют в виду «добротность при резонансе».

Из **Рис. 68.1** и **Рис. 68.2** следует, что при резонансе $V_L = V_C$. Действительно,

$$V_L = I X_L = I \omega_\text{г} L = \frac{V}{R} \omega_\text{г} L = \left(\frac{\omega_\text{г} L}{R}\right) V = Q_\text{г} V$$

и

$$V_C = IX_C = \frac{I}{\omega_г C} = \frac{V}{R}\frac{1}{\omega_г C} = \left(\frac{1}{\omega_г CR}\right)V = Q_г V$$

и, следовательно,

$$V_L = V_C = Q_г V,$$

откуда

$$\boxed{Q_г = \frac{V_L}{V}} \quad \text{или} \quad \boxed{Q_г = \frac{V_C}{V}}$$

Напряжения V_L и V_C при резонансе могут быть гораздо выше напряжения питания V. По этой причине Q часто называют *коэффициентом усиления цепи*, так как он определяет, во сколько раз V_L или V_C больше напряжения питания.

Добротность при резонансе может принимать значения в несколько сот единиц. На практике резонанс представляет интерес в основном только в тех цепях, где добротность больше 10; цепи со значительно меньшей добротностью эффективно работают лишь при коэффициенте мощности, равном единице.

Например, последовательная цепь состоит из резистора 10 Ом, конденсатора 5 мкФ и катушки индуктивности с переменной индуктивностью L. Источник напряжения $20\angle 0°$ В, 318.3 Гц. Индуктивность катушки подстраивается до тех пор, пока разность потенциалов на резисторе 10 Ом не станет максимальной. Определим добротность для этого случая.

Максимальное напряжение на резисторе возникает при резонансе, когда ток становится максимальным. В этом случае

$$\omega_г L = \frac{1}{\omega_г C},$$

откуда индуктивность

$$L = \frac{1}{\omega_г^2 C} = \frac{1}{(2\pi 318.3)^2(5 \times 10^{-6})} =$$

$$= 0.050 \text{ Гн, или } 50 \text{ мГн.}$$

Ток при резонансе

$$I_г = \frac{V}{R} = \frac{20\angle 0°}{10\angle 0°} = 2.0\angle 0° \text{ А.}$$

Напряжение на резисторе

$$V_R = I_г R = (2.0\angle 0°)(10) = 20\angle 0° \text{ В.}$$

Напряжение на катушке индуктивности

$$V_L = IX_L,$$

где

$$X_L = 2\pi(318.3)(0.050) = 100 \text{ Ом}.$$

Тогда

$$V_L = (2.0\angle 0°)(100\angle 90°) = 200\angle 90° \text{ В}.$$

Напряжение на конденсаторе

$$V_C = IX_C = (2.0\angle 0°)(100\angle -90°) = 200\angle -90° \text{ В}.$$

Добротность при резонансе

$$Q_\text{г} = \frac{V_L(\text{или } V_C)}{V} = \frac{200}{20} = \mathbf{10}.$$

Тот же результат можно получить другими способами.

$$Q_\text{г} = \frac{\omega_\text{г} L}{R} = \frac{100}{10} = \mathbf{10},$$

или

$$Q_\text{г} = \frac{1}{\omega_\text{г} CR} = \frac{1}{2\pi(318.3)(5\times 10^{-6})(10)} = \mathbf{10},$$

или

$$Q_\text{г} = \frac{1}{R}\sqrt{\frac{L}{C}} = \frac{1}{10}\sqrt{\frac{0.050}{5\times 10^{-6}}} = \mathbf{10}.$$

Повышение напряжения

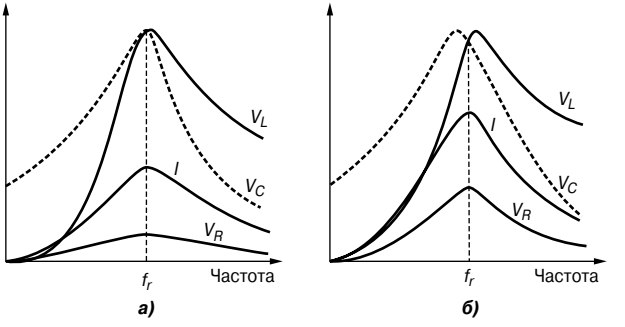

Рис. 68.5

Для цепи с высокой добротностью (допустим, превышающей 100) максимум напряжения на катушке V_L и максимум напряжения на конденсаторе V_C на резонансной частоте $f_\text{г}$ совпадают с максимумом тока цепи, как показано на **Рис. 68.5а**.

Однако если цепь имеет низкую добротность (к примеру, меньше 10), то можно экспериментально показать, что максимальное значение V_C появляется на частоте, меньшей, чем $f_\text{г}$, в то время как максимальное значение V_L возникает при частоте выше резонансной, как это показано на **Рис. 68.5б**. Максимальный ток, однако, и при низкой добротности всё-таки появляется на резонансной частоте.

Это обстоятельство можно выразить соотношением

$$\boxed{f = f_\text{г}\sqrt{1 - \frac{1}{2Q^2}}} \qquad (4)$$

Если добротность велика, то $f \approx f_г$, как видно на **Рис. 68.5а**.

Также можно показать, что максимальное напряжение на конденсаторе и максимальное напряжение на катушке индуктивности равны и выражаются соотношением

$$\boxed{V_{C_m} = V_{L_m} = \frac{QV}{\sqrt{\left[1 - \left(\frac{1}{2Q}\right)^2\right]}}} \qquad (5)$$

Из уравнения (5) следует, что при высокой добротности

$$V_{C_m} = V_{L_m} \approx QV .$$

Например, на последовательную цепь L-R-C подаётся синусоидальное напряжение амплитудой 12 В. Если индуктивность цепи L 20 мГн, сопротивление R 80 Ом, а ёмкость C 400 нФ, то резонансная частота

$$f_г = \frac{1}{2\pi\sqrt{LC}} = \frac{1}{2\pi\sqrt{(20 \times 10^{-3})(400 \times 10^{-9})}} = \mathbf{177\ 9.4\ Гц},$$

а добротность

$$Q = \frac{\omega_г L}{R} \qquad \left(\text{или} = \frac{1}{\omega_г CR}, \quad \text{или} = \frac{1}{R}\sqrt{\frac{L}{C}}\right),$$

то есть

$$Q = \frac{(2\pi)(1779.4)(20 \times 10^{-3})}{80} = 2.80 .$$

Сравним напряжение V_C на конденсаторе на резонансной частоте с максимальным значением V_{C_m}, а также значение резонансной частоты с частотой, на которой V_C максимально.

На резонансной частоте напряжение на конденсаторе равно

$$V_C = QV = (2.80)(12) = \mathbf{33.60\ В}.$$

Максимальное напряжение на конденсаторе в соответствии с уравнением (5)

$$V_{C_m} = \frac{QV}{\sqrt{\left[1-\left(\frac{1}{2Q}\right)^2\right]}} = \frac{(2.80)(12)}{\sqrt{\left[1-\left(\frac{1}{2(2.80)}\right)^2\right]}} = \mathbf{34.15\ В}.$$

Из уравнения (4) следует, что частота f, при которой напряжение V_C максимально,

$$f = f_г\sqrt{\left(1-\frac{1}{2Q^2}\right)} = (1779.4)\sqrt{\left(1-\frac{1}{2(2.80)^2}\right)} = \mathbf{172\ 1.7\ Гц},$$

то есть частота, на которой V_C максимально, на **57.7 Гц** ниже резонансной частоты.

Добротность компонентов последовательной цепи и полная добротность

Если не принимать во внимание потери на конденсаторе, полная добротность цепи зависит от добротности отдельно взятых компонентов. Если добротность катушки индуктивности равна Q_L, а добротность конденсатора равна Q_C, то полная добротность

$$\boxed{Q_Т = \frac{Q_L Q_C}{Q_L + Q_C}}$$

Например, если катушку индуктивности с добротностью 60 последовательно соединить с конденсатором с добротностью 390, то полная добротность

$$Q_Т = \frac{Q_L Q_C}{Q_L + Q_C} = \frac{(60)(390)}{60+390} = \frac{232400}{450} = \mathbf{52}.$$

Ширина полосы частот

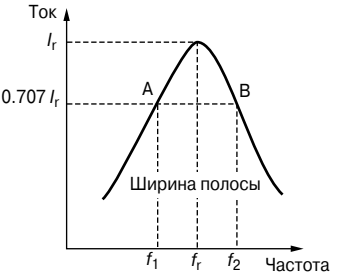

Рис. 68.6

На **Рис. 68.6** показано, как изменяется ток I в зависимости от частоты f в последовательной цепи R-L-C.

На резонансной частоте $f_г$ ток принимает максимальное значение, показанное на **Рис. 68.6** как $I_г$. В точках А и В, соответствующих частотам f_1 и f_2, ток в 0.707 раза меньше своего максимального значения.

Мощность цепи равна I^2R. При $I = 0.707\ I_г$, мощность равна $(0.707\ I_г)^2R = 0.5\ I_г^2R$, то есть половине мощности на частоте $f_г$. Точки А и В, соответствующие f_1 и f_2, называются *точками по уровню половинной мощности*. Расстояние между ними, то есть $(f_2 - f_1)$, называют *шириной полосы частот*.

Если отношение двух мощностей P_1 и P_2 выражено в децибелах, то

$$N = 10lg\left(\frac{P_2}{P_1}\right) \text{ дБ.}$$

Так как мощность в точках по уровню половинной мощности равна $(0.707I_г)^2R = \frac{I_г^2R}{2}$, а пиковая мощность — $I_г^2R$, то отношение мощностей в децибелах равно

$$10lg\left[\frac{\frac{I_г^2R}{2}}{I_г^2R}\right] = 10lg\frac{1}{2} = -3 \text{ дБ.}$$

Именно по этой причине точки по уровню половинной мощности часто называют *«точками –3 дБ»*.

На частоте, соответствующей уровню половинной мощности, $I = 0.707\ IR$, следовательно, импеданс

$$Z = \frac{V}{I} = \frac{V}{0.707I_г} = 1.414\left(\frac{V}{I_г}\right) = \sqrt{2}Z_г.$$

Так как при резонансе $Z_г = R$, то

$$Z = \sqrt{2}R.$$

Можно показать, что для последовательной цепи *R-L-C* справедливо соотношение

$$\boxed{Q_r = \frac{f_\text{г}}{f_2 - f_1}} \quad \text{и} \quad \boxed{f_\text{г} = \sqrt{f_1 f_2}} \qquad (6)$$

Избирательность

Избирательность — это способность цепи «более охотно» откликаться на сигналы определённой частоты, на которую она настроена, чем на сигналы других частот. Отклик становится значительно слабее по мере того, как частота удаляется от резонансной. Селективность (то есть чувствительность) к другим сигналам становится более ярко выраженной с уменьшением потерь в цепи, то есть с увеличением добротности. Значит, $Q_\text{г} = f_\text{г}/(f_2 - f_1)$ — это способ оценки избирательности цепи, исходя из точек половинной мощности на каждой стороне резонанса, в которых ток в цепи в 0.707 раза меньше максимального значения, достигнутого при резонансе. Чем выше добротность, тем уже полоса частот и тем более избирательна цепь. По этой причине в технике связи применяются цепи с высокой добротностью (допустим, порядка 300). Недостатком высокой добротности в последовательной цепи электропитания является то, что это может привести к опасно высоким напряжениям на изоляции, что в свою очередь может привести к электрическому пробою.

Например, предположим, утверждается, что номинальное напряжение конденсатора равно 1 кВ и конденсатор используется в цепи с напряжением питания 240 В. Максимальная величина напряжения питания может достигать $\sqrt{2}(240)$, то есть 340 В. Напряжения конденсатора, казалось бы, должно хватить с избытком. Однако если добротность схемы, предположим, равна 10, то напряжение на конденсаторе может достигать 2.4 кВ. Так как конденсатор допускает работу при 1 кВ, более чем вероятно, что пробой диэлектрика неизбежен.

Низкие добротности (в диапазоне от 5 до 25) встречаются в силовых трансформаторах со стальными пластинчатыми сердечниками.

Асинхронный двигатель с конденсаторным пуском, используемый в таких бытовых приборах, как стиральная машина или пылесос, имеющих добротность всего 1.5 при запуске, приведёт к тому, что напряжение на конденсаторе будет в 1.5 раза больше, чем напряжение питания. А это значит, что для кабеля, соединяющего конденсатор с двигателем, потребуется дополнительная изоляция.

Например, определим ширину полосы, верхнюю и нижнюю частоты, соответствующие половинной мощности, для последо-

вательной R-L-C цепи, имеющей резонансную частоту 1.2 кГц и добротность при резонансе 30.

Если импеданс цепи при резонансе равен 50 Ом, то на резонансной частоте $Z = R$, то есть $R = 50$ Ом.

Добротность при резонансе

$$Q_{\text{г}} = \frac{\omega_{\text{г}} L}{R},$$

откуда индуктивность

$$L = \frac{Q_{\text{г}} R}{\omega_{\text{г}}} = \frac{(30)(50)}{(2\pi 1\,200)} =$$

$$= \mathbf{0.199\ Гн}, \text{ или } \mathbf{199\ мГн}.$$

При резонансе

$$\omega_{\text{г}} L = \frac{1}{\omega_{\text{г}} C},$$

следовательно, ёмкость

$$C = \frac{1}{\omega_{\text{г}}^2 L} = \frac{1}{(2\pi 1\,200)^2 (0.199)} =$$

$$= 0.088 \text{ мкФ, или } 88 \text{ нФ}.$$

Добротность на резонансной частоте

$$Q = f_{\text{г}}/(f_2 - f_1),$$

откуда ширина полосы

$$(f_2 - f_1) = \frac{f_{\text{г}}}{Q_{\text{г}}} = \frac{1\,200}{30} = \mathbf{40\ Гн}.$$

В соответствии с уравнением (6) резонансная частота

$$f_{\text{г}} = \sqrt{f_1 f_2},$$

то есть

$$1200 = \sqrt{f_1 f_2},$$

откуда

$$f_1 f_2 = (1200)^2 = 1.44 \times 10^6. \qquad (7)$$

Ранее было определено, что

$$f_2 - f_1 = 40. \qquad (8)$$

Из уравнения (7) получаем

$$f_1 = \frac{1.44 \times 10^6}{f_2}.$$

Подстановка в уравнение (8) даёт

$$f_2 - \frac{1.44 \times 10^6}{f_2} = 40.$$

Приводя к общему знаменателю, получаем

$$f_2^2 - 1.44 \times 10^6 = 40 f_2,$$

или

$$f_2^2 - 40 f_2 - 1.44 \times 10^6 = 0.$$

Решая квадратное уравнение, имеем

$$f_2 = \frac{40 \pm \sqrt{[(40)^2 - 4(-1.44 \times 10^6)]}}{2} = \frac{40 \pm 2\,400}{2}.$$

Так как f_2 не может быть отрицательным, то

$$f_2 = \frac{40 + 2\,400}{2} = 1\,200.$$

Значит, верхняя частота, соответствующая половинной мощности,

$$f_2 = \mathbf{1\,220\ Гц}.$$

Из уравнения (8) получаем нижнюю частоту, соответствующую половинной мощности,

$$f_1 = f_2 - 40 = 1\,220 - 40 = \mathbf{1\,180\ Гц}.$$

Следует обратить внимание на то, что верхняя и нижняя частоты, соответствующие половинной мощности, относительно резонансной частоты расположены симметрично. Как правило, это справедливо, когда добротность большая (обычно > 10).

Небольшие отклонения от резонансной частоты

Пусть ω_1 — это частота последовательной *L-R-C* цепи ниже резонансной $\omega_г$. А ω_2 — это частота выше $\omega_г$ настолько, насколько ω_1 ниже $\omega_г$, то есть $\omega_г - \omega_1 = \omega_2 - \omega_г$.

Допустим, частичное отклонение от резонансной частоты — δ, где

$$\delta = \frac{\omega_г - \omega_1}{\omega_г} = \frac{\omega_2 - \omega_г}{\omega_г}.$$

Можно показать, что при частоте ω_2 справедливы соотношения

$$\boxed{\frac{I}{I_г} = \frac{1}{1 + j\delta Q}} \qquad (9)$$

и

$$\boxed{\frac{Z}{Z_г} = 1 + j2\delta Q} \qquad (10)$$

Можно показать также, что при частоте ω_1 справедливы соотношения

$$\boxed{\frac{I}{I_г} = \frac{1}{1 + j2\delta Q}}$$

и

$$\boxed{\frac{Z}{Z_г} = 1 - j2\delta Q}$$

Например, в последовательной *L-R-C* цепи индуктивность $L = 8$ мГн, ёмкость $C = 0.3$ мкФ, сопротивление $R = 15$ Ом. Входное напряжение равно $7.5\angle 0°$ В. Определим ток в цепи и её импеданс на: а) резонансной частоте, б) частоте на 3% выше резонансной частоты.

а) При резонансе

$$Z_r = R = \mathbf{15\ Ом},$$

и тогда ток на резонансной частоте

$$I_г = \frac{V}{Z_г} = \frac{7.5\angle 0°}{15\angle 0°} = \mathbf{0.5\angle 0°\ А}.$$

б) Если частота на 3% выше резонансной частоты, то $\delta = 0.03$.

В соответствии с уравнением (9)

$$\frac{I}{I_г} = \frac{1}{1 + j2\delta Q},$$

где

$$Q = \frac{1}{R}\sqrt{\frac{L}{C}} = \frac{1}{15}\sqrt{\frac{8 \times 10^{-3}}{0.3 \times 10^{-6}}} = 10.89.$$

Тогда

$$\frac{I}{0.5\angle 0^\circ} = \frac{1}{1 + j2(0.03)(10.89)} =$$

$$= \frac{1}{1 + j0.6534} = \frac{1}{1.1945\angle 33.16^\circ},$$

откуда

$$I = \frac{0.5\angle 0^\circ}{1.1945\angle 33.16^\circ} = \mathbf{0.4186\angle{-33.16^\circ}\ A}.$$

Когда частота на 3% выше резонансной частоты, импеданс цепи можно определить из уравнения (10)

$$\frac{Z}{Z_{\text{г}}} = 1 + j2\delta Q,$$

откуда

$$Z = Z_{\text{г}}(1 + j2\delta Q) = R(1 + j2\delta Q).$$

Подставив вместо R, δ и Q их значения, имеем

$$Z = 15(1 + j2(0.03)(10.89)) =$$
$$= 15(1 + j0.6\ 534) = 15(1.1\ 945\angle{-33.16^\circ}) = \mathbf{17.92\angle{-33.16^\circ}\ Ом}.$$

Тот же результат можно получить другим путём.

$$Z = \frac{V}{I} = \frac{7.5\angle 0^\circ}{0.4186\angle{-33.16^\circ}} = \mathbf{17.92\angle 33.16^\circ\ Ом}.$$

69. ПАРАЛЛЕЛЬНЫЙ РЕЗОНАНС И ДОБРОТНОСТЬ

Общие понятия о параллельном резонансе

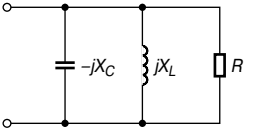

Рис. 69.1

На **Рис. 69.1** показана параллельная цепь, содержащая сопротивление R, идеальную индуктивность L и идеальную ёмкость C.

Так как индуктивность и ёмкость считаются идеальными компонентами, такую цепь иногда называют «идеальной». Однако этот термин может использоваться также, чтобы выделить некоторые касающиеся резонанса точки, применимые к любой параллельной цепи. Из схемы на **Рис. 69.1** следует, что проводимость ветви с сопротивлением

$$G = \frac{1}{R},$$

$$\left.\begin{array}{c}\text{проводимость ветви}\\ \text{с индуктивностью}\end{array}\right\} B_L = \frac{1}{jX_L} = \frac{-j}{\omega L},$$

$$\left.\begin{array}{c}\text{проводимость ветви}\\ \text{с ёмкостью}\end{array}\right\} B_C = \frac{1}{-jX_C} = \frac{j}{1/\omega C} = j\omega C.$$

Полная проводимость цепи

$$Y = G + j(B_C - B_L),$$

или

$$Y = \frac{1}{R} + j\left(\omega C - \frac{1}{\omega L}\right).$$

Параллельный резонанс в цепи наступает тогда, когда мнимая часть равна нулю, то есть

$$\left(\omega C - \frac{1}{\omega L}\right) = 0.$$

Однако при резонансе

$$\omega_г C = \frac{1}{\omega_г L},$$

откуда

$$\omega_г = \frac{1}{\sqrt{LC}},$$

и тогда резонансная частота

$$\boxed{f_г = \frac{1}{2\pi\sqrt{LC}}}$$

Следует обратить внимание на то, что условия наступления резонанса для переменной и последовательной *R-L-C* цепей одинаковы.

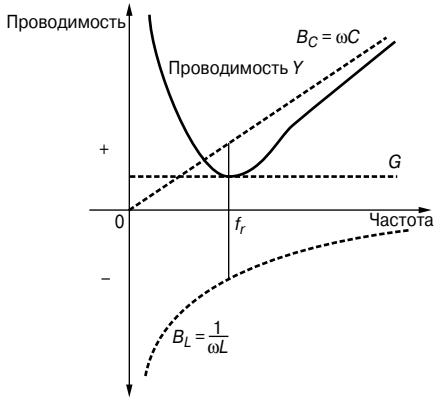

Рис. 69.2

На **Рис. 69.2** показан типичный график зависимости B_C, B_L, G и Y от частоты f для цепи, показанной на **Рис. 69.1**.

При резонансе $B_C = B_L$, и, следовательно,

$$Y = G = \frac{1}{R}.$$

Это соотношение характеризует условие минимальной проводимости цепи и, следовательно, *максимального импеданса*.

Так как ток $I = V/Z = VY$, то в параллельной цепи при резонансе ток также имеет минимальную величину.

Считая, что характеристика, изображённая на **Рис. 69.2**, отражает свойства идеальной цепи, можно утверждать, что при резонансе для любой параллельной цепи:

- проводимость Y минимальна;
- импеданс Z максимален;

- ток I минимален;
- выражение для резонансной частоты $f_г$ можно получить, приравняв мнимую часть комплексного выражения для проводимости к нулю.

Параллельная *L-R-C* цепь

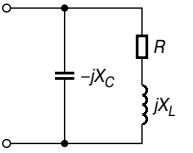

Рис. 69.3

На **Рис. 69.3** показана более распространённая на практике цепь, содержащая катушку индуктивности L и резистор R, соединённые параллельно с конденсатором C. Реальная катушка индуктивности изготовлена из металлического проводника (чаще всего из медного провода), который всегда имеет определённое омическое сопротивление, поэтому приведённая схема справедлива и для случая, когда реальный резистор в ней отсутствует.

Проводимость катушки

$$Y_{\text{COIL}} = \frac{1}{R + jX_L} = \frac{R - jX_L}{R^2 + X_L^2} =$$

$$= \frac{R}{R^2 + \omega^2 L^2} - \frac{j\omega L}{R^2 + \omega^2 L^2}.$$

Проводимость конденсатора

$$Y_C = \frac{1}{-jX_C} = \frac{j}{X_C} = j\omega C.$$

Общая проводимость цепи

$$Y = Y_{\text{COIL}} + Y_C = \frac{R}{R^2 + \omega^2 L^2} - \frac{j\omega L}{R^2 + \omega^2 L^2} + j\omega C \qquad (1)$$

При резонансе полная проводимость цепи Y равна её действительной части, а мнимая часть равна нулю, то есть

$$Y = \frac{R}{R^2 + \omega^2 L^2}.$$

Следовательно, при резонансе

$$\frac{-\omega_r L}{R^2 + \omega_r^2 L^2} + \omega_r C = 0 .$$

Откуда, проведя ряд преобразований, найдём ω_r.

$$\frac{\omega_r L}{R^2 + \omega_r^2 L^2} = \omega_r C ;$$

$$\frac{L}{C} = R^2 + \omega_r^2 L^2 ;$$

$$\omega_r^2 L^2 = \frac{L}{C} - R^2 ;$$

$$\omega_r^2 = \frac{L}{CL^2} - \frac{R^2}{L^2} ;$$

$$\omega_r^2 = \frac{1}{LC} - \frac{R^2}{L^2} ; \qquad (2)$$

$$\omega_r = \sqrt{\frac{1}{LC} - \frac{R^2}{L^2}} .$$

То есть резонансная частота

$$\boxed{f_r = \frac{1}{2\pi}\sqrt{\frac{1}{LC} - \frac{R^2}{L^2}}} \qquad (3)$$

Следует обратить внимание на то, что когда

$$\frac{R^2}{L^2} \ll \frac{1}{LC} ,$$

то

$$f_r = \frac{1}{2\pi\sqrt{LC}} .$$

То есть при определённых условиях формула, определяющая резонансную частоту, одинакова для параллельных и последовательных *R-L-C* цепей (см. гл. 68).

Уравнение (3) такое же, как получено в гл. 56; однако рассмотренный выше метод можно применить к любой параллельной цепи.

Динамическое сопротивление

Так как ток при резонансе находится в одной фазе с напряжением, импеданс цепи ведёт себя как омическое сопротивление, которое называют *динамическим сопротивлением* R_D.

Если $I_г$ — ток цепи на резонансной частоте, то импеданс

$$R_D = \frac{V}{I_г}.$$

Так как на резонансной частоте мнимая часть уравнения (1) равна нулю, то

$$I_г = VY_г = V\left(\frac{R}{R^2 + \omega_г^2 L^2}\right).$$

В этом случае получаем

$$R_D = \frac{V}{I_г} = \frac{V}{\dfrac{VR}{R^2 + \omega_г^2 L^2}} = \frac{R^2 + \omega_г^2 L^2}{R}.$$

Подставляя вместо ω^2 его значение из уравнения (2), имеем

$$R_D = \frac{R^2 + L^2\left(\dfrac{1}{LC} - \dfrac{R^2}{L^2}\right)}{R} =$$

$$= \frac{R^2 + \dfrac{L}{C} - R^2}{R} = \frac{\dfrac{L}{C}}{R} = \frac{L}{CR}.$$

Итак, динамическое сопротивление принимает вид

$$\boxed{R_D = \frac{L}{CR}} \qquad (4)$$

Добротность параллельной *R-L-C* цепи

Добротность последовательной *R-L-C* цепи — это показатель усиления напряжения. В параллельной цепи ток, превышающий ток питания, может циркулировать в параллельных ветвях, при этом ток, уходя из конденсатора, создаёт магнитное поле в катушке индуктивности, которое вновь заряжает конденсатор, и т. д. *Добротность параллельной резонансной цепи* — это отношение тока, циркулирующего в параллельных ветвях, к току потребления, то есть в параллельной цепи добротность — это показатель усиления тока.

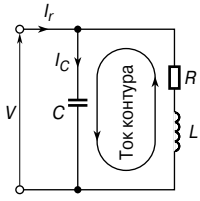

Рис. 69.4

При резонансе циркулирующие токи могут в сотни раз превышать ток потребления. Для параллельной цепи, показанной на **Рис. 69.4**, добротность при резонансе

$$\boxed{Q_г = \frac{\text{ток контура}}{\text{ток при резонансе}} = \frac{\text{ток через конденсатор}}{\text{ток при резонансе}} = \frac{I_C}{I_г}}$$

Ток конденсатора

$$I_C = V/X_C = V\omega_г C.$$

Ток питания при резонансе

$$I_г = \frac{V}{R_D} = \frac{V}{L/CR} = \frac{VCR}{L}.$$

$$Q_г = \frac{I_C}{I_г} = \frac{V\omega_г C}{VCR/L},$$

то есть

$$\boxed{Q_г = \frac{\omega_г L}{R}}$$

Например, катушка с индуктивностью 5 мГн и сопротивлением 10 Ом параллельно соединена с ёмкостью 250 нФ и источником питания 50 В с изменяющейся частотой. Для этой цепи определим резонансную частоту, добротность на резонансной частоте, а также резонансное сопротивление и ток.

В соответствии с уравнением (3) резонансная частота

$$f_г = \frac{1}{2\pi}\sqrt{\frac{1}{LC} - \frac{R^2}{L^2}} =$$

$$= \frac{1}{2\pi}\sqrt{\frac{1}{5\times10^{-3}\times250\times10^{-9}} - \frac{10^2}{(5\times10^{-3})^2}} =$$

$$= \frac{1}{2\pi}\sqrt{(800\times10^6 - 4\times10^6)} =$$

$$= \frac{1}{2\pi}\sqrt{(796\times10^6)} = \mathbf{4\,490\ Гц}.$$

Добротность

$$Q_{\text{г}} = \frac{\omega_{\text{г}} L}{R} = \frac{(2\pi\, 4\,490)(5 \times 10^{-3})}{10} = \mathbf{14.1}\,.$$

В соответствии с уравнением (4) резонансное сопротивление

$$R_{\text{D}} = \frac{L}{CR} = \frac{5 \times 10^{-3}}{(250 \times 10^{-9})(10)} = \mathbf{2\,000\ \text{Ом}}.$$

Ток при резонансе

$$I_{\text{г}} = \frac{V}{R_{\text{D}}} = \frac{50}{2\,000} = \mathbf{25\ \text{мА}}.$$

Частота свободных колебаний и резонансная частота вынужденных колебаний

Разница между резонансной частотой последовательной и параллельной цепями может быть довольно незначительной. Резонансная частота катушки индуктивности, соединённой параллельно с конденсатором, определена в уравнении (3); однако вокруг замкнутой петли, объединяющей катушку и конденсатор, энергия перетекает от катушки индуктивности к конденсатору и обратно с частотой, равной частоте последовательной цепи R-L-C, как это показано в гл. 68. Эта последняя частота называется *частотой свободных колебаний* $f_{\text{п}}$, а частоту резонанса на выводах (**Рис. 69.4**) зачастую называют *резонансной частотой вынужденных колебаний* $f_{\text{г}}$. (Для последовательной цепи эти частоты совпадают.)

Для контура катушка—конденсатор (**Рис. 69.4**) можно показать, что

$$\boxed{f_{\text{г}} = f_{\text{п}} \sqrt{\left(1 - \frac{1}{Q^2}\right)}}$$

Следовательно, видно, что даже при низкой добротности разница между $f_{\text{г}}$ и $f_{\text{п}}$ невелика. Высокая добротность «заставляет» резонансную частоту параллельной цепи стремиться к тому же значению, что и при последовательной цепи.

Выражения, полученные в гл. 68 для полосы частот и резонансной частоты, также применимы к параллельным цепям, то есть

$$\boxed{Q_{\text{г}} = \frac{f_{\text{г}}}{(f_2 - f_1)}} \qquad (5)$$

и

$$\boxed{f_{\text{г}} = \sqrt{f_1 f_2}} \qquad (6)$$

Параллельная *LR-CR* цепь

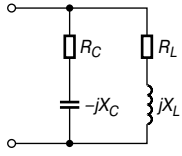

Рис. 69.5

На **Рис. 69.5** показана часто встречающаяся на практике цепь, содержащая индуктивность L и сопротивление R_L, соединённых параллельно с ёмкостью C и сопротивлением R_C, которые соединены последовательно.

Проводимость индуктивной ветви

$$Y_L = \frac{1}{R_L + jX_L} = \frac{R_L - jX_L}{R_L^2 + X_L^2} = \frac{R_L}{R_L^2 + X_L^2} - \frac{jX_L}{R_L^2 + X_L^2}.$$

Проводимость ёмкостной ветви

$$Y_C = \frac{1}{R_C - jX_C} = \frac{R_C + jX_C}{R_C^2 + X_C^2} = \frac{R_C}{R_C^2 + X_C^2} + \frac{jX_C}{R_C^2 + X_C^2}.$$

Общая проводимость цепи

$$Y = Y_L + Y_C = \frac{R_L}{R_L^2 + X_L^2} - \frac{jX_L}{R_L^2 + X_L^2} + \frac{R_C}{R_C^2 + X_C^2} + \frac{jX_C}{R_C^2 + X_C^2}.$$

При резонансе проводимость минимальна и мнимая часть Y равна нулю.

Следовательно, при резонансе

$$\frac{-X_L}{R_L^2 + X_L^2} + \frac{X_C}{R_C^2 + X_C^2} = 0,$$

то есть

$$\frac{\omega_r L}{R_L^2 + \omega^2 L^2} = \frac{1/(\omega_r C)}{R_C^2 + (1/\omega_r^2 C^2)}. \qquad (7)$$

Из уравнения (7) видно, что в такой цепи параллельный резонанс можно достичь несколькими способами: изменяя либо частоту f, либо индуктивность L, либо ёмкость C, либо сопротивление R_L или сопротивление R_C.

Проводя обычные математические преобразования в уравнении (7), имеем

$$\omega_г L\left(R_C^2 + \frac{1}{\omega_г^2 C^2}\right) = \frac{1}{\omega_г C}(R_L^2 + \omega_г^2 L^2);$$

$$\omega_г L R_C^2 + \frac{L}{\omega_г C^2} = \frac{R_L^2}{\omega_г C} + \frac{\omega_г L^2}{C}.$$

Приводя к общему знаменателю $\omega_г C^2$, получаем

$$\omega_г^2 C^2 L R_C^2 + L = R_L^2 C + \omega_г^2 L^2 C;$$

$$\omega_г^2 (C^2 L R_C^2 - L^2 C) = R_L^2 C - L;$$

$$\omega_г^2 C L (C R_C^2 - L) = R_L^2 C - L.$$

Из этого уравнения определяем $\omega_г^2$.

$$\omega_г^2 = \frac{(C R_L^2 - L)}{LC(C R_C^2 - L)},$$

откуда

$$\omega_г = \frac{1}{\sqrt{(LC)}}\sqrt{\frac{R_L^2 - (L/C)}{R_C^2 - (L/C)}}.$$

Тогда резонансная частота

$$\boxed{f_г = \frac{1}{2\pi\sqrt{(LC)}}\sqrt{\frac{R_L^2 - (L/C)}{R_C^2 - (L/C)}}} \qquad (8)$$

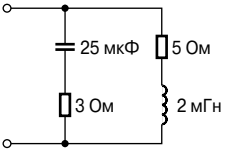

Рис. 69.6

Например, на **Рис. 69.6** показана параллельная цепь из двух ветвей.

В соответствии с уравнением (8) резонансная частота

$$f_г = \frac{1}{2\pi\sqrt{[(2\times10^{-3})(25\times10^{-6})]}}\sqrt{\frac{5^2 - ((2\times10^{-3})/(25\times10^{-6}))}{3^2 - ((2\times10^{-3})/(25\times10^{-6}))}} =$$

$$= \frac{1}{2\pi\sqrt{5\times10^{-8}}}\sqrt{\frac{25-80}{9-80}} = \frac{10^4}{2\pi\sqrt{5}}\sqrt{\frac{-55}{-71}} = \mathbf{626.5\ Гц}.$$

Добротность компонентов параллельной цепи и полная добротность

Полная добротность $Q_{\text{Т}}$ двух параллельных компонентов, имеющих разные добротности

$$\boxed{Q_{\text{Т}} = \frac{Q_L Q_C}{Q_L + Q_C}} \qquad (9)$$

То есть формула, определяющая полную добротность, одинакова для параллельных и последовательных цепей (см. гл. 68).

Например, если конденсатор с добротностью 300 параллельно соединён с катушкой индуктивности с добротностью 60, то полная добротность

$$Q_{\text{Т}} = \frac{Q_L Q_C}{Q_L + Q_C} = \frac{(60)(300)}{60+300} = \frac{18\,000}{360} = \mathbf{50}\,.$$

Небольшие отклонения от резонансной частоты

Можно показать, что для параллельной цепи

$$\boxed{\frac{Y}{Y_{\text{г}}} = \frac{R_{\text{D}}}{Z} = 1 + j2\delta Q} \qquad (10)$$

где Y — проводимость цепи,
$Y_{\text{г}}$ — проводимость при резонансе,
Z — импеданс цепи,
R_{D} — динамическое сопротивление (то есть импеданс при резонансе),
δ — незначительное отклонение от резонансной частоты.

Например, в L-R-C цепи ёмкость равна 10.61 нФ, ширина полосы составляет 500 Гц, а резонансная частота равна 150 кГц. Определим значение импеданса, если частота источника питания больше, допустим, на 0.4% настроенной частоты.

Сначала определим добротность и динамическое сопротивление.

Из уравнения (5)

$$Q = \frac{f_{\text{г}}}{f_2 - f_1} = \frac{150\times10^3}{500} = \mathbf{300}\,,$$

а из уравнения (4) динамическое сопротивление

$$R_{\mathrm{D}} = \frac{L}{CR}.$$

Также в L-R-C цепи

$$Q = \frac{\omega_{\mathrm{r}} L}{R},$$

откуда

$$R = \frac{\omega_{\mathrm{r}} L}{Q}.$$

Значит,

$$R_{\mathrm{D}} = \frac{L}{CR} = \frac{L}{C\left(\frac{\omega_{\mathrm{r}} L}{Q}\right)} = \frac{LQ}{C\omega_{\mathrm{r}} L} = \frac{Q}{\omega_{\mathrm{r}} C} =$$

$$= \frac{300}{(2\pi 150 \times 10^{3})(10.61 \times 10^{-9})} = \mathbf{30\ кОм}.$$

Теперь можно найти импеданс.

Из уравнения (10) имеем

$$\frac{R_{\mathrm{D}}}{Z} = 1 + j2\delta Q,$$

откуда

$$Z = \frac{R_{\mathrm{D}}}{1 + j2\delta Q}.$$

Так как $\delta = 0.4\% = 0.004$, подставив в уравнение значения R_{D}, Q и δ, получим

$$Z = \frac{30 \times 10^{3}}{1 + j2(0.004)(300)} = \frac{30 \times 10^{3}}{1 + j2.4} =$$

$$= \frac{30 \times 10^{3}}{2.6\angle 67.38^{\circ}} = 11.54\angle{-67.38^{\circ}}\ \text{кОм}.$$

Следовательно, импеданс при заданных условиях равен **11.54 кОм**.

70. АНАЛИЗ ЦЕПЕЙ С ПОМОЩЬЮ ОПРЕДЕЛИТЕЛЕЙ

Введение

Источники напряжения в последовательно-параллельных цепях «заставляют» ток течь в каждой ветви цепи, и в компонентах цепи возникает соответствующее падение напряжения. В задачу теории цепей переменного тока входит определение токов в этих ветвях и/или напряжений на компонентах цепи.

Токи и падение напряжения в цепях переменного тока определяются рядом законов.

- Ток через компонент цепи определяется законом Ома

$$I = \frac{V}{Z},$$

где Z — комплексный импеданс,
V — напряжение на компоненте.

- Полный импеданс параллельных и последовательных цепей определяют законы:

для n последовательно соединённых компонентов —

$$Z_{\text{Т}} = Z_1 + Z_2 + Z_3 + \ldots + Z_n,$$

для n параллельно соединённых компонентов —

$$\frac{1}{Z_{\text{Т}}} = \frac{1}{Z_1} + \frac{1}{Z_2} + \frac{1}{Z_3} + \ldots + \frac{1}{Z_n}.$$

- *Законы Кирхгофа* дают возможность определять токи и напряжения в электрических цепях.

> ***1. В любой точке электрической цепи векторная сумма токов, направленных к данному узлу, равна векторной сумме токов, направленных от этого узла.***

> ***2. В любом замкнутом контуре электрической цепи векторная сумма падений напряжений (то есть произведение токов и импедансов) равна векторной сумме ЭДС, действующих в этом контуре.***

В любой цепи токи и напряжения в любой точке можно определить с помощью законов Кирхгофа (как показано в этой главе) или с помощью следствия из этих законов, называемых *методом контурных токов* и *методом узловых потенциалов* (см. гл. 71).

Однако в случае более сложных цепей, чтобы разрешить проблемы, относящиеся к цепям как переменного, так и постоянного тока, в качестве альтернативы законам Кирхгофа разработано несколько теорем. К ним относятся:

- *принцип суперпозиции* (см. гл. 72);
- *теорема Тевенина—Гельмгольца* (см. гл. 73);

- *теорема Нортона* (см. гл. 73);
- *теорема о максимуме отдаваемой мощности* (см. гл. 75).

В качестве дополнения к этим теоремам преобразования типа звезда—треугольник (или T — π) и треугольник—звезда (или π — T), зачастую выступающие как подготовительное действие перед применением теорем, обеспечивают упрощение отдельно взятых цепей (см. гл. 74).

В теории цепей переменного тока, куда входят законы Кирхгофа и теоремы цепей, использование комплексных чисел необходимо.

Решение систем уравнений с помощью определителей

Применяя к цепям законы Кирхгофа, можно получить системы уравнений, которые необходимо потом решить. Если цепь содержит два контура, то можно составить систему уравнений с двумя неизвестными; если контуров — три, то может быть сформирована система из трёх уравнений с тремя неизвестными и т. д. Для решения таких уравнений можно применить методы исключения и замены. Однако более подходящий приём — это метод с использованием *определителей*.

Система уравнений с двумя неизвестными

Чтобы решить систему линейных уравнений с двумя неизвестными методом определителей, следует выполнить ряд процедур.

- **Во-первых**, записать уравнения в виде

$$a_1x + b_1y + c_1 = 0;$$
$$a_2x + b_2y + c_2 = 0.$$

- **Во-вторых**, записать решение в виде

$$\frac{x}{D_x} = \frac{-y}{D_y} = \frac{1}{D},$$

где

$$D_x = \begin{vmatrix} b_1 & c_1 \\ b_2 & c_2 \end{vmatrix},$$

D_x — это определитель коэффициентов, составленный из двух столбцов: первый — из коэффициентов при «y», второй — из свободных членов (на практике можно действовать так: «закрыть» столбец с коэффициентами при «x» и составить определитель из оставшихся членов);

$$D_y = \begin{vmatrix} a_1 & c_1 \\ a_2 & c_2 \end{vmatrix},$$

D_y — это определитель коэффициентов, составленный из двух столбцов: первый — из коэффициентов при «x», второй — из свободных членов (на практике можно действовать так: «закрыть» столбец с коэффициентами при «x» и составить определитель из оставшихся членов);

$$D = \begin{vmatrix} a_1 & b_1 \\ a_2 & b_2 \end{vmatrix},$$

D — это определитель коэффициентов, составленный из двух столбцов: первый — из коэффициентов при «x», второй — из коэффициентов при «y» (на практике можно действовать так: «закрыть» столбец со свободными членами и составить определитель из оставшихся членов).

Определитель «2 на 2» $\begin{vmatrix} a & b \\ c & d \end{vmatrix}$ вычисляется с помощью операции $ad - bc$.

Система уравнений с тремя неизвестными

Чтобы решить систему линейных уравнений с тремя неизвестными методом определителей, также следует выполнить определённые процедуры.

- **Во-первых**, записать уравнения в виде

$$a_1x + b_1y + c_1z + d_1 = 0;$$
$$a_2x + b_2y + c_2z + d_2 = 0;$$
$$a_3x + b_3y + c_3z + d_3 = 0.$$

- **Во-вторых**, записать решение в виде

$$\frac{x}{D_x} = \frac{-y}{D_y} = \frac{z}{D_z} = \frac{-1}{D},$$

где

$$D_x = \begin{vmatrix} b_1 & c_1 & d_1 \\ b_2 & c_2 & d_2 \\ b_3 & c_3 & d_3 \end{vmatrix}; \; D_y = \begin{vmatrix} a_1 & c_1 & d_1 \\ a_2 & c_2 & d_2 \\ a_3 & c_3 & d_3 \end{vmatrix};$$

$$D_z = \begin{vmatrix} a_1 & b_1 & d_1 \\ a_2 & b_2 & d_2 \\ a_3 & b_3 & d_3 \end{vmatrix} \text{ и } D = \begin{vmatrix} a_1 & b_1 & c_1 \\ a_2 & b_2 & c_2 \\ a_3 & b_3 & c_3 \end{vmatrix}.$$

Решение определителя 3 × 3

1. *Минор элемента* матрицы 3 × 3 — это определитель 2 × 2, полученный вычёркиванием столбца и строки, содержащих этот элемент.

Например, для матрицы $\begin{pmatrix} 1 & 2 & 3 \\ 4 & 5 & 6 \\ 7 & 8 & 9 \end{pmatrix}$ минор элемента 4 — это определитель $\begin{vmatrix} 2 & 3 \\ 8 & 9 \end{vmatrix}$, то есть

$$(2 \times 9) - (3 \times 8) = 18 - 24 = -6.$$

Аналогично минор элемента 3 — $\begin{vmatrix} 4 & 5 \\ 7 & 8 \end{vmatrix}$, то есть

$$(4 \times 8) - (5 \times 7) = 32 - 35 = -3.$$

2. Знак минора зависит от расположения элемента в матрице, при этом общее расположение знаков элемента $\begin{pmatrix} + & - & + \\ - & + & - \\ + & - & + \end{pmatrix}$.

Минор элемента, учитывающий знак, называют *алгебраическим дополнением*. Значит, алгебраическое дополнение элемента 4 в приведённой выше матрице

$$-\begin{vmatrix} 2 & 3 \\ 8 & 9 \end{vmatrix} = -(-6) = +6.$$

Алгебраическое дополнение элемента называют также *адъюнктой элемента*.

Тогда адъюнкта элемента 2 $\begin{vmatrix} 4 & 6 \\ 7 & 9 \end{vmatrix} = -(36 - 42) = +6.$

> ***Значение определителя 3 × 3 равно сумме произведений элементов матрицы и их адъюнктов, находящихся в любой строке или любом столбце соответствующей матрицы 3 × 3,***

то есть

с учётом расположения знаков определитель 3 × 3 $\begin{vmatrix} a & b & c \\ d & e & f \\ g & h & j \end{vmatrix}$

принимает вид

$$a\begin{vmatrix} e & f \\ h & j \end{vmatrix} - b\begin{vmatrix} d & f \\ g & j \end{vmatrix} + c\begin{vmatrix} d & e \\ g & h \end{vmatrix}$$

с использованием верхней строки
или

$$-b\begin{vmatrix} d & f \\ g & j \end{vmatrix} + e\begin{vmatrix} a & c \\ g & j \end{vmatrix} - h\begin{vmatrix} a & c \\ d & f \end{vmatrix}$$

с использованием второго столбца.

Легко подсчитать, что существует шесть способов вычисления определителя 3×3.

Применение законов Кирхгофа к теории цепей

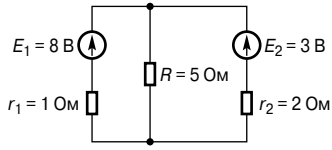

Рис. 70.1

Законы Кирхгофа можно применить к цепям как постоянного, так и переменного тока. С законами для цепей постоянного тока знакомит гл. 53. Для демонстрации метода рассмотрим цепь постоянного тока, показанную на **Рис. 70.1**.

Если ток протекает в каждой ветви, можно использовать трёхступенчатую процедуру.

- **Во-первых**, наметим токи в ветвях и их направления на принципиальной схеме. Выбор направлений произволен, но в качестве точки отсчёта полезно было бы предположить, что ток течёт от положительных выводов источников напряжения. Это показано на **Рис. 70.2**, где токи трёх ветвей выражены только через I_1 и I_2, так как ток через резистор R по закону Кирхгофа равен $(I_1 + I_2)$.

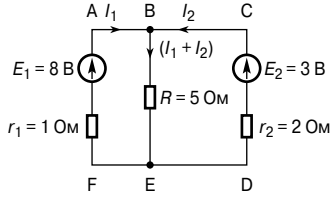

Рис. 70.2

- **Во-вторых**, разделим цепи на контуры, в данном случае их два (**Рис. 70.2**), и затем используем закон Кирхгофа о напряжении к каждой цепи по очереди. Из цепи ABEF, двигаясь по часовой стрелке (выбор направления в цепи произволен), получаем

$$E_1 = I_1 r + (I_1 + I_2)R$$

(заметим, что два значения падений напряжения положительны, так как направление обхода цепи такое же, как направление тока).

Значит,

$$8 = I_1 + 5(I_1 + I_2),$$

или

$$6I_1 + 5I_2 = 8. \qquad (1)$$

Из цепи BCDE на **Рис. 70.2**, двигаясь против часовой стрелки (заметим, что направление не обязательно должно быть таким же, как в первой цепи), получаем

$$E_2 = I_2 r_2 + (I_1 + I_2)R,$$

то есть

$$3 = 2I_2 + 5(I_1 + I_2),$$

или

$$5I_1 + 7I_2 = 3. \qquad (2)$$

- **В-третьих**, решим систему уравнений (1) и (2) относительно I_1 и I_2.

Умножая уравнение (1) на 7, получаем

$$42I_1 + 35I_2 = 56. \qquad (3)$$

Умножая уравнение (2) на 5, получаем

$$25I_1 + 35I_2 = 15. \qquad (4)$$

Из уравнений (3) и (4) вычитанием получаем

$$17I_1 = 41,$$

откуда

$$I_1 = \frac{41}{17} = 2.412 \text{ А} = \mathbf{2.41\ А}$$

с точностью до двух десятичных знаков.

Из уравнения (1):

$$6(2.412) + 5I_2 = 8,$$

откуда

$$I_2 = \frac{8 - 6(2.412)}{5} = -1.294 \text{ А} = \mathbf{-1.29\ А}$$

с точностью до двух десятичных знаков.

Знак «минус» показывает, что ток I_2 течёт в противоположном направлении к тому, что показан на **Рис. 70.2**.

Ток, текущий через резистор R,

$$I_1 + I_2 = 2.412 + (-1.294) = 1.118\ \text{A} = \mathbf{1.12\ A}$$

с точностью до двух десятичных знаков.

Для проверки на **Рис. 70.2** можно выбрать третью цепь, двигаясь по часовой стрелке вокруг внешней части цепи.

$$E_1 - E_2 = I_1 r_1 - I_2 r_2,$$

то есть

$$8 - 3 = I_1 - 2I_2.$$

Следовательно,

$$5 = 2.412 - 2(-1.294)$$

или

$$5 = 5.$$

Значения токов I_1 и I_2 можно получить иначе. Ниже показан альтернативный метод решения уравнений (1) и (2) с использованием определителей.

Так как

$$6I_1 + 5I_2 - 8 = 0, \qquad (1)$$

$$5I_1 + 7I_2 - 3 = 0, \qquad (2)$$

то справедливо соотношение

$$\frac{I_1}{\begin{vmatrix} 5 & -8 \\ 7 & -3 \end{vmatrix}} = \frac{-I_2}{\begin{vmatrix} 6 & -8 \\ 5 & -3 \end{vmatrix}} = \frac{1}{\begin{vmatrix} 6 & 5 \\ 5 & 7 \end{vmatrix}},$$

то есть

$$\frac{I_1}{-15 + 56} = \frac{-I_2}{-18 + 40} = \frac{1}{42 - 25};$$

$$\frac{I_1}{41} = \frac{-I_2}{22} = \frac{1}{17},$$

откуда

$$I_1 = \frac{41}{17} = \mathbf{2.41A}$$

и

$$I_2 = -\frac{22}{17} = \mathbf{-1.29A},$$

как было получено ранее.

Вышеописанная процедура показана на простой цепи постоянного тока с двумя неизвестными значениями тока. Однако эту процедуру также эффективно можно применять для цепей переменного тока и/или цепей с тремя неизвестными токами.

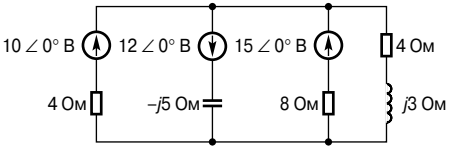

Рис. 70.3

Например, с использованием законов Кирхгофа определим значение тока через компонент с импедансом (4 + *j*3) Ом в цепи, показанной на **Рис. 70.3**.

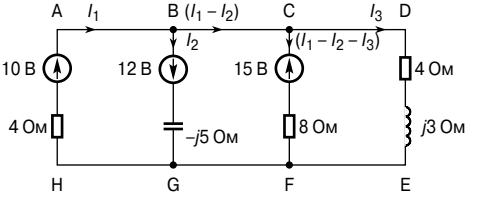

Рис. 70.4

Расставив токи I_1, I_2 и I_3 и их направления на электрической схеме, показанной на **Рис. 70.3**, получим **Рис. 70.4**.

Ток через компонент с импедансом (4 + *j*3) Ом определяется только одной составляющей, то есть только током I_3 . Это означает, что три образованных уравнения нужно решить только для одного неизвестного тока.

Выберем три цепи. Из цепи ABGH, двигаясь по часовой стрелке, в соответствии со вторым законом Кирхгофа имеем

$$4I_1 - j5I_2 = 10 + 12. \qquad (1)$$

Из цепи BCFG, двигаясь против часовой стрелки, получаем

$$-j5I_2 - 8(I_1 - I_2 - I_3) = 15 + 12. \qquad (2)$$

Из цепи CDEF, двигаясь по часовой стрелке, получаем

$$-8(I_1 - I_2 - I_3) + (4 + j3)(I_3) = 15. \qquad (3)$$

Таким образом, получаем систему уравнений:

$$4I_1 - j5I_2 + 0I_3 - 22 = 0;$$

$$-8I_1 + (8 - j5)I_2 + 8I_3 - 27 = 0;$$

$$-8I_1 + 8I_2 + (12 + j3)I_3 - 15 = 0.$$

Решение для I_3 получают, используя определители

$$\frac{I_3}{\begin{vmatrix} 4 & -j5 & -22 \\ -8 & (8-j5) & -27 \\ -8 & 8 & -15 \end{vmatrix}} = \frac{-1}{\begin{vmatrix} 4 & -j5 & 0 \\ -8 & (8-j5) & 8 \\ -8 & 8 & (12+j3) \end{vmatrix}}.$$

Упрощая определители в знаменателях, имеем

$$\frac{I_3}{4\begin{vmatrix} (8-j5) & -27 \\ 8 & -15 \end{vmatrix} + j5\begin{vmatrix} -8 & -27 \\ -8 & -15 \end{vmatrix} - 22\begin{vmatrix} -8 & (8-j5) \\ -8 & 8 \end{vmatrix}} =$$

$$= \frac{-1}{4\begin{vmatrix} (8-j5) & 8 \\ 8 & (12+j3) \end{vmatrix} + j5\begin{vmatrix} -8 & 8 \\ -8 & (12+j3) \end{vmatrix}},$$

или

$$\frac{I_3}{384+j700} = \frac{-1}{308-j304},$$

откуда

$$I_3 = \frac{-(384+j700)}{(308-j304)} =$$

$$= \frac{798.41\angle -118.75^\circ}{432.76\angle -44.63^\circ} =$$

$$= 1.85\angle -74.12^\circ \text{ A}.$$

Следовательно,

сила тока, текущего через компонент с импедансом (4 + *j*3) Ом, равна 1.85 А.

71. АНАЛИЗ ЦЕПЕЙ МЕТОДАМИ КОНТУРНЫХ ТОКОВ И УЗЛОВЫХ ПОТЕНЦИАЛОВ

Метод контурных токов

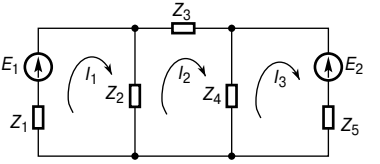

Рис. 71.1

Метод контурных токов — это расширение применения законов Кирхгофа, объяснение которым давалось в гл. 70. На **Рис. 71.1** показана цепь, где циркулирующие токи I_1, I_2 и I_3 относятся скорее к замкнутым петлям в общей цепи, а не к ответвлениям цепи.

Токи I_1, I_2 и I_3 называются *контурными токами*.

В анализе методом контурных токов все петлевые токи организованы так, чтобы циркулировать в одном направлении (на **Рис. 71.1** показано направление токов по часовой стрелке). Второй закон Кирхгофа применяют к каждой петле по очереди, что для цепи, изображённой на **Рис. 71.1,** приводит к трём уравнениям с тремя неизвестными, решая которые можно определить токи I_1, I_2 и I_3. Вот эти три уравнения:

$$I_1(Z_1 + Z_2) - I_2Z_2 = E_1;$$

$$I_2(Z_2 + Z_3 + Z_4) - I_1Z_2 - I_3Z_4 = 0;$$

$$I_3(Z_4 + Z_5) - I_2Z_4 = -E_2.$$

Токи ветвей определяют с учетом того, что векторная сумма контурных токов является общей к этой ветви. К примеру, ток, текущий в компоненте цепи Z_2 (**Рис. 71.1**), равен $(I_1 - I_2)$.

Анализ токов с помощью метода контурных токов часто называют *теоремой Максвелла*.

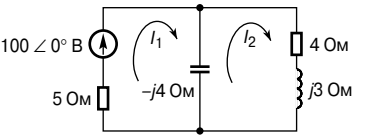

Рис. 71.2

Например, рассмотрим цепь переменного тока на **Рис. 71.2,** применив анализ контурных токов.

Для первого замкнутого контура

$$(5 - j4)I_1 - (-j4I_2) = 100\angle 0°. \qquad (1)$$

Для второго замкнутого контура

$$(4 + j3 - j4)I_2 - (-j4I_1) = 0. \qquad (2)$$

Составим из уравнений (1) и (2) систему двух уравнений:

$$(5 - j4)I_1 + j4I_2 - 100 = 0; \qquad (1')$$

$$j4I_1 + (4 - j)I_2 + 0 = 0. \qquad (2')$$

Используя определители, имеем

$$\frac{I_1}{\begin{vmatrix} j4 & -100 \\ (4-j) & 0 \end{vmatrix}} = \frac{-I_2}{\begin{vmatrix} (5-j4) & -100 \\ j4 & 0 \end{vmatrix}} = \frac{1}{\begin{vmatrix} (5-j4) & j4 \\ j4 & (4-j) \end{vmatrix}},$$

или

$$\frac{I_1}{(400 - j100)} = \frac{-I_2}{j400} = \frac{1}{(32 - j21)}.$$

Тогда

$$I_1 = \frac{(400 - j100)}{(32 - j21)} = \frac{412.31\angle -14.04°}{38.28\angle -33.27°} =$$

$$= 10.77\angle 19.23° \text{ A} = \mathbf{10.8\angle 19.2° \text{ A}}$$

с точностью до одного десятичного знака.

$$I_2 = \frac{400\angle -90°}{38.28\angle -33.27°} =$$

$$= 10.45\angle -56.73° \text{ A} =$$

$$\mathbf{= 10.5\angle -56.7° \text{ A}}$$

с точностью до одного десятичного знака.

Ток, текущий через конденсатор

$$I_1 - I_2 =$$

$$= 10.77\angle 19.23° - 10.45\angle -56.73° =$$

$$= 4.44 + j12.28 = 13.1\angle 70.13° \text{ A},$$

то есть **ток, текущий через конденсатор, равен 13.1 А**.

Мощность цепи

$$P = VI\cos\varphi = (100)(10.77)\cos 19.23° = \mathbf{1\,016.9\ Вт},$$

или 1 020 Вт с точностью до одного десятичного знака.

[Проверка: мощность резистора 5 Ом

$$I_1^2(5) = (10.77)^2(5) = 579.9 \text{ Вт};$$

мощность резистора 4 Ом

$$I_2^2(4) = (10.45)^2(4) = 436.81 \text{ Вт}.$$

Следовательно, общая мощность

$$579.97 + 436.81 = 1\,016.8 \text{ Вт} = 1\,020 \text{ Вт}$$

с точностью до четырёх значащих цифр.]

Метод узловых потенциалов

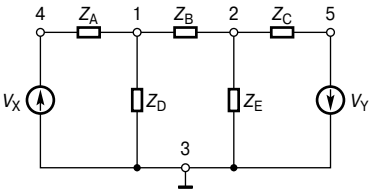

Рис. 71.3

Узел цепи определяют как точку, в которой сходятся две или более ветви. Если в узле сошлись три или более ветви, то этот узел называют *главным узлом*. На **Рис. 71.3** точки 1, 2, 3, 4 и 5 — это узлы, а точки 1, 2 и 3 из них — главные узлы.

Напряжение узла — это напряжение определённого узла, измеренное или рассчитанное по отношению к заранее выбранному узлу, который называют *исходным*. Если на **Рис. 71.3**, например, узел 3 выбран в качестве исходного узла, то считается, что V_{13} — это напряжение узла 1 относительно узла 3 (в отличие от V_{31}). Аналогично V_{23} означает напряжение узла 2 относительно узла 3 и т. д. Однако, так как напряжение в узле всегда определяется относительно определённого исходного узла, в этом примере всегда будет использовано обозначение V_1 для V_{13} и V_2 для V_{23}.

Суть метода узловых потенциалов заключается в том, чтобы определить значения напряжений во всех главных узлах относительно исходного узла, например вычислить напряжения V_1 и V_2 на **Рис. 71.3**. Когда такие напряжения определятся, можно вычислить токи в каждой ветви.

Применяя закон Кирхгофа о токах к узлам 1 и 2 по очереди (**Рис. 71.3**), получаем два уравнения с неизвестными V_1 и V_2, которые можно решить одновременно с помощью определителей.

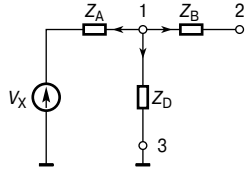

Рис. 71.4

Ветви, ведущие к узлу 1, показаны на **Рис. 71.4** отдельно друг от друга.

Предположим, что все токи ветвей выходят, как показано, из этого узла. Так как сумма токов в узле равна нулю, то

$$\frac{V_1 - V_x}{Z_A} + \frac{V_1}{Z_D} + \frac{V_1 - V_2}{Z_B} = 0\,. \qquad (1)$$

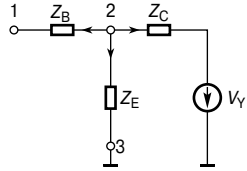

Рис. 71.5

Аналогично составим уравнение для узла 2, полагая, что все токи ветвей выходят из этого узла, как показано на **Рис. 71.5**.

$$\frac{V_2 - V_1}{Z_B} + \frac{V_2}{Z_E} + \frac{V_2 + V_Y}{Z_C} = 0\,. \qquad (2)$$

В уравнениях (1) и (2) предполагается, что все токи выходят из узла. На самом деле можно сделать любой выбор направления токов — результирующие уравнения будут одинаковы. (К примеру, если для узла 1 ток, текущий в Z_B, считается текущим к узлу 1, вместо того чтобы течь из него, то уравнение для узла 1 примет вид

$$\frac{V_1 - V_x}{Z_A} + \frac{V_1}{Z_D} = \frac{V_2 - V_1}{Z_B}\,,$$

что после перестановки выглядит так же, как уравнение (1).

Преобразования уравнений (1) и (2) приводит их к виду

$$\left(\frac{1}{Z_A}+\frac{1}{Z_\mathrm{B}}+\frac{1}{Z_\mathrm{D}}\right)V_1-\left(\frac{1}{Z_\mathrm{B}}\right)V_2-\left(\frac{1}{Z_\mathrm{A}}\right)V_\mathrm{X} = 0\,, \qquad (3)$$

$$-\left(\frac{1}{Z_\mathrm{B}}\right)V_1+\left(\frac{1}{Z_\mathrm{B}}+\frac{1}{Z_\mathrm{C}}+\frac{1}{Z_\mathrm{E}}\right)V_2+\left(\frac{1}{Z_\mathrm{C}}\right)V_\mathrm{Y} = 0\,. \qquad (4)$$

Уравнения (3) и (4) можно решить относительно V_1 и V_2 с помощью определителей. Уравнения токов, а следовательно, и уравнения напряжений можно записать для каждого главного узла цепи, за исключением исходного. Число уравнений, необходимых для получения решения, на самом деле всегда на одно меньше, чем число главных узлов.

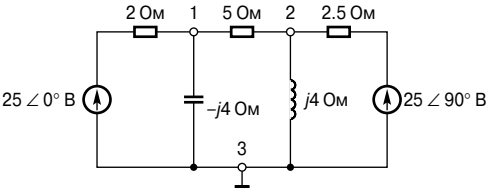

Рис. 71.6

Например, определим мощность, рассеиваемую резистором 2.5 Ом в цепи, показанной на **Рис. 71.6.**

Применив метод узловых потенциалов к узлу 1, имеем

$$\frac{V_1-25\angle 0^\circ}{2}+\frac{V_1}{-j4}+\frac{V_1-V_2}{5} = 0\,.$$

После преобразования получаем

$$\left(\frac{1}{2}+\frac{1}{-j4}+\frac{1}{5}\right)V_1-\left(\frac{1}{5}\right)V_2-\frac{25\angle 0^\circ}{2} = 0\,,$$

или

$$(0.7+j0.25)V_1-0.2V_2-12.5=0. \qquad (1)$$

Применив ту же процедуру к узлу 2, получим

$$\frac{V_2-25\angle 90^\circ}{2.5}+\frac{V_2}{j4}+\frac{V_2-V_1}{5} = 0\,.$$

После преобразования уравнение принимает вид

$$-\left(\frac{1}{5}\right)V_1+\left(\frac{1}{2.5}+\frac{1}{j4}+\frac{1}{5}\right)V_2-\frac{25\angle 90^\circ}{2.5}=0\,,$$

или

$$-0.2V_1+(0.6-j0.25)V_2-j10=0. \qquad (2)$$

Из уравнений (1) и (2) получаем

$$(0.7+j0.25)V_1-0.2V_2-12.5=0,$$

$$-0.2V_1+(0.6-j0.25)V_2-j10=0.$$

Используя определители, имеем

$$\frac{V_1}{\begin{vmatrix} -0.2 & -12.5 \\ (0.6-j0.25) & -j10 \end{vmatrix}}=\frac{-V_2}{\begin{vmatrix} (0.7+j0.25) & -12.5 \\ -0.2 & -j10 \end{vmatrix}}=$$

$$=\frac{1}{\begin{vmatrix} (0.7+j0.25) & -0.2 \\ -0.2 & (0.6-j0.25) \end{vmatrix}},$$

или

$$\frac{V_1}{(j2+7.5-j3.125)}=\frac{-V_2}{(-j7+2.5-2.5)}=$$

$$=\frac{1}{(0.42-j0.175+j0.15+0.0625-0.04)},$$

или

$$\frac{V_1}{7.584\angle -8.53^\circ}=\frac{-V_2}{-7\angle 90^\circ}=\frac{1}{0.443\angle -3.23^\circ}.$$

Откуда находим V_1 и V_2.

$$V_1=\frac{7.584\angle -8.53^\circ}{0.443\angle -3.23^\circ}=17.12\angle -5.30^\circ\ \text{В}=$$

$$\mathbf{=17.1\angle -5.3^\circ\ В}$$

с точностью до одного десятичного знака;

$$V_2=\frac{7\angle 90^\circ}{0.443\angle -3.23^\circ}=15.80\angle 93.23^\circ\ \text{В}=\mathbf{15.8\angle 93.2^\circ\ В}$$

с точностью до одного десятичного знака.

Ток в катушке индуктивности $j4$ Ом равен

$$\frac{V_2}{j4} = \frac{15.80\angle 93.23^\circ}{4\angle 90^\circ} = \mathbf{3.95\angle 3.23^\circ}\ \text{А}$$

и направлен к узлу 3.

Ток, текущий в резисторе 5 Ом, равен

$$I_5 = \frac{V_1 - V_2}{5} = \frac{17.12\angle -5.30^\circ - 15.80\angle 93.23^\circ}{5},$$

или

$$I_5 = \frac{(17.05 - j1.58) - (-0.89 + j15.77)}{5} = \frac{17.94 - j17.35}{5} =$$

$$= \frac{24.96\angle -44.04^\circ}{5} =$$

$$= \mathbf{4.99\angle -44.04^\circ\ A}$$

и течёт от узла 1 к узлу 2.

Активная мощность резистора 2.5 Ом равна

$$P_{2.5} = (I_{2.5})^2(2.5) = \left(\frac{V_2 - 25\angle 90^\circ}{2.5}\right)^2(2.5) =$$

$$= \frac{(-0.89 + j15.77 - j25)^2}{2.5} =$$

$$= \frac{(9.273\angle -95.51^\circ)^2}{2.5} = \frac{85.99\angle -191.02^\circ}{2.5}.$$

Применив теорему Муавра, получим

$$P_{2.5} = 34.4\angle 169^\circ\ \text{Вт}.$$

Следовательно,
активная мощность резистора 2.5 Ом равна 34.4 Вт.

Какой из методов для определения токов в цепи использовать — метод контурных токов или метод узловых потенциалов, зависит от числа контуров и узлов в цепи. Как правило, выбирают метод, требующий наименьшего числа уравнений.

72. ПРИНЦИП СУПЕРПОЗИЦИИ

Введение

Принцип суперпозиции гласит:

> ***в любой цепи, составленной из линейных импедансов и включающей более одного источника ЭДС, результирующий ток, текущий в любой ветви, равен векторной сумме токов, которые бы текли в этой ветви, если бы каждый источник рассматривался отдельно, при этом все другие источники были заменены в это время соответствующими внутренними импедансами.***

Применение принципа суперпозиции для цепи постоянного тока

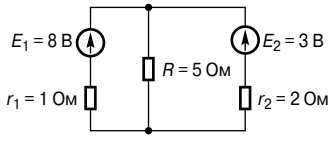

Рис. 72.1

Принцип суперпозиции (наложения), который рассматривался в гл. 53 для случая цепей постоянного тока, можно применить как к цепи постоянного, так и к цепи переменного тока. На **Рис. 72.1** показана цепь постоянного тока, на которой будет продемонстрирован принцип суперпозиции.

Чтобы вычислить ток в каждой ветви цепи, следует предпринять ряд шагов.

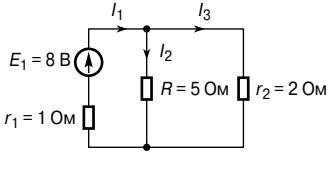

Рис. 72.2

- **Во-первых**, перерисуем цепь, убрав один из источников ЭДС, допустим, E_2, заменив его r_2, как это показано на **Рис. 72.2**.

- **Во-вторых**, отметим токи в каждой ветви и их направления, как показано на **Рис. 72.2**, а затем определим их значения. Выбор направления тока I_1 зависит от полярности источника, и, по договорённости, он считается текущим от положительного вывода, как показано на **Рис. 72.2**.

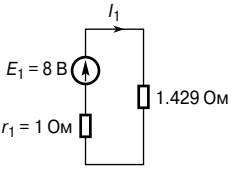

Рис. 72.3

Сопротивление резистора R, параллельно соединённого с резистором r_2, равно эквивалентному сопротивлению $\frac{5 \times 2}{5 + 2} = 1.429$ Ом, как показано на **Рис. 72.3**.

Из **Рис. 72.3** легко определить ток I_1:

$$I_1 = \frac{E_1}{(r_1 + 1.429)} = \frac{8}{2.429} = 3.294 \text{ А}.$$

Теперь, возвращаясь к **Рис. 72.2**, можно найти токи I_2 и I_3:

$$I_2 = \left(\frac{r_2}{R + r_2}\right)(I_1) = \left(\frac{2}{5 + 2}\right)(3.294) = 0.941 \text{ А},$$

$$I_3 = \left(\frac{5}{5 + 2}\right)(3.294) = 2.353 \text{ А}.$$

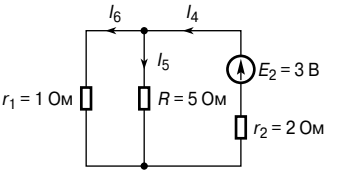

Рис. 72.4

- **В-третьих**, перерисуем первоначальную схему, но теперь удалим источник E_1, заменив его на r_1, как показано на **Рис. 72.4**.

- **В-четвёртых**, отметим токи и их направления в каждой ветви, как это сделано на **Рис. 72.4**, и определим их значения.

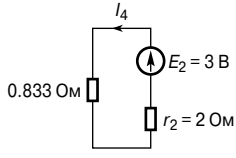

Рис. 72.5

Параллельно соединённые R и r_1 могут быть заменены эквивалентным сопротивлением $\frac{5 \times 1}{5+1} = 0.833$ Ом, как показано на **Рис. 72.5**.

Из **Рис. 72.5** легко определить ток I_4:

$$I_4 = \frac{E_2}{r_2 + 0.833} = \frac{3}{2.833} = 1.059 \text{ А}.$$

Теперь, возвращаясь к **Рис. 72.4**, можно найти токи I_5 и I_6:

$$I_5 = \left(\frac{1}{1+5}\right)(1.059) = 0.177 \text{ А},$$

$$I_6 = \left(\frac{5}{1+5}\right)(1.059) = 0.8825 \text{ А}.$$

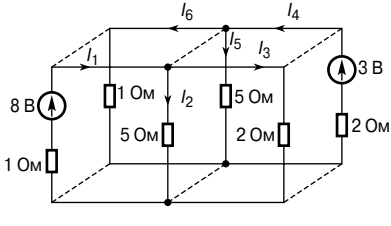

Рис. 72.6

- **В-пятых**, накладываем **Рис. 72.2** на **Рис. 72.4**, как это показано на **Рис. 72.6**.

- И наконец, **в-шестых**, определяем алгебраическую сумму токов, текущих в каждой ветви. (Заметим, что в цепи переменного тока потребуется именно векторная сумма токов.) Из **Рис. 72.6** следует, что результирующий ток, текущий в ветви с источником тока 8 В, равен

$$I_1 - I_6 = 3.294 - 0.8825 = \mathbf{2.41\ А}$$

(ток, разряжающий источник ЭДС, то есть текущий от положительного вывода источника).

Результирующий ток, текущий в ветви с источником 3 В, равен

$$I_3 - I_4 = 2.353 - 1.059 = \mathbf{1.29\ A}$$

(ток, заряжающий источник ЭДС, то есть текущий к положительному выводу источника).

Результирующий ток, текущий через резистор 5 Ом, равен

$$I_2 + I_5 = 0.941 + 0.177 = \mathbf{1.12\ A}.$$

Применение принципа суперпозиции для цепи переменного тока

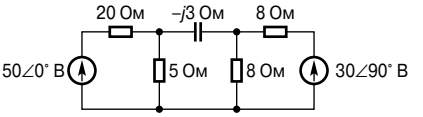

Рис. 72.7

Применение принципа суперпозиции к цепи переменного тока показано на примере расчёта схемы, показанной на **Рис. 72.7**.

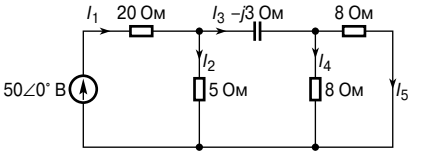

Рис. 72.8

- **Во-первых**, схему преобразуем, удаляя источник 30∠90° В, как показано на **Рис. 72.8**.

- **Во-вторых**, отметим токи от I_1 до I_5 на **Рис. 72.8**, откуда получаем, что два параллельно соединённых резистора по 8 Ом дают эквивалентное сопротивление 4 Ом.

Следовательно,

$$I_1 = \frac{50\angle 0^\circ}{20 + \dfrac{5(4 - j3)}{5 + 4 - j3}} = \frac{50\angle 0^\circ}{20 + \dfrac{5(5\angle -36.87^\circ)}{9.487\angle -18.43^\circ}} =$$

$$= \frac{50\angle 0^\circ}{20 + 2.635\angle -18.44^\circ} = \frac{50\angle 0^\circ}{22.50 - j0.833} =$$

$$= \frac{50\angle 0^\circ}{22.52\angle -2.12^\circ} = 2.220\angle 2.12^\circ\ \text{А}.$$

$$I_2 = \frac{(4-j3)}{(5+4-j3)} I_1 = \left(\frac{5\angle -36.87^\circ}{9.487\angle -18.43^\circ}\right)(2.220\angle 2.12^\circ) =$$

$$= 1.170\angle -16.32^\circ \text{ A}.$$

$$I_3 = \left(\frac{5}{5+4-j3}\right) I_1 = \left(\frac{5}{9.487\angle -18.43^\circ}\right)(2.220\angle 2.12^\circ) =$$

$$= 1.170\angle 20.55^\circ \text{ A}.$$

$$I_4 = I_5 = \left(\frac{8}{8+8}\right) I_3 = \frac{1}{2}(1.170\angle 20.55^\circ) =$$

$$= 0.585\angle 20.55^\circ \text{ A}.$$

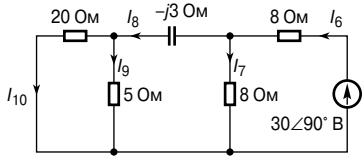

Рис. 72.9

- **В-третьих**, преобразуем первоначальную схему, удалив источник $50\angle 0^\circ$ В, как это показано на **Рис. 72.9**.

- **В-четвёртых**, отметим токи от I_6 до I_{10} на **Рис. 72.9**, откуда имеем параллельно соединённые резисторы 20 Ом и 5 Ом, эквивалентное сопротивление которых $\frac{20 \times 5}{20+5} = 4$ Ом.

  Значит,

$$I_6 = \frac{30\angle 90^\circ}{8 + \frac{8(4-j3)}{8+4-j3}} = \frac{30\angle 90^\circ}{8 + \frac{8(5\angle -36.87^\circ)}{12.369\angle -14.04^\circ}} =$$

$$= \frac{30\angle 90^\circ}{8 + 3.234\angle -22.83^\circ} = \frac{30\angle 90^\circ}{10.981 - j1.255} =$$

$$= \frac{30\angle 90^\circ}{11.052\angle -6.52^\circ} = 2.714\angle 96.52^\circ \text{ A}.$$

$$I_7 = \frac{(4-j3)}{(8+4-j3)} I_6 =$$

$$= \left(\frac{5\angle -36.87^\circ}{12.369\angle -14.04^\circ}\right)(2.714\angle 96.52^\circ) = 1.097\angle 73.69^\circ \text{ A}.$$

$$I_8 = \left(\frac{8}{8+4-j3}\right) I_6 =$$

$$= \left(\frac{8}{12.369\angle -14.04^\circ}\right)(2.714\angle 96.52^\circ) = 1.755\angle 110.56^\circ \text{ A}.$$

$$I_9 = \left(\frac{20}{20+5}\right) I_8 = 1.404\angle 110.56^\circ \text{ A}.$$

$$I_{10} = \left(\frac{5}{20+5}\right) I_8 = 0.351\angle 110.56^\circ \text{ A}.$$

- **В-пятых**, сложив схемы, изображённые на **Рис. 72.8,** с **Рис. 72.9**, получим ток, текущий через конденсатор:

$$(I_3 - I_8) = 1.170\angle 20.55^\circ - 1.755\angle 110.56^\circ =$$
$$= (1.712 - j1.233) \text{ A},$$

или

$$2.11\angle -35.76^\circ \text{ A},$$

то есть

модуль величины тока, текущего через конденсатор, равен **2.11 А.**

Напряжение на резисторе 5 Ом равно $(I_2 + I_9)$ (5).

Так как

$$(I_2 + I_9) = 1.170\angle -16.32^\circ + 1.404\angle 110.56^\circ =$$
$$= (0.630 + j0.986) \text{ A},$$

или

$$1.17\angle 57.42^\circ \text{ A},$$

то

модуль величины напряжения на резисторе 5 Ом равен (1.17)(5) = **5.85 В**.

Активная мощность резистора 20 Ом

$$(I_1 + I_{10})^2(20).$$
$$(I_1 + I_{10}) = 2.220\angle 2.12^\circ - 0.351\angle 110.56^\circ$$
$$(2.342 - j0.247) \text{ A},$$

или

$$2.355\angle -6.02^\circ \text{ A}.$$

Значит,

активная мощность резистора 20 Ом равна $(2.355)^2(20)$ = **111 Вт**.

Активная мощность источника $50\angle 0^\circ$ В

$$P_1 = V(I_1 - I_{10}) \cos\varphi_1 = (50)(2.355) \cos(6.02^\circ - 0^\circ) = 117.1 \text{ Вт}.$$

Активная мощность источника $30\angle 90°$ В

$$P_2 = 30(I_6 - I_5)\cos\varphi_2.$$

Подсчитаем величину $(I_6 - I_5)$:

$$(I_6 - I_5) = 2.714\angle 96.52° - 0.585\angle 20.55° =$$
$$= (-0.856 + j2.491)\text{ А},$$

или

$$2.634\angle 108.96°\text{ А}.$$

Подставляя величину $(I_6 - I_5)$ в уравнение

$$P_2 = 30(I_6 - I_5)\cos\varphi_2,$$

имеем

$$P_2 = (30)(2.634)\cos(108.96° - 90°) = 74.7\text{ Вт}.$$

Общая мощность $P = P_1 + P_2 = 117.1 + 74.7 =$ **191.8 Вт**.

(Этот результат можно проверить, просуммировав мощности I^2R резисторов.)

Как применять принцип суперпозиции, ясно, но вычисления получаются достаточно длинными. Эти же результаты можно получить более быстрым способом, применяя описанные в гл. 73 теоремы Тевенина и Нортона.

73. ТЕОРЕМА ТЕВЕНИНА И ТЕОРЕМА НОРТОНА

Введение

Многие из цепей, для анализа которых в гл. 70 и 72 использовались законы Кирхгофа, методы контурных токов и узловых потенциалов, а также теорема о суперпозиции, можно проанализировать быстрее и проще с помощью *теоремы Тевенина* и *теоремы Нортона* (в отечественной технической литературе теорему Тевенина и теорему Нортона называют методом эквивалентного генератора. — *Прим. редактора перевода*). Каждая из этих теорем подразумевает замену того, что может быть сложной цепью источников и линейных импедансов, простой эквивалентной схемой. Применяя каждую из теорем, необходимо следовать установленным процедурам, причём они подразумевают знание основ теории электрических цепей. (Возможно, сначала стоит вспомнить общую теорию цепей постоянного тока, данную в гл. 53.)

Теорема Тевенина

Теорема Тевенина гласит:

> ***ток, текущий в любой ветви цепи, равен току, который бы тёк в данной ветви, если бы она соединялась последовательно с источником электроэнергии, ЭДС которого равна разности потенциалов, которая имела бы место в этой ветви, если бы она была разомкнута, а внутренний импеданс которого был бы равен импедансу, имеющему место на выводах этой разомкнутой ветви, когда все источники заменены их внутренними импедансами.***

Теорема применима к любой линейной активной цепи (термин «линейная» означает, что измеренные величины компонентов цепи не зависят от направления и величины текущего в них тока, а термин «активная» означает, что цепь содержит источник или источники ЭДС).

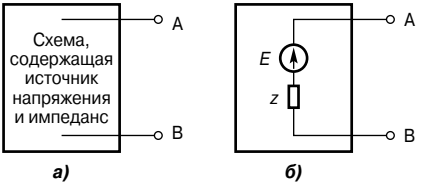

Рис. 73.1

Данная выше теорема просто означает, что сложную цепь с внешними выводами AB, как видно на **Рис. 73.1а,** можно заменить одним источником напряжения E с импедансом Z, как показано на **Рис. 73.1б**.

E — это напряжение на разомкнутой цепи, измеренное на выводах AB, а Z — это эквивалентный импеданс цепи на выводах AB, когда все внутренние источники ЭДС равны нулю. Полярность напряжения E выбирается так, чтобы ток, текущий через резистор с импедансом, подсоединённый между A и B, имел бы то же направление, которое получилось бы в случае, если такой резистор был бы подсоединён между A и B первоначальной цепи. **Рис. 73.1б** называют *эквивалентной схемой Тевенина*. Первый раз эта схема упоминалась в гл. 53 для случая цепи постоянного тока.

Для определения с помощью теоремы Тевенина тока, текущего в ветви с импедансом активной цепи Z_L, можно применять четырёхступенчатую процедуру.

- **Во-первых**, удалим импеданс Z_L из ветви.
- **Во-вторых**, определим напряжение разомкнутой цепи E на месте разрыва.
- **В-третьих**, удалим все источники ЭДС, заменим каждый из них его внутренним импедансом (если импеданс данного источника равен нулю, то заменим его короткозамкнутой цепью) и затем определим внутренний импеданс Z, «смотрящий» на разрыв.

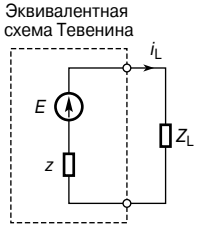

Рис. 73.2

- **В-четвёртых**, определим ток, текущий из эквивалентной цепи Тевенина, показанной на **Рис. 73.2**, то есть

$$i_L = \frac{E}{Z_L + z}.$$

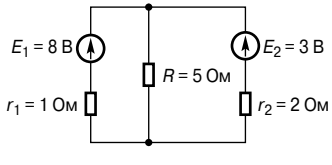

Рис. 73.3

Для демонстрации того, как с помощью теоремы Тевенина применять описанную выше процедуру для определения тока, текущего через резистор 5 Ом, рассмотрим простую цепь постоянного тока (**Рис. 73.3**).

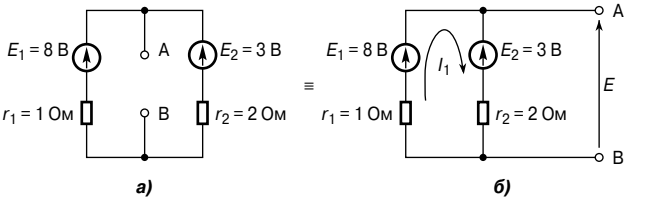

Рис. 73.4

- **Во-первых**, удаляем резистор 5 Ом, как показано на **Рис. 73.4а**.

- **Во-вторых**, определяем напряжение разомкнутой цепи E на разрыве. Преобразовав цепь, изображённую на **Рис. 73.4а**, получаем цепь, изображённую на **Рис. 73.4б**, где ток

$$I_1 = \frac{E_1 - E_2}{r_1 + r_2} = \frac{8-3}{1+2} = \frac{5}{3}, \text{ или } 1\frac{2}{3} \text{ А.}$$

Значит, напряжение разомкнутой цепи

$$E = E_1 - I_1 r_1,$$

то есть

$$E = 8 - \left(1\frac{2}{3}\right)(1) = 6\frac{1}{3} \text{ В.}$$

То же значение можно получить, используя цепь с источником E_2:

$$E = E_2 - (-I_1)r_2 = 3 + \left(1\frac{2}{3}\right)(2) = 6\frac{1}{3} \text{ В.}$$

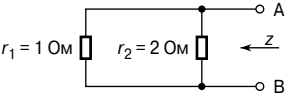

Рис. 73.5

- **В-третьих**, удаляя оба источника ЭДС, получаем цепь, показанную на **Рис. 73.5**.

Импеданс z на разрыве АВ

$$z = \frac{1 \times 2}{1+2} = \frac{2}{3} \text{ Ом.}$$

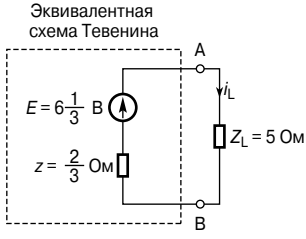

Рис. 73.6

- И наконец, **в-четвёртых**, эквивалентная цепь Тевенина показана на **Рис. 73.6**, откуда

$$i_L = \frac{E}{Z_L + z} = \frac{6\frac{1}{3}}{5 + \frac{2}{3}} = 1.1177 = \mathbf{1.12\ A}$$

с точностью до двух десятичных знаков.

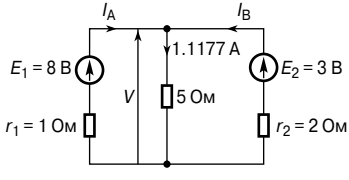

Рис. 73.7

Теперь легко определить токи, текущие в двух других ветвях цепи на **Рис. 73.3**. Та же схема с указанием токов показана на **Рис. 73.7**.

Сначала определим напряжение V:

$$V = (1.1177)(5) = 5.5885 \text{ В}.$$

Однако

$$V = E_1 - I_A r_1,$$

то есть

$$5.5885 = 8 - I_A, \qquad (1)$$

откуда

$$I_A = 8 - 5.5885 = \mathbf{2.41\ A}$$

с точностью до трёх значащих цифр.

Аналогично

$$V = E_2 - I_B r_2,$$

то есть

$$5.5885 = 3 - I_{\text{B}}, \qquad (2)$$

откуда

$$I_B = \frac{3 - 5.5885}{2} = \mathbf{-1.29\ A}$$

с точностью до трёх значащих цифр.

Знак «минус» указывает на то, что ток течёт в направлении, противоположном тому, что показано на **Рис. 73.7**.

Приведённую выше процедуру с использованием теоремы Тевенина можно применять как к цепям постоянного, так и к цепям переменного тока, как будет показано ниже.

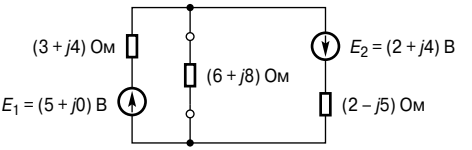

Рис. 73.8

На **Рис. 73.8** показана цепь переменного тока, и требуется с помощью теоремы Тевенина найти ток, текущий в резисторе с импедансом (6 + *j*8) Ом.

Используем данную выше процедуру.

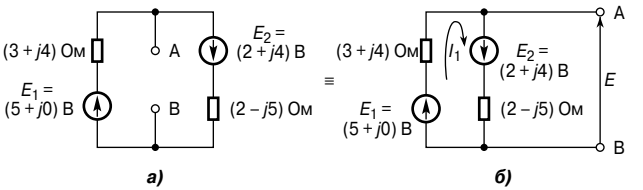

Рис. 73.9

- **Во-первых**, удаляем резистор с импедансом (6 + *j*8) Ом, как показано на **Рис. 73.9а**.

- **Во-вторых**, найдём напряжение разомкнутой цепи на разрыве. Для удобства преобразуем цепь, показанную на **Рис. 73.9а,** и получаем равнозначную ей цепь, изображённую на **Рис. 73.9б**, где

$$I_1 = \frac{(5 + j0) + (2 + j4)}{(3 + j4) + (2 - j5)} = \frac{7 + j4}{5 - j} = 1.581\angle 41.05^\circ \text{ A}.$$

Следовательно, напряжение разомкнутой цепи на АВ

$$E = E_1 - I_1(3 + j4),$$

то есть

$$E = (5 + j0) - (1.581\angle 41.05°)(5\angle 53.13°),$$

откуда

$$E = 9.657\angle -54.73° \text{ В}.$$

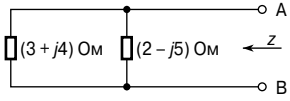

Рис. 73.10

- **В-третьих**, из схемы на **Рис. 73.10** следует, что импеданс Z на выводах АВ

$$z = \frac{(3 + j4)(2 - j5)}{(3 + j4) + (2 - j5)} = 5.281\angle -3.76° \text{ Ом},$$

или

$$z = (5.270 - j0.346) \text{ Ом}.$$

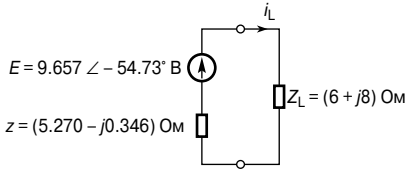

Рис. 73.11

- **В-четвёртых**, из эквивалентной схемы Тевенина, показанной на **Рис. 73.11**, найдём ток резистора с импедансом (6 + j8) Ом:

$$i_L = \frac{E}{Z_L + z} = \frac{9.657\angle -54.73°}{(6 + j8) + (5.270 - j0.346)} =$$

$$= \frac{9.657\angle -54.73°}{13.623\angle 34.18°} = \mathbf{0.71\angle -88.91°} \text{ А}.$$

Теорема Нортона

Источник электроэнергии можно представить источником ЭДС, последовательно соединённым с резистором. В предыдущем разделе источник постоянного напряжения состоял из постоянного ЭДС E, который мог быть источником как переменного, так и постоянного тока, и последовательно соединённого с ним внутреннего импеданса Z. Однако это не единственная

форма представления. Источник электроэнергии можно также представить в виде источника постоянного тока, который может быть источником как переменного, так и постоянного тока и параллельно соединённого с ним импеданса. Эти две формы на самом деле эквивалентны.

Теорема Нортона гласит:

> ***ток, текущий в любой ветви цепи, равен току, который бы тёк в этой ветви, если бы она была параллельно соединена с источником электроэнергии, при этом его ток короткого замыкания равен току, который бы тёк в короткозамкнутой цепи через ветвь, а внутренний её импеданс равен импедансу, имеющему место между выводами короткозамкнутой ветви.***

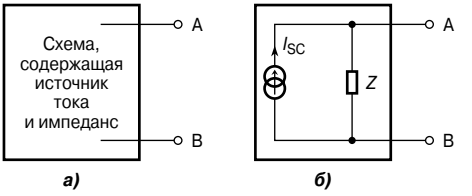

Рис. 73.12

Данное выше утверждение просто означает, что любую линейную активную цепь с выводами АВ, как показано на **Рис. 73.12а**, можно заменить источником тока, параллельно соединённого с импедансом Z, как показано на **Рис. 73.12б.**

Эквивалентный источник тока I_{SC} — это ток, текущий через короткозамкнутую цепь и приложенный к выводам цепи. Импеданс Z — это эквивалентный импеданс цепи на выводах АВ в момент, когда все внутренние источники ЭДС равны нулю. Электрическую схему на **Рис. 73.12б** называют *эквивалентной схемой Нортона*. Первое упоминание о ней появилось в гл. 53 при рассмотрении цепи постоянного тока.

Для определения тока, проходящего через резистор с импедансом Z_L ветви АВ, с помощью теоремы Нортона можно применить следующую четырёхступенчатую процедуру.

- **Во-первых**, замыкаем накоротко ветвь АВ.
- **Во-вторых**, определяем ток короткозамкнутой цепи I_{SC}.
- **В-третьих**, удаляем все источники ЭДС и заменяем каждый из них его внутренним импедансом (или, если существует источник тока, заменяем его разомкнутой цепью), затем определяем импеданс Z, «смотрящий в» на разрыве между А и В.

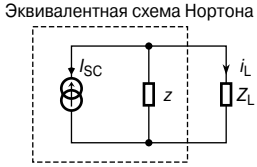

Рис. 73.13

- **В-четвёртых**, определяем значение тока i_L, текущего через резистор с импедансом Z_L эквивалентной схемы Нортона, показанной на **Рис. 73.13**, то есть

$$i_L = \left(\frac{z}{Z_L + z}\right) I_{SC}.$$

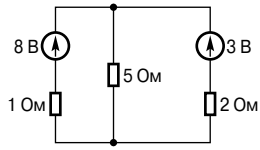

Рис. 73.14

На **Рис. 73.14** представлена простая схема, на примере которой с помощью теоремы Нортона можно показать, как применить вышеописанную процедуру определения тока, текущего в резисторе 5 Ом.

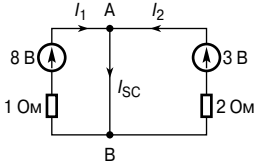

Рис. 73.15

- **Во-первых**, замкнём накоротко ветвь 5 Ом, как показано на **Рис. 73.15**.

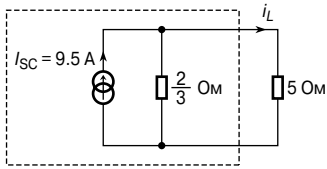

Рис. 73.16

- **Во-вторых**, из электрической схемы, изображённой на **Рис. 73.15,** следует

$$I_{SC} = I_1 + I_2 = \frac{8}{1} + \frac{3}{2} = 9.5 \text{ А}.$$

- **В-третьих**, если удалить все источники ЭДС, импеданс Z на разрыве между A и B равен

$$z = \frac{1 \times 2}{1 + 2} = \frac{2}{3} \text{ Ом}.$$

- **В-четвёртых**, из эквивалентной схемы Нортона, показанной на **Рис. 73.16**, ток, проходящий через резистор 5 Ом, равен

$$I_L = \left(\frac{\frac{2}{3}}{5 + \frac{2}{3}}\right)(9.5) = \mathbf{1.12\ А}.$$

Как и в случае с теоремой Тевенина, теорему Нортона можно использовать для цепей как постоянного, так и переменного тока, что будет показано ниже.

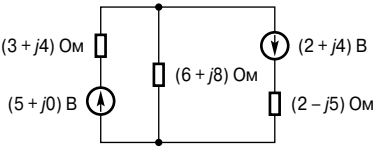

Рис. 73.17

На **Рис. 73.17** показана цепь переменного тока, где с помощью теоремы Нортона требуется найти ток, текущий через резистор с импедансом (6 + *j*8) Ом.

Используем описанную выше процедуру.

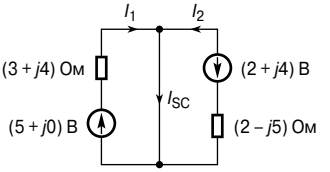

Рис. 73.18

- **Во-первых**, замыкаем накоротко импеданс (6 + *j*8) Ом, как показано на **Рис. 73.18**.

- **Во-вторых**, из электрической схемы, изображённой на **Рис. 73.18**, следует

$$I_{SC} = I_1 + I_2 = \frac{(5+j0)}{(3+j4)} + \frac{-(2+j4)}{(2-j5)} =$$

$$= 1\angle{-53.13^\circ} - \frac{4.472\angle 63.43^\circ}{5.385\angle{-68.20^\circ}} =$$

$$= 1\angle{-53.13^\circ} - 0.8305\angle 131.63^\circ =$$

$$= (1.152 - j1.421)\ \text{А, или } \mathbf{1.829\angle{-50.97^\circ}\ А}.$$

- **В-третьих**, если удалить все источники ЭДС, то импеданс *Z* на разрыве между А и В, равен

$$z = \frac{(3+j4)(2-j5)}{(3+j4)+(2-j5)} =$$

$$= 5.281\angle{-3.76^\circ}\ \text{Ом},$$

или

$$z = \mathbf{(5.270 - j0.346)\ Ом}.$$

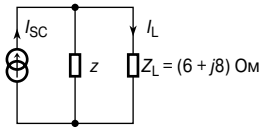

Рис. 73.19

- **В-четвёртых**, из эквивалентной цепи Нортона, показанной на **Рис. 73.19**, следует, что ток i_L равен

$$i_L = \left(\frac{z}{Z_L + z}\right) I_{SC} =$$

$$= \left(\frac{5.281\angle{-3.76°}}{(6 + j8) + (5.270 - j0.346)}\right)(1.829\angle{-50.97°}) .$$

Проведя вычисления, получим, что ток через резистор с импедансом (6 + j8) Ом

$$i_L = \mathbf{0.71\angle{-88.91}\ A.}$$

Эквивалентность цепей Тевенина и Нортона

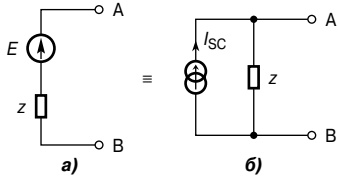

Рис. 73.20

Ранее было отмечено, что когда к одинаковым цепям применяют теоремы Тевенина и Нортона, то получают один и тот же результат. Следовательно, цепи Тевенина и Нортона, показанные на **Рис. 73.20**, эквивалентны друг другу.

Импеданс на выводах AB одинаков во всех цепях, то есть равен z.

Если выводы AB на **Рис. 73.20а** замкнуть накоротко, то ток короткозамкнутой цепи равняется $\frac{E}{z}$. Если выводы AB на **Рис. 73.20б** замкнуть накоротко, ток в цепи короткого замыкания будет I_{SC}. Значит,

$$I_{SC} = \frac{E}{z} .$$

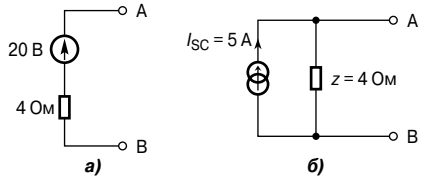

Рис. 73.21

Например, цепь на **Рис. 73.21а** эквивалентна цепи на **Рис. 73.21б**.

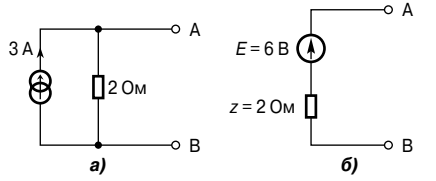

Рис. 73.22

Аналогично, цепь на **Рис. 73.22а** эквивалентна цепи на **Рис. 73.22б**.

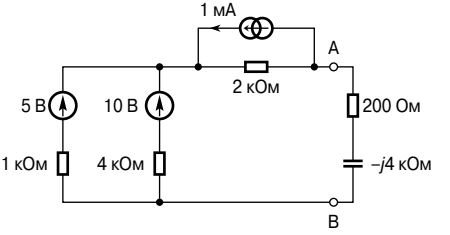

Рис. 73.23

Другой пример. Рассмотрим эквивалентную цепь Тевенина для выводов AB на **Рис. 73.23**.

Для ветви, содержащей источник напряжения 5 В, преобразование в эквивалентную цепь Нортона приводит к источнику тока $I_{SC} = \dfrac{5}{1\,000} = 5$ мА и $z = 1$ кОм.

Для ветви с источником напряжения 10 В преобразование в эквивалентную цепь Нортона приводит к источнику тока $I_{SC} = \dfrac{10}{4\,000} = 2.5$ мА и $z = 4$ кОм.

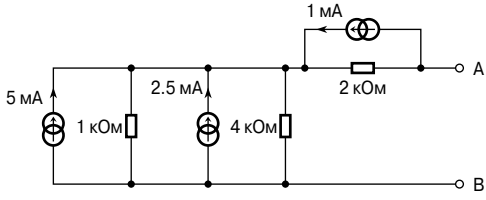

Рис. 73.24

Следовательно, цепь на **Рис. 73.23** преобразуется в цепь на **Рис. 73.24**.

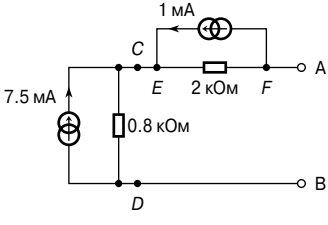

Рис. 73.25

Две полученные эквивалентные цепи, показанные на **Рис. 73.24**, можно объединить, тогда общий ток короткозамкнутой цепи равен (5 + 2.5) = 7.5 мА и общий импеданс z равен $\frac{1 \times 4}{1 + 4}$ = 0.8 кОм. В результате получается цепь, показанная на **Рис. 73.25**.

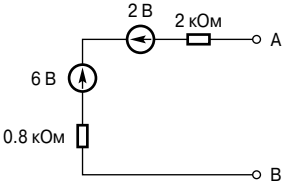

Рис. 73.26

Обе эквивалентные схемы Нортона, показанные на **Рис. 73.25**, можно преобразовать в эквивалентные схемы Тевенина.

Напряжение разомкнутой цепи на CD равно

$$(7.5 \times 10^{-3})(0.8 \times 10^{3}) = 6 \text{ В},$$

а импеданс на CD равен 0.8 кОм.

Напряжение разомкнутой цепи на EF равно

$$(1 \times 10^{-3})(2 \times 10^{3}) = 2 \text{ В},$$

а импеданс «смотрящий в» на EF равен 2 кОм.

Тогда **Рис. 73.25** преобразуется в **Рис. 73.26**.

Объединение двух схем Тевенина даёт ЭДС

$$E = 6 - 2 = \mathbf{4\ В},$$

а импеданс

$$Z = (0.8 + 2) = \mathbf{2.8\ кОм}.$$

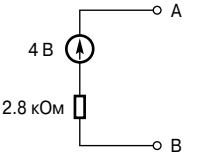

Рис. 73.27

Следовательно, эквивалентная схема Тевенина для выводов АВ на **Рис. 73.23** преобразуется в схему, показанную на **Рис. 73.27**.

Если импеданс, допустим, равен (200 – *j*4 000) Ом и соединён с выводами АВ, то следующий через него ток

$$I = \frac{4}{2\,800 + (200 - j\,4\,000)} = \frac{4}{5\,000\angle{-53.13^\circ}} =$$

$$= 0.80\angle 53.13^\circ \text{ мА},$$

то есть **ток в ёмкостной ветви равен 0.80 мА**.

74. ПРЕОБРАЗОВАНИЯ «ТРЕУГОЛЬНИК—ЗВЕЗДА» И «ЗВЕЗДА—ТРЕУГОЛЬНИК»

Введение

Как было показано в гл. 70 и 72, токи и напряжения в цепях можно определить с помощью законов Кирхгофа, методов контурных токов и узловых потенциалов или принципа суперпозиции. Теоремы Тевенина и Нортона, приведённые в гл. 73, обеспечивают альтернативный метод решения, зачастую значительно уменьшая вычисления. К тому же эти две теоремы особенно удобно использовать в случаях, когда требуется найти ток только в определённой ветви сложной цепи. Для упрощения некоторых видов цепей перед применением теорем можно использовать преобразования «треугольник—звезда» или «звезда—треугольник».

Соединения «треугольник» и «звезда»

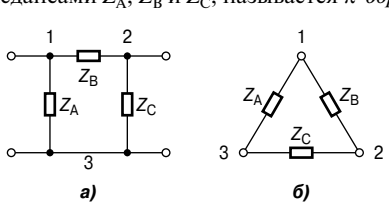

Рис. 74.1

Цепь, показанная на **Рис. 74.1а**, и состоящая из трёх компонентов с импедансами Z_A, Z_B и Z_C, называется π-*образной*.

Эту схему можно изобразить так, как показано на **Рис. 74.1б**, где расположение компонентов называют «*соединение треугольником*» или «*соединение замкнутым контуром*» .

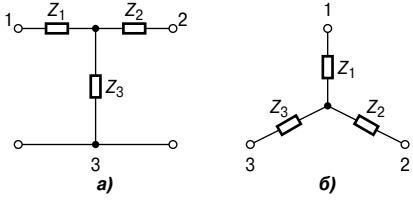

Рис. 74.2

Цепь, показанная на **Рис. 74.2а** и состоящая из трёх компонентов с импедансами Z_1, Z_2 и Z_3, называется *Т-образной*.

Эту схему можно изобразить так, как показано на **Рис. 74.2б**. Такое расположение элементов называют «*соединение звездой*» .

Преобразование «треугольник—звезда»

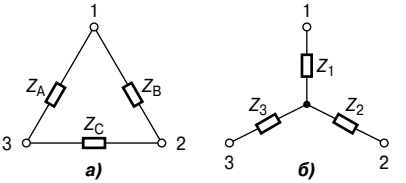

Рис. 74.3

Соединение треугольником, показанное на **Рис. 74.3а**, можно заменить эквивалентным ему соединением звездой (**Рис. 74.3б**), так, что импеданс, измеренный между любой парой выводов (1 — 2, 2 — 3 или 3 — 1), будет одинаковым как при соединении треугольником, так и при соединении звездой.

Преобразованная цепь, соединённая звездой, потребляет столько же энергии и работает с таким же коэффициентом мощности, как и изначальная цепь, соединённая треугольником. Преобразование «треугольник—звезда» можно также назвать «π—*T* преобразованием».

Участки цепи в соединении звездой на **Рис. 74.3б** эквивалентны участкам цепи в соединении треугольником на **Рис. 74.3а**, когда

$$\boxed{Z_1 = \frac{Z_A Z_B}{Z_A + Z_B + Z_C}} \qquad (1)$$

$$\boxed{Z_2 = \frac{Z_B Z_C}{Z_A + Z_B + Z_C}} \qquad (2)$$

$$\boxed{Z_3 = \frac{Z_A Z_C}{Z_A + Z_B + Z_C}} \qquad (3)$$

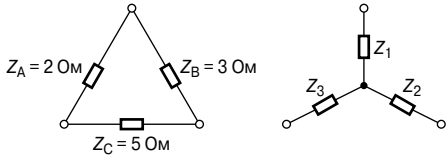

Рис. 74.4

Например, схема, резисторы которой соединены звездой, соответствует резистивной схеме, соединённой треугольником (**Рис. 74.4**), при условии, что

$$Z_1 = \frac{(2)(3)}{2+3+5} = \mathbf{0.6\ Ом},$$

$$Z_2 = \frac{(3)(5)}{2+3+5} = \mathbf{1.5\ Ом},$$

$$Z_3 = \frac{(2)(5)}{2+3+5} = \mathbf{1.0\ Ом}.$$

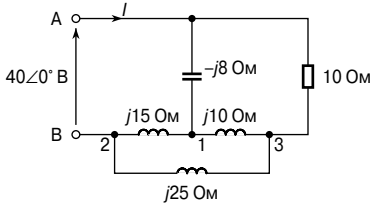

Рис. 74.5

Другой пример. Определим импеданс цепи на **Рис. 74.5** относительно выводов АВ.

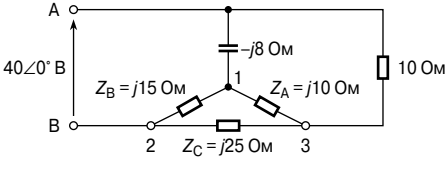

Рис. 74.6

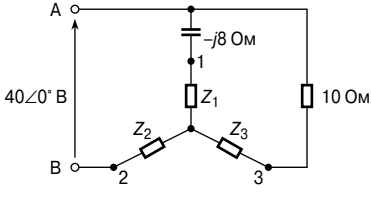

Рис. 74.7

Преобразуя схему на **Рис. 74.5**, получаем **Рис. 74.6**, где более чётко видна часть цепи 1, 2, 3, образующая соединение треугольником. Это соединение можно преобразовать в соединение звездой, как показано на **Рис. 74.7**.

Из уравнения (1)

$$Z_1 = \frac{Z_A Z_B}{Z_A + Z_B + Z_C} = \frac{(j10)(j15)}{j10 + j15 + j25} =$$

$$= \frac{(j10)(j15)}{(j50)} = \boldsymbol{j3}\ \textbf{Ом}.$$

Из уравнения (2)

$$Z_2 = \frac{Z_B Z_C}{Z_A + Z_B + Z_C} = \frac{(j15)(j25)}{(j50)} = \boldsymbol{j7.5}\ \textbf{Ом}.$$

Из уравнения (3)

$$Z_3 = \frac{Z_A Z_C}{Z_A + Z_B + Z_C} = \frac{(j10)(j15)}{(j50)} = \boldsymbol{j5}\ \textbf{Ом}.$$

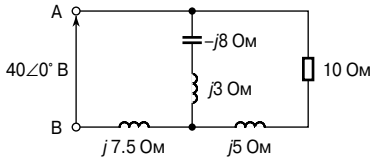

Рис. 74.8

Получившаяся эквивалентная схема показана на **Рис. 74.8**.

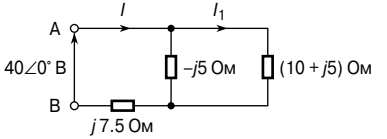

Рис. 74.9

Упрощая её, получаем схему, показанную на **Рис. 74.9**.

Компонент $(10 + j5)$ Ом, соединённый параллельно с компонентом $-j5$ Ом, даёт эквивалентный импеданс

$$\frac{(10 + j5)(-j5)}{(10 + j5 - j5)} = (2.5 - j5)\ \text{Ом}.$$

Тогда общий эквивалентный импеданс цепи на выводах АВ

$$Z_{AB} = (2.5 - j5) + j7.5 = \mathbf{(2.5 - j2.5)\ Ом},$$

или

$$Z_{AB} = \mathbf{3.45\angle 45^\circ\ Ом}.$$

Ток в цепи питания

$$I = \frac{V}{Z_{AB}} = \frac{40\angle 0^\circ}{3.54\angle 45^\circ} = \mathbf{11.3\angle -45^\circ\ A}.$$

Мощность P, допустим, резистора 10 Ом (**Рис. 74.5**) равна $(I_1)^2(10)$, где I_1 (см. **Рис. 74.9**):

$$I_1 = \left(\frac{-j5}{10 + j5 - j5}\right)(11.3\angle -45^\circ) = 5.65\angle -135^\circ\ \text{A}.$$

Тогда мощность $P = (5.65)^2(10) = 319$ Вт.

Преобразование «звезда—треугольник»

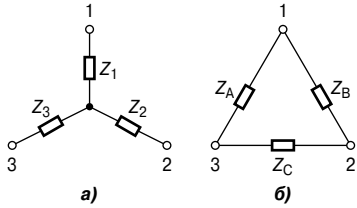

Рис. 74.10

Участок цепи в виде соединения звездой, показанный на **Рис. 74.10а**, можно заменить эквивалентными участками в соединении треугольником (**Рис. 74.10б**). Такое преобразование называют также «T-π преобразование».

Участки цепи в соединении треугольником на **Рис. 74.10б** эквивалентны участкам цепи в соединении звездой на **Рис. 74.10а**, когда

$$\boxed{Z_A = \frac{Z_1Z_2 + Z_2Z_3 + Z_3Z_1}{Z_2}} \qquad (4)$$

$$\boxed{Z_B = \frac{Z_1Z_2 + Z_2Z_3 + Z_3Z_1}{Z_3}} \qquad (5)$$

$$\boxed{Z_C = \frac{Z_1Z_2 + Z_2Z_3 + Z_3Z_1}{Z_1}} \qquad (6)$$

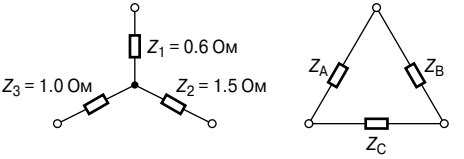

Рис. 74.11

Например, соединение треугольником, эквивалентно резистивной цепи, соединённой треугольником (**Рис. 74.11**), если

$$Z_A = \frac{(0.6)(1.5) + (1.5)(1.0) + (1.0)(0.6)}{1.5} = \frac{3.0}{1.5} = \mathbf{2\ Ом}.$$

$$Z_B = \frac{3.0}{1.5} = \mathbf{3\ Ом}.$$

$$Z_C = \frac{3.0}{0.6} = \mathbf{5\ Ом}.$$

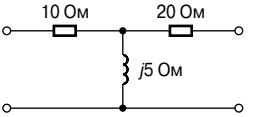

Рис. 74.12

Другой пример. Определим импедансы элементов эквивалентной цепи, соединённых треугольником, если известны импедансы элементов цепи, соединённых звездой, как показано на **Рис. 74.12**.

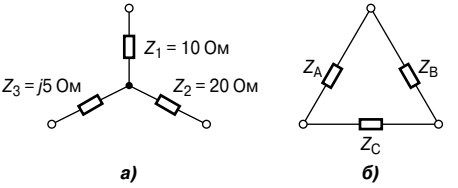

Рис. 74.13

Преобразовав схему на **Рис. 74.12**, получаем схему, показанную на **Рис. 74.13а**. На **Рис. 74.13б** показано эквивалентное соединение треугольником, состоящее из импедансов Z_A, Z_B и Z_C.

Из уравнения (4) получаем:

$$Z_{\text{A}} = \frac{Z_1 Z_2 + Z_2 Z_3 + Z_3 Z_1}{Z_2} =$$

$$= \frac{(10)(20) + (20)(j5) + (j5)(10)}{20} =$$

$$= \frac{200 + j150}{20} =$$

$$= \mathbf{(10 + \mathit{j}7.5)\ Ом}.$$

Из уравнения (5) получаем:

$$Z_{\text{B}} = \frac{(200 + j150)}{Z_3} = \frac{(200 + j150)}{j5} =$$

$$= \frac{-j5(200 + j150)}{25} = (\mathbf{30 - \mathit{j}40})\ \mathbf{Ом}.$$

Из уравнения (6) получаем:

$$Z_{\text{C}} = \frac{(200 + j150)}{Z_1} = \frac{(200 + j150)}{10} = (\mathbf{20 + \mathit{j}15})\ \mathbf{Ом}.$$

75. ТЕОРЕМЫ О МАКСИМУМЕ ОТДАВАЕМОЙ МОЩНОСТИ И СОГЛАСОВАНИЕ ИМПЕДАНСОВ

Теоремы о максимуме отдаваемой мощности

Цепь, содержащую линейные импедансы и один или несколько источников напряжения или тока, можно упростить по теореме Тевенина, как это показано в гл. 73. Когда к выводам этой эквивалентной цепи подсоединена нагрузка, от источника к нагрузке передаётся мощность.

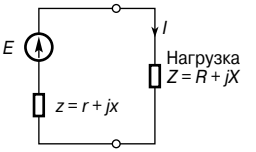

Рис. 75.1

Эквивалентная цепь Тевенина с импедансом источника $z = (r + jx)$ Ом и комплексной нагрузкой $Z = (R + jX)$ Ом показана на **Рис. 75.1**.

Максимум мощности, отдаваемой источником нагрузке, зависит от перечисленных ниже четырёх условий.

- **Во-первых**, если нагрузка чисто резистивная (то есть $X = 0$) и корректируемая, то максимум передаваемой мощности достигается при выполнении условия

$$\boxed{R = |z| = \sqrt{r^2 + R^2}} \qquad (1)$$

- **Во-вторых**, если нагрузка и импеданс источника чисто резистивные (то есть $X = x = 0$), максимум отдаваемой мощности достигается при выполнении условия

$$R = r \qquad (2)$$

(На самом деле это условие постоянного тока, о котором рассказывалось в гл. 53.)

- **В-третьих**, если сопротивление нагрузки R и её реактивная составляющая X регулируются независимо, то максимум отдаваемой мощности достигается при

$$X = -x \quad \text{и} \quad R = r. \qquad (3)$$

- **В-четвёртых**, если сопротивление нагрузки R регулируется при фиксируемом реактивном сопротивлении X, то максимум отдаваемой мощности достигается при

$$\boxed{R = \sqrt{[r^2 + (x + X)^2]}} \qquad (4)$$

Теоремы о максимуме отдаваемой мощности имеют первостепенную значимость, когда источник энергии невелик, например выход телефонной системы.

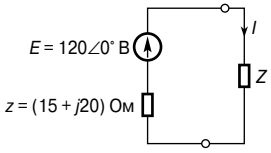

Рис. 75.2

Например, определим максимум мощности, отдаваемой источником в нагрузку в цепи, показанной на **Рис. 75.2**, и величину сопротивления нагрузки, при которой достигается этот максимум. Импеданс нагрузки Z представляет собой чисто резистивное сопротивление.

Из условия (1) следует, что максимум отдаваемой мощности может быть достигнут, когда $R = |z|$, то есть когда

$$R = |15 + j20| = \sqrt{15^2 + 20^2} = \mathbf{25\ Ом}.$$

Ток I, текущий в нагрузке, равен

$$I = \frac{E}{Z_\text{Т}},$$

где общий импеданс цепи

$$Z_\text{Т} = z + R = 15 + j20 + 25 = (40 + j20)\ \text{Ом},$$

или

$$44.72\angle 26.57^\circ\ \text{Ом}.$$

Значит,

$$I = \frac{120\angle 0^\circ}{44.72\angle 26.57^\circ} = 2.683\angle -26.57^\circ\ \text{А}.$$

Следовательно, максимальная подаваемая мощность

$$P = I^2R = (2.683)^2(25) = \mathbf{180\ Вт}.$$

Другой пример. Импеданс нагрузки Z на **Рис. 75.2** состоит из переменного сопротивления R и переменного реактивного сопротивления X. Определим значение Z, при котором отдаваемая мощность будет максимальной.

Из условия (3) отдаваемая источником мощность достигает максимума, когда $X = -x$ и $R = r$.

Следовательно, если

$$z = (r + jx) = (15 + j20) \text{ Ом},$$

то

$$Z = (15 - j20) \text{ Ом},$$

или

$$\mathbf{25\angle{-53.13}^\circ \text{ Ом}}.$$

Общий импеданс цепи при максимуме отдаваемой мощности

$$Z_\text{Т} = z + Z,$$

то есть

$$Z = (15 + j20) + (15 - j20) = 30 \text{ Ом}.$$

Значит, ток в нагрузке

$$I = \frac{E}{Z_\text{Т}} = \frac{120\angle 0^\circ}{30} = 4\angle 0^\circ \text{ А}$$

и максимум мощности, отдаваемой в нагрузку,

$$P = I^2R = (4)^2(15) = \mathbf{240 \text{ Вт}}.$$

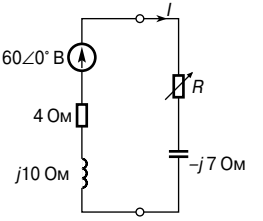

Рис. 75.3

Ещё один пример. В цепи, показанной на **Рис. 75.3**, нагрузка состоит из фиксированного ёмкостного реактивного сопротивления 7 Ом и переменного сопротивления R.

Определим значение сопротивления R, при котором мощность, отдаваемая в нагрузку, максимальна.

Из условия (4) максимум отдаваемой мощности достигается, когда

$$R = \sqrt{r^2 + (x + X)^2} = \sqrt{4^2 + (10 - 7)^2} =$$

$$= \sqrt{4^2 + 3^2} = \mathbf{5 \text{ Ом}}.$$

Ток

$$I = \frac{60\angle 0^\circ}{(4+j10)+(5-j7)} = \frac{60\angle 0^\circ}{(9+j3)} = \frac{60\angle 0^\circ}{9.487\angle 18.43^\circ} =$$

$$= 6.324\angle -18.43^\circ \text{ A}.$$

Значит, максимум отдаваемой мощности

$$P = I^2R = (6.324)2(5) = \mathbf{200\ Вт}.$$

Согласование импедансов

Из предыдущего раздела ясно, что, когда от источника требуется получить максимально возможную мощность, хорошо, если составляющие цепи могут быть откорректированы так, чтобы получить равенство импедансов. Эту корректировку называют *согласованием импедансов*, и это важно учитывать в электронных приборах и средствах связи, которые обычно имеют небольшую мощность. К примерам, где важно это согласование, относятся соединение антенны с передатчиком или приёмником или соединение громкоговорителя и усилителя.

Мощность, потребляемая от сети, считается бесконечно большой по сравнению со спросом на неё, и при таких обстоятельствах необходимо рассмотреть условия, необходимые для достижения максимума отдаваемой мощности. В случае линий передач (см. гл. 83), линии «согласуются» идеально, то есть заканчиваются в их характеристическом импедансе.

У таких электротехнических изделий, как генераторы постоянного тока, двигатели или аккумуляторы, внутренний импеданс, как правило, очень мал, и при попытке сделать импеданс нагрузки таким же маленьким, как внутренний импеданс источника, происходит перегрузка источника.

Метод достижения максимума отдаваемой мощности между источником и нагрузкой сводится к корректировке величины импеданса нагрузки так, чтобы он согласовывался с импедансом источника, а это может быть выполнено с помощью «*согласующего трансформатора*» .

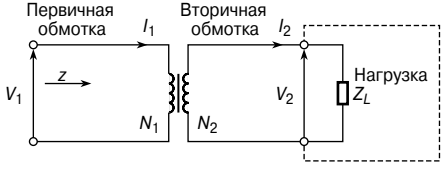

Рис. 75.4

На **Рис. 75.4** представлен трансформатор, питающий нагрузку Z_L.

Небольшие трансформаторы, применяемые в маломощных цепях, обычно считаются идеальными (то есть потерями пренебрегают), например,

$$\frac{V_1}{V_2} = \frac{N_1}{N_2} = \frac{I_2}{I_1}.$$

На **Рис. 75.4** изображена электрическая схема, импеданс входа первичной обмотки которой $|z|$ равен

$$|z| = \frac{V_1}{I_1} = \frac{\left(\frac{N_1}{N_2}\right)V_2}{\left(\frac{N_2}{N_1}\right)I_2} = \left(\frac{N_1}{N_2}\right)^2\frac{V_2}{I_2}.$$

Так как импеданс нагрузки

$$|Z_L| = \frac{V_2}{I_2},$$

то

$$\boxed{|z| = \left(\frac{N_1}{N_2}\right)^2|Z_L|} \qquad (1)$$

Если входной импеданс и импеданс нагрузки на **Рис. 75.4** чисто резистивные (предположим, r и R_L соответственно), то уравнение (1) принимает вид

$$\boxed{r = \left(\frac{N_1}{N_2}\right)^2 R_L} \qquad (2)$$

(Этот случай рассматривается в гл. 60.)

Следовательно, изменяя значение коэффициента трансформации, эквивалентный входной импеданс трансформатора может согласовываться с импедансом источника для достижения максимума отдаваемой мощности.

Например, определим коэффициент трансформации идеального трансформатора, необходимого для согласования генератора и нагрузки $(40 + j19)$ Ом с целью получения максимума отдаваемой мощности, если выходной импеданс генератора $(450 + j60)$ Ом.

Пусть выходной импеданс генератора — z, где $z = (450 + j60)$ Ом, или $453.98\angle 7.59$ Ом, а импеданс нагрузки — Z_L, где $Z_L = (40 + j19)$ Ом, или $44.28\angle 25.41°$Ом.

Из схемы, показанной на **Рис. 70.4**, и уравнения (1) имеем

$$|z| = \left(\frac{N_1}{N_2}\right)^2|Z_L|,$$

откуда коэффициент трансформации

$$\left(\frac{N_1}{N_2}\right) = \sqrt{\frac{|z|}{|Z_L|}} = \sqrt{\frac{453.98}{44.28}} = \sqrt{(10.25)}$$

$$= \mathbf{3.20.}$$

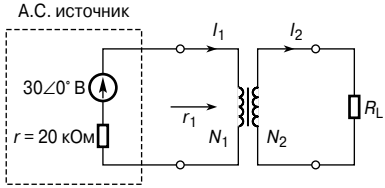

Рис. 75.5

Другой пример. Пусть источник переменного тока 30∠0° В и внутреннее сопротивление 20 кОм согласуются с нагрузкой с помощью идеального трансформатора 20 : 1. Принципиальная схема этой цепи показана на **Рис. 75.5**.

Определим сопротивление нагрузки при максимуме отдаваемой мощности.

Для получения максимума отдаваемой мощности сопротивление r_1 должно быть равно 20 кОм. Из уравнения (2)

$$r_1 = \left(\frac{N_1}{N_2}\right)^2 R_L,$$

откуда сопротивление нагрузки

$$R_L = r_1\left(\frac{N_2}{N_1}\right)^2 = (20\,000)\left(\frac{1}{20}\right)^2 = \mathbf{50\ Ом}.$$

Теперь найдём мощность, передаваемую в нагрузку.

Общее внутреннее сопротивление, когда источник соединён с согласующим трансформатором, равно $(r + r_1)$, то есть

$$20\ \text{кОм} + 20\ \text{кОм} = 40\ \text{кОм}.$$

Ток в цепи первичной обмотки

$$I_1 = \frac{V}{40\,000} = \frac{30}{40\,000} = 0.75\ \text{мА}.$$

Известно, что

$$\frac{N_1}{N_2} = \frac{I_2}{I_1},$$

откуда

$$I_2 = I_1\left(\frac{N_1}{N_2}\right) = (0.75 \times 10^{-3})\left(\frac{20}{1}\right) =$$

$$= 15 \text{ мА}.$$

Тогда мощность нагрузки R_L

$$\boldsymbol{P} = I_2^2 R_L = (15 \times 10^{-3})(50) = \mathbf{0.01125\ Вт}, \text{ или } \mathbf{11.25\ мВт}.$$

76. ПЕРИОДИЧЕСКИЕ СИГНАЛЫ СЛОЖНОЙ ФОРМЫ

Введение

В предыдущих главах предполагалось, что источники электроэнергии генерируют сигналы синусоидальной формы. В электротехнике такая форма переменной величины встречается повсеместно. Однако зачастую генерируемые сигналы имеют форму, далёкую от синусоидальной. Например, существуют генераторы пилообразного напряжения, а мультивибраторы могут генерировать сигналы прямоугольной формы. Колебания, имеющие несинусоидальную форму, называют *периодическими сигналами сложной формы* или *сигналами сложной формы*. Такие сигналы можно представить, составив сумму ряда синусоидальных волн с различными взаимосвязанными циклами (то есть суммой синусоидальных сигналов с разными, но взаимосвязанными частотами можно заменить любой сложный периодический сигнал).

Говорят, что функция $f(t)$ *периодическая*, если $f(t + T) = f(t)$ для всех значений t, где T — интервал между двумя последовательными повторениями, называемый *периодом функции*. Синусоидальные колебания, период которых равен $\frac{2\pi}{\omega}$, — это знакомый всем пример периодической функции.

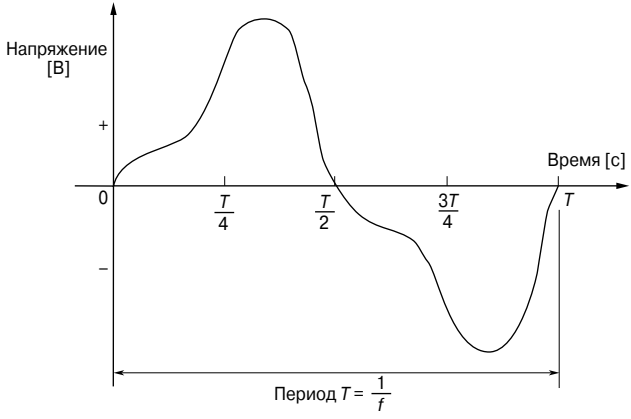

Рис. 76.1

Типичные сложные колебания периодического напряжения, показанные на **Рис. 76.1**, имеют период T секунд и частоту f герц.

Такой сложный сигнал может быть выражен в виде суммы некоторого числа синусоидальных колебаний, а каждая синусоидальная волна может иметь отличную от остальных частоту, амплитуду и фазу.

Первоначальная компонента основной синусоидальной волны имеет частоту f, равную частоте сложного колебания. Эта частота называется *основной*, или *первой, гармоникой*. Компоненты других синусоидальных волн, называемых *гармониками*, — это частоты с целочисленными множителями частоты f. Таким образом, вторая гармоника имеет частоту $2f$, третья — частоту $3f$ и т. д.

Следовательно, если основная частота (то есть частота источника питания) сложного колебания равна 50 Гц, то третья гармоника равна 150 Гц, четвёртая — 200 Гц и т. д.

Основное уравнение периодических сигналов сложной формы

Мгновенное значение напряжения сложной формы, действующего в линейной цепи, можно представить *основным уравнением*:

$$\upsilon = V_{1m}\sin(\omega t + \psi_1) + V_{2m}\sin(2\omega t + \psi_2) + \ldots$$
$$\ldots + V_{nm}\sin(n\omega t + \psi_n) \text{ вольт.} \qquad (1)$$

Здесь $V_{1m}\sin(\omega t + \psi_1)$ характеризует основную гармонику, в которой V_{1m} — это максимальное, или пиковое, значение, частота $f = \dfrac{\omega}{2\pi}$, а ψ_1 — фазовый угол относительно времени $t = 0$.

Аналогично $V_{2m}\sin(2\omega t + \psi_2)$ характеризует вторую гармонику, а $V_{nm}\sin(n\omega t + \psi_n)$ характеризует n-ю гармоническую компоненту, где V_{nm} — пиковое значение, частота равна $\dfrac{n\omega}{2\pi}(= nf)$, а ψ_n — фазовый угол.

Таким же образом мгновенное значение тока i сложной формы можно представить с помощью общего уравнения:

$$i = I_{1m}\sin(\omega t + \theta_1) + I_{2m}\sin(2\omega t + \theta_2) + \ldots$$
$$\ldots + I_{nm}\sin(n\omega t + \theta_n) \text{ ампер.} \qquad (2)$$

Уравнения (1) и (2) относятся к напряжению и току линейной цепи. Фазовый угол между основным напряжением и током $\varphi_1 = (\psi_1 - \theta_1)$, фазовый угол между второй гармоникой напряжения и тока $\varphi_2 = (\psi_2 - \theta_2)$ и т. д.

Часто бывает так, что в сигналах сложной формы присутствуют не все гармонические компоненты. Иногда имеются только основная гармоника и гармоники нечётного порядка, в других случаях есть только основная и гармоники чётного порядка.

Гармонический синтез

Гармонический анализ — это процесс разложения сложного периодического сигнала на ряд синусоидальных компонент в возрастающем порядке по частоте. Многие встречающиеся на практике сигналы можно представить с помощью математических выражений, схожих с теми, что даны в уравнениях (1) и (2), а значение их гармонических компонент вместе с их фазой можно подсчитать с помощью *ряда Фурье* (см. «Инженерная математика. Карманный справочник», Изд. дом «Додэка-XXI», 2007.). *Численные методы* используют для анализа сигналов, которые не имеют простых математических выражений. Численный метод гармонического анализа рассмотрен в гл. 77. В лаборатории анализ сигналов можно выполнить с помощью *анализатора формы сигнала*, производящего непосредственное считывание гармоник, присутствующих в сложном сигнале.

С помощью сложения мгновенных значений основной и возрастающих гармоник сложного сигнала для заданных моментов времени можно постепенно выстроить его форму.

Эта графическая процедура называется *гармоническим синтезом* (термин «синтез» означает «совмещение частей или элементов, позволяющее получить сложное единое целое»).

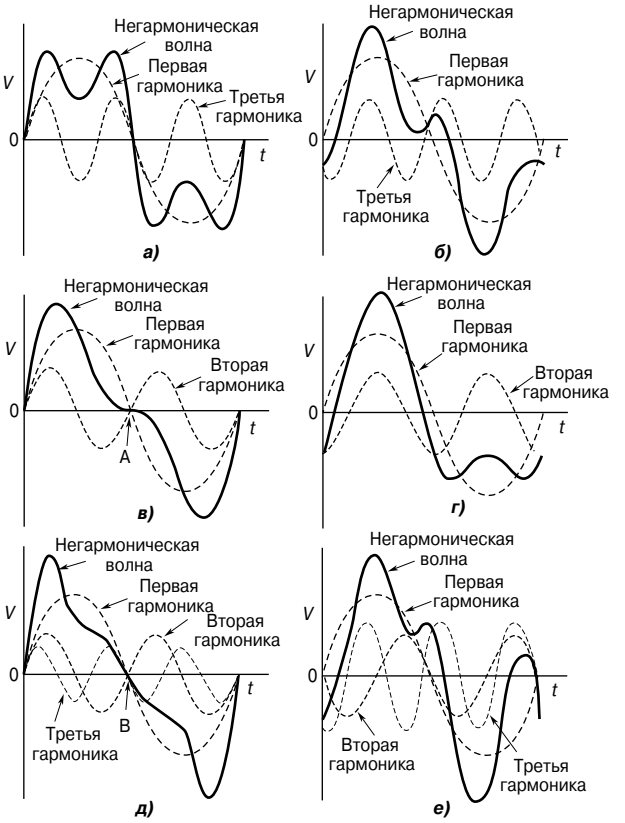

Рис. 76.2

- На **Рис. 76.2а** показано сложное колебание, состоящее из суммы основной (первой) гармоники и третьей гармоники, чья амплитуда составляет примерно половину от амплитуды основной, при этом оба колебания находятся в одной фазе. Если добавить дальнейшие нечётные гармоники подходящих амплитуд, получится хорошее приближение (аппроксимация) к сигналу в форме квадрата. На **Рис. 76.2б** показана третья гармоника с изначальным смещением фазы относительно основной гармоники.

  Положительные и отрицательные полуциклы каждого сложного колебания на **Рис. 76.2а** и **Рис. 76.2б** идентичны по форме, и это является свойством колебаний, состоящих из основной и только нечётных гармоник.

- На **Рис. 76.2в** показано сложное колебание, состоящее из суммы основной и второй гармоник. Амплитуда последней составляет половину амплитуды основной, причём колебания изначально находятся в одной фазе друг с другом. Если дальше добавить чётные гармоники подходящих амплитуд, получится хорошее приближение к сигналу в виде последовательности треугольных импульсов. Если перевернуть изображение на **Рис. 76.2в** относительно горизонтальной оси, то можно увидеть, что отрицательный цикл является зеркальным отражением положительного цикла относительно точки А. На **Рис. 76.2г** показана вторая гармоника с начальным сдвигом фазы относительно основной гармоники, и положительные и отрицательные полуциклы не симметричны и в этом случае.

- На **Рис. 76.2д** показано сложное колебание, состоящее из суммы основной, второй и третьей гармоник, и каждое колебание изначально находится в фазе. Если изображение перевернуть относительно горизонтальной оси, то получается отрицательный полуцикл как зеркальное отражение положительного полуцикла относительно точки В. На **Рис. 76.2е** показано сложное колебание, состоящее из суммы основной, второй и третьей гармоник с начальным фазовым сдвигом. Видно, что положительные и отрицательные полуциклы не одинаковы.

Отмеченные свойства, относящиеся к **Рис. 76.2а...Рис. 76.2е** дают возможность распознать гармоники, присутствующие в сложном сигнале, отражаемом на экране электронного осциллографа.

Действующее и среднее значения величин и коэффициент формы сложного сигнала

Действующее значение величин

Колебания тока сложной формы, представленного рядом Фурье, имеют вид:

$$i = I_0 + I_{1m}\sin(\omega t + \theta_1) + I_{2m}\sin(2\omega t + \theta_2) + \ldots + I_{nm}\sin(n\omega t + \theta_n)\ \text{A},$$

где I_0 — постоянная составляющая гармонического ряда i.

Действующее значение тока I определяется выражением

$$\boxed{I = \sqrt{\left(I_0^2 + \frac{I_{1m}^2 + I_{2m}^2 + \ldots + I_{1nm}^2}{2}\right)}}$$

Аналогично для напряжения сложной формы, представленного в виде

$$\upsilon = V_0 + V_{1m}\sin(\omega t + \psi_1) + V_{2m}\sin(2\omega t + \psi_2) + \ldots + V_{nm}\sin(n\omega t + \psi_n)\ \text{B},$$

где I_0 — постоянная составляющая гармонического ряда υ.

Действующее значение напряжения V определяется выражением

$$\boxed{V = \sqrt{\left(V_0^2 + \frac{V_{1m}^2 + V_{2m}^2 + \ldots + V_{1nm}^2}{2}\right)}}$$

Действующие значения величин I и V называют также *среднеквадратическими*.

Например, если форма кривой тока представлена в виде

$$i = 25 + 80\sin\omega t + 30\sin\left(3\omega t + \frac{\pi}{6}\right) + 10\sin\left(5\omega t + \frac{\pi}{3}\right)\ \text{мА},$$

тогда действующее значение тока

$$I = \sqrt{\left(25^2 + \frac{80^2 + 30^2 + 10^2}{2}\right)} = \mathbf{65.8\ мА}.$$

Среднее значение

Среднее значение комплексной величины, у которой отрицательный полуцикл симметричен положительному полуциклу, для тока определяется выражением

$$\boxed{I_{\text{av}} = \frac{1}{\pi}\int_0^{\pi} i\,d(\omega t)}$$

для напряжения

$$\boxed{V_{\text{av}} = \frac{1}{\pi}\int_0^{\pi} v\,d(\omega t)}$$

Каждое соотношение соответствует одному полуциклу.

В отличие от действующих значений на средние значения влияют относительные фазовые углы составляющих гармоник.

Например, для приведённого в предыдущем примере тока

$$I_{\text{av}} = \frac{1}{\pi}\int_0^{\pi}\left(25 + 80\sin\omega t + 30\sin\left(3\omega t + \frac{\pi}{6}\right) + 10\sin\left(5\omega t + \frac{\pi}{3}\right)\right)d(\omega t) =$$

$$= \frac{1}{\pi}\left[25\omega t - 80\cos\omega t - \frac{30}{3}\cos\left(3\omega t + \frac{\pi}{6}\right) - \frac{10}{5}\cos\left(5\omega t + \frac{\pi}{3}\right)\right]_0^{\pi} =$$

$$= \frac{1}{\pi}\left\{25\pi - 80\cos\pi - 10\cos\left(3\omega t + \frac{\pi}{6}\right) - 2\cos\left(5\omega t + \frac{\pi}{3}\right) - \right.$$

$$\left. - \left[0 - 80\cos 0 - 10\cos\frac{\pi}{6} - 2\cos\frac{\pi}{3}\right]\right\} =$$

$$= \frac{1}{\pi}[(78.54 + 80 + 8.66 + 1.00) - (0 - 80 - 8.66 - 1.00)] =$$

$$= \mathbf{82.1\ мА}.$$

Коэффициент формы

Коэффициент формы периодического сложного сигнала, у которого отрицательный полуцикл по форме совпадает с его положительным полуциклом, определяется соотношением

$$\boxed{\text{коэффициент формы} = \frac{\text{действующее значение}}{\text{среднее значение}}}$$

где среднее значение приходится на полуцикл.

Смещение фазы гармоник может существенно изменять коэффициент формы сложного сигнала.

Для данного выше тока

$$\textbf{коэффициент формы} = \frac{65.8}{82.1} = \mathbf{0.80}\,.$$

Мощность периодического сложного сигнала

Средняя мощность сигнала в одном цикле основной гармоники задаётся выражением

$$P = V_0 I_0 + V_1 I_1 \cos\varphi t_1 + V_2 I_2 \cos\varphi t_2 + \ldots + V_n I_n \cos\varphi t_n\,,$$

где $V_1, V_2, \ldots, V_n$ — действующие значения (rms) напряжений первой (основной), второй и последующих гармоник;

$I_1, I_2, \ldots, I_n$ — действующие значения (rms) токов первой (основной), второй и последующих гармоник;

$\varphi_1, \varphi_2, \ldots, \varphi_n$ — разность фаз между током и напряжением первой (основной), второй и последующих. гармоник.

Если R — эквивалентное последовательное сопротивление цепи, то общая мощность

$$P = I^2 R,$$

где I — действующее значение тока.

Например, если напряжение, заданное выражением

$$\upsilon = 25 + 100 \sin \omega t + 40 \sin\left(3\omega t + \frac{\pi}{6}\right) + 20 \sin\left(5\omega t + \frac{\pi}{12}\right) \text{ В},$$

подано в цепь и результирующий ток равен

$$i = 5 + 14.14 \sin(\omega t - 0.785) + 2.53 \sin(3\omega t + 0.726) + \\ + 0.784 \sin(5\omega t - 1.112) \text{ А},$$

то средняя мощность цепи

$$P = (25)(5) + \left(\frac{100}{\sqrt{2}}\right)\left(\frac{14.14}{\sqrt{2}}\right)\cos(0 - 0.785) + \\ + \left(\frac{40}{\sqrt{2}}\right)\left(\frac{2.53}{\sqrt{2}}\right)\cos\left(\frac{\pi}{6} - 0.726\right) + \\ + \left(\frac{20}{\sqrt{2}}\right)\left(\frac{0.784}{\sqrt{2}}\right)\cos\left(\frac{\pi}{12} - 1.112\right) = \\ = 125 + 500.12 + 15.97 + 1.53 = \mathbf{642.6\ Вт}.$$

Коэффициент мощности

Когда периодический сигнал имеет не синусоидальную форму (то есть его можно разложить на гармоники), полный коэффициент мощности цепи определяют выражением

$$\text{Полный коэффициент мощности} = \\ = \frac{\text{суммарная поступающая мощность}}{\left(\begin{array}{c}\text{суммарное} \\ \text{среднеквадратическое} \\ \text{напряжение}\end{array} \times \begin{array}{c}\text{суммарный} \\ \text{среднеквадратический} \\ \text{ток}\end{array}\right)} =$$

$$= \frac{\text{суммарная мощность (ватты)}}{\text{вольт-амперы}},$$

то есть

$$\boxed{\text{коэффициент мощности} = \frac{V_1 I_1 \cos\varphi_1 + V_2 I_2 \cos\varphi_2 + \ldots}{VI}}$$

При синусоидальном колебании

$$\text{коэффициент мощности} = \frac{\text{мощность}}{\text{вольт-амперы}} = \frac{VI\cos\varphi}{VI} = \cos\varphi .$$

Следовательно, коэффициент мощности зависит от значения фазового угла φ, отстаёт от индуктивной цепи и опережает ёмкостную цепь. Однако при сложном сигнале коэффициент мощности не будет равен cosφ. В уравнении для вычисления мощности есть фазовые углы в n-м количестве, φ_1, φ_2,..., φ_n, и все они могут быть разными. Это происходит потому, что при наличии гармоник нельзя сказать наверняка, будет ли коэффициент мощности отставать или опережать.

Например, для данного выше напряжения и тока

$$I = \sqrt{\left(5^2 + \frac{14.14^2 + 2.53^2 + 0.784^2}{2}\right)} = 11.33 \text{ А},$$

а

$$V = \sqrt{\left(25^2 + \frac{100^2 + 40^2 + 20^2}{2}\right)} = 81.39 \text{ В},$$

следовательно,

$$\text{полный коэффициент мощности} = \frac{642.6}{(81.39)(11.33)} = \mathbf{0.697} .$$

Гармоники в однофазной цепи

Когда напряжение переменного тока, имеющее сложную форму (то есть сигнал содержит гармоники), подаётся в однофазную цепь, содержащую сопротивление, индуктивность и/или ёмкость (то есть элементы линейной цепи), то результирующий ток также будет иметь сложную форму.

Пусть напряжение представлено в виде

$$\upsilon = V_{1m} \sin\omega t + V_{2m} \sin 2\omega t + V_{3m} \sin 3\omega t + \ldots$$

«Чистое» сопротивление

Импеданс чистого сопротивления R не зависит от частоты, а ток и напряжение находятся в одной фазе для каждой гармоники. Значит, общее выражение для тока примет вид

$$\boxed{i = \frac{\upsilon}{R} = \frac{V_{1m}}{R}\sin\omega t + \frac{V_{2m}}{R}\sin 2\omega t + \frac{V_{3m}}{R}\sin 3\omega t + \ldots} \qquad (1)$$

Процентное соотношение гармоник в уравнении тока такое же, как в уравнении напряжения. Например, в процентах содержание второй гармоники в уравнении (1)

$$\frac{\frac{V_{2m}}{R}}{\frac{V_{1m}}{R}} \times 100\%,$$

то есть

$$\frac{V_{2m}}{V_{1m}} \times 100\%,$$

такое же, как в уравнении для напряжения. Следовательно, колебания тока и напряжения по форме одинаковы.

«Чистая» индуктивность

Импеданс чистой индуктивности L, то есть индуктивное реактивное сопротивление $X_L(= 2\pi fL)$, изменяется в зависимости от частоты гармоники.

Для выражения каждой из гармоник ток отстаёт от напряжения на 90°, или $\frac{\pi}{2}$ рад.

Так как для n-й гармоники реактивное сопротивление равно $n\omega L$, то

$$\boxed{\begin{aligned} i = \frac{\upsilon}{X_L} = \frac{V_{1m}}{\omega L}\sin\left(\omega t - \frac{\pi}{2}\right) + \frac{V_{2m}}{2\omega L}\sin\left(2\omega t - \frac{\pi}{2}\right) + \\ + \frac{V_{3m}}{3\omega L}\sin\left(3\omega t - \frac{\pi}{2}\right) + \ldots \end{aligned}} \qquad (2)$$

Уравнение (2) показывает, что, скажем, для n-й гармоники процентное содержание гармоник в уравнении тока равно всего лишь $\frac{1}{n}$ соответствующего содержания гармоник в уравнении напряжения.

Если уравнение тока содержит компоненту постоянного тока, тогда падение напряжения постоянного тока на «чистой» индуктивности равно нулю.

«Чистая» ёмкость

Импеданс «чистой» ёмкости C, то есть ёмкостное реактивное сопротивление $X_C\left(= \dfrac{1}{2\pi fC}\right)$, изменяется в зависимости от частоты гармоники, когда к нему приложено напряжение.

Также для выражения каждой из гармоники ток опережает напряжение на 90°, или $\dfrac{\pi}{2}$ рад. Так как для n-й гармоники реактивное сопротивление равно $\dfrac{1}{n\omega C}$, то ток

$$i = \frac{\upsilon}{X_C} = \frac{V_{1m}}{\dfrac{1}{\omega C}}\sin\left(\omega t + \frac{\pi}{2}\right) + \frac{V_{2m}}{\dfrac{1}{2\omega C}}\sin 2\omega t + \frac{\pi}{2} + \\ + \frac{V_{3m}}{\dfrac{1}{3\omega C}}\sin\left(3\omega t + \frac{\pi}{2}\right) + \ldots$$

то есть

$$\boxed{i = V_{1m}(\omega C)\sin\left(\omega t + \frac{\pi}{2}\right) + V_{2m}(2\omega C)\sin\left(2\omega t + \frac{\pi}{2}\right) + \\ + V_{3m}(3\omega C)\sin\left(3\omega t + \frac{\pi}{2}\right) + \ldots} \qquad (3)$$

Уравнение (3) показывает, что процентное содержание гармоники в уравнении тока для n-й гармоники в n раз больше, чем для соответствующей гармоники в уравнении напряжения.

Например, периодически изменяющееся напряжение сложной формы, основная частота которого 1 кГц, представлено в виде

$$\upsilon = 100\sin\omega t + 30\sin\left(3\omega t + \frac{\pi}{3}\right) + 10\sin\left(5\omega t - \frac{\pi}{6}\right) \text{ В.}$$

Это напряжение подаётся в цепь, содержащую:
а) «чистое» сопротивление 40 Ом,
б) «чистую» индуктивность 7.96 мГн,
в) «чистую» ёмкость 25 мкФ.
Определим ток в цепи для каждого представленного случая.
а) В соответствии с уравнением (1) ток в цепи

$$i = \frac{\upsilon}{R} = \frac{100}{40}\sin\omega t + \frac{30}{40}\sin\left(3\omega t + \frac{\pi}{3}\right) + \frac{10}{40}\sin\left(5\omega t - \frac{\pi}{6}\right),$$

то есть

$$\boldsymbol{i = 2.5\sin\omega t + 0.75\sin\left(3\omega t + \frac{\pi}{3}\right) + 0.25\sin\left(5\omega t - \frac{\pi}{6}\right)\ \text{A}.}$$

б) На основной частоте индуктивное сопротивление

$$\omega L = 2\pi(1\,000)(7.96 \times 10^{-3}) = 50\ \text{Ом}.$$

В соответствии с уравнением (2) ток в цепи

$$i = \frac{100}{50}\sin\left(\omega t - \frac{\pi}{2}\right) + \frac{30}{3 \times 50}\sin\left(3\omega t + \frac{\pi}{3} - \frac{\pi}{2}\right) + \\ + \frac{10}{5 \times 50}\sin\left(5\omega t - \frac{\pi}{6} - \frac{\pi}{2}\right),$$

то есть

$$\boldsymbol{i = 2\sin\left(\omega t - \frac{\pi}{2}\right) + 0.20\sin\left(3\omega t - \frac{\pi}{6}\right) + 0.04\sin\left(5\omega t - \frac{2\pi}{3}\right)\ \text{A}.}$$

в) На основной частоте ёмкостное сопротивление

$$\omega C = 2\pi(1\,000)(25 \times 10^{-6}) = 0.157\ \text{Ом}.$$

В соответствии с уравнением (3) ток в цепи

$$i = 100(0.157)\sin\left(\omega t + \frac{\pi}{2}\right) + 30(3 \times 0.157)\sin\left(3\omega t + \frac{\pi}{3} + \frac{\pi}{2}\right) + \\ + 10(5 \times 0.157)\sin\left(5\omega t - \frac{\pi}{6} + \frac{\pi}{2}\right),$$

то есть

$$\boldsymbol{i = 15.70\sin\left(\omega t + \frac{\pi}{2}\right) + 14.13\sin\left(3\omega t + \frac{5\pi}{6}\right) + 7.85\sin\left(5\omega t + \frac{\pi}{3}\right)\ \text{A}.}$$

Другой пример. ЭДС представлена в виде

$$e = 50 + 200\sin\omega t + 40\sin\left(2\omega t - \frac{\pi}{2}\right) + 5\sin\left(4\omega t + \frac{\pi}{4}\right)\ \text{В},$$

где основная частота равна 50 Гц.

ЭДС подаётся в цепь, содержащую конденсатор 100 мкФ, последовательно соединённый с резистором 50 Ом. Выражение для тока найдём, определяя его составляющие.

Постоянная составляющая

В цепи постоянного тока через конденсатор ток вообще течь не будет, поэтому колебание тока не содержит компоненты постоянного тока, хотя она присутствует в уравнении ЭДС. Значит, $i_0 = 0$.

Основная гармоника

Ёмкостное реактивное сопротивление

$$X_{C_1} = \frac{1}{2\pi fC} = \frac{1}{2\pi(50)(100 \times 10^{-6})} = 31.83 \text{ Ом.}$$

Импеданс $Z_1 = (50 - j31.83)$ Ом $= 59.27\angle{-32.48°}$ Ом.

$$I_{1m} = \frac{V_{1m}}{Z_1} = \frac{200\angle 0°}{59.27\angle{-32.48°}} = 3.374\angle 32.48° \text{A} = 3.374\angle 0.567 \text{A}.$$

Следовательно, основной ток

$$i = 3.374 \sin(\omega t + 0.567) \text{ A}.$$

Вторая гармоника

Ёмкостное реактивное сопротивление

$$X_{C_2} = \frac{1}{2(2\pi fC)} = \frac{31.83}{2} = 15.92 \text{ Ом.}$$

Импеданс $Z_2 = (50 - j15.92)$ Ом $= 52.47\angle{-17.66°}$ Ом.

$$I_{2m} = \frac{V_{2m}}{Z_2} = \frac{40\angle{-\frac{\pi}{2}}}{52.47\angle{-17.66°}} = 0.762\angle\left(-\frac{\pi}{2} - (-17.66°)\right) =$$

$$= 0.762\angle{-72.34°} \text{ A}.$$

Следовательно, вторая гармоника тока

$$i_2 = 0.762 \sin(2\omega t - 72.34°) \text{ A} = 0.762 \sin(2\omega t - 1.263) \text{ A}.$$

Четвёртая гармоника

Ёмкостное реактивное сопротивление

$$X_{C_4} = \frac{1}{4} X_{C_1} = \frac{31.83}{4} = 7.958 \text{ Ом.}$$

Импеданс $Z_4 = (50 - j7.958)$ Ом $= 50.53\angle{-9.04°}$ Ом.

$$I_{4m} = \frac{V_{4m}}{Z_4} = \frac{5\angle\frac{\pi}{4}}{50.63\angle{-9.04°}} = 0.099\angle\left(\frac{\pi}{4} - (-9.04°)\right) =$$

$$= 0.099\angle 54.04° \text{ A}.$$

Следовательно, четвёртая гармоника тока

$$i_4 = 0.099 \sin (4\omega t + 54.04°) \text{ A} = 0.099 \sin (4\omega t + 0.943) \text{ A}.$$

Выражение для тока

$$i = i_0 + i_1 + i_2 + i_4,$$

то есть

$$i = 3.374 \sin (\omega t + 0.567) + 0.762 \sin (2\omega t - 1.263) +$$

$$+0.099 \sin (4\omega t + 0.943) \text{ A}.$$

Из вышесказанного следует, что действующее значение тока

$$I = \sqrt{\left(\frac{3.374^2 + 0.762^2 + 0.099^2}{2}\right)} =$$

$$= \mathbf{2.45\ A}.$$

Селективный резонанс

В промышленных электросетях при промышленных частотах типичные значения L и C делают резонанс на основной частоте маловероятным. (Исключение составляет асинхронный двигатель с конденсаторным пуском, у которого обмотка запуска при разгоне может достигать коэффициента мощности, равного единице.)

Однако если кривая напряжения имеет не чисто синусоидальную форму, то вполне возможно, что резонансная частота будет близка к одной из гармоник.

В этом случае амплитуда определённой гармоники в составе кривой напряжения сильно увеличена и может даже превышать амплитуду основной частоты. В результате возникает большое искажение результирующей кривой тока, и поэтому на элементах индуктивности и ёмкости цепи может возникнуть опасное падение напряжения.

Эффект, когда цепь резонирует на одной из гармоник напряжения питания, называют *селективным,* или *гармоническим, резонансом*.

Известно, что для возникновения резонанса на основной частоте должно выполняться условие

$$\omega L = \frac{1}{\omega C}.$$

Для возникновения резонанса, предположим, на третьей гармонике должно выполняться условие

$$3\omega L = \frac{1}{3\omega C}.$$

Для возникновения резонанса на n-й гармонике должно выполняться условие

$$\boxed{n\omega L = \frac{1}{n\omega C}}$$

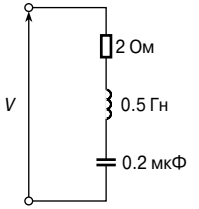

Рис. 76.3

Например, максимальное значение напряжения на L_C основной частоты составляет 400 В, а максимальное значение напряжения на L_C третьей гармоники — 10 В. Это напряжение подаётся в цепь, показанную на **Рис. 76.3**.

Основную частоту можно определить из условия резонанса на третьей гармонике.

Резонанс на третьей гармонике означает, что

$$3\omega L = \frac{1}{3\omega C},$$

откуда

$$\omega = \sqrt{\left(\frac{1}{9LC}\right)} = \frac{1}{3\sqrt{(0.5)(0.2\times 10^{-6})}} = 1\,054 \text{ рад/с},$$

а основная частота

$$f = \frac{\omega}{2\pi} = \frac{1\,054}{2\pi} = \mathbf{167.7\ Гц}.$$

На основной частоте импеданс

$$Z_1 = R + j\left(\omega L - \frac{1}{\omega C}\right) =$$

$$= 2 + j\left[(1\,054)(0.5) - \frac{1}{(1\,054)(0.2\times 10^{-6})}\right] =$$

$$= (2 - j4\,217) \text{ Ом} = 4\,217\angle{-89.97} \text{ Ом}.$$

Теперь можно определить максимальное значение тока на основной частоте:

$$I_{1m} = \frac{V_{1m}}{Z_1} = \frac{400}{4\,217} = \mathbf{0.095\ A}.$$

На третьей гармонике импеданс

$$Z_3 = R + j\left(3\omega L - \frac{1}{3\omega C}\right).$$

Так как резонанс возникает на третьей гармонике, то есть $3\omega L = \frac{1}{3\omega C}$, то

$$Z_3 = R = 2 \text{ Ом}.$$

Определим максимальное значение тока на третьей гармонике:

$$I_{3m} = \frac{V_{3m}}{Z_3} = \frac{10}{2} = \mathbf{5\ A}.$$

Значит,

$$\frac{I_{3m}}{I_{1m}} = \frac{5}{0.095} = 52.6\ .$$

Таким образом, расчёты показывают, что амплитуда тока на третьей гармонике в 52.6 раза больше амплитуды тока на основной частоте.

Источники гармоник

- Гармоники могут возникать в выходных сигналах генератора переменного тока. Причиной этому могут быть «зубчатые гармоники», возникающие либо из-за щелей, в которые укладывают обмотки, либо из-за искажения магнитного потока не синусоидальной формы в воздушном зазоре.

  В больших энергосистемах к обеспечению синусоидальной формы сигнала на выходе генератора следует относиться очень внимательно. Однако в свою очередь нелинейные нагрузки вызывают появление гармоник в кривой тока нагрузки. Гармоники возникают в устройствах, где имеется нелинейный отклик на входные сигналы. К элементам нелинейной цепи (то есть элементам, в которых текущий через них ток не пропорционален приложенному напряжению) относятся выпрямители и любые усилители с большим уровнем сигнала, в которых используются диоды, транзисторы, вентили или катушки индуктивности с железными сердечниками.
- *Выпрямитель* — это устройство для преобразования переменного или другого колебательного тока в однонаправленный или приблизительно постоянный ток. Выпрямитель имеет

малый импеданс при протекании тока в одном направлении и почти бесконечный импеданс при протекании тока в противоположном направлении. Следовательно, когда на выпрямитель подан переменный ток, он потечёт через него только во время положительного полупериода; при отрицательном полупериоде ток равен нулю. На **Рис. 76.4** показана типичная кривая тока. Это «однополупериодное выпрямление» возникает при использовании единственного диода, как показано в гл. 51.

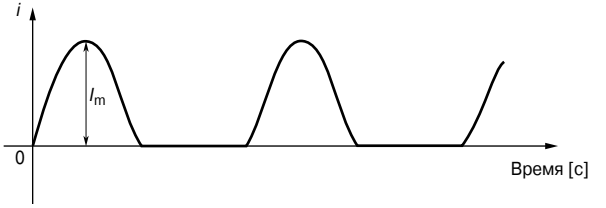

Рис. 76.4

Кривая на **Рис. 76.4** типична для кривой, имеющей довольно большую вторую гармонику.

- *Транзисторы* и *вентили* — это нелинейные устройства, в которых синусоидальный вход становится причиной разного усиления положительных и отрицательных полупериодов. Это значит, что полупериоды выходного сигнала имеют разные амплитуды. Так как они отличаются по форме, можно предположить наличие нелинейных искажений (см. ранее тему синтеза гармоник).
- *Катушки с сердечником из ферромагнетика* являются источником генерации гармоник в цепях переменного тока из-за нелинейности кривой намагничивания или гистерезисной петли, особенно в случае насыщения.

Пусть на катушку с ферромагнитным сердечником (активное сопротивление которой мало по сравнению с индуктивным реактивным сопротивлением) подано синусоидальное напряжение. Её площадь поперечного сечения равна A квадратных метров, а количество витков равно N. Если Ф — магнитный поток, возникающий в катушке, то мгновенное напряжение (гл. 48) $\upsilon = N\dfrac{d\Phi}{dt}$.

Так как $\Phi = BA$,

$$\upsilon = N\frac{d}{dt}(BA) = NA\frac{dB}{dt},$$

где B — плотность потока в катушке,

А — площадь, постоянная для определённого сердечника.

Разделив переменные, получаем

$$\int dB = \frac{1}{NA}\int \upsilon dt,$$

то есть

$$B = \frac{1}{NA}\int V_m \sin\omega t dt =$$

$$= -\frac{V_m}{\omega NA}\cos\omega t\,.$$

Так как $-\cos\omega t = \sin(\omega t - 90°)$, то

$$B = \frac{V_m}{\omega NA}\sin(\omega t - 90°)\,. \qquad (4)$$

Уравнение (4) показывает, что, если приложенное напряжение синусоидальное, плотность потока в стальном сердечнике должна быть также синусоидальной, но запаздывать на 90°. Условие, когда сопротивление мало по сравнению с индуктивным реактивным сопротивлением, дающим синусоидальный поток от синусоидального источника напряжения, называется *свободным намагничиванием*.

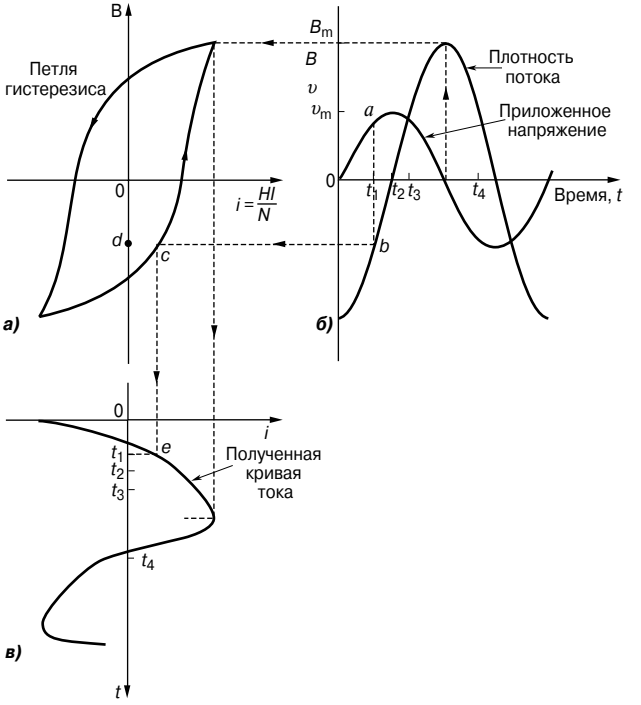

Рис. 76.5

Рассмотрим характер изменения тока в катушке с сердечником, имеющим гистерезисную петлю (**Рис. 76.5а**), при подаче на катушку синусоидального напряжения.

Горизонтальная ось гистерезисной петли — это напряжённость магнитного поля H, но так как $H = \frac{Ni}{l}$, а N и l (длина пути потока) постоянны, ось может быть размечена равными шагами в единицах измерения тока (то есть $i = \frac{Hl}{N}$). На **Рис. 76.5б** показаны синусоидальные кривые напряжения υ и плотности потока B. При этом B отстаёт от υ на 90°.

Кривую тока, показанную на **Рис. 76.5в**, получают следующим образом. В момент времени t_1 точка a на кривой напряжения соответствует точке b на кривой плотности магнитного потока и точке c на гистерезисной петле. В момент времени t_1 ток определяется расстоянием dc на кривой **Рис. 76.5а**.

Перенос этого тока на шкалу времени даёт точку e на кривой тока. Ту же процедуру следует выполнить для моментов времени t_2, t_3 и так далее через один цикл напряжения. (Заметим, что по гистерезисной петле важно двигаться в правильном направлении.) Видно, что кривая тока имеет не синусоидальную форму, а также то, что положительные и отрицательные полуциклы одинаковы. Это говорит о том, что колебание содержит только чётные гармоники.

- Если в цепи, содержащей катушку с ферромагнитным сердечником, активное сопротивление большое по сравнению с индуктивным реактивным сопротивлением, тогда ток, создаваемый синусоидальным источником, стремится иметь синусоидальную форму. Это значит, что плотность потока B сердечника не может быть синусоидальной, так как она связана с током гистерезисной петлёй. Это означает, что индуцируемое напряжение из-за переменного потока (то есть $\upsilon = NA\frac{dB}{dt}$) не будет синусоидальным. Это условие называется *вынужденным намагничиванием*..

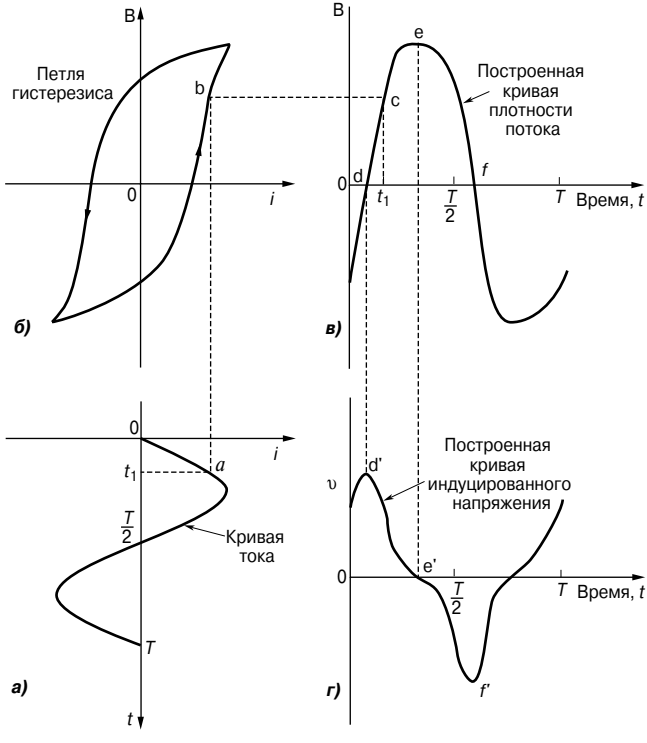

Рис. 76.6

Форма кривой индуцированного напряжения при вынужденном намагничивании получается следующим образом. На **Рис. 76.6а** кривая тока показана по вертикальной оси.

Гистерезисная петля, соответствующая максимальному значению тока в цепи, рисуется так, как показано на **Рис. 76.6б**.

Кривая плотности потока, полученная из синусоидальной кривой тока, показана на **Рис. 76.6в**. Точка *a* на кривой тока в момент времени t_1 соответствует точке *b* на гистерезисной петле и точке *c* на кривой плотности потока. Беря другие точки на всём интервале цикла тока, получаем кривую плотности потока.

Соотношение между индуцируемым напряжением υ и плотностью потока *B* определяется уравнением $\upsilon = NA\frac{dB}{dt}$.

Производная $\frac{dB}{dt}$ здесь характеризует скорость изменения плотности потока относительно времени, то есть это наклон касательной к кривой $B(t)$. (По определению производной, это тангенс угла наклона касательной к кривой в заданной точке.— *Прим. редактора перевода.*) В точке *d* наклон к кривой $B(t)$ максимален в положительном направлении. Следовательно, υ имеет максимальное положительное значение, что

соответствует точке *d*' на **Рис. 76.6г**. В точке *e* наклон (то есть $\frac{dB}{dt}$) равен нулю, следовательно, υ равно нулю, как показано точкой *e*'. В точке *f* наклон максимален в отрицательном направлении, значит, υ максимально отрицательно, что обозначено точкой *f*'. Если определить наклон касательных во всех точках кривой $B(t)$, то получится кривая, характеризующая индуцируемое напряжение и показанная на **Рис. 76.6г**.

Получившаяся кривая напряжения имеет несинусоидальную форму. Положительные и отрицательные полупериоды одинаковы по форме, что говорит о том, что колебание состоит из основной частоты и явно выделяющейся третьей гармоники.

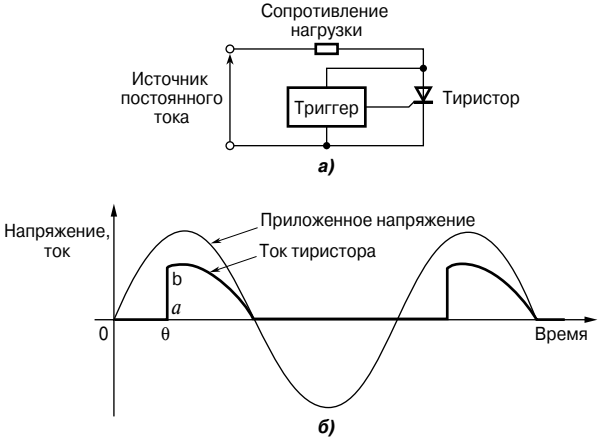

Рис. 76.7

- Мощностью, поставляемой к нагрузке, можно управлять при помощи полупроводникового прибора, называемого *тиристором*. К примерам использования управляемыми выпрямителями можно отнести управление лампами и обогревателями, а также управление скоростью двигателя. На **Рис. 76.7а** показана основная цепь, применяемая для однофазного контроля мощности.

Триггерный модуль содержит электрическую схему, производящую ток, поступающий на электрод тиристора для включения тока нагрузки. Если импульс приложен в момент времени $\frac{\theta}{\omega}$, где θ — угол пуска, то ток, текущий в нагрузочном резисторе, имеет форму, показанную на **Рис. 76.7б**. Однако крутой фронт нарастания приводит к возникновению гармоник.

- В *микроэлектронных системах* сигналы прямоугольного вида встречаются часто. И снова быстрое нарастание фронта приводит к возникновению гармоник, особенно на высоких частотах. Эти гармоники могут возвращаться в основной канал, если их не отфильтруют.

Из приведённых примеров видно, что в электрических и электронных системах появление гармоник совсем не редкость.

77. ЧИСЛЕННЫЕ МЕТОДЫ ГАРМОНИЧЕСКОГО АНАЛИЗА

Введение

Многие сигналы, встречающиеся на практике, можно представить простыми математическими выражениями и с помощью *ряда Фурье* определить их гармонические составляющие. Для колебаний, не подпадающих под эту категорию, анализ можно произвести численными методами. *Гармонический анализ* — это процесс разложения периодической несинусоидальной величины в ряд синусоидальных составляющих возрастающего порядка частоты.

Гармонический анализ на основе данных, представленных в виде таблицы или графика

Ряд Фурье — это тригонометрический ряд, имеющий вид

$$f(x) = a_0 + a_1 \cos x + a_2 \cos 2x + \ldots + b_1 \sin x + b_2 \sin 2x + \ldots,$$

то есть

$$f(x) = a_0 + \sum_{n=1}^{\infty} (a_n \cos nx + b_n \sin nx).$$

Коэффициенты Фурье a_0, a_n и b_n требуют интегрирования функций:

$$a_0 = \frac{1}{2\pi}\int_{-\pi}^{\pi} f(x)\,dx = \frac{1}{2\pi}\int_{0}^{2\pi} f(x)\,dx =$$

= среднее значение функции $f(x)$ в диапазоне от $-\pi$ до π или от 0 до 2π;

$$a_n = \frac{1}{\pi}\int_{-\pi}^{\pi} f(x)\cos nx\,dx = \frac{1}{\pi}\int_{0}^{2\pi} f(x)\cos nx\,dx =$$

= удвоенное среднее значение функции $f(x)\cos nx$ в диапазоне от 0 до 2π;

$$b_n = \frac{1}{\pi}\int_{-\pi}^{\pi} f(x)\sin nx\,dx = \frac{1}{\pi}\int_{0}^{2\pi} f(x)\sin nx\,dx =$$

= удвоенное среднее значение $f(x)\sin nx$ в диапазоне от 0 до 2π.

Однако нерегулярные сигналы, как правило, нельзя выразить в аналитической форме, и, следовательно, коэффициенты Фурье нельзя определить с помощью вычислений. В таких случаях для оценки коэффициентов Фурье применяют методы аппроксимации, например *правило трапеций*.

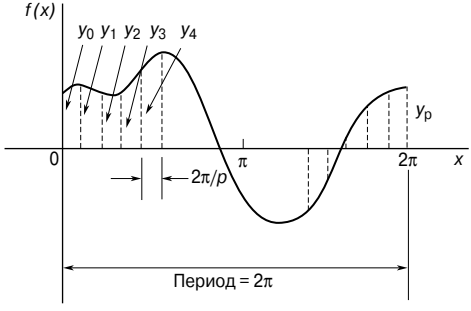

Рис. 77.1

На практике большинство сигналов, которые необходимо проанализировать, периодические. Пусть период колебаний равен 2π и разделён на p равных частей, как показано на **Рис. 77.1**.

Следовательно, ширина каждого интервала равна $\frac{2\pi}{p}$. Пусть ординаты границ интервалов называются y_0, y_1, y_2,..., y_p (заметим, что $y_0 = y_p$). Правило трапеций гласит:

Площадь = (ширина интервала) [$\frac{1}{2}$ (первая + последняя ординаты) + сумма остальных ординат] ≈

$$\approx \frac{2\pi}{p}\left[\frac{1}{2}(y_0 + y_p) + y_1 + y_2 + y_3 + \ldots\right]$$

Так как $y_0 = y_p$, то

$$\frac{1}{2}(y_0 + y_p) = y_0 = y_p .$$

Тогда площадь $\approx \frac{2\pi}{p}\sum_{k=1}^{p} y_k$.

Среднее значение $= \frac{\text{площадь}}{\text{длина основания}} \approx \frac{1}{2\pi}\left(\frac{2\pi}{p}\right)\sum_{k=1}^{p} y_k \approx \frac{1}{p}\sum_{k=1}^{p} y_k$.

Однако a_0 = среднее значение $f(x)$ в диапазоне от 0 до 2π, следовательно,

$$\boxed{a_0 \approx \frac{1}{p}\sum_{k=1}^{p} y_k} \qquad (1)$$

Схожим образом a_n = удвоенное среднее значение $f(x)\cos nx$ в диапазоне от 0 до 2π, следовательно,

$$\boxed{a_n \approx \frac{2}{p}\sum_{k=1}^{p} y_k \cos nx_k} \qquad (2)$$

и b_n = удвоенное среднее значение $f(x)\sin nx$ в диапазоне от 0 до 2π, следовательно,

$$\boxed{b_n \approx \frac{2}{p}\sum_{k=1}^{p} y_k \sin nx_k} \qquad (3)$$

Например, ниже в таблице приведены значения напряжения υ (в вольтах) в разные моменты цикла.

θ (градусы)	30	60	90	120	150	180	210	240	270	300	330	360
υ (вольты)	62	35	–38	–64	–63	–52	–28	24	80	96	90	70

Проведём анализ напряжения для первых трёх образующих гармоник.

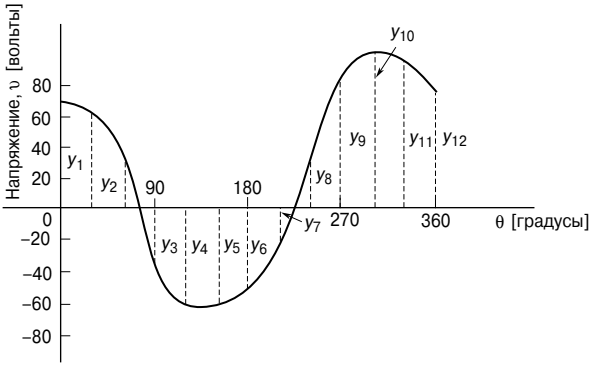

Рис. 77.2

На **Рис. 77.2** показан график зависимости напряжения υ от угла θ.

Диапазон от 0 до 2π разделён на 12 равных частей, при этом ширина интервала равна $\frac{2\pi}{12}$, то есть $\frac{\pi}{6}$ рад, или 30°. Значения ординат $y_1, y_2, y_3, \ldots, y_{12}$ в этом случае равны 62, 35, –38,..., 70 из

приведённой таблицы значений. Если взять большее число интервалов, получатся более точные результаты. Данные фиксируются в таком виде, как показано в **Табл. 77.1**.

Из уравнения (1)

$$a_0 \approx \frac{1}{p}\sum_{k=1}^{p} y_k .$$

Так как $p = 12$, то

$$a_0 = \frac{1}{12}(212) = 17.67 .$$

Из уравнения (2)

$$a_n \approx \frac{2}{p}\sum_{k=1}^{p} y_k \cos nx_k ,$$

следовательно,

$$a_1 \approx \frac{2}{12}(417.94) = 69.66 ;$$

$$a_2 \approx \frac{2}{12}(-39) = -6.50 ;$$

$$a_3 \approx \frac{2}{12}(-49) = -8.17 .$$

Из уравнения (3)

$$b_n \approx \frac{2}{p}\sum_{k=1}^{p} y_k \sin nx_k ,$$

следовательно,

$$b_1 \approx \frac{2}{12}(-278.53) = -46.42 ;$$

$$b_2 \approx \frac{2}{12}(29.43) = 4.91 ;$$

$$b_3 \approx \frac{2}{12}(55) = 9.17 .$$

Подставив эти значения в ряд Фурье

$$f(x) = a_0 + \sum_{n=1}^{\infty} (a_n \cos nx + b_n \sin nx) ,$$

имеем

$$\boldsymbol{\upsilon = 17.67 + 69.66 \cos\theta - 6.50 \cos 2\theta + 8.17 \cos 3\theta \ldots -}$$

$$\boldsymbol{- 46.42 \sin\theta + 4.91 \sin 2\theta + 9.17 \sin 3\theta + \ldots} \qquad (4)$$

Заметим, что в уравнении (4) выражение ($-46.42 \sin\theta + 69.66 \cos\theta$) отражает основную частоту, ($4.91 \sin 2\theta - 6.50 \cos 2\theta$) — вторую гармонику, а ($9.17 \sin 3\theta - 8.17 \cos 3\theta$) — третью гармонику.

Таблица 77.1

Ордината	θ	V	cosθ	V cosθ	sin θ	V sinθ	cos2θ	V cos2θ	sin2θ	V sin2θ	cos3θ	V cos3θ	sin3θ	V sin3θ
y_1	30	62	0.866	53.69	0.5	31	0.5	31	0.866	53.69	0	0	1	62
y_2	60	35	0.5	17.5	0.866	30.31	–0.5	–17.5	0.866	30.31	–1	–35	0	0
y_3	90	–38	0	0	1	–38	–1	38	0	0	0	0	–1	38
y_4	120	–64	–0.5	32	0.866	–55.42	–0.5	32	–0.866	55.42	1	–64	0	0
y_5	150	–63	–0.866	54.56	0.5	–31.5	0.5	–31.5	–0.866	54.56	0	0	1	–63
y_6	180	–52	–1	52	0	0	1	–52	0	0	–1	52	0	0
y_7	210	–28	–0.866	24.25	–0.5	14	0.5	–14	0.866	–24.25	0	0	–1	28
y_8	240	24	–0.5	–12	–0.866	–20.78	–0.5	–12	0.866	20.78	1	24	0	0
y_9	270	80	0	0	–1	–80	–1	–80	0	0	0	0	1	80
y_{10}	300	96	0.5	48	–0.866	–83.14	–0.5	–48	–0.866	–83.14	–1	–96	0	0
y_{11}	330	90	0.866	77.94	–0.5	–45	0.5	45	–0.866	–77.94	0	0	–1	–90
y_{12}	360	70	1	70	0	0	1	70	0	0	1	70	0	0
$\sum_{k=1}^{12} y_k = 212$			$\sum_{k=1}^{p} y_k \cos\theta_k = 417.94$		$\sum_{k=1}^{p} y_k \sin\theta_k = -278.53$		$\sum_{k=1}^{p} y_k \cos 2\theta_k = -39$		$\sum_{k=1}^{p} y_k \sin 2\theta_k = 29.43$		$\sum_{k=1}^{p} y_k \cos 3\theta_k = -49$		$\sum_{k=1}^{p} y_k \sin 3\theta_k = 55$	

В карманном справочнике «Инженерная математика» (Изд. дом «Додэка-XXI», 2007) показано, что

$$a \sin\omega t + b \cos\omega t = R \sin(\omega t + \alpha),$$

где $a = R\cos\alpha$,

$b = R\sin\alpha$,

$$R = \sqrt{a^2 + b^2},$$

$$\alpha = \operatorname{arctg}\frac{b}{a}.$$

Для основной частоты

$$R = \sqrt{(-46.42)^2 + (69.66)^2} = 83.71.$$

Если $a = R\cos\alpha$, тогда

$$\cos\alpha = \frac{a}{R} = \frac{-46.42}{83.71},$$

что даёт отрицательное значение косинуса,
а если $b = R\sin\alpha$, тогда

$$\sin\alpha = \frac{b}{R} = \frac{69.66}{83.71},$$

то есть синус положителен.

Единственная четверть, где $\cos\alpha$ отрицателен, а $\sin\alpha$ положителен, — это вторая четверть.

Значит,

$$\alpha = \operatorname{arctg}\frac{b}{a} = \operatorname{arctg}\frac{69.66}{-46.42} = 123.68°, \text{ или } 2.16\,\text{рад}.$$

Следовательно,

$$(-46.42 \sin\theta + 69.66 \cos\theta) = 83.71 \sin(\theta + 2.16).$$

Похожим образом можно показать, что вторая гармоника —

$$(4.91 \sin 2\theta - 6.50 \cos 2\theta) = 8.15 \sin(2\theta - 0.92),$$

а третья гармоника —

$$(9.17 \sin 3\theta - 8.17 \cos 3\theta) = 12.28 \sin(3\theta - 0.73).$$

Значит, уравнение (4) можно переписать в виде

$$\boldsymbol{\upsilon = 17.67 + 83.71 \sin(\theta + 2.16) + 8.15 \sin(2\theta - 0.92) + +12.28 \sin(3\theta - 0.73)\ \text{В}},$$

и мы получаем уравнение для сложных сигналов такого же вида, как рассмотренные в гл. 76.

Оценка сложных сигналов

Иногда можно предсказать гармоническое содержимое в каком-либо периодическом сигнале, если предварительно оценить его определённые характеристики; в результате объём вычислений сокращается.

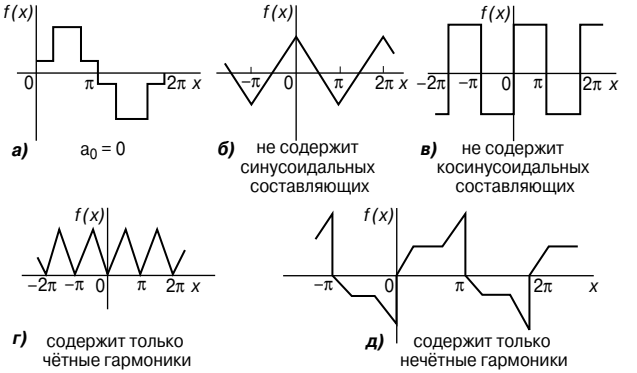

Рис. 77.3

- Если периодический сигнал таков, что площадь над горизонтальной осью равна площади под ней, то среднее значение равно нулю. Значит, $a_0 = 0$ (**Рис. 77.3а**).
- *Чётная функция* симметрична относительно вертикальной оси и не содержит составляющих синуса (**Рис. 77.3б**).
- *Нечётная функция* симметрична относительно начала координат и не содержит составляющих косинуса (**Рис. 77.3в**).
- $f(x) = f(x + \pi)$ характеризует сигнал, повторяющийся через половину цикла, и в нём присутствуют только чётные гармоники (**Рис. 77.3г**).
- $f(x) = -f(x + \pi)$ характеризует сигнал, где положительные и отрицательные циклы одинаковы по форме, поэтому уравнение содержит только нечётные гармоники (**Рис. 77.3д**).

78. ДИЭЛЕКТРИКИ И ДИЭЛЕКТРИЧЕСКИЕ ПОТЕРИ

Электрические поля, ёмкость и диэлектрическая проницаемость

Любую область, в которой электрический заряд попадает под силовое влияние электричества, называют *электрическим полем*. Характеристики электрического поля, закон Кулона, определение ёмкости и диэлектрической проницаемости рассмотрены в гл. 44. Здесь же приведём основные формулы.

- Напряжённость электрического поля

$$E = \frac{V}{d} \text{ В/м}.$$

- Ёмкость

$$C = \frac{Q}{V} \text{ Ф}.$$

- Плотность электрического потока

$$D = \frac{Q}{A} \text{ Кл/м}^2.$$

- $$\frac{D}{E} = \varepsilon_0 \varepsilon_r = \varepsilon.$$

- Относительная диэлектрическая проницаемость

$$\varepsilon_r = \frac{\text{плотность электрического потока в веществе}}{\text{плотность электрического потока в вакууме}}.$$

Изолирующую среду, отделяющую друг от друга заряженные поверхности, называют *диэлектриком*. По сравнению с проводниками диэлектрические материалы обладают высоким удельным сопротивлением (а следовательно, низкой электропроводностью, так как $\rho = \frac{1}{\sigma}$). Поэтому их используют для того, чтобы отделять друг от друга проводники с разными потенциалами, например обкладки конденсатора или линии электропередачи.

Ёмкость конденсатора с параллельными обкладками определяют по формуле

$$C = \frac{\varepsilon_0 \varepsilon_r A(n-1)}{d}.$$

Поляризация

Когда диэлектрик помещают между заряженными пластинами, ёмкость системы увеличивается. Физическое явление, благодаря которому диэлектрик увеличивает ёмкость, называют *поляризацией*. В электрическом поле электроны и атомные ядра диэлектрических материалов испытывают влияние сил, направленных в противоположных направлениях. Так как электроны в изоляторе не могут перемещаться, каждый атом становится крошечным *диполем* со слегка разделёнными положительным и отрицательным зарядами, то есть материал становится поляризованным.

В материале это не приводит к каким-то визуально заметным эффектам. Однако на поверхностях диэлектрика появляются слои зарядов. Электроны притягиваются к пластине с положительным потенциалом, образуя слой отрицательных зарядов, и отталкиваются от пластин с отрицательным потенциалом, оставляя после себя положительно заряженную поверхность. Следовательно, диэлектрик становится вместилищем нейтрального изолятора с поверхностными зарядами противоположной полярности на противоположных поверхностях.

В результате электрическое поле внутри диэлектрика становится меньше, чем электрическое поле, вызывающее поляризацию, так как эти два слоя зарядов порождают поле, противодействующее вызвавшему его полю. Напряжённость электрического поля определяется формулой

$$E = \frac{V}{d},$$

откуда разность потенциалов между обкладками $V = Ed$.

Значит, если E уменьшается, когда вводится диэлектрик, то V тоже падает, и это падение напряжения возникает без изменения зарядов на обкладках. Следовательно, ёмкость возрастает, так как $C = \frac{Q}{V}$, и этот рост определяется величиной относительной диэлектрической проницаемостью ε_r для данного диэлектрика.

Существует два основных объяснения того, как происходит поляризация.

- Электрическое поле, как говорилось выше, отталкивает друг от друга электроны и ядра, так как они имеют противоположные заряды, что превращает каждый атом в электрический диполь. Движение очень небольшое и происходит очень быстро, так как масса электронов очень мала. Значит, если приложенное электрическое поле периодически изменяется, поляризация, а следовательно (из-за этих индуцированных диполей), и диэлектрическая проницаемость не зависят от частоты приложенного поля.

- Некоторые атомы обладают постоянным электрическим диполем в результате своих структурных особенностей, и, когда прикладывается электрическое поле, они разворачиваются и стремятся выстроиться вдоль линий поля. Отклик постоянных диполей более медленный, чем отклик индуцированных диполей, и часть относительной диэлектрической проницаемости, которая возникает из-за такого типа поляризации, уменьшается с увеличением частоты.

Большинство материалов содержат как индуцированные, так и постоянные диполи, поэтому численное значение относительной диэлектрической проницаемости, как правило, стремится уменьшиться с увеличением частоты.

Электрическая прочность диэлектрика

Максимальную напряжённость поля, которую может выдержать диэлектрик, называют *электрической прочностью* материала. Когда по периметру материала устанавливается электрическое поле, возникает ориентация молекул и искажение орбит электронов, вращающихся вокруг атомов диэлектрика. Это приводит к механическому напряжению, которое в свою очередь генерирует тепло. Возникновение тепла характеризует рассеивание мощности, причём такие потери имеют место во всех применяемых на практике диэлектриках, особенно при использовании в высокочастотных системах, где полярность поля постоянно и быстро меняется.

Диэлектрик, чья электропроводность не равна нулю между обкладками конденсатора, обеспечивает «дорожку» проводимости, по которой могут течь заряды, тем самым разряжая конденсатор. Сопротивление R диэлектрика определяется соотношением

$$R = \frac{\rho l}{a},$$

где l — толщина диэлектрической плёнки (которая может быть всего 0.0001 мм),

a — площадь обкладок конденсатора.

Сопротивление диэлектрика R можно представить как сопротивление утечки в идеальном конденсаторе (см. потери в диэлектрике). Необходимый нижний предел для приемлемого сопротивления между обкладками определяется в зависимости от цели применения конденсатора. Высококачественные конденсаторы имеют высокие значения шунтирующего сопротивления. Мера качества диэлектрика — это время, за которое конденсатор разрядится на заданную величину через сопротивление диэлектрика. Это время связано с произведением RC.

$C \sim \frac{\text{площадь}}{\text{толщина}}$ и $\frac{1}{R} \sim \frac{\text{площадь}}{\text{толщина}}$, следовательно, RC может служить характеристикой данного диэлектрика. На практике проектирование схемы значительно упрощается, если проводимостью изоляции можно пренебречь (то есть $R \to \infty$), и, следовательно, конденсатор считается разомкнутой цепью для постоянного тока.

Так как ёмкость C с единичной парой параллельных обкладок конденсатора задаётся уравнением

$$C = \frac{\varepsilon_0 \varepsilon_r A}{d},$$

уменьшение толщины d диэлектрической плёнки увеличивает ёмкость, но уменьшает сопротивление. Оно также понижает величину напряжения, с которым конденсатор может работать без пробоя $\left(\text{так как } V = \frac{Q}{C}\right)$. В конце концов пробой происходит в любом материале и, как правило, повреждает его, если на этот материал воздействует достаточно сильное электрическое поле. При пробое может возникнуть искра, отчего в плёнке образуется сквозное отверстие. В точке пробоя металлическая плёнка, образующая металлические обкладки, может замкнуться.

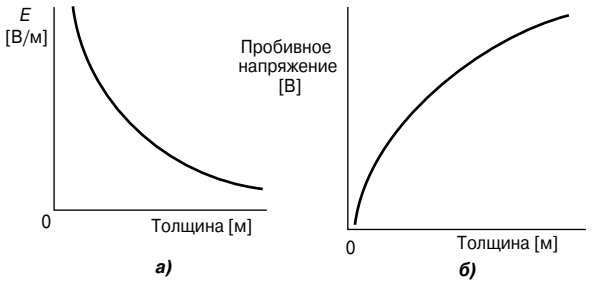

Рис. 78.1

Пробой зависит от напряжённости электрического поля E $\left(\text{где } E = \frac{V}{d}\right)$, поэтому более тонкие плёнки подвержены пробою при меньших напряжениях, приложенных к ним. Это основная причина ограничения напряжения, прикладываемого к конденсатору. На всех применяемых на практике конденсаторах отмечают безопасное для их работы напряжение, как правило, при определённой максимальной температуре. На **Рис. 78.1** показан типичный характер зависимостей напряжённости электрического поля и пробивного напряжения от толщины плёнки.

Форма кривых зависит от ряда факторов, к которым относятся:

- тип диэлектрика;
- форма и размер проводников, связанных с ним;
- атмосферное давление;
- влажность/количество влаги в материале;
- рабочая температура.

Электрическую прочность диэлектрика очень важно учитывать при разработке конденсаторов, а также трансформаторов, изоляторов высокого напряжения, двигателей и генераторов.

Диэлектрики отличаются по своей способности противостоять сильным полям. В **Табл. 78.1** приведены некоторые типичные значения электрической прочности, а также удельного сопротивления и относительной диэлектрической проницаемости для различных типов диэлектриков.

Таблица 78.1. *Диэлектрические свойства некоторых материалов*

Материал	Удельное сопротивление, ρ [Ом·м]	Относительная диэлектрическая проницаемость, ε_r	Диэлектрическая прочность [В/м]
Воздух		1.0	3×10^6
Бумага	10^{10}	3.7	1.6×10^7
Слюда	5×10^{11}	5.4	$10^8...10^9$
Диоксид титана	10^{12}	100	6×10^6
Полиэтилен	10^{11}	2.3	4×10^7
Полистирол	10^{13}	2.5	2.5×10^7
Керамика (тип 1)	4×10^{11}	6...500	4.5×10^7
Керамика (тип 2)	$10^6...10^{13}$	500...1 000	$2 \times 10^6...10^7$

Керамика обладает очень высокой относительной диэлектрической проницаемостью и стремится быть «ферроэлектриком», то есть сохранять полярность, когда электрическое поле удаляют. Для диэлектриков с ферроэлектрическими свойствами заряд на конденсаторе равен

$$Q = (CV) + (\text{остаточная поляризация}).$$

Эти диэлектрики обычно обладают отрицательным температурным коэффициентом сопротивления. Несмотря на это, во многих случаях наличие высокой диэлектрической проницаемости очень желательно, поэтому керамические диэлектрики находят широкое применение.

Тепловые эффекты

Так как температура большинства диэлектриков во время работы повышается, сопротивление изоляции быстро падает. Это приводит к росту тока утечки, способствуя дальнейшему нагреванию. В конце концов, когда тепло генерируется быстрее, чем успевает рассеиваться, может возникнуть состояние, называемое *тепловым обвалом* или *тепловым пробоем*. Тогда диэлектрик перестаёт выполнять свои функции и даже может загореться. *Тепловые эффекты* могут очень сильно влиять на выбор и применение изоляционных материалов. К основным факторам, которые стоит принять во внимание, относятся:

- точка плавления (например, для воска в бумажных конденсаторах);
- старение вследствие нагрева;
- максимальная температура, которую материал может выносить без серьёзных потерь нужных свойств;
- температура воспламенения, или возгораемость;
- сопротивляемость возникновению электрических дуг;
- особая теплоёмкость материала;
- удельное тепловое сопротивление;
- коэффициент температурного расширения;
- точка замерзания материала.

Механические свойства

Механические свойства диэлектриков до определённой степени определяют то, насколько подходит твёрдый материал в качестве изолятора: как правило, важны предел прочности на разрыв, предел прочности на изгиб, предел прочности при разделении, предел прочности на сжатие.

Большинство твёрдых изоляторов в той или иной степени неэластичны, а многие довольно хрупки, следовательно, необходимо принимать во внимание такие особенности, как способность к сжатию, деформация под влиянием изгибающего усилия (напряжение изгиба), ударная прочность и растяжимость, прочность на разрыв, обрабатываемость и способность сгибаться без деформации.

Типы конденсаторов, применяемых на практике

Конденсаторы, применяемые на практике, характеризуются материалом диэлектрика. К основным типам конденсаторов относятся: переменный воздушный, слюдяной, бумажный, керамический, пластиковый, с диоксидом титана и электролитный. Описание каждого из них можно найти в гл. 44.

Жидкие диэлектрики и газовая изоляция

К *жидким диэлектрикам*, применяемым для изоляции, относятся рафинированные минеральные масла, силиконовые жидкости и синтетические масла, такие, как хлорированный дифенил. Жидкие диэлектрики в основном применяют в качестве заполняющей и охлаждающей среды для трансформаторов, конденсаторов и реостатов; изолирующей и гасящей дугу среды в распределительных устройствах типа автомата защиты и как пропитывающее вещество абсорбирующей изоляции. Например, в трансформаторах, автоматах защиты, конденсаторах и кабелях для изоляции используют дерево, графит, бумагу или прессованный картон, пропитанные жидким диэлектриком.

Для газовой изоляции применяют два типа газов: азот и гексафторид серы. Азот выступает в качестве изолирующей среды в некоторых герметичных трансформаторах и в кабелях электросети, а гексафторид серы находит всё большее применение в автоматах защиты как в качестве изолятора, так и в качестве гасящей дугу среды.

Диэлектрические потери и угол потерь

В конденсаторах с твёрдыми диэлектриками потери могут объясняться двумя причинами:

- *диэлектрическим гистерезисом* — явление, которое сопровождается расходом энергии, а в результате инверсии механического напряжения в диэлектрике под воздействием электрического напряжения возникает нагревание. Такие потери — аналог гистерезисных потерь в магнитных материалах;
- *токами утечки*, которые могут течь в объёме диэлектрика и по поверхности между выводами.

Общие потери в диэлектрике можно представить как потери в дополнительном сопротивлении резистора, подключенного между обкладками. При расчётах это можно отобразить либо как небольшое сопротивление резистора, последовательно соединённого с идеальным конденсатором, либо как большое сопротивление резистора, параллельно соединённого с идеальным конденсатором.

Последовательное соединение

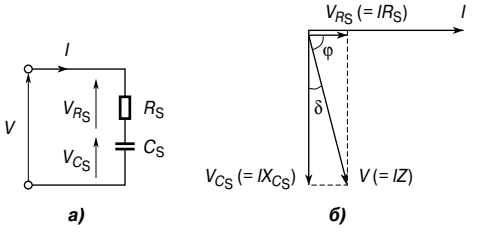

Рис. 78.2

На **Рис. 78.2** показана эквивалентная схема и векторная диаграмма для последовательного соединения резистора с конденсатором, заполненным диэлектриком. Фазовый угол цепи — это угол φ.

Если сопротивление R_S равно нулю, ток I опережает напряжение на 90°, что справедливо для идеального конденсатора. Разность между 90° и фазовым углом цепи φ — это угол, пока-

занный как δ. Он называется *углом потерь* конденсатора, то есть угол потерь

$$\boxed{\delta = (90^\circ - \varphi)}$$

Для эквивалентной цепи с последовательным сопротивлением

$$\mathrm{tg}\delta = \frac{V_{R_S}}{V_{C_S}} = \frac{IR_S}{IX_{C_S}} = \frac{R_S}{\dfrac{1}{\omega C_S}} = R_S \omega C_S .$$

Как было показано в гл. 68,

$$Q = \frac{1}{\omega CR},$$

следовательно,

$$\boxed{\mathrm{tg}\delta = R_S \omega C_S = \frac{1}{Q}} \qquad (1)$$

Коэффициент мощности конденсатора

$$\cos\varphi = \frac{V_{R_S}}{V} = \frac{IR_S}{IZ_S} = \frac{R_S}{Z_S} = \frac{R_S}{X_{C_S}},$$

так как $X_{C_S} \approx Z_S$.

Если δ мало, то коэффициент мощности = $\cos\varphi \approx R_S \omega C_S$, то есть

$$\boxed{\cos\varphi \approx \mathrm{tg}\delta} \qquad (2)$$

Тангенс угла потерь D определяют как величину, обратную добротности и являющуюся показателем качества диэлектрика, то есть

$$\boxed{D = \frac{1}{Q} = \mathrm{tg}\delta} \qquad (3)$$

Например, эквивалентная схема для определённого конденсатора, работающего на частоте 8 МГц, содержит резистор с сопротивлением 1.5 Ом, последовательно соединённый с конденсатором ёмкостью 400 пФ.

Из уравнения (1) для эквивалентной схемы с последовательным сопротивлением

$$\mathrm{tg}\delta = R_S\omega C_S = (1.5)(2\pi \times 8 \times 10^6)(400 \times 10^{-12}) = 0.030159,$$

откуда

угол потерь $\delta = \mathrm{arctg}(0.030159) = 1.727°$, или 0.030 рад.

Из уравнения (2)

коэффициент мощности $= \cos\varphi \approx \mathrm{tg}\delta =$ **0.030**.

Из уравнения (1)

$$\mathrm{tg}\delta = \frac{1}{Q},$$

откуда

$$Q = \frac{1}{\mathrm{tg}\delta} = \frac{1}{0.030159} = \mathbf{33.16}.$$

Из уравнения (3) тангенс угла потерь

$$D = \frac{1}{Q} = 0.030159, \text{ или } \mathbf{0.030}$$

с точностью до 3 значащих цифр.

Параллельное соединение

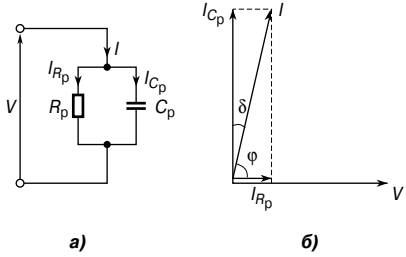

Рис. 78.3

На **Рис. 78.3** показана эквивалентная схема конденсатора и векторная диаграмма для параллельного соединения резистора с конденсатором, заполненным диэлектриком.

Из векторной диаграммы на **Рис. 78.3** следует:

$$\text{tg}\delta = \frac{I_{R_P}}{I_{C_P}} = \frac{V/R_P}{V/X_{C_P}} = \frac{X_{C_P}}{R_P},$$

то есть

$$\boxed{\text{tg}\delta = \frac{1}{R_P\omega C_P}} \qquad (4)$$

Коэффициент мощности конденсатора

$$\cos\varphi = \frac{I_{R_P}}{I} = \frac{V/R_P}{V/Z_P} = \frac{Z_P}{X_P} \approx \frac{X_{C_P}}{R_P},$$

так как $X_{C_P} \approx Z_P$ при малых δ.

Тогда коэффициент мощности = $\cos\varphi \approx \dfrac{1}{R_P\omega C_P}$, то есть

$$\boxed{\cos\varphi \approx \text{tg}\delta}$$

(Для равенозначности между последовательной и параллельной схемами должны выполняться равенства

$$C_S \approx C_P = C$$

и

$$R_S\omega C_S \approx \frac{1}{R_P\omega C_P},$$

откуда

$$R_S \approx \frac{1}{R_P\omega^2 C^2}.)$$

Потери мощности

Потери мощности в диэлектрике = $VI\cos\varphi$.

Из векторной диаграммы на **Рис. 78.3** следует:

$$\cos\delta = \frac{I_{C_P}}{I} = \frac{V/X_{C_P}}{I} = \frac{V\omega C}{I},$$

откуда

$$I = \frac{V\omega C}{\cos\delta}.$$

Тогда потери мощности = $VI\cos\varphi = V\left(\dfrac{V\omega C}{\cos\delta}\right)\cos\varphi$.

Однако $\cos\varphi = \sin\delta$ (как углы, дополняющие до 90°), поэтому

$$\text{потери мощности} = V\left(\frac{V\omega C}{\cos\delta}\right)\sin\delta = V^2\omega C\frac{\sin\delta}{\cos\delta} = V^2\omega C\,\text{tg}\delta.$$

Значит,

$$\text{диэлектрические потери мощности} = V^2\omega C\,\mathrm{tg}\delta. \qquad (5)$$

Например, угол потерь конденсатора составляет 0.025 рад, и, когда он соединён непосредственно с источником питания 5 кВ с частотой 50 Гц, потери мощности равны 20 Вт. Найдём параметры элементов параллельной эквивалентной схемы.

Из уравнения (5)

$$\text{потери мощности} = V^2\omega C\,\mathrm{tg}\delta,$$

то есть

$$20 = (5\,000)^2(2\pi 50)(C)\,\mathrm{tg}(0.025),$$

откуда ёмкость

$$C = \frac{20}{(5\,000)^2(2\pi 50)\mathrm{tg}(0.025)} =$$

$$= \mathbf{0.102\ мкФ}.$$

(Заметим, что tg(0.025) означает «тангенс 0.025 радиан».)

Из уравнения (4), для эквивалентной схемы с параллельным резистором, следует:

$$\mathrm{tg}\delta = \frac{1}{R_\mathrm{P}\omega C_\mathrm{P}},$$

откуда

$$R_\mathrm{P} = \frac{1}{\omega C_\mathrm{P}\mathrm{tg}\delta} = \frac{1}{(2\pi 50)(0.102\times 10^{-6})\mathrm{tg}0.025},$$

то есть сопротивление эквивалентного резистора

$$R_\mathrm{P} = \mathbf{1.248\ МОм}.$$

79. ЭФФЕКТЫ ЭЛЕКТРИЧЕСКОГО ПОЛЯ В ЭЛЕКТРОТЕХНИЧЕСКИХ УСТРОЙСТВАХ

Введение

Электрические и магнитные поля и поля вокруг проводника с током (то есть области, рядом с которыми протекает электрический ток) демонстрируют схожие характеристики. Следовательно, всех их можно проанализировать с помощью схожих процессов. Далее анализируются процессы, протекающие в электрических полях.

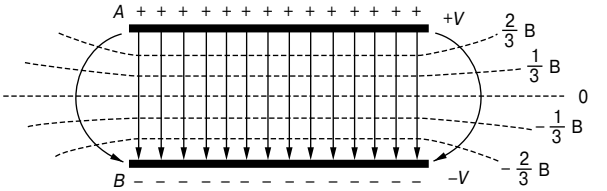

Рис. 79.1

На **Рис. 79.1** показаны две параллельные пластины — А и В.

Пусть потенциал на пластине А равен $+V$ вольт, а потенциал на пластине В равен $-V$ вольт. Сила, действующая на точечный заряд в 1 кулон, помещённый между пластинами, — это напряжённость электрического поля E, показанная *силовыми линиями*. Направление силы совпадает с направлением поля, и её величина зависит от разности потенциалов между пластинами и расстояния между ними. На **Рис. 79.1** движение вдоль силовой линии от пластины В к пластине А означает движение от потенциала $-V$ к потенциалу $+V$. Поэтому разность потенциалов между пластинами соответствует 2 вольтам, и потенциал точки нахождения заряда изменяется линейно при его движении от одной пластине к другой. Значит, градиент потенциала следует за изменением пройденного расстояния.

Другие (пунктирные) линии можно изобразить так, чтобы они соединяли вместе все точки внутри поля с одинаковым потенциалом. Эти линии называются *эквипотенциальными линиями*, и на **Рис. 79.1** они изображены для потенциалов $\frac{2}{3}$ В, $\frac{1}{3}$ В, 0, $-\frac{1}{3}$ В и $-\frac{2}{3}$ В. Нулевая эквипотенциальная линия характеризует потенциал «земли», а потенциалы на пластинах А и В — соответственно выше и ниже потенциала «земли». Эквипотенциали образуют часть *эквипотенциальной поверхности*. Такие поверхности параллельны пластинам, показанным на **Рис. 79.1**, и сами пластины — это тоже эквипотенциальные по-

верхности. Между заданными точками на каждой из поверхностей вообще может не быть тока, так как все точки на эквипотенциальной поверхности имеют один и тот же потенциал. Значит, силовая линия должна пересекать эквипотенциальные поверхности под прямыми углами. *Силовые линии* в электростатическом поле называют также *линиями потока*.

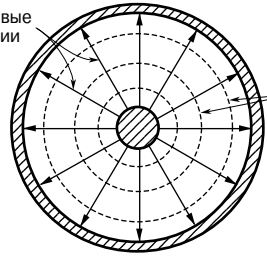

Рис. 79.2

На **Рис. 79.2** показано распределение электрического поля для концентрического цилиндрического конденсатора.

В изолирующей среде между двумя хорошими проводниками устанавливается электрическое поле. Любым падением напряжения в проводниках обычно можно пренебречь, если сравнивать его с разностью потенциалов на изоляции, так как проводники имеют высокую проводимость. Следовательно, все точки на проводниках обладают одинаковым потенциалом, поэтому проводники образуют приграничные эквипотенциальные поверхности для электростатического поля.

Силовые линии, которые должны пересекать все эквипотенциальные поверхности под прямым углом, уходят от одной проводящей границы под прямым углом, проходят через поле и входят через другую границу снова под прямым углом.

В магнитном поле линия магнитного потока — это линия, изображённая так, что её направление везде параллельно направлению магнитного потока. Эквипотенциальная поверхность в магнитном поле — это поверхность, по которой полюс магнита может двигаться без затрат энергии и совершения работы.

В поле вокруг проводника с током линия потока — это линия, изображённая в направлении, которое везде параллельно направлению тока.

Ёмкость между концентрическими цилиндрами

Концентрический кабель — это кабель, содержащий два или более отдельных проводника, установленных концентрически (то есть имеющих общий центр), при этом между ними находится изоляция.

В *коаксиальном кабеле* центральный проводник, который может быть как полым, так и цельным, окружён внешним трубчатым проводником, а пространство между ними занято диэлектриком. Так как воздух — это газообразный диэлектрик, то для того, чтобы проводники не касались друг друга, используют концентрические изоляционные диски. Их общая основная черта — это полное отсутствие внешнего потока, а значит, полное отсутствие помех из-за влияния других цепей.

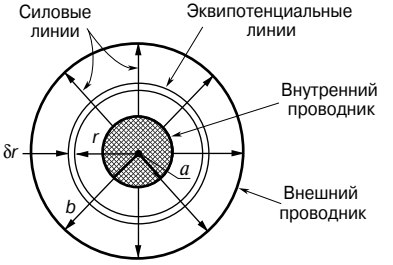

Рис. 79.3

Электрическое поле между двумя концентрическими цилиндрами (то есть в коаксиальном кабеле) показано на поперечном сечении кабеля (**Рис. 79.3**).

Цилиндрические проводники образуют приграничные эквипотенциальные поверхности для поля. На **Рис. 79.3** это концентрические цилиндры радиусом a и b. Силовые линии — это радиальные линии, пересекающие эквипотенциальную поверхность под прямым углом.

Ёмкость C между концентрическими цилиндрами (ёмкость коаксиального кабеля на метр длины) равна

$$\boxed{C = \frac{2\pi\varepsilon_0\varepsilon_r}{\ln\dfrac{b}{a}}} \qquad (1)$$

где a — радиус внутреннего проводника,

b — радиус внешнего проводника.

Например, коаксиальный кабель имеет внутренний проводник радиусом 0.5 мм, внешний проводник радиусом 6 мм и относительную диэлектрическую проницаемость диэлектрика между внутренним и внешним проводником 2.7.

Тогда ёмкость кабеля в соответствии с уравнением (1)

$$C = \frac{2\pi\varepsilon_0\varepsilon_r}{\ln\dfrac{b}{a}} = \frac{2\pi(8.85\times10^{-12})(2.7)}{\ln\left(\dfrac{6.0}{0.5}\right)} = \mathbf{60.4\ \ Ф/м.}$$

Напряжённость электрического поля в диэлектрике

Напряжённость электрического поля E в диэлектрике

$$\boxed{E = \frac{V}{r\ln\frac{b}{a}}} \qquad (2)$$

где V — потенциал проводника,
r — радиус эквипотенциали (см. **Рис. 79.3**),
a — радиус внутреннего проводника,
b — радиус внешнего проводника.

Максимальная и минимальная напряжённость электрического поля определяются выражениями

$$\boxed{E_{\max} = \frac{V}{a\ln\frac{b}{a}}} \qquad (3)$$

и

$$\boxed{E_{\min} = \frac{V}{b\ln\frac{b}{a}}} \qquad (4)$$

Например, в коаксиальном кабеле диаметр внутреннего проводника — 32 мм, диаметр внешней оплётки — 80 мм. Потенциал проводника равен 40 кВ, а относительная диэлектрическая проницаемость диэлектрика — 3.5. Определим ёмкость кабеля на метр длины, напряжённость электрического поля на расстоянии 30 мм от оси кабеля, а также максимальную и минимальную напряжённость в диэлектрике.

Из уравнения (1) ёмкость на метр (или километр) длины

$$C = \frac{2\pi\varepsilon_0\varepsilon_r}{\ln\frac{b}{a}} = \frac{2\pi(8.85\times10^{-12})(3.5)}{\ln\left(\frac{40}{16}\right)} =$$

$$= 212.4\times10^{-12}\ \text{Ф/м},$$

или 212 нФ/км, или **0.212 мкФ/км**.

Из уравнения (2) напряжённость электрического поля в диэлектрике при радиусе 30 мм равна

$$E = \frac{V}{r\ln\frac{b}{a}} = \frac{40\times10^3}{(30\times10^{-3})\ln\left(\frac{40}{16}\right)} =$$

$$= 1.46\times10^6\ \text{В/м или } \mathbf{1.46\ МВ/м}.$$

Из уравнения (3) максимальная напряжённость электрического поля в диэлектрике

$$E_{\max} = \frac{V}{a\ln\frac{b}{a}} = \frac{40\times10^{3}}{(16\times10^{-3})\ln\left(\frac{40}{16}\right)} = \mathbf{2.73\ МВ/м}.$$

Из уравнения (4) минимальная напряжённость электрического поля в диэлектрике

$$E_{\min} = \frac{V}{b\ln\frac{b}{a}} = \frac{40\times10^{3}}{(40\times10^{-3})\ln\left(\frac{40}{16}\right)} = \mathbf{1.09\ МВ/м}.$$

Размеры самого экономичного кабеля

При разработке конструкции кабеля очень важно получить самые экономичные размеры. Для большинства экономичных кабелей радиус внутреннего проводника

$$\boxed{a = \frac{V}{E_{\max}}} \qquad (5)$$

а радиус внешнего проводника

$$\boxed{b = ae} \qquad (6)$$

где $e = 2.718$ с точностью до 4 значащих цифр.

Например, для сети магистральных ЛЭП нужно разработать концентрический кабель с одним сердечником. В качестве диэлектрика используется бумага, максимально допустимая по безопасности, напряжённость электрического поля которой равна 10 МВ/м. Относительная диэлектрическая проницаемость диэлектрика — 3.5. Радиус внутреннего проводника и радиус внешней оплётки для большинства экономичных кабелей можно рассчитать из уравнений (5) и (6).

Радиус внутреннего проводника

$$a = \frac{V}{E_{\max}} = \frac{60\times10^{3}\,\text{В}}{10\times10^{6}\,\text{В/м}} = 6\times10^{-3}\,\text{м} = \mathbf{6.0\,мм}.$$

Радиус внешней оплётки

$$b = ae = 6.0e = \mathbf{16.3\ мм}.$$

Ёмкость изолированной двухпроводной линии

Ёмкость C изолированной двухпроводной линии равна

$$\boxed{C = \frac{\pi\varepsilon_0\varepsilon_r}{\ln\dfrac{D}{a}}} \qquad (7)$$

где D — расстояние между осями двух проводников,
a — радиус каждого проводника.

Например, два параллельных провода, каждый диаметром 5 мм, равномерно протянуты в воздухе на расстоянии 50 мм друг от друга. Определим ёмкость линии на метр длины ($\varepsilon_r = 1$ для воздуха).

Из уравнения (7)

$$C = \frac{\pi\varepsilon_0\varepsilon_r}{\ln\dfrac{D}{a}} = \frac{\pi(8.85\times10^{-12})(1)}{\ln\dfrac{50}{5/2}} =$$

$$= \frac{\pi(8.85\times10^{-12})}{\ln 20} = 9.28\times10^{-12}\ \text{Ф/м}.$$

Тогда ёмкость двухпроводной линии длиной, предположим, 500 м равна

$$C = (9.28\times10^{-12}\times500) =$$
$$= \mathbf{4\,640\ пФ}, \text{ или } \mathbf{4.64\ нФ}.$$

Энергия, накопленная в электрическом поле

Накопленная в электрическом поле конденсатора *энергия* определяется выражением (см. гл. 44)

$$\boxed{W_f = \frac{1}{2}CV^2} \qquad (8)$$

Например, накопленную в конденсаторе 10 нФ энергию, когда он заряжен до 1 кВ, находим из уравнения

$$W_f = \frac{1}{2}CV^2 = \frac{1}{2}(10\times10^{-9})(10^3)^2 = \mathbf{5\ мДж}.$$

Энергия, накопленная на единицу объёма диэлектрика, равна

$$\boxed{W_f = \frac{1}{2}DE = \frac{1}{2}\varepsilon_0\varepsilon_r E^2 = \frac{D^2}{2\varepsilon_0\varepsilon_r}} \qquad (9)$$

Например, конденсатор с ёмкостью 400 пФ заряжен до разности потенциалов 100 В. Площадь его поперечного сечения равна 200 см^2, а относительная диэлектрическая проницаемость диэлектрика, заполняющего конденсатор, — 2.3.

Накопленная на единицу объёма диэлектрика энергия в соответствии с уравнением (9)

$$W_f = \frac{D^2}{2\varepsilon_0\varepsilon_r}.$$

Плотность электрического потока

$$D = \frac{Q}{A} = \frac{CV}{A} = \frac{(400 \times 10^{-12})(100)}{200 \times 10^{-12}} = 2 \times 10^{-6} \text{ Кл/м}^2.$$

Тогда накопленная энергия

$$W_f = \frac{D^2}{2\varepsilon_0\varepsilon_r} = \frac{(2 \times 10^{-6})^2}{2(8.85 \times 10^{-12})(2.3)} =$$

$$= \mathbf{0.0983\ Дж/м^3}, \text{ или } \mathbf{98.3\ мДж/м^3}.$$

Скин-эффект

Текущий в однородном проводнике постоянный ток стремится распределяться равномерно по поперечному сечению проводника. Однако при переменном токе, особенно на высокой частоте, ток в проводнике распределяется по доступному для него поперечному сечению не равномерно, а стремится сконцентрироваться на поверхности проводника. Это явление называют *скин-эффектом* (от английского skin — поверхность. — *Прим. переводчика*). Когда ток течёт через проводник, возникающий в результате магнитный поток имеет форму концентрических окружностей. Некоторые такие потоки существуют внутри проводника и более сильно связаны с током вблизи центра. В результате индуктивность центральной части проводника больше, чем индуктивность проводника вблизи поверхности из-за большего количества индуктивных связей, существующих в области центра. На высоких частотах реактивное сопротивление ($X_L = 2\pi fL$) дополнительной индуктивности достаточно большое для того, чтобы серьёзно повлиять на плотность тока, бóльшая часть которого потечёт скорее по поверхности проводника, где импеданс невелик, а не вблизи центра, где он высок.

Индуктивность концентрического цилиндра (или коаксиального кабеля)

Индуктивность L коаксиального кабеля на метр длины равна

$$\boxed{L = \frac{\mu}{2\pi}\left(\frac{1}{4} + \ln\frac{b}{a}\right)} \qquad (10)$$

где a — внутренний радиус проводника,
b — внешний радиус проводника.

Например, в коаксиальном кабеле радиус внутреннего проводника — 1 мм, а радиус внешней оплётки — 4 мм.

Определим индуктивность кабеля на метр длины, полагая, что относительная магнитная проницаемость равна 1.

В соответствии с уравнением (10)

$$L = \frac{\mu}{2\pi}\left(\frac{1}{4} + \ln\frac{b}{a}\right) =$$

$$= \frac{\mu_0\mu_r}{2\pi}\left(\frac{1}{4} + \ln\frac{4.0}{1.0}\right) = \frac{(4\pi \times 10^{-7})(1)}{2\pi}(0.25 + \ln 4) =$$

$$= \mathbf{3.27 \times 10^{-7}}\ \textbf{Гн/м}, \text{ или } \mathbf{0.327}\ \textbf{мкГн/м}.$$

Индуктивность изолированной двухпроводной линии

Индуктивность изолированной *двухпроводной линии* на метр длины равна

$$\boxed{L = \frac{\mu_0\mu_r}{\pi}\left(\frac{1}{4} + \ln\frac{D}{a}\right)} \qquad (11)$$

где D — расстояние между осями двух проводников,
a — радиус каждого проводника.

В большинстве линий, используемых на практике, относительная магнитная проницаемость μ_r равна 1.

Например, определим индуктивность двухпроводной однофазной линии длиной 1 км с диаметром проводников 10 мм и разнесённых друг от друга в воздухе на 800 мм.

Из уравнения (11) индуктивность на метр длины

$$L = \frac{\mu_0\mu_r}{\pi}\left(\frac{1}{4} + \ln\frac{D}{a}\right) = \frac{(4\pi \times 10^{-7})(1)}{\pi}\left(\frac{1}{4} + \ln\frac{800}{10/2}\right) =$$

$$= 4 \times 10^{-7}\,(0.25 + \ln 160) = 21.3 \times 10^{-7}\ \text{Гн/м}.$$

Тогда индуктивность линии длиной 1 км

$$L = 21.3 \times 10^{-7} \times 10^{3} =$$

$$= \mathbf{21.3 \times 10^{-4}}\ \textbf{Гн}, \text{ или } \mathbf{21.3}\ \textbf{мГн}.$$

Энергия, накопленная в магнитном поле

Энергия магнитного поля на единицу объёма в немагнитной среде равна

$$\boxed{W_f = \frac{1}{2}HB = \frac{1}{2}\mu_0 H^2 = \frac{B^2}{2\mu_0}} \qquad (12)$$

Например, протяжённость воздушного зазора в приборе с подвижным магнитом составляет 20 мм, а площадь его поперечного сечения равна 500 мм^2. Плотность потока равна 50 мТл. Определим общее количество энергии, накопленной в магнитном поле зазора.

В соответствии с уравнением (12)

$$W_f = \frac{B^2}{2\mu_0} = \frac{(50 \times 10^{-3})^2}{2(4\pi \times 10^{-7})} = 9.95 \times 10^2 \text{ Дж/м}^3.$$

Объём воздушного зазора

$$Al = (500 \times 2.0) \text{ мм}^3 = 1\,000 \times 10^{-9} \text{ м}^3.$$

Тогда накопленная в зазоре энергия

$$W_f = 9.95 \times 10^2 \times 1\,000 \times 10^{-9} =$$

$$= \mathbf{9.95 \times 10^{-4}}\ \textbf{Дж}, \text{ или } \textbf{0.995 мДж}, \text{ или } \textbf{995 мкДж}.$$

Энергия магнитного поля, накопленная в катушке индуктивности (см. гл. 48), вычисляется по формуле

$$\boxed{W_f = \frac{1}{2}LI^2} \qquad (13)$$

Например, энергия, накопленная в катушке индуктивности 200 мГн, когда в ней течёт ток, равна

$$W_f = \frac{1}{2}LI^2 = \frac{1}{2}(200 \times 10^{-3})(50 \times 10^{-3})^2 =$$

$$= \mathbf{2.5 \times 10^{-4}}\ \textbf{Дж}, \text{ или } \textbf{0.25 мДж}, \text{ или } \textbf{250 мкДж}.$$

80. АТТЕНЮАТОРЫ

Введение

Аттенюатор — это прибор для внесения специальных потерь между источником сигнала и согласованной нагрузкой, не приводящий к нарушению взаимосвязи импеданса, необходимого для их согласования. Внесённые потери должны быть постоянны независимо от частоты. Так как реактивные элементы (L или C) изменяются с частотой, то идеальные делители мощности — это цепи, содержащие «чистые» сопротивления. Фиксированный сегмент аттенюатора называют «пустышкой». («*pad*»).

Затухание (ослабление) сигнала — это уменьшение напряжения или тока вследствие его прохождения по линии или через аттенюатор. Достичь можно любого уровня затухания, если подобрать резисторы с нужным сопротивлением, но входной и выходной импедансы аттенюатора должны быть такими, чтобы составляющие импеданса, существующие в цепи, куда его подключили, не были бы искажены. Поэтому наряду с необходимым затуханием аттенюатор должен обеспечивать «правильные» входной и выходной импедансы.

Четырёхполюсники

Схема, в которой электроэнергия подаётся на одну пару выводов, а выводится с другой пары выводов, называют *четырёхполюсник*. Следовательно, аттенюатор — это четырёхполюсник, так же как и линия электропередачи, трансформаторы и электронные усилители. Если схема состоит только из пассивных элементов, как это бывает в аттенюаторах, говорят, что такая схема *пассивная*; если схема содержит источник ЭДС, как это бывает в электронном усилителе, то говорят, что схема *активная*.

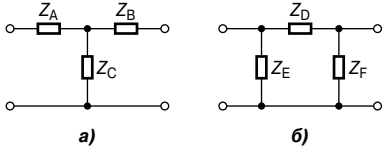

Рис. 80.1

На **Рис. 80.1а** показан T-аттенюатор. Он называется *симметричным*, если $Z_A = Z_B$. На **Рис. 80.1б** показан π-*аттенюатор*, который является симметричным, если $Z_E = Z_F$.

Если $Z_A \neq Z_B$ на **Рис. 80.1а**, а $Z_E \neq Z_F$ на **Рис. 80.1б**, то аттенюаторы называются *асимметричными*. Обе показанные схемы

имеют один общий вывод, который может быть заземлён. Про такой аттенюатор говорят, что он несбалансирован.

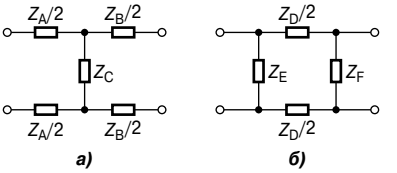

Рис. 80.2

Сбалансированные T- и π-образные аттенюаторы показаны соответственно на **Рис. 80.2а** и на **Рис. 80.2б**.

Характеристический импеданс

Входной импеданс цепи — это отношение напряжения к току (в комплексной форме) на входе. В случае четырёхполюсника входной импеданс часто изменяется в зависимости от импеданса нагрузки на выходе. Для любого пассивного четырёхполюсника всегда можно найти определённое значение импеданса нагрузки, при котором входной импеданс будет иметь значение, равное импедансу нагрузки. Такой импеданс асимметричного четырёхполюсника называют *повторным*, и его значение зависит от того, какую пару выводов задействовали в качестве входа, а какую в качестве выхода (следовательно, существует два значения повторного импеданса, по одному для каждого направления).

В случае симметричного четырёхполюсника у повторного импеданса существует только одно значение, и такой импеданс называется *характеристическим*.

Логарифм отношения двух мощностей

Отношение двух мощностей (P_1 и P_2) можно выразить в логарифмической форме, как это показано в гл. 50. Пусть P_1 — это мощность на входе системы, а P_2 — на выходе.

Если использовать десятичные логарифмы, тогда

$$\boxed{\begin{aligned}&\text{отношение мощностей в децибелах} = \\ &= 10\lg\frac{P_2}{P_1} = 20\lg\frac{V_2}{V_1} = 20\lg\frac{I_2}{I_1}\end{aligned}} \qquad (1)$$

Например, предположим, что 5% подаваемой к кабелю мощности появляется на выходе. Определим затухание (в децибелах).

Из уравнения (1) следует

$$\text{отношение мощностей в децибелах} = 10\ \lg\frac{P_2}{P_1} = 10\ \lg\frac{5}{100} =$$

$$= 10\ \lg 0.05 = \mathbf{-13\ дБ}.$$

Значит, затухание (то есть потери мощности) равно 13 дБ.

Другой пример. Коэффициент усиления усилителя равен 15 дБ, а входная мощность — 12 мВт. Определим выходную мощность.

Из уравнения (1) следует:

$$15 = 10\ \lg\left(\frac{P_2}{12}\right),$$

или

$$1.5 = \lg\left(\frac{P_2}{12}\right),$$

где P_2 — выходная мощность в милливаттах.

По определению логарифов имеем

$$\left(\frac{P_2}{12}\right) = 10^{1.5},$$

откуда выходная мощность

$$P_2 = 12(10)^{1.5} = \mathbf{379.5\ мВт}.$$

Если применить логарифмы с основанием e (то есть использовать натуральные, или неперовы логарифмы), то

$$\boxed{\left.\begin{array}{l}\text{отношение мощностей}\\ \text{в неперах}\end{array}\right\} = \frac{1}{2}\ \ln\frac{P_2}{P_1} = \ln\frac{V_2}{V_1} = \ln\frac{I_2}{I_1}} \qquad (2)$$

Следовательно, если отношение мощностей

$$\frac{P_2}{P_1} = 5, \text{ то}$$

$$\text{отношение мощностей в неперах} = \frac{1}{2}\ \ln 5 = 0.805.$$

Затухание сигнала в фильтрах и в линиях связи происходит по экспоненте, и именно в таких случаях удобно применять единицу измерения *непер* (см. гл. 81 и 83).

Симметричный *T*-образный аттенюатор

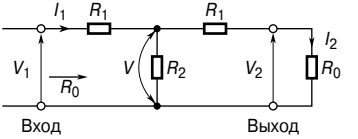

Рис. 80.3

Для показанного на **Рис. 80.3** *симметричного T-образного аттенюатора* характеристический импеданс определяется соотношением

$$\boxed{R_0 = \sqrt{R_1^2 + 2R_1R_2}} \qquad (3)$$

или

$$\boxed{R_0 = \sqrt{R_{OC}R_{SC}}} \qquad (4)$$

где R_{OC} — сопротивление на входе при разомкнутом выходе,
R_{SC} — сопротивление на входе при короткозамкнутом выходе

Например, если на **Рис. 80.3** $R_1 = 20$ Ом и $R_2 = 15$ Ом, то характеристический импеданс R_0 равен

$$R_0 = \sqrt{R_1^2 + 2R_1R_2} = \sqrt{20^2 + 2(20)(15)} = \mathbf{31.62\ Ом}.$$

Тот же результат получим, используя формулу (4).

При разомкнутом выходе сопротивление на входе

$$R_{OC} = 20 + 15 = 35 \text{ Ом},$$

а при короткозамкнутом выходе сопротивление на входе

$$R_{SC} = 20 + \frac{(20)(15)}{20 + 15} = 28.57 \text{ Ом},$$

откуда

$$R_0 = \sqrt{R_{OC}R_{SC}} = \sqrt{(35)(28.57)} = \mathbf{31.62\ Ом}.$$

Расчёт симметричного T-образного аттенюатора

Если для симметричного *T*-аттенюатора (**Рис. 80.3**) известны характеристический импеданс R_0 и отношение $N\left(= \frac{V_1}{V_2}\right)$, то

$$\boxed{R_1 = R_0\left(\frac{N-1}{N+1}\right)} \quad \text{и} \quad \boxed{R_2 = R_0\left(\frac{2N}{N^2-1}\right)} \qquad (5)$$

Например, рассчитаем сопротивления резисторов симметричного фиксированного T-образного аттенюатора, обеспечивающего затухание напряжения 20 дБ и имеющего характеристический импеданс 600 Ом.

В соответствии с уравнением (1) отношение напряжений в децибелах $= 20 \lg \frac{V_1}{V_2}$.

Так как $N = \frac{V_1}{V_2}$, то $20 = 20 \lg N$,

откуда

$$N = 10.$$

Подставив в уравнение (5) значения N и характеристического импеданса $R_0 = 600$ Ом, получим

$$R_1 = R_0\left(\frac{N-1}{N+1}\right) = (600)\left(\frac{10-1}{10+1}\right) = \mathbf{491\ Ом}$$

и

$$R_2 = R_0\left(\frac{2N}{N^2-1}\right) = (600)\left(\frac{2(10)}{10^2-1}\right) = \mathbf{121\ Ом}.$$

[П р о в е р к а. Подставив в уравнение (3) вместо R_0 и R_1 их значения, получим значение характеристического сопротивления:

$$R_0 = \sqrt{R_1^2 + 2R_1R_2} = \sqrt{491^2 + 2(491)(121)} = 600\ \text{Ом}].$$

Симметричный π-образный аттенюатор

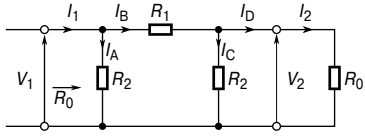

Рис. 80.4

Для показанного на **Рис. 80.4** *симметричного π-аттенюатора* характеристический импеданс R_0 определяется соотношением

$$\boxed{R_0 = \sqrt{\left(\frac{R_1R_2^2}{R_1+2R_2}\right)}} \qquad (6)$$

или

$$\boxed{R_0 = \sqrt{R_{OC}R_{SC}}} \qquad (7)$$

Например, если на **Рис. 80.4** $R_1 = 20$ Ом и $R_2 = 15$ Ом, то в соответствии с уравнением (6) характеристический импеданс R_0 равен

- $R_0 = \sqrt{\left(\dfrac{R_1 R_2^2}{R_1 + 2R_2}\right)} = \sqrt{\dfrac{(20)(15)^2}{10 + 2(15)}} = \mathbf{9.49\ Ом}.$

Тот же результат получим, используя формулу (7).

- При разомкнутом выходе сопротивление на входе

$$R_{OC} = \frac{(15)(20 + 15)}{15 + (20 + 15)} = 10.5 \text{ Ом},$$

а при короткозамкнутом выходе сопротивление на входе

$$R_{SC} = \frac{(15)(20)}{15 + 20} = 8.57 \text{ Ом}.$$

Тогда, подставив в уравнение (7) значения R_{OC} и R_{SC}, получим

$$R_0 = \sqrt{R_{OC} R_{SC}} = \sqrt{(10.5)(8.57)} = \mathbf{9.49\ Ом}.$$

Расчёт симметричного π-образного аттенюатора

Если для симметричного π-образного аттенюатора (**Рис. 80.4**) известны характеристический импеданс R_0 и отношение $N\left(= \dfrac{V_1}{V_2}\right)$, то

$$\boxed{R_1 = R_0\left(\frac{N^2 - 1}{2N}\right)} \quad \text{и} \quad \boxed{R_2 = R_0\left(\frac{N + 1}{N - 1}\right)} \qquad (8)$$

Например, чтобы получить симметричный π-образный аттенюатор с ослаблением напряжения 25 дБ, определим значение сопротивлений R_1 и R_2 (характеристический импеданс — 600 Ом).

В соответствии с уравнением (1) имеем

$$25 = 20 \lg \frac{V_1}{V_2} = 20 \lg N,$$

откуда

$$\lg N = \frac{25}{20} = 1.25.$$

По определению логарифмов

$$N = 10^{1.25} = 17.78.$$

Тогда, подставив в уравнение (8) значения N и характеристического импеданса, получим

$$R_1 = R_0\left(\frac{N^2-1}{2N}\right) = (600)\left(\frac{17.78^2-1}{2(17.78)}\right) = \mathbf{5.317\ кОм},$$

$$R_2 = R_0\left(\frac{N+1}{N-1}\right) = (600)\left(\frac{17.78+1}{17.78-1}\right) = \mathbf{671.5\ Ом}.$$

[П р о в е р к а . Подставив в уравнение (6) значения R_1 и R_2, получим значение характеристического сопротивления

$$R_0 = \sqrt{\left(\frac{R_1R_2^2}{R_1+2R_2}\right)} = \sqrt{\frac{(5317)(671.5)^2}{5317+2(671.5)}} = 600\ \text{Ом.}]$$

Вносимые потери

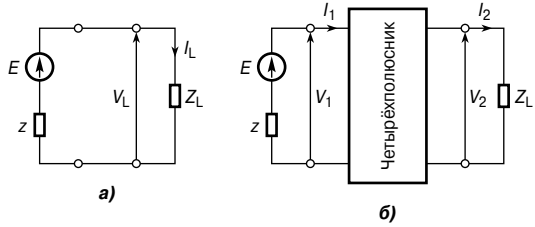

Рис. 80.5

На **Рис. 80.5а** показан генератор E, соединённый непосредственно с нагрузкой Z_L. Обозначим ток в цепи как I_L, а разность потенциалов на нагрузке — V_L. Внутренний импеданс источника обозначим как z.

На **Рис. 80.5б** показан четырёхполюсник, подсоединённый к генератору E и нагрузке Z_L. Ток через нагрузку, обозначенный как I_2, и разность потенциалов на нагрузке, обозначенная как V_2, как правило, меньше, чем ток I_L и напряжение V_L на **Рис. 80.5а** из-за того, что между генератором и нагрузкой подключили четырёхполюсник.

Коэффициент вносимых потерь A_L определяют соотношением

$$A_L = \frac{\text{напряжение на нагрузке, непосредственно соединённой с генератором}}{\text{напряжение на нагрузке при подсоединении четырёхполюсника}}.$$

Так как $V_L = I_L Z_L$ и $V_2 = I_2 Z_L$, то можно записать

$$\boxed{A_L = \frac{V_L}{V_2} = \frac{I_L}{I_2}} \qquad (9)$$

Так как и V_L, и V_2 определяются разностью потенциалов на одном и том же импедансе Z_L, то коэффициент вносимых потерь в децибелах

$$\boxed{\begin{array}{c}\text{коэффициент потерь вставки} = \\ = 20\ \lg\left(\frac{V_L}{V_2}\right)\text{дБ, или } 20\ \lg\left(\frac{I_L}{I_2}\right)\end{array}} \qquad (10)$$

Когда схема замкнута на характеристический импеданс Z_0, говорят, что схема согласована. В таких условиях входной импеданс также равен Z_0, и, следовательно, вносимые потери — это просто отношение входного и выходного напряжения (то есть $\frac{V_1}{V_2}$). Следовательно, для схемы, замкнутой на характеристический импеданс,

$$\boxed{\text{вносимые потери} = 20\ \lg\left(\frac{V_1}{V_2}\right)\text{дБ}, \quad \text{или} \quad 20\ \lg\left(\frac{I_1}{I_2}\right)}$$

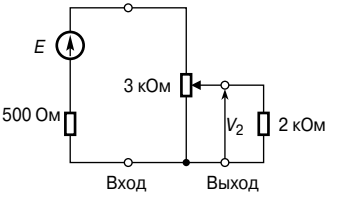

Рис. 80.6

Например, реостат 0...3 кОм непосредственно соединён с выходом генератора сигнала, внутреннее сопротивление которого равно 500 Ом. Присоединив нагрузку 2 кОм к средней точке реостата, определим вносимые потери на ответвлении, предположим, 2 кОм. Принципиальная схема дана на **Рис. 80.6**.

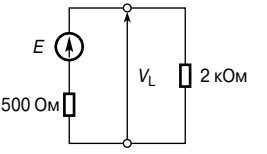

Рис. 80.7

Без реостата в цепи (**Рис. 80.7**) напряжение V_L на нагрузке 2 кОм равно

$$V_L = \left(\frac{2\,000}{2\,000 + 500}\right)E = 0.8E.$$

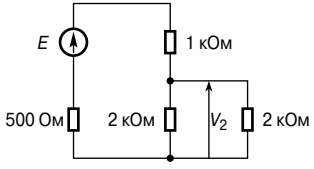

Рис. 80.8

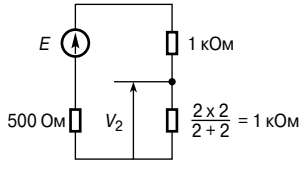

Рис. 80.9

При ответвлении 2 кОм схему на **Рис. 80.7** можно перестроить так, как показано на **Рис. 80.8**, которая в свою очередь упрощается так, как показано на **Рис. 80.9**, откуда найдём V_2.

$$V_2 = \left(\frac{1\,000}{1\,000 + 1\,000 + 500}\right)E = 0.4E.$$

Теперь, в соответствии с уравнением (9), коэффициент вносимых потерь

$$A_{\mathrm{L}} = \frac{V_{\mathrm{L}}}{V_2} = \frac{0.8E}{0.4E} = \mathbf{2},$$

или, в соответствии с уравнением (10), коэффициент вносимых потерь в децибелах

$$A_{\mathrm{L}} = 20\ \lg\left(\frac{V_L}{V_2}\right) = 20\lg 2 = \mathbf{6.02}\ \textbf{дБ}.$$

Асимметричные *T*- и π-образные аттенюаторы

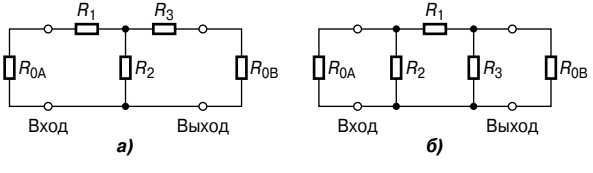

Рис. 80.10

На **Рис. 80.10а** показан *асимметричный T-образный аттенюатор*, у которого сопротивление $R_{11} \neq R_3$. На **Рис. 80.10б** показан асимметричный π-образный аттенюатор, у которого $R_2 \neq R_3$.

Если смотреть со стороны входа, то в каждом из аттенюаторов выходной импеданс равен $R_{0\mathrm{B}}$; если смотреть со стороны выхода, то входной импеданс равен $R_{0\mathrm{A}}$. Так как аттенюаторы несимметричны, то $R_{0\mathrm{A}}$ имеет отличное от $R_{0\mathrm{B}}$ значение.

Если выход аттенюатора нагружен на импеданс Z, и при этом значение импеданса «видимого» со стороны входа окажется таким же как у импеданса Z, то такой импеданс называют *повторным*.

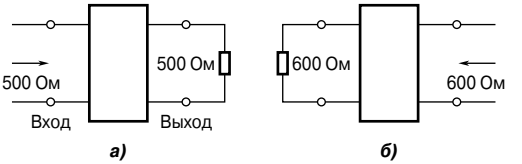

Рис. 80.11

Например, импеданс, видимый со стороны входа (**Рис. 80.11а**) равен, предположим, 500 Ом когда выход аттенюатора нагружен на резистор 500 Ом. Импеданс, «видимый» со стороны выхода (**Рис. 80.11б**) равен, предположим, 600 Ом, когда вход замкнут на 600 Ом. (В симметричных *T*- и π-образных аттенюаторах оба повторных импеданса равны, причём их значения равно их характеристическому импедансу).

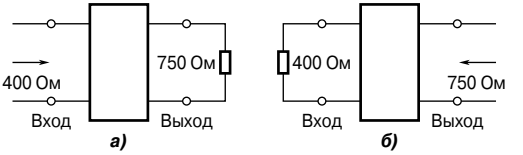

Рис. 80.12

Импедансы R_{0A} и R_{0B} называют *зеркальными*, если входной импеданс четырехполюсника с подключенным к его выходу импедансом R_{0B} равен R_{0A}, а выходной импеданс четырехполюсника с подключенным к его входу импедансом R_{0A} равен R_{0B}. Например, случай, когда R_{0A} = 400 Ом, а R_{0B} = 750 Ом, изображен на **Рис. 80.1**2.

Считается, что несимметричная схема нагружена правильно, когда она нагружена на зеркальный импеданс. (Если зеркальные импедансы равновелики, то их значения равны характеристическому импедансу).

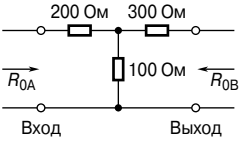

Рис. 80.13

Например, несимметричный *T*-образный аттенюатор показан на **Рис. 80.13.**

Определим зеркальные импедансы «видимые со стороны входа и выхода».

Зеркальный импеданс R_{0A}, «видимый» со стороны входа на **Рис. 80.13**, вычисляется из уравнения (4)

$$R_{0A} = \sqrt{R_{OC}R_{SC}}$$

где R_{OC} и R_{SC} — сопротивления, «видимые» со стороны выхода соответственно при разомкнутом и замкнутом входе.

$$R_{OC} = 200 + 100 = 300 \text{ Ом},$$

$$R_{SC} = 200 + \frac{(100)(300)}{100 + 300} = 275 \text{ Ом}.$$

Тогда

$$R_{OA} = \sqrt{(300)(275)} = \mathbf{287.2\ Ом}.$$

Аналогично находим зеркальный импеданс R_{0B}, «видимый» со стороны входа

$$R_{0B} = \sqrt{R_{OC}R_{SC}}$$

где R_{OC} и R_{SC} — сопротивления, «видимые» со стороны входа соответственно при разомкнутом и замкнутом выходе.

$$R_{OC} = 300 + 100 = 400 \text{ Ом},$$

$$R_{SC} = 300 + \frac{(200)(100)}{200 + 100} = 366.7 \text{ Ом}$$

Тогда

$$R_{0B} = \sqrt{(400)(366.7)} = \mathbf{383\ Ом}.$$

Таким образом, зеркальные сопротивления будут 287.2 Ом и 383 Ом.

[П р о в е р к а:

$$R_{0A} = 200 + \frac{(100)(300 + 383)}{100 + 300 + 383} = 287.2 \text{ Ом}$$

$$R_{0B} = 300 + \frac{(100)(200 + 287.2)}{100 + 200 + 287.2} = 383 \text{ Ом.}]$$

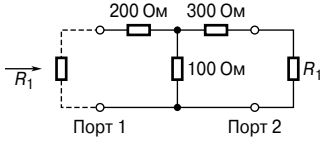

Рис. 80.14

Повторное сопротивление, «видимое» со стороны входа, показано на **Рис. 80.14** как R_1.

Рассчитаем R_1:

$$R_1 = 200 + \frac{(100)(300 + R_1)}{100 + 300 + R_1} = 200 + \frac{30\,000 + 100R_1}{400 + R_1} =$$

$$= \frac{80\,000 + 200R_1 + 30\,000 + 100R_1}{400 + R_1},$$

откуда,

$$400R_1 + R_1^2 = 80\,000 + 200R_1 + 30\,000 + 100R_1$$

и

$$R_1^2 + 100R_1 - 110\,000 = 0\,.$$

Решая квадратное уравнение и пренебрегая отрицательным значением, получаем

$$R_1 = \frac{-100 \pm \sqrt{100^2 - (4)(1)(-110000)}}{2}$$

$$= \frac{-100 \pm 670.8}{2} = \mathbf{285.4\ Ом}$$

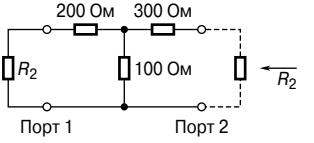

Рис. 80.15

Зеркальное сопротивление, «видимое» со стороны выхода, показано на **Рис. 80.15** как R_2.

Рассчитаем R_2:

$$R_2 = 300 + \frac{(100)(200 + R_2)}{100 + 200 + R_2} =$$

$$= 300 + \frac{20\,000 + 100R_2}{300 + R_2},$$

откуда

$$300R_2 + R_2^2 = 90\,000 + 300R_2 + 20\,000 + 100R_2$$

и

$$R_2^2 - 100R_2 - 110\,000 = 0\,.$$

Решая квадратное уравнение и пренебрегая отрицательным значением, получаем

$$R_2 = \frac{100 \pm \sqrt{(-100)^2 - (4)(1)(-110000)}}{2} =$$

$$= \frac{100 \pm 670.8}{2} = \mathbf{385.4\ Ом}.$$

Таким образом, зеркальные сопротивления аттенюатора, показанного на **Рис. 80.13** равны 285.4 Ом и 385.4 Ом.

Г-образный аттенюатор

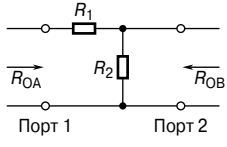

Рис. 80.16

Для *с Г-образного аттенюатора,* который показан на **Рис. 80.16**, справедливы уравнения

$$\boxed{R_1 = \sqrt{R_{0A}(R_{0A} - R_{0B})}} \quad \text{и} \quad \boxed{R_2 = \sqrt{\left(\frac{R_{0A}R_{0B}^2}{R_{0A} - R_{0B}}\right)}} \qquad (11)$$

Например, если генератор, внутреннее сопротивление которого 400 Ом, соединён с нагрузкой 100 Ом через *Г*-образный аттенюатор, как это показано на **Рис. 80.16**, тогда из уравнений (11) имеем

$$R_1 = \sqrt{R_{0A}(R_{0A} - R_{0B})} = \sqrt{400(400 - 100)} = \mathbf{346.4\ Ом}$$

и

$$R_2 = \sqrt{\left(\frac{R_{0A}R_{0B}^2}{R_{0A} - R_{0B}}\right)} = \sqrt{\left(\frac{400(100)^2}{400 - 100}\right)} = \mathbf{115.5\ Ом}.$$

Каскадное соединение четырёхполюсников

Зачастую четырёхполюсники соединяют каскадами, то есть выход первой схемы (звена) становится входом второй и так далее, как это видно на **Рис. 80.17**. Следовательно, аттенюатор может состоять из нескольких каскадных звеньев с тем, чтобы достичь желаемых рабочих характеристик всей системы.

Если каскад организован так, что импеданс звена на входе, и импеданс, на который нагружен выход имеют одно значение, то каждое звено (полагают, что они симметричны) будет иметь одинаковый характеристический импеданс Z_0, и последнее звено замкнётся на Z_0.

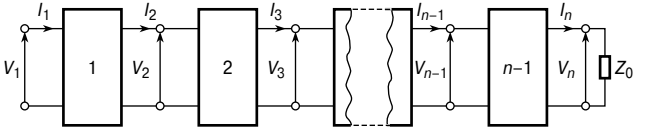

Рис. 80.17

Это значит, что каждое звено будет иметь согласующуюся нагрузку, и, следовательно, затухание сегмента 1 на **Рис. 80.17** в децибелах равняется

$$a_1 = 20 \lg \frac{V_1}{V_2}.$$

Аналогично затухание на звене 2 будет

$$a_2 = 20 \lg \frac{V_2}{V_3}$$

и так далее.

Общее затухание по правилам сложения логарифмов определяется выражением

$$a = 20 \lg \frac{V_1}{V_n} = 20 \lg\left(\frac{V_1}{V_2} \times \frac{V_2}{V_3} \times \frac{V_3}{V_4} \times \ldots \times \frac{V_{n-1}}{V_n}\right) =$$

$$= 20 \lg \frac{V_1}{V_2} + 20 \lg \frac{V_2}{V_3} + \ldots + 20 \lg \frac{V_{n-1}}{V_n},$$

то есть

$$\boxed{\textbf{общее ослабление } a = a_1 + a_2 + \ldots + a_{n-1}} \qquad (12)$$

Следовательно, общее затухание — это сумма затуханий (в децибелах) согласующихся сегментов.

Например, пять одинаковых сегментов аттенюатора соединены в каскад. Общее затухание равно 70 дБ, а напряжение на входе первогозвена равно 20 мВ.

Из уравнения (12) следует, что общее затухание равно сумме затуханий отдельно взятых сегментов, а так как в данном случае звенья одинаковы, то

$$\textbf{затухание каждого сегмента} = \frac{70}{5} = \mathbf{14}\ \textbf{дБ}.$$

Если V_1 — входное напряжение в первом звене, а V_O – выходное напряжение последнего звена, то

$$\text{общее затухание} = 20\lg\left(\frac{V_1}{V_O}\right),$$

то есть

$$70 = 20\lg\left(\frac{20}{V_O}\right),$$

где V_O измеряется в милливольтах,
или

$$3.5 = \lg\left(\frac{20}{V_O}\right).$$

По определению логарифмов имеем

$$10^{3.5} = \frac{20}{V_O}.$$

откуда находим выходное напряжение последнего звена:

$$V_O = \frac{20}{10^{3.5}} = 6.32 \times 10^{-3} \text{ мВ} =$$

$$= \mathbf{6.32\ мкВ}.$$

81. ФИЛЬТРЫ

Введение

Фильтр — это схема, выполненная так, чтобы пропускать сигналы с частотами определённой полосы (называемой *полосой пропускания*) с незначительным затуханием, но большим ослаблением сигналов других полос (называемыми *полосами заграждения*).

Фильтр состоит из элементов с реактивными сопротивлениями и поэтому чувствителен к частоте. Так как определённые частоты надо пропускать с минимальными потерями, в идеале катушки индуктивности и конденсаторы должны быть «чистыми» компонентами, поскольку присутствие активного сопротивления приводит к некоторому затуханию сигнала на всех частотах.

Между полосой пропускания фильтра, где в идеале затухание равно нулю, и полосой заграждения, где в идеале затухание бесконечно, находится *частота среза* (пороговая частота), при которой затухание меняется от нуля до некоторого конечного значения.

Фильтрующая схема, не имеющая никаких источников энергии, называется *пассивной*, а схема, содержащая один или более источник энергии, называется *активной* фильтрующей.

Фильтры применяют почти во всех устройствах электросвязи и системах управления. Ширина полосы частот фильтров, применяемых в системах электросвязи, варьируется от долей герца до мегагерц в зависимости от назначения.

Различают четыре основных типа фильтрующих сегментов:

- фильтры нижних частот;
- фильтры верхних частот;
- фильтры полосовые;
- фильтры заграждающие.

Фильтры нижних частот

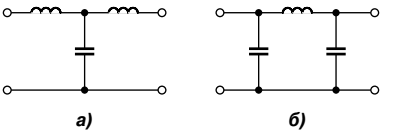

Рис. 81.1

На **Рис. 81.1** показаны простые несбалансированные сегменты фильтров с T-образной и π-образной схемами с последовательно соединёнными катушками индуктивности и шунтирующими элементами (в данном случае — конденсаторами).

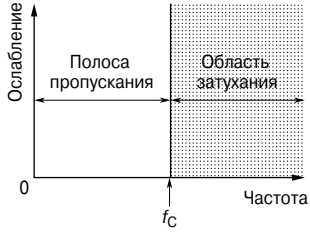

Рис. 81.2

Если любой сегмент подсоединить к сети с постоянно возрастающей частотой, то каждый сегмент будет иметь частотную характеристику затухания, как это показано на **Рис. 81.2**.

Это идеальная характеристика, что предполагает чисто реактивные элементы.

Видно, что сигналы на всех частотах, от нуля до определённой частоты f_C (частота среза), проходят без затухания, а сигналы на частотах выше f_C затухают. Именно по этой причине схемы, показанные на **Рис. 81.1а** и **Рис. 81.1б**, называют *фильтрами нижних частот*.

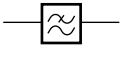

Рис. 81.3

На принципиальных схемах такие фильтры обозначают символом, показанным на **Рис. 81.3**.

Суммируя вышеизложенное, можно сказать, что фильтр нижних частот — это фильтр для пропускания сигналов на частотах ниже заданной частоты среза.

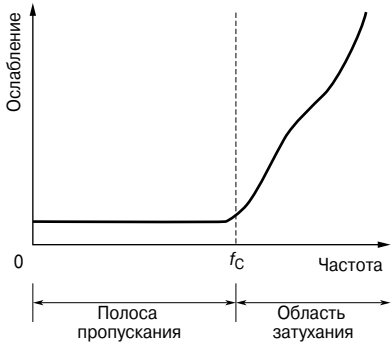

Рис. 81.4

На практике характеристическая кривая низкочастотного фильтра выглядит примерно так, как показано на **Рис. 81.4**.

Характеристику можно приблизить к идеальной, если соединить два или более одинаковых сегмента в каскад. Это приведёт

к гораздо более резкой характеристике среза, хотя затухание в полосе пропускания уменьшится ненамного.

Когда в качестве источников питания постоянного тока электронных систем используют выпрямители, нежелательный шум вносит значительная пульсация, которая даже может «поглотить» напряжение сигнала.

В этих случаях фильтры, пропускающие сигналы низких частот, добавляют для того, чтобы сгладить колебания выходного напряжения, и это одно из наиболее распространённых назначений этих фильтров в электрических цепях.

Фильтры необходимы для разделения различных сегментов замкнутой системы, а следовательно, для предотвращения нежелательного взаимовлияния. Например, добавление развязывающего низкочастотного фильтра между каждой ступенью усилителя и общим источником питания сокращает их взаимовлияние, возникающее из-за импеданса общего источника питания.

Фильтры верхних частот

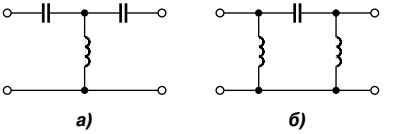

Рис. 81.5

На **Рис. 81.5** показаны простые T-образный и π-образный фильтры с последовательно соединёнными конденсаторами и шунтирующими элементами (в данном случае — катушками индуктивности).

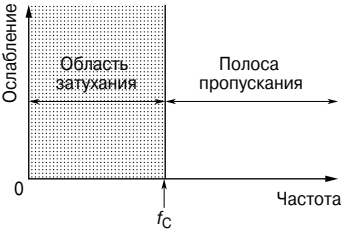

Рис. 81.6

Если любой из этих сегментов подсоединить к рабочей схеме с постоянно возрастающей частотой, то каждый из них будет иметь частотную характеристику затухания, как это показано на **Рис. 81.6**.

И вновь, как и в случае с фильтрами нижних частот, это — идеальная характеристика, предполагающая чисто реактивные элементы. Видно, что все сигналы с частотой ниже частоты среза f_C ослабляются, а все сигналы с частотой выше f_C передаются без потерь. Именно по этой причине схемы, показанные на **Рис. 81.5а** и **Рис. 81.5б** называют *фильтрами верхних частот*.

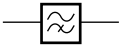

Рис. 81.7

Символ, которым обозначают такие фильтры на принципиальных схемах, показан на **Рис. 81.7**.

Суммируя изложенное выше, можно сказать, что фильтр верхних частот — это фильтр для прохождения сигналов на частотах выше заданной частоты среза.

Характеристика, показанная на **Рис. 81.6**, идеальна в том смысле, что, как предполагается, в полосе пропускания вообще нет никакого затухания, а в полосе задержания затухание бесконечно. На практике оба этих условия недостижимы. Из-за наличия сопротивления (в основном в индуктивных элементах) затухание в полосе пропускания не будет равно нулю, а затухание в полосе задержания в реальном фильтре не будет бесконечным. К потерям на сопротивлении зачастую добавляются дополнительные потери из-за частичного рассогласования.

В идеале, когда в схему добавляют фильтр, он должен быть согласован с её импедансом . Однако характеристический импеданс фильтра меняется с частотой, и фильтр может быть нагружен на импеданс, который меняется с частотой иначе. Чтобы снизить потери из-за сопротивления и рассогласования, фильтры, по возможности, применяют в условиях зеркального импеданса (см. гл. 80).

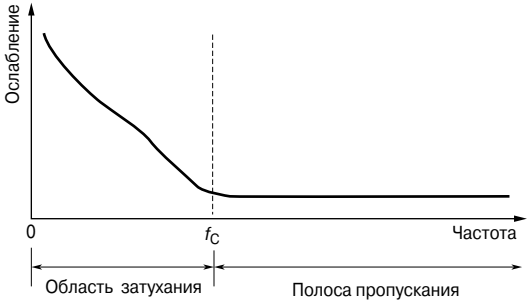

Рис. 81.8

На **Рис. 81.6** показана характеристика затухания идеального фильтра верхних частот в зависимости от частоты. На практике характеристическая кривая фильтра верхних частот скорее выглядит примерно так, как на **Рис. 81.8**.

Полосовые фильтры

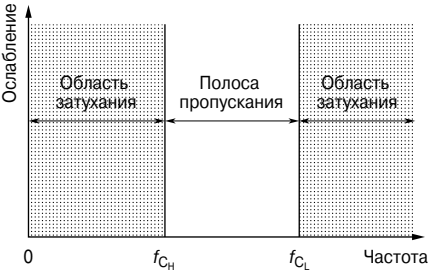

Рис. 81.9

Полосовой фильтр — это фильтр, пропускающий сигналы в диапазоне между двумя заданными частотами среза. На **Рис. 81.9** показаны характеристические кривые идеального полосового фильтра.

Такой фильтр может быть образован с помощью каскада фильтров верхних и нижних частот. Здесь f_{C_H} — это частота среза фильтра верхних частот, а f_{C_L} — частота среза фильтра нижних частот. Как видно, для полосового фильтра $f_{C_L} > f_{C_H}$, при этом полоса пропускания — это разность этих значений.

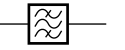

Рис. 81.10

На принципиальной схеме полосовой фильтр обозначают символом, показанным на **Рис. 81.10**.

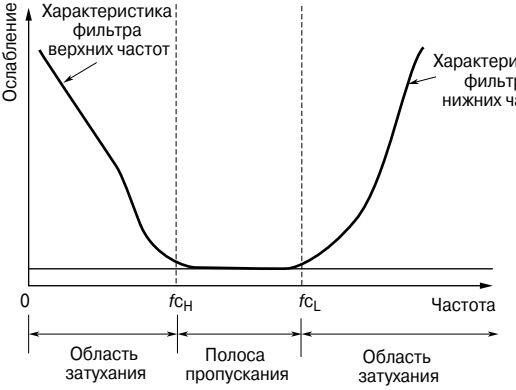

Рис. 81.11

Типичная характеристика полосового фильтра показана на **Рис. 81.11**.

Полосовые фильтры широко применяются в кварцевых и керамических резонаторах. Они также часто встречаются в усилителях промежуточной частоты в диапазоне СВЧ, где для правильной работы необходимо поддерживать точно заданную полосу частот.

Заграждающие фильтры

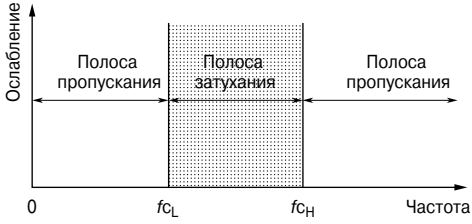

Рис. 81.12

Заграждающий фильтр — это фильтр, пропускающий сигналы на всех частотах, кроме тех, что находятся в интервале между двумя заданными частотами среза. На **Рис. 81.12** показана характеристика идеального заграждающего фильтра.

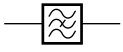

Рис. 81.13

Такой фильтр можно создать с помощью параллельного подключения фильтров верхних и нижних частот. Как видно, для заграждающего фильтра $f_{C_H} > f_{C_L}$, при этом полоса пропускания — это разность этих значений.

На принципиальной схеме заграждающий фильтр обозначают символом, показанным на **Рис. 81.13**.

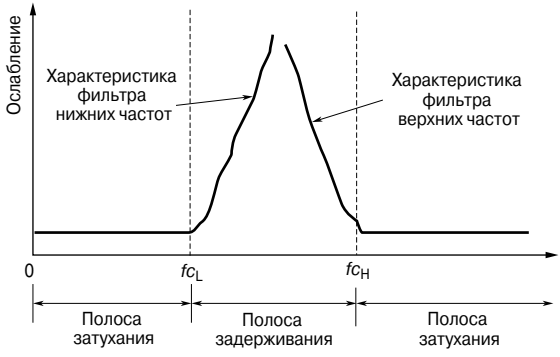

Рис. 81.14

На **Рис. 81.14** показана типичная характеристика такого фильтра.

Иногда, как в случае помех от сетевого электропитания 50 Гц в аудиосистемах, точная частота случайных помех известна. Как правило, такие помехи идут от нечётных гармоник промышленной частоты 50 Гц, например от 50 Гц. Для минимизации шумового эффекта используется точно настроенный заграждающий фильтр, рассчитанный на то, чтобы ослабить шум на частоте 250 Гц. Фильтр верхних частот с частотой среза больше 250 Гц также удалил бы помехи, но с ними были бы утеряны и некоторые низкочастотные составляющие аудиосигнала.

82. МОДУЛЯЦИЯ

Введение

Для передачи на расстояние информации, такой, как речь, музыка и данные, необходим несущий канал. Обычной практикой считается «перенос» различных сообщений, называемых *сигналами*, на разных частотах, чтобы один сигнал не создавал помехи другому. Сигнал можно сместить полностью с его первоначальной полосы на другую полосу, что достигается «наложением» одного колебания на другое.

Средний уровень частоты, на который смещается сигнал, называют *несущей частотой*, а процесс наложения информационного сигнала на несущую (канал связи) — *модуляцией*. Полученный в результате сигнал называют *модулированным*. С помощью модулирующих методик многие сигналы, такие, как телефонные разговоры, можно передавать одновременно по одной проводной паре линий. Модуляция полосы низких частот на высокочастотную несущую является ключевым моментом в радиосвязи. Использование различных несущих частот позволяет одновременно передавать много программ. Несущая частота — это частота, на которую должен быть настроен приёмник; например, для первого канала радио Би-Би-Си это — 97.6...99.8 МГц. Звуковой сигнал получают из модулированной несущей благодаря процессу, называемому *демодуляцией*.

Амплитудная модуляция

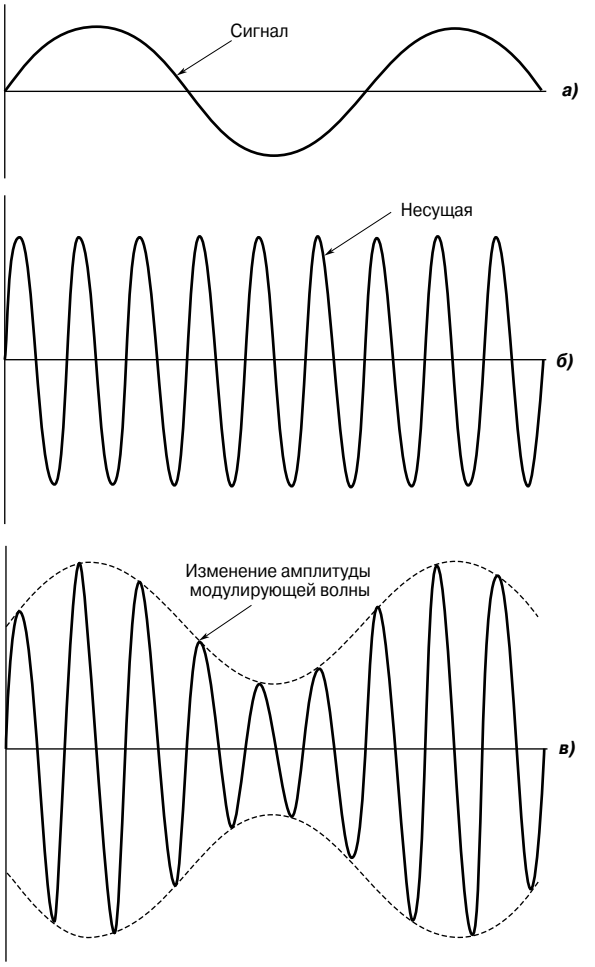

Рис. 82.1

Несущая частота должна иметь одну или более характеристику (то есть амплитуду, частоту и/или фазу), которая изменяется под воздействием информационного сигнала. Если он меняет амплитуду несущей, этот процесс называется *амплитудной модуляцией*. Для иллюстрации амплитудной модуляции рассмотрим сигнал в виде синусоидального колебания с частотой f_m, как показано на **Рис. 82.1а**, и несущую в виде синусоидального колебания с частотой f_c, как показано на **Рис. 82.1б**.

Результат амплитудной модуляции показан на **Рис. 82.1в**, причём информационный сигнал дублируется на обеих сторонах несущей; это показано пунктирными линиями, являющимися линиями построения, иллюстрирующими то, как изменяется амплитуда модулируемого колебания. В результате получается полоса частот в диапазоне от ($f_c - f_m$) до ($f_c + f_m$), то есть несущая частота ± полоса частоты сигнала. Диапазон частот между самой высокой и самой низкой из этих частот называют *полосой пропускания*.

Частотная модуляция

Вместо изменения амплитуды несущей модулирующий сигнал можно использовать для изменения её частоты.

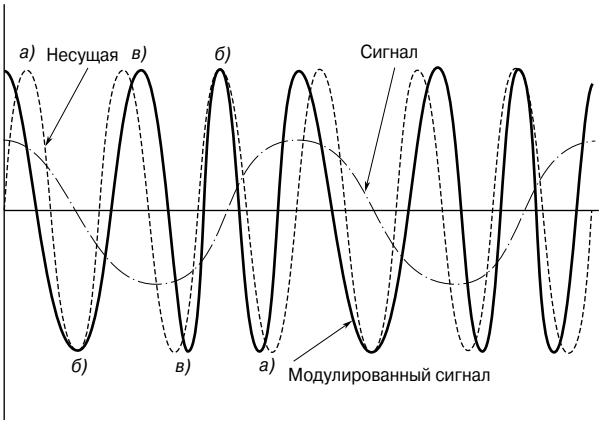

Рис. 82.2

В этом случае увеличение амплитуды сигнала вызывает изменение частоты несущей, пропорциональное амплитуде модулирующего сигнала. Этот процесс называется *частотной модуляцией*, и на **Рис. 82.2** он показан для сигнала, изменяющегося по косинусоиде.

Когда амплитуда сигнала положительна, частота несущей модулируется так, чтобы быть меньше, чем она была изначально; на рисунке это положение **а)**. Немодулированное положение несущей показано пунктиром для ориентира.

Модулируемая волна находится в том же положении, что и изначальная несущая, когда амплитуда сигнала равна нулю, как это видно на рисунке (положение **б)**).

Когда амплитуда сигнала отрицательна, частота несущей становится больше, чем частота начальной несущей, как это видно на рисунке (положение **в)**).

Девиация частоты, диапазон изменения частоты и модулирующий индекс

Девиация частоты — это термин, используемый при частотной модуляции. Девиацию определяют как наибольшее отклонение частоты частотно-модулированного сигнала от несущей частоты во время одного цикла модуляции.

Диапазон изменения частоты — это разность максимального и минимального значений мгновенной частоты частотно модулируемого сигнала.

Модулирующий индекс для синусоидальной модулирующей волны — это отношение девиации частоты к частоте модулирующего сигнала. Следовательно, модулирующий индекс — это отношение девиации частоты, вызванной определённым сигналом, к частоте этого сигнала.

Фазовая модуляция

Модулирующий сигнал можно использовать для ускорения или замедления фазы несущей пропорционально амплитуде этого сигнала. Этот метод, называемый *фазовой модуляцией*, включает также изменение частоты. В данном случае модуляция зависит от скорости изменения фазы, а следовательно, как от амплитуды, так и от частоты модулирующего сигнала. Этот процесс похож на колебания, показанные на **Рис. 82.2**.

Импульсная модуляция

При *импульсной модуляции* выбор сигнала производится на частоте, которая как минимум в 2 раза больше частоты, присутствующей в сигнале. Например, для речи, частота которой колеблется в диапазоне от 300 Гц до 3.4 кГц, типичная частота выборки — 8 кГц. На практике используют различные формы импульсной модуляции, к которым относятся амплитудно-импульсная, фазово-импульсная модуляция и модуляции по длительности импульсов.

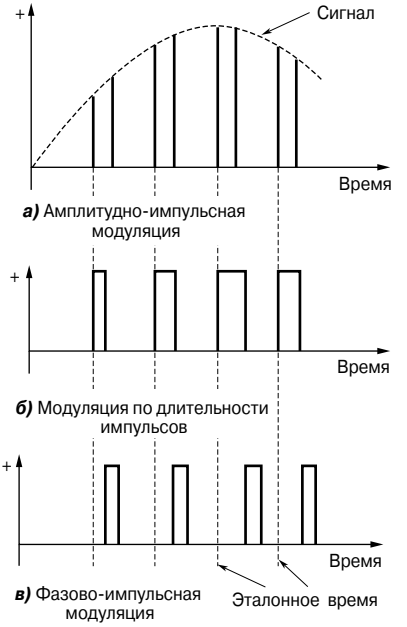

Рис. 82.3

Принцип импульсной модуляции показан на **Рис. 82.3а,** где амплитуда импульса пропорциональна амплитуде сигнала.

Амплитуда импульса может изменяться во время периода «включён» или оставаться постоянной, что приводит к ступенчатому колебанию, как это видно на **Рис. 82.3а**.

На **Рис. 82.3б** показан принцип *модуляции по длительности импульса*, при этом длительность импульса пропорциональна амплитуде сигнала.

При *фазово-импульсной модуляции* положение импульса относительно некоторого значения (например, эталонного времени выборки) пропорционально амплитуде сигнала, как это видно на **Рис. 82.3в**.

Импульсно-кодовая модуляция

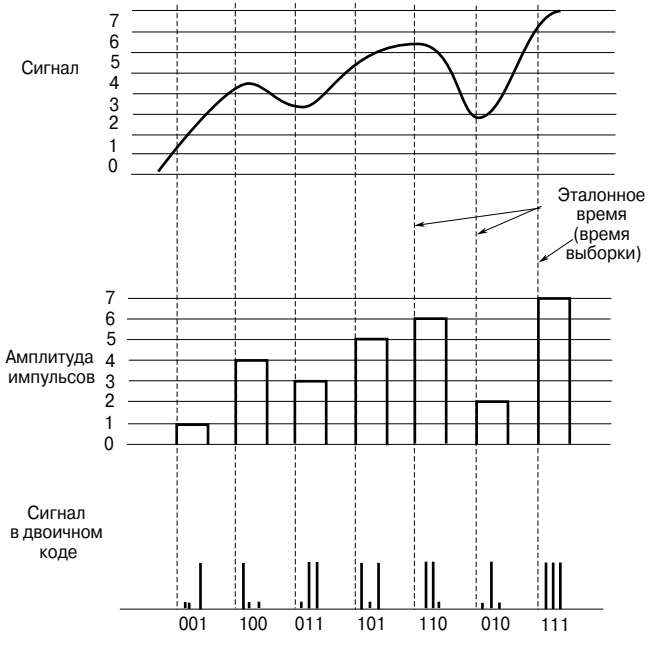

Рис. 82.4

В *импульсно-кодовой модуляции* амплитуда сигнала делится на некоторое число равных приращений, причём каждое приращение обозначается числом. Например, амплитуда, делённая на 8 приращений, может иметь мгновенное значение амплитуды, передаваемое с использованием двоичной системы счисления с тремя битами, и уровень передаётся как: 000, 001, 011,..., 111. Этот принцип показан на **Рис. 82.4**.

Следовательно, при импульсно-кодовой модуляции аналоговый сигнал преобразуется в цифровой. Так как аналоговый сигнал в определённых пределах может иметь любое значение, а результирующий цифровой сигнал имеет только дискретные значения, в результате получается некоторое искажение сигнала. Поэтому, чем больше число приращений, тем ближе цифровой сигнал к исходному аналоговому.

83. ДВУПРОВОДНЫЕ ЛИНИИ СВЯЗИ (ДЛИННЫЕ ЛИНИИ)

Введение

Двупроводная линия связи, называемая также *длинной линией*, — это система проводников, соединяющих одну точку с другой, по которой можно передавать электромагнитную энергию. Следовательно, телефонные линии и линии электропередачи — это типичные примеры линий связи. В электронике, однако, этот термин, как правило, подразумевает линии для передачи энергии радиоизлучения (ВЧ-энергии), например от радиопередатчика к антенне.

Важная особенность линий связи состоит в том, что она должна передать энергию от источника на передающем конце к нагрузке на принимающем конце без потерь с помощью излучения. Зачастую один из типов построения линий — это два похожих проводника, близко смонтированных на неизменном друг от друга расстоянии. Два проводника образуют две стороны сбалансированной цепи, и любое излучение от одного из них нейтрализуется излучением от другого. Такие двухпроводные линии применяют для переноса мощного радиоизлучения, например, в передатчиках. Для маломощного излучения широко применяется коаксиальная форма построения линий, при этом один проводник имеет форму цилиндра, окружающего другой проводник в его центре, а значит, действующего как экран. Такие кабели часто используют для соединения телевизионного и FM-приёмников и антенн.

На частотах выше 1 000 МГц линии связи обычно создают в форме волновода, которые можно считать коаксиальными линиями без центрального проводника, при этом энергия запускается в волновод или извлекается оттуда штырями или рамками, встроенными в этот волновод.

Первичные параметры линий связи

Пусть генератор переменного тока соединён с парой параллельных проводников бесконечной длины. Синусоидальная волна движется вдоль линии, и по ней течёт ток конечной величины. Изменение напряжения вдоль линии по форме напоминает изменение напряжения во времени. Движущуюся волну, в данном случае синусоидальную, называют «путешествующей». По мере того как волна движется по линии, ёмкость линии заряжается и движущиеся заряды накапливают магнитную энергию. Значит, продвижение такой *электромагнитной волны* порождает поток энергии.

Спустя определённое время измерить величину волны можно в любой точке линии. Следовательно, линия, подключаемая

к генератору как разомкнутая цепь, реально, однако, является нагрузкой с определённым значением Z_0. Если напряжение передающего конца равно V_S, а ток на передающем конце равен I_S, то $Z_0 = \frac{V_S}{I_S}$. Следовательно, линия поглощает всю энергию и ведёт себя схожим с генератором образом, то есть так же, как вёл бы себя единичный сосредоточенный компонент с импедансом Z_0, непосредственно подсоединённый к выводам генератора.

Существует четыре параметра, связанных с линиями передач: сопротивление, индуктивность, ёмкость и проводимость.

- *Сопротивление R* определяется из уравнения

$$R = \rho l/A,$$

где ρ — удельное сопротивление материала проводника,
A — площадь поперечного сечения каждого проводника,
l — длина проводника (для двухпроводной системы l — это длина двойной линии).

Сопротивление устанавливается в омах на метр длины линии [Ом/м] и характеризует несовершенство проводника. Сопротивление, установленное в омах на метр линии, более специфично, так как оно учитывает тот факт, что на определённой протяжённости линии существуют два проводника.

- *Индуктивность L* возникает из-за магнитного поля вокруг проводника линии связи, которое образуется во время протекания по ним тока. Индуктивность изолированной двухпроводной линии (как показано в гл. 79, уравнение (11)) определяется соотношением

$$L = \frac{\mu_0 \mu_r}{\pi}\left(\frac{1}{4} + \ln\frac{D}{a}\right) \text{ Гн/м},$$

где D — расстояние между центрами проводников,
a — радиус каждого проводника.

На практике в большинстве линий $\mu_r = 1$. Индуктивность, установленная в генри на метр рамки, учитывает тот факт, что на определённой протяжённости линии существуют два проводника.

- *Ёмкость C* существует в результате наличия электрического поля между проводниками линии связи. Ёмкость изолированной двухпроводной линии (как показано в гл. 79, уравнение (7)) определяется соотношением

$$C = \frac{\pi \varepsilon_0 \varepsilon_r}{\ln\frac{D}{a}} \text{ Ф/м}.$$

На практике в большинстве линий $\varepsilon_r = 1$.

- *Проводимость G* определяется качеством изоляции линии, позволяющей некоторому количеству тока течь из одного проводника в другой. Проводимость измеряется в сименсах на метр длины линии и характеризует несовершенство изоляции. Часто проводимость называют *утечкой*.

Каждая из четырёх постоянных линии связи — R, L, C и G, называемых *первичными параметрами линии*, равномерно распределены по линии.

В гл. 80 показано, что, когда симметричный T-сегмент замыкается на свой характеристический импеданс Z_0, входной импеданс схемы также равен Z_0. Схожим образом, если некоторое число одинаковых T-сегментов соединены в каскады, входной импеданс схемы также будет равен Z_0.

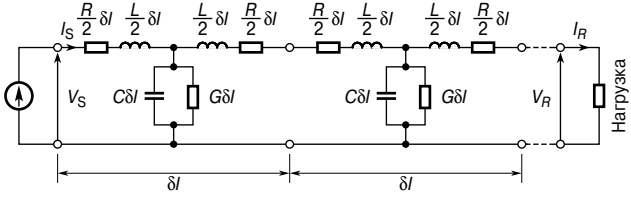

Рис. 83.1

Линию связи можно рассматривать как цепь, состоящую из очень большого числа T-сегментов, каждый очень маленькой длины (δl), как это показано на **Рис. 83.1**. Эта аппроксимация линии с равномерным распределением; чем больше число сегментов со сосредоточенными параметрами, тем ближе приближение к линии истинного распределения.

Когда подсоединён генератор V_S, течёт ток I_S, который разделяется на ток утечки, определяемый проводимостью G, и ток, который постепенно заряжает каждый конденсатор C, что устанавливает колебание распространяющегося напряжения, движущееся вдоль линии связи. Потери и затухания в линии вызваны как проводимостью G, так и последовательным сопротивлением R.

Задержка по фазе, длина волны и скорость распространения

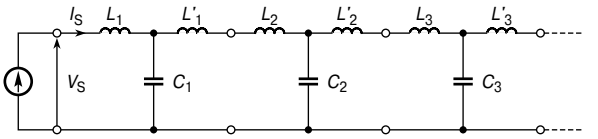

Рис. 83.2

Каждый сегмент, показанный на **Рис. 83.1**, — просто фильтр низких частот, отражающий потери R и G. Если потерями пренебречь, то R и G отсутствуют, схема упрощается, а бесконечная линия уменьшается до повторяющегося фильтра низких частот с T-сегментом, как это показано на **Рис. 83.2**.

Пусть генератор соединён, как показано, с линией, и пусть напряжение вырастает до максимального положительного значения в момент подключения линии. Ток I_S течёт через катушку индуктивности L_1 в конденсатор C_1. Конденсатор заряжается, и на нём нарастает напряжение. Оно «посылает» ток через индуктивность L'_1 и L_2 в конденсатор C_2. Конденсатор заряжается, и напряжение, нарастающее на нём, «посылает» ток через L'_2 и L_3 в C_3 и т. д. Следовательно, все конденсаторы последовательно заряжаются до максимального входного напряжения. Когда напряжение, поступающее от генератора, снижается, каждый конденсатор в свою очередь разряжается в обратную сторону, и, как и до этого, входной заряд постепенно переходит в следующий конденсатор. Таким образом, напряжение и ток распространяются по линии, находясь в зависимости друг от друга.

Описанный выше процесс требует времени; например, к моменту, когда напряжение на конденсаторе C_3 достигает максимального значения, входной сигнал от генератора может быть равным нулю или двигаться в сторону минимального значения. Следовательно, между входным напряжением генератора и напряжением в любой точке линии существует различие по времени и фазе.

Задержка по фазе

Так как линия, показанная на **Рис. 83.2,** — это многозвенная ступенчатая схема фильтров низких частот с T-сегментом, то *задержку по фазе* β можно показать как

$$\boxed{\beta = \omega\sqrt{LC}} \qquad (1)$$

где L и C — индуктивность и ёмкость на метр линии соответственно.

Длина волны

Длина волны λ на линии — это расстояние между заданной точкой и следующей точкой на линии, где напряжение находится в той же фазе, причём первоначальная точка опережает последующую на 2π радиан. Так как в одном колебании возникает

фазовый сдвиг на 2π, то сдвиг фазы на метр составляет $\frac{2\pi}{\lambda}$, то есть

$$\beta = \frac{2\pi}{\lambda},$$

откуда длина волны

$$\boxed{\lambda = \frac{2\pi}{\beta}} \qquad (2)$$

Скорость распространения

Скорость распространения u определяется из формулы

$$u = f\lambda,$$

где f — частота,
λ — длина волны.
Тогда

$$\boxed{u = f\lambda = f\left(\frac{2\pi}{\beta}\right) = \frac{2\pi f}{\beta} = \frac{\omega}{\beta}} \qquad (3)$$

Скорость распространения электромагнитной волны в свободном пространстве равна скорости света, то есть приблизительно 300×10^6 м/с. Скорость передачи электроэнергии по линии всегда меньше скорости электромагнитной волны в свободном пространстве. Длина волны излучения в свободном пространстве λ равняется $\lambda = \frac{c}{f}$, где c — скорость света. Так как скорость распространения сигнала по линии всегда меньше c, длина волны, согласующаяся с любой определённой частотой в линии, всегда короче, чем в свободном пространстве.

Например, линия связи имеет индуктивность 4 мГн/км и ёмкость 0.003 мкФ/км. При работе на частоте 1 кГц из уравнения (1) следует, что задержка по фазе равна

$$\beta = \omega\sqrt{LC} = (2\pi 1000)\sqrt{(4 \times 10^{-3})(0.004 \times 10^{-6})} = \mathbf{0.025\ рад/км};$$

из уравнения (2) следует, что длина волны

$$\lambda = \frac{2\pi}{\beta} = \frac{2\pi}{0.025} = \mathbf{251\ км};$$

из уравнения (3) следует, что скорость распространения сигнала

$$u = f\lambda = (1\,000)(251)\ \text{км/с} = \mathbf{251 \times 10^6\ м/с}.$$

Вторичные параметры линий связи

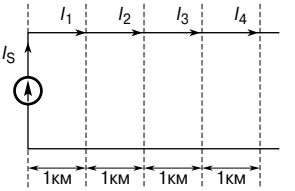

Рис. 83.3

На **Рис. 83.3** показан источник напряжения V_S, подключённый к началу бесконечной линии или линии, замкнутой на характеристический импеданс, так, что в линии течёт ток I_S.

Пусть в точке, находящейся, скажем, в 1 км далее по линии, ток равен I_1. Этот ток будет иметь отличное от I_S значение из-за затухания в линии; к тому же I_1 будет отставать от I_S на угол β. Следовательно, отношение $\frac{I_S}{I_1}$ — это векторная величина. Пусть ток в точке, отнесённой ещё на километр по линии, равен I_2 и т. д., что и показано на **Рис. 83.3**. Каждая единица длины линии может рассматриваться как сегмент повторяющейся цепи, и затухание идёт в виде логарифмической зависимости

$$\frac{I_S}{I_1} = \frac{I_1}{I_2} = \frac{I_2}{I_3} = e^{\gamma},$$

где γ — постоянная распространения волны в линии (величина, не имеющая единицы измерения).

Постоянная распространения волны — это комплексная величина вида

$$\gamma = \alpha + j\beta,$$

где α — *постоянная затухания*, измеряемая в неперах,
β — *постоянная фазового сдвига*, измеряемая в радианах.

Для *n* сегментов длиной 1 км

$$\frac{I_S}{I_R} = e^{n\gamma},$$

где I_R — ток на принимающем конце.
Значит,

$$\frac{I_S}{I_R} = e^{n(\alpha + j\beta)} = e^{(n\alpha + jn\beta)} = e^{n\alpha}\angle n\beta,$$

откуда

$$\boxed{I_R = I_S e^{-n\gamma} = I_S e^{-n\alpha}\angle -n\beta} \qquad (4)$$

В уравнении (4) затухание на линии равно $n\alpha$ неперов, а сдвиг по фазе — $n\beta$ радиан.

Во всех точках бесконечной линии отношение напряжения к току равно Z_0 — характеристическому импедансу. Следовательно, из уравнения (4) получаем, что напряжение на принимающем конце

$$\boxed{V_R = V_S e^{-n\gamma} = V_S e^{-n\alpha}\angle -n\beta} \qquad (5)$$

Z_0, γ, α и β называют *вторичными параметрами линии* или просто *параметрами*.

Например, линия связи длиной 5 км имеет характеристический импеданс, равный $800\angle -25°$ Ом. При определённой частоте коэффициент затухания линии равен 0.5 Нп/км, а коэффициент фазового сдвига — 0.25 рад/км. Если действующее напряжение на посылающем конце равно $2.0\angle 0°$ В, то напряжение на принимающем конце (из уравнения (5))

$$V_R = V_S e^{-n\gamma} = I_S e^{-n\alpha}\angle -n\beta = (2.0\angle 0°)e^{-(5)(0.5)}\angle -(5)(0.25) =$$
$$= (2.0e^{-2.5}\angle -1.25 = \mathbf{0.1642\angle -71.62°\ В}.$$

Ток на принимающем конце

$$I_R = \frac{V_R}{Z_0} = \frac{0.1642\angle -71.62°}{800\angle -25°} = 2.05\times 10^{-4}\angle(-71.62° - (-25°)) =$$
$$= \mathbf{0.205\angle -46.62°\ мА}.$$

Связь характеристического импеданса и коэффициента распространения волны с первичными параметрами линии

Во всех точках на бесконечно длинной линии связи отношение напряжения к току называется *характеристическим импедансом* Z_0. Значение Z_0 не зависит от длины линии; оно описывает свойства линии, зависящие от её физических особенностей. Так как линию небольшой длины можно рассматривать как набор из одинаковых сегментов низкочастотных фильтров, характеристический импеданс можно вычислить так, как это делается в гл. 80, то есть

$$\boxed{Z_0 = \sqrt{Z_{OC}Z_{SC}}} \qquad (6)$$

причём импеданс разомкнутой цепи Z_{OC} и импеданс короткозамкнутой цепи Z_{SC} можно легко измерить.

Характеристический импеданс линии связи можно также выразить через первичные параметры линии связи — R, L, G и C. Эти параметры могут быть получены для определённого типа линии, и производители, как правило, указывают их для стандартной длины.

Можно показать, что характеристический импеданс Z_0 равен

$$\boxed{Z_0 = \sqrt{\frac{R + j\omega L}{G + j\omega C}}} \tag{7}$$

и если пренебречь потерями R и G, то

$$\boxed{Z_0 = \sqrt{\frac{L}{C}}} \tag{8}$$

коэффициент распространения γ равен

$$\boxed{\gamma = \sqrt{(R + j\omega L)(G + j\omega C)}} \tag{9}$$

и для линии без потерь, то есть при $R = G = 0$

$$\boxed{\gamma = \sqrt{(j\omega L)(j\omega C)} = j\omega\sqrt{LC}} \tag{10}$$

Например, на частоте 1 кГц первичные параметры линии связи: сопротивление $R = 25$ Ом/км, индуктивность $L = 5$ мГн/км, ёмкость $C = 0.04$ мкФ/ км и проводимость $G = 80$ мкСм/км. Определим Z_0 и γ.

В соответствии с уравнением (7) характеристический импеданс

$$Z_0 = \sqrt{\frac{R + j\omega L}{G + j\omega C}} \text{ Ом.}$$

$$R + j\omega L = 25 + j(2\pi 1\,000)(5 \times 10^{-3}) = (25 + j31.42) =$$
$$= 40.15\angle 51.49^\circ \text{ Ом;}$$

$$G + j\omega C = 80 \times 10^{-6} + j(2\pi 1\,000)(0.04 \times 10^{-6}) =$$
$$= (80 + j251.33)10^{-6} =$$
$$= 263.76 \times 10^{-6}\angle 72.34^\circ \text{ См.}$$

Следовательно, характеристический импеданс

$$Z_0 = \sqrt{\frac{40.15\angle 51.49^\circ}{263.76 \times 10^{-6}\angle 72.34^\circ}} =$$
$$= \mathbf{390.2\angle -10.43^\circ \text{ Ом}}.$$

Из уравнения (10) находим коэффициент распространения

$$\gamma = \sqrt{(R+j\omega L)(G+j\omega C)} =$$

$$= \sqrt{(40.15\angle 51.49°)(263.76\times 10^{-6}\angle 72.34°)} =$$

$$= \sqrt{0.01059\angle 123.83°} = \mathbf{0.1029\angle 61.92°}.$$

Искажения в линиях связи

Если колебание на принимающем конце линии связи отличается по форме от колебаний на отправляющем конце, говорят, что имеет место *искажение сигнала*.

При разработке линии связи если

$$LG = CR,$$

то никакие искажения не привносятся. Это означает, что сигнал на принимающем конце такой же, как и на отправляющем, только меньше по амплитуде и имеет задержку на заданном интервале времени. При отсутствии искажения затухание в линии минимально.

На практике, однако, $\frac{R}{L} >> \frac{G}{C}$. Индуктивность, как правило, низкая, а ёмкость большая, и её трудно уменьшить. Следовательно, если на практике требуется, чтобы условие $LG = CR$ выполнялось, то надо увеличивать либо L, либо G, так как ни C, ни R практически изменить нельзя. Нежелательно увеличивать G, так как увеличиваются затухание и потери мощности. Следовательно, одна величина, допускающая увеличение, — это индуктивность L, и такой искусственный рост индуктивности в линии называется *добавкой индуктивности*. Это достигается либо добавлением катушек индуктивности через некоторые интервалы вдоль линии связи — процедура, получившая название «*пупинизация*» (lumped loading), либо обмоткой проводников металлической лентой с высокой магнитной проницаемостью — эта процедура называется «*крарупизацией*» (continuous loading).

Например, подземный кабель имеет следующие первичные параметры: сопротивление $R = 10$ Ом/км, индуктивность $L = 1.5$ мГн/км, проводимость $G = 1.2$ мкСм/км и ёмкость $C = 0.06$ мкФ/км.

Определим, на какую величину должна быть увеличена индуктивность, чтобы искажения сигнала были минимальны.

Условие минимального искажения $LG = CR$, откуда индуктивность

$$L = \frac{CR}{G} = \frac{(0.06\times 10^{-6})(10)}{(1.2\times 10^{-6})} = 0.5\,\text{Гн, или } 500\,\text{мГн}.$$

Следовательно, для минимального искажения индуктивность должна быть увеличена на (500 – 1.5) мГн, то есть на **498.5 мГн/км**.

Отражение волны и коэффициент отражения

В предыдущих разделах этой главы предполагалось, что линия связи замкнута на свой характеристический импеданс или является бесконечной. На практике все линии конечно же имеют конечную длину и зачастую замыкающий импеданс имеет величину, отличную от характеристического импеданса линии.

В этом случае говорят, что линия связи имеет «*несогласованную нагрузку*» .

Волну, распространяющуюся вперёд от источника к нагрузке, называют *падающей* (*прямой*) *волной* или волной начала линии. При несогласованной нагрузке замыкание поглощает только часть энергии прямой волны, а остаток «вынужден» вернуться вдоль линии к источнику. Эту часть волны называют *отражённой волной*.

Линия связи передаёт электроэнергию; когда такая энергия приходит на замыкание, величина которого отлична от величины характеристического импеданса, она испытывает на себе резкое изменение импеданса среды. Когда это происходит, имеет место некоторое отражение энергии прямой волны, и отражённая энергия теперь потеряна для принимающей нагрузки. Как правило, в природе отражения возникают, когда возникает изменение среды передачи; например, звуковые волны отражаются от стены, отчего может возникать эхо (см. гл. 17), а зеркало отражает световые лучи (см. гл. 19).

Если линия связи замкнута на свой характеристический импеданс, то никакого отражения не происходит; если она замкнута на разомкнутую или короткозамкнутую цепи, то происходит полное отражение, то есть вся прямая волна движется обратно к источнику. Между этими крайними положениями возможны любые варианты отражения.

Энергия, связанная с распространяющейся волной

Можно считать, что движущаяся по линии волна состоит из электрических и магнитных составляющих. Энергия накапливается в магнитном поле благодаря току (энергия $= \frac{1}{2}LI^2$), а в электрическом — благодаря напряжению (энергия $= \frac{1}{2}CV^2$). Происходит постоянный обмен энергией между магнитным и электрическим полями, и наоборот. Такой обмен вызывает передачу общей электромагнитной энергии по линии связи.

Когда волна достигает окончание линии в виде разомкнутой цепи, магнитное поле «разрушается», так как ток I равен нулю. Энергия не может исчезнуть, но она может изменить форму. В данном случае она преобразуется в электрическую энергию добавлением к уже существующему электрическому полю. Соответственно напряжение на конце линии удваивается, и это

выросшее напряжение инициирует движение по линии в виде отражённой волны. Это движение восстановит магнитное поле, и вся энергия отражённой волны снова разделится между составляющими её магнитным и электрическим полем.

Когда волна встречает в конце линии замыкание в виде короткозамкнутой цепи, разрушается электрическое поле, и его энергия переходит в магнитную энергию, что приводит к удвоению тока.

Коэффициент отражения

Отношение отражённого тока к прямому называется *коэффициентом отражения* и обычно обозначается символом ρ, то есть

$$\boxed{\rho = \frac{I_r}{I_i}, \text{ или } \rho = \frac{Z_0 - Z_R}{Z_0 + Z_R}, \text{ или } \rho = -\frac{V_r}{V_i}} \qquad (11)$$

где I_i — прямой ток, или ток начала линии,
V_i — прямое напряжение, или напряжение начала линии,
I_r — отражённый ток,
V_r — отражённое напряжение,
Z_0 — характеристический импеданс,
Z_R — импеданс замыкания.

Когда $Z_R = Z_0$, то $\rho = 0$, и отражения не происходит.

Например, кабель, характеристический импеданс которого равен 75 Ом, замкнут на нагрузку 250 Ом. Предположим, что потерями в кабеле можно пренебречь, и напряжение, замеренное на замыкающей нагрузке, равно 10 В.

Определим коэффициент отражения и величины прямых и отражённых токов и напряжений.

Из уравнения (11) находим коэффициент отражения:

$$\rho = \frac{Z_0 - Z_R}{Z_0 + Z_R} = \frac{75 - 250}{75 + 250} = \frac{-175}{325} = \mathbf{-0.538}\,.$$

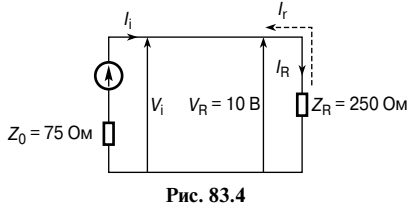

Рис. 83.4

Эта цепь показана на **Рис. 83.4**. Ток в замыкающей нагрузке,

$$I_R = \frac{V_R}{Z_R} = \frac{10}{250} = 0.04 \text{ А}.$$

Однако ток I_R состоит из прямого и отражённого токов, то есть

$$I_R = I_i + I_г.$$

Определив из уравнения (11)

$$I_г = \rho I_i ,$$

получаем

$$I_R = I_i + \rho I_i = I_i(1 + \rho),$$

откуда прямой ток

$$I_i = \frac{I_R}{(1 + \rho)} = \frac{0.04}{1 + (-0.538)} =$$

$$= \mathbf{0.0866\ А}, \text{ или } \mathbf{86.6\ мА}.$$

Прямое напряжение $V_i = I_i Z_0 = (0.0866)(75) = \mathbf{6.50\ В}$.

Так как

$$I_R = I_i + I_г,$$

то отражённый ток

$$I_г = I_R - I_i = 0.04 - 0.0866 = \mathbf{-0.0466\ А}, \text{ или } \mathbf{-46.6\ мА}.$$

Отражённое напряжение $V_г = -I_г Z_0 = -(-0.0466)(75) = \mathbf{3.50\ В}$.

Стоячие волны и коэффициент стоячей волны

Рассмотрим линию связи без потерь, разомкнутую на конце (режим холостого хода). Колебание прямого тока полностью отражается на конце линии, и, как уже говорилось, отражённый ток имеет то же значение, что и прямой ток, но с разностью фаз 180°.

На **Рис. 83.5а** показаны прямые и отражённые колебания тока, изображённые раздельно (соответственно I_i влево и $I_г$ вправо) в момент времени $t = 0$, при этом $I_i = 0$.

Результирующая двух колебаний получается благодаря сложению их в соответствующих интервалах. В данном случае результирующая, как видно, равна нулю. На **Рис. 83.5б** и **Рис. 83.5в** показаны прямая и отражённая волны, изображённые раздельно, когда $t = T/8$ и $t = T/4$, где T — период сигнала. И снова результирующая получена путём сложения прямой и отражённой волн в соответствующих интервалах. На **Рис. 83.5г** ... **Рис. 83.5з** показаны прямые и отражённые колебания тока, нанесённые на одну ось вместе с их результирующей волной в моменты времени от $t = 3T/8$ до $t = 7T/8$ с интервалом $T/8$.

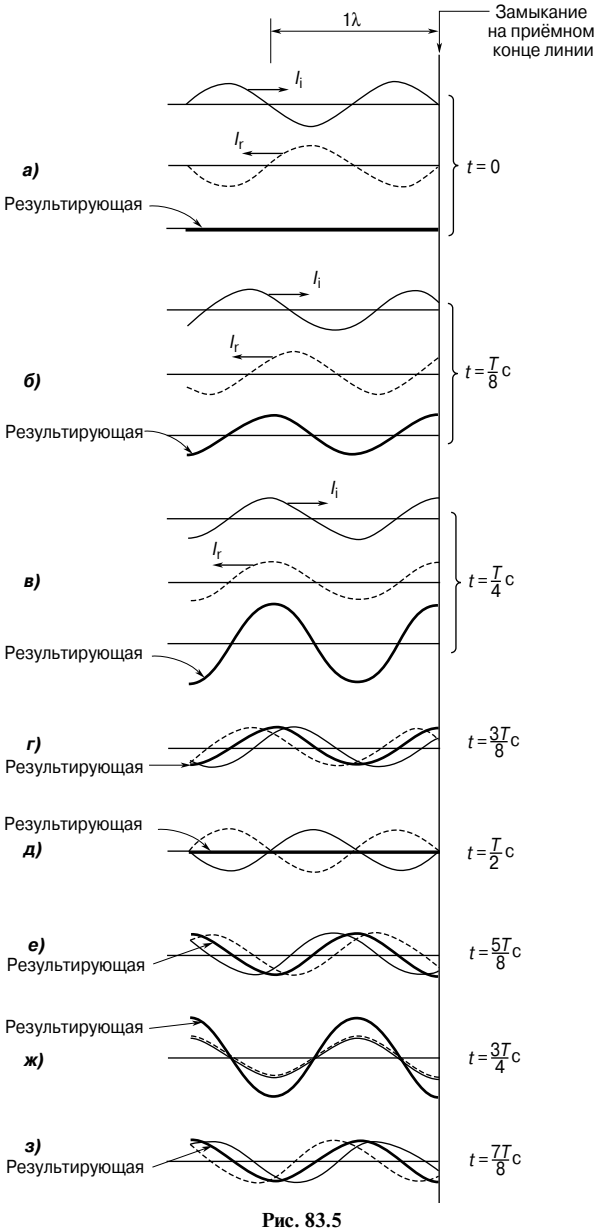

Если результирующие колебания, показанные на **Рис. 83.5а...Рис. 83.5ж,** наложить одно на другое, то получится **Рис. 83.6.**

1λ
Замыкание на приёмном конце линии
I_i
I_r
а)
Результирующая
$t = 0$
б)
$t = \frac{T}{8}$ с
в)
$t = \frac{T}{4}$ с
г)
$t = \frac{3T}{8}$ с
д)
$t = \frac{T}{2}$ с
е)
$t = \frac{5T}{8}$ с
ж)
$t = \frac{3T}{4}$ с
з)
$t = \frac{7T}{8}$ с

Рис. 83.5

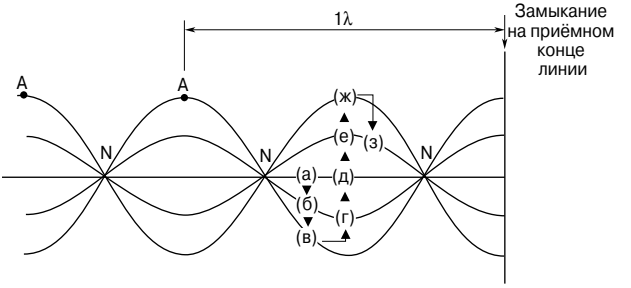

Рис. 83.6

(Заметим, что для ясности шкала была в 2 раза увеличена.) Колебания ясно показывают, что волна **(а)** движется к **(б)** спустя $T/8$, затем к **в)** спустя ещё один интервал $T/8$, затем к **г)**, **д)**, **е)**, **ж)** и **з)** с интервалом $T/8$. Замечено, что в любой заданной точке зависимость тока от времени имеет характер синусоиды, а амплитуда волны различна в разных точках линии.

В какой бы момент две волны одной частоты и амплитуды, идущие в противоположных направлениях, ни накладывались друг на друга, как это было сделано выше, между ними всегда существует интерференция, и возникает *стоячая,* или *стационарная волна*. Точки, где ток всегда равен нулю, называют *узлами* (на **Рис. 83.6** они обозначены буквой N). Стоячая волна не движется ни вправо, ни влево, и узлы не колеблются. Те точки волны, что испытывают максимальное возмущение, называют *пучностями* (на **Рис. 83.6** они обозначены буквой A). Расстояние между соседними узлами или соседними пучностями равно $\lambda/2$, где λ — длина волны. Стоячая волна — это происходящее во время передачи периодическое изменение в вертикальной плоскости без перемещения в каком-либо направлении.

Схожим образом можно исследовать результирующую прямого и отражённого колебаний напряжения в случае разомкнутой цепи (режим холостого хода). Однако, как уже говорилось, когда прямая волна напряжения достигает конца линии, она отражается без изменения фазы. На **Рис. 83.7** показаны результирующие волны прямого и отражённого напряжений с интервалами $t = T/8$. На **Рис. 83.8** показано наложение всех результирующих колебаний **Рис. 83.7** от **а)** до **з)**; и снова видно, что в результате получается стоячая волна.

Узлы (N) и пучности (A) показаны на **Рис. 83.8** и по сравнению с колебаниями тока имеют сдвиг фаз на 90°.

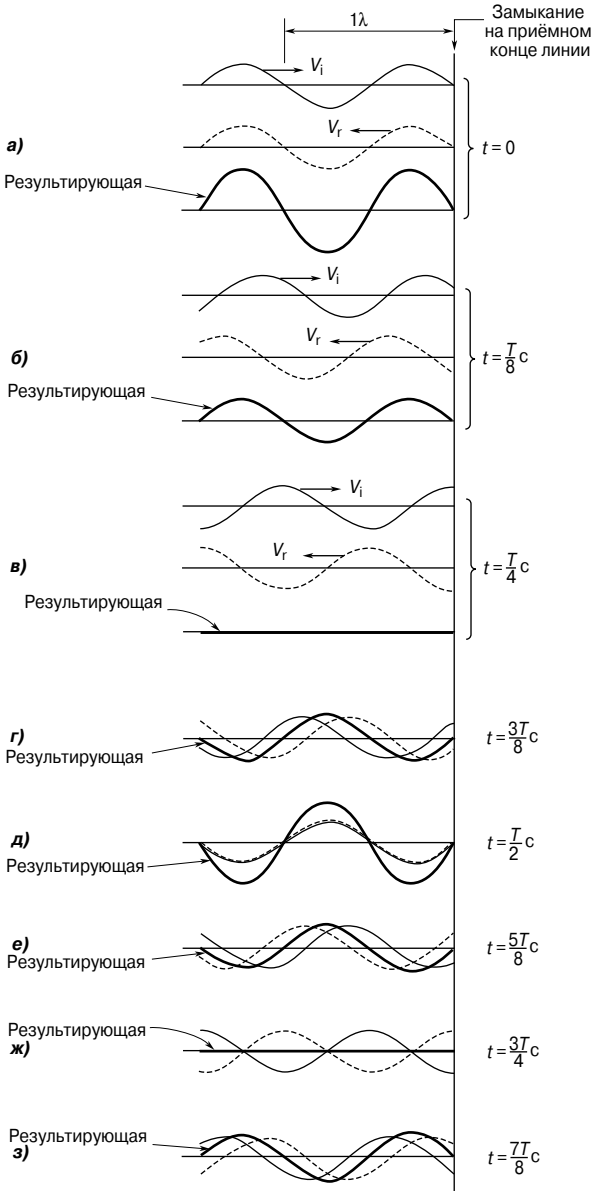

Если линия связи оканчивается в виде короткозамкнутой цепи (режим короткого замыкания), то именно прямой ток

1λ
Замыкание на приёмном конце линии
V_i
V_r
а)
Результирующая
$t = 0$
б)
$t = \frac{T}{8}$ с
в)
$t = \frac{T}{4}$ с
г)
$t = \frac{3T}{8}$ с
д)
$t = \frac{T}{2}$ с
е)
$t = \frac{5T}{8}$ с
ж)
$t = \frac{3T}{4}$ с
з)
$t = \frac{7T}{8}$ с

Рис. 83.7

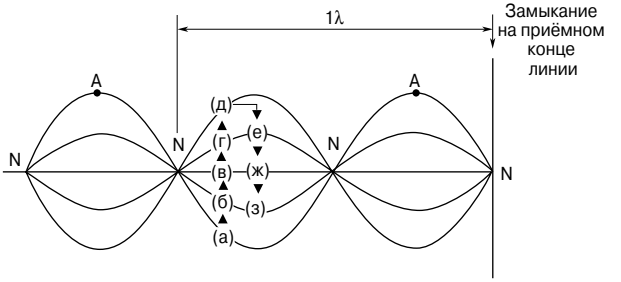

Рис. 83.8

отражается без изменения фазы, а прямое напряжение отражается с разницей фаз 180°. Следовательно, графики, показанные на **Рис. 83.5** и **Рис. 83.6**, характеризующие ток при разомкнутой цепи на конце линии, могут быть использованы для представления напряжения при короткозамкнутом окончании линии. Графики на **Рис. 83.7** и **Рис. 83.8**, характеризующие напряжение при разомкнутой цепи, могут представлять ток в режиме короткого замыкания.

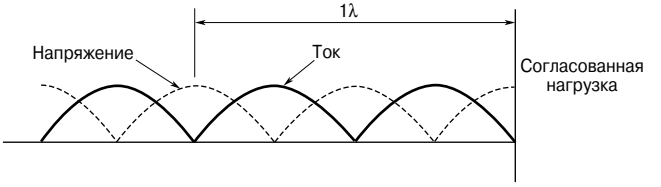

Рис. 83.9

На **Рис. 83.9** показана зависимость действующих значений тока и напряжения, нанесённых на одну ось, от расстояния в случае полного отражения, что получилось из **Рис. 83.6** и **Рис. 83.8**.

Действующие значения равны амплитудам колебаний, показанным на **Рис. 83.6 и Рис. 83.8**, за исключением того, что каждая из них поделена на $\sqrt{2}$ (так как для синусоидальной волны действующее значение величины $= \frac{1}{\sqrt{2}} \times$ максимальная величина). При полном отражении образцы стоячих волн действующие значения напряжения и тока состоят из последовательности положительных синусоидальных волн с узлом напряжения, расположенным в пучности тока, и с узлом тока, расположенным в пучности напряжения. Конец линии — это узловая точка тока. Действующие значения тока и напряжения (rms) могут

фиксироваться прибором, движущимся по линии. Такие измерения максимума и минимума напряжения и тока обеспечивают довольно точные показания длины волны, а также дают информацию о количестве отражённой энергии относительно прямой энергии, которая была поглощена на конце линии, как это показано ниже.

Коэффициент стоячей волны

Пусть прямой ток, текущий от источника несогласованной линии связи без потерь, равен I_i, а ток, отражённый на конце линии, равен I_r. Если I_{MAX} равен сумме прямого и отражённого тока, а I_{MIN} — это их разность, то *коэффициент стоячей волны* (обозначается символом s) линии определяется выражением

$$\boxed{s = \frac{I_{MAX}}{I_{MIN}} = \frac{I_i + I_r}{I_i - I_r}} \qquad (12)$$

Можно показать, что

$$\boxed{\frac{I_r}{I_i} = \left(\frac{s-1}{s+1}\right)} \qquad (13)$$

$$\boxed{\frac{P_r}{P_i} = \left(\frac{s-1}{s+1}\right)^2} \qquad (14)$$

$$\boxed{s = \frac{1+|\rho|}{1-|\rho|}} \qquad (15)$$

Например, линия связи имеет характеристический импеданс, равный $600\angle 0°$ Ом, и потери, которыми можно пренебречь. Если замыкающий импеданс линии равен $(400 + j250)$ Ом, то из уравнения (11) коэффициент отражения

$$\rho = \frac{Z_0 - Z_R}{Z_0 + Z_R} = \frac{600\angle 0° - (400 + j250)}{600\angle 0° + (400 + j250)} =$$

$$= \frac{200 - j250}{1\,000 + j250} = \frac{320.16\angle -51.34°}{1\,030.78\angle 14.04°} =$$

$$= \mathbf{0.3106\angle -65.38°}.$$

Тогда $|\rho| = 0.3106$.

Следовательно, из уравнения (15) можно найти коэффициент стоячей волны:

$$s = \frac{1+|\rho|}{1-|\rho|} = \frac{1+0.3106}{1-0.3106} = \mathbf{1.901}.$$

Если прямая мощность, приходящая на замыкание, равна, предположим, 200 мВт, то из уравнения (14)

$$\frac{P_{\text{г}}}{P_{\text{i}}} = \left(\frac{s-1}{s+1}\right)^2 ,$$

то есть

$$\frac{P_{\text{г}}}{0.200} = \left(\frac{1.901-1}{1.901+1}\right)^2 = 0.09646 ,$$

откуда отражённая мощность

$$P_{\text{г}} = \mathbf{19.29\ мВт}.$$

ПРЕДМЕТНЫЙ УКАЗАТЕЛЬ

N

n-p-n транзистор — *148*, *150*
n-типа материал — *140*

P

p-n-p транзистор — *150*
p-n-переход — *141*
p-n-переход обратносмещённый — *144*
p-n-переход прямосмещённый — *143*
π-аттенюатор симметричный — *508*
π-образная цепь — *442*
π-*T* преобразование — *443*
p-типа материал — *140*

R

rms — *187*

А

абсолютная диэлектрическая проницаемость — *59*
абсолютная магнитная проницаемость — *72*
авометр — *128*
автотрансформатор — *280*
адъюнкта элемента — *409*
аккумулятор кислотный — *43*
аккумулятор щелочной — *43*
активная фильтрующая схема — *519*
Алкомекс — *90*
Ални — *89*
Алнико — *89*
ампер — *23*, *71*
ампер-виток — *71*
ампервольтметр — *25*
амперметр — *25*, *125*
ампер-час — *45*
амплитуда — *131*, *186*
амплитудная модуляция — *526*
анализ гармонический — *458*
анализатор формы сигнала — *458*
аналогово-цифровой преобразователь — *255*
аналоговый измерительный прибор — *121*
анод — *36*
асинхронный двигатель — *313*
атом — *22*
атомное ядро — *22*
АЦП — *255*

Б

база — *148*
балластный резистор — *125*
батарея — *41*
биполярный транзистор — *148*
блок-схема — *21*
бумажный конденсатор — *66*

В

ватт — *28*
ваттметр — *128*
вебер — *70*
вентиль — *471*
верхних частот фильтр — *522*
взаимная индуктивность — *106*, *110*
вихревые токи — *79*, *277*
вносимый импеданс — *115*
вносимых потерь коэффициент — *510*
внутреннее сопротивление — *39*
воздушный конденсатор переменный — *65*
волна гармоническая — *186*
волна отражённая — *541*
волна падающая — *541*
волна синусоидальная — *186*
волна стационарная — *545*
волна стоячая — *545*
волна электромагнитная — *532*
волновые обмотки — *290*
вольт — *23*
вольт-ампер — *270*
вольтамперная характеристика — *143*
вольтметр — *25*, *125*
вольтметр цифровой — *126*
вращающий момент — *301*
вторичная обмотка — *268*
вторичные параметры линий связи — *538*
вторичные элементы — *42*
вход инвертирующий — *236*
вход неинвертирующий — *236*
входная характеристика транзистора — *153*, *154*
входной импеданс — *242*
вынужденное намагничивание — *473*
вынужденных колебаний резонансная частота — *401*
выпрямитель — *470*
выпрямитель мостовой — *146*
выпрямление — *146*, *193*
выпрямление двухполупериодное — *146*
выпрямление однополупериодное — *146*
высокочастотный трансформатор — *274*
выходная характеристика транзистора — *154*, *155*

Г

газ — *36*
газовая изоляция — *490*
гальванический элемент — *37*
гальванического элемента ёмкость — *45*
гальванометр — *134*
гармоника — *457*
гармоника основная — *457*
гармоника первая — *457*
гармоническая волна — *186*
гармонический анализ — *458*
гармонический резонанс — *468*
гармонический синтез — *458*
генератор — *287*
генератор параллельного возбуждения — *293*
генератор переменного тока — *104*, *185*
генератор последовательного возбуждения — *295*
генератор постоянного напряжения идеальный — *178*
генератор постоянного тока — *292*
генератор с независимым возбуждением — *292*
генератор с самовозбуждением — *292*
генератор смешанного возбуждения — *296*
генерируются — *257*
генри — *106*, *110*
германий — *140*
герц — *186*
гистерезис — *76*
гистерезис диэлектрический — *490*
гистерезисная петля — *76*
гистерезисные потери — *277*
главный узел — *417*
градиент электрического потенциала — *56*
градуировочная сетка — *129*
громкоговоритель — *97*

Д

двигатель асинхронный — *313*
двигатель двухполюсный асинхронный — *316*
двигатель однофазный — *313*
двигатель синхронный — *313*
двигатель трёхфазный — *313*
двигатель четырёхполюсный асинхронный — *317*
двухлучевой осциллограф — *131*
двухполупериодное выпрямление — *146*
двухполюсная система — *316*
двухполюсный асинхронный двигатель — *316*
двухпроводной линии индуктивность — *502*
двухсегментный коллектор — *288*
девиация частоты — *528*
действительное число — *335*
действующее значение тока — *460*
делитель напряжения — *48*
демпфирующее устройство — *121*
децибел — *132*
децибелметр — *134*
джоуль — *28*
диамагнетизм — *83*
диапазон изменения частоты — *528*
динамическое сопротивление — *399*
диод Зенера — *145*
диод полупроводниковый — *145*
диполь — *485*
дифференциальный усилитель — *248*
дифференцированно связанная катушка индуктивности — *112*
дифференцирующая цепь — *235*
диэлектрик — *57*, *59*, *484*
диэлектрик жидкий — *490*
диэлектриков механические свойства — *489*
диэлектрическая проницаемость абсолютная — *59*
диэлектрическая проницаемость относительная — *58*
диэлектрическая проницаемость свободного пространства — *58*
диэлектрические потери — *490*
диэлектрический гистерезис — *490*
длина волны — *535*
длинная линия — *532*
длинный шунт — *296*, *307*
добавочный полюс — *289*
добротность — *136*, *204*, *219*, *382*
добротность параллельной резонансной цепи — *399*
домен — *85*
дрейф — *23*
дроссель — *108*
дырка — *141*

Ё

ёмкостное реактивное сопротивление — *380*
ёмкостное сопротивление — *195*
ёмкость — *56*
ёмкость гальванического элемента — *45*
ёмкость изолированной двухпроводной линии — *500*
ёмкость конденсатора — *484*

Ж

железо-никелевый сплав — *88*

железо-никелевый элемент — *44*
жидкий диэлектрик — *490*
жидкость — *36*

З

заграждающий фильтр — *219*, *524*
задержка по фазе — *535*
закон Кулона — *55*
закон Ома — *26*
законы Кирхгофа — *167*, *406*
законы Фарадея — *104*
заряд электрический — *23*, *56*
заряда электрического плотность — *57*
заряженные частицы — *36*
затухание — *101*
затухания постоянная — *537*
звонок электрический — *94*
Зенера диод — *145*
Зенера эффект — *144*

И

идеальный генератор постоянного напряжения — *178*
идеальный операционный усилитель — *241*
избирательность — *206*, *390*
изменение выходного напряжения трансформатора — *276*
изменения частоты диапазон — *528*
измерительный прибор с круглой катушкой — *122*
измерительный прибор с плоской катушкой — *122*
измерительный прибор универсальный — *128*
измерительный прибор цифровой многофункциональный — *126*
измерительный прибор электронный — *126*
изолированной двухпроводной линии ёмкость — *500*
изолирующий трансформатор — *283*
изолятор — *23*, *27*, *139*
изоляция газовая — *490*
импеданс — *197*, *379*
импеданс вносимый — *115*
импеданс максимальный — *396*
импеданс характеристический — *538*
импедансов согласование — *452*
импульсная модуляция — *529*
импульсно-кодовая модуляция — *530*
инвертирующий вход — *236*
инвертирующий усилитель — *240*
индекс модулирующий — *528*
индекс Штейнмеца — *77*
индуктивное реактивное сопротивление — *380*
индуктивное сопротивление — *194*
индуктивности катушка — *107*
индуктивность — *106*
индуктивность взаимная — *106*, *110*
индуктивность двухпроводной линии — *502*
индуктивность катушки — *109*
индуктивность коаксиального кабеля — *502*
индуктивность концентрического цилиндра — *502*
индуктивность собственная — *106*
индукция электромагнитная — *103*, *104*
интегратор — *249*
интегрирующая цепь — *234*
ион — *22*, *36*
искажение сигнала — *540*
исходный уровень — *133*

К

кабель коаксиальный — *497*
кабель концентрический — *496*
катод — *36*
катушка индуктивности — *107*, *109*
катушка с сердечником из ферромагнетика — *471*
катушки индуктивности дифференцированно связанные — *112*
катушки индуктивности кумулятивно связанные — *112*
катушки индуктивности сильносвязанные — *111*
катушки индуктивности слабосвязанные — *111*
керамический конденсатор — *67*
киловатт-час — *29*
Кирхгофа законы — *167*, *406*
кислотный аккумулятор — *43*
коаксиального кабеля индуктивность — *502*
коаксиальный кабель — *497*
колебание тока сложной формы — *460*
коллектор — *148*, *290*
коллектор двухсегментный — *288*
коллектор многосегментный — *289*
компаратор — *247*
компонент — *21*
компонент линейный — *26*
компонент нелинейный — *26*
конденсатор — *57*
конденсатор бумажный — *66*
конденсатор воздушный переменный — *65*
конденсатор керамический — *67*
конденсатор пластмассовый — *67*
конденсатор плоский — *59*
конденсатор подстроечный — *117*

конденсатор с оксидом титана — *68*
конденсатор слюдяной — *65*
конденсатор электролитический — *68*
конденсатора ёмкость — *484*
конденсаторы параллельно соединённые — *60*
конденсаторы последовательно соединённые — *62*
контактная разность потенциалов — *142*
контур магнитосвязанный — *110*
контурный ток — *415*
контурных токов метод — *406*, *415*
концентрический кабель — *496*
концентрического цилиндра индуктивность — *502*
короткий шунт — *307*
короткозамкнутый ротор — *318*
коррозия — *39*
КОСС — *240*
коэрцитивная сила — *76*
коэффициент вносимых потерь — *510*
коэффициент мощности — *379*
коэффициент ослабления синфазного сигнала — *240*
коэффициент отражения — *542*
коэффициент передачи по напряжению — *269*
коэффициент полезного действия — *298*
коэффициент полезного действия электродвигателей постоянного тока — *308*
коэффициент распространения — *539*
коэффициент связи — *111*
коэффициент сопротивления температурный — *32*
коэффициент стоячей волны — *548*
коэффициент трансформации — *269*
коэффициент усиления — *242*
коэффициент усиления по напряжению — *164*
коэффициент усиления по току — *160*, *163*
коэффициент усиления цепи — *385*
коэффициент формы — *461*
коэффициенты Фурье — *477*
кремний — *140*
кривая намагничивания — *72*
кривая характеристическая — *290*
кулон — *23*
Кулона закон — *55*
куметр — *136*
кумулятивно связанные катушки индуктивности — *112*
Кюри температура — *86*

Л

лавинный эффект — *144*
легирование — *140*
Лекланше элемент — *42*
Ленца правило — *104*
линейная шкала — *122*
линейное напряжение — *259*
линейный компонент — *26*
линейный ток — *258*
линии напряжённости электрического поля — *54*
линии силовые — *54*, *496*
линия магнитного потока — *69*
линия потока — *496*
линия связи — *532*
линия эквипотенциальная — *495*

М

магнит подъёмный — *95*
магнит постоянный — *69*
магнитная индукция насыщения — *76*
магнитная постоянная — *72*
магнитная проницаемость абсолютная — *72*
магнитная проницаемость относительная — *72*
магнитная цепь — *74*
магнитного поля напряжённость — *69*
магнитного потока линия — *69*
магнитного потока плотность — *70*
магнитное поле — *69*, *108*
магнитное сопротивление — *74*
магнитные материалы непостоянные — *86*
магнитные полюсы — *289*
магнитные свойства материалов — *83*
магнитный момент — *83*
магнитный поток — *70*
магнитный экран — *74*
магнитодвижущая сила — *71*
магнитосвязанные контуры — *110*
Максвелла теорема — *415*
максимальное значение переменной величины — *186*
максимальный импеданс — *396*
материал *n*-типа — *140*
материал *p*-типа — *140*
материалы магнитные непостоянные — *86*
машина с параллельной обмоткой — *290*
машина со смешанной обмоткой — *290*
мгновенное значение переменных величин — *186*
мегометр — *128*

метод касательных — *223*
метод контурных токов — *406*, *415*
метод трёх точек и первоначального наклона — *224*
метод узловых потенциалов — *406*
механические свойства диэлектриков — *489*
микроэлектронная система — *476*
минор элемента — *409*
многосегментный коллектор — *289*
модулированный сигнал — *526*
модулирующий индекс — *528*
модуляция амплитудная — *526*
модуляция импульсная — *529*
модуляция импульсно-кодовая — *530*
модуляция по длительности импульса — *530*
модуляция фазовая — *529*
модуляция фазово-импульсная — *530*
момент диполя постоянный — *84*
момент магнитный — *83*
мост сопротивлений — *135*
мостовой выпрямитель — *146*
мощность — *28*
мощность полная электрическая — *301*
мультиметр — *25*, *126*, *128*

Н

нагрузка несогласованная — *541*
нагрузочная прямая — *162*
намагничивание вынужденное — *473*
намагничивание свободное — *472*
намагничивающий ток — *271*
напряжение однофазное — *257*
напряжение пробивное — *144*
напряжение электрическое — *23*, *24*
напряженность электрического поля в диэлектрике — *498*
напряжённость магнитного поля — *69*
напряжённость электрического поля — *56*
неинвертирующий вход — *236*
неинвертирующий усилитель — *243*
нейтраль — *258*
нейтральная точка — *259*
нейтрон — *22*
нелинейная шкала — *122*
нелинейный компонент — *26*
неосновные носители — *144*
непостоянные магнитные материалы — *86*
несогласованная нагрузка — *541*
несущая частота — *526*
нечётная функция — *483*
нижних частот фильтр — *520*
низкочастотный трансформатор — *274*
никель-кадмиевый элемент — *44*
нифе элемент — *44*
Нортона теорема — *179*, *407*, *429*, *435*
Нортона эквивалентная схема — *435*
носители заряда — *140*
носители неосновные — *144*
носители основные — *142*
нулевой метод измерений — *134*

О

обвал тепловой — *489*
обеднённый слой — *143*
обмотка волновая — *290*
обмотка петлевая — *290*
обмотка подмагничивания — *289*
обмотка трансформатора — *274*
обмотка якоря — *290*
обратное смещение — *148*
обратносмещённый *p-n* переход — *144*
однонаправленный сигнал — *185*
однополупериодное выпрямление — *146*
однофазное напряжение — *257*
однофазный двигатель — *313*
ом — *24*
Ома закон — *26*
ом-метр — *31*
омметр — *25*, *127*
операционный усилитель — *236*
опережение по фазе — *190*
определитель — *407*
осаждение электролитическое — *36*
основная гармоника — *457*
основное уравнение периодических сигналов сложной формы — *457*
основные носители заряда — *142*
остаточная магнитная индукция — *76*
осциллограф двухлучевой — *131*
осциллограф электронно-лучевой — *129*
осциллограф электронный — *25*
относительная диэлектрическая проницаемость — *58*
относительная магнитная проницаемость — *72*
отражения коэффициент — *542*
отражённая волна — *541*
отрицательная обратная связь — *238*
отставание по фазе — *190*
ОУ — *236*
ошибка измерений — *137*

П

падающая волна — *541*

параллельно соединённые конденсаторы — *60*
параллельного возбуждения генератор — *293*
параллельного возбуждения электродвигатель — *302*
параллельное соединение резисторов — *49*
параллельный резонанс — *395*
парамагнетизм — *84*
параметры линий связи вторичные — *538*
параметры линий связи первичные — *534*
пассивная фильтрующая схема — *519*
первая гармоника — *457*
первичная обмотка — *268*
первичные параметры линий связи — *534*
первичный элемент — *41*
переменного тока генератор — *104*, *185*
переменный воздушный конденсатор — *65*
переходная частота — *239*
переходной процесс — *221*
период функции — *456*
периодическая функция — *456*
периодический сигнал сложной формы — *456*
пермаллой — *88*
петлевая обмотка — *290*
петля гистерезисная — *76*
пиковое значение — *131*
пиковое значение переменной величины — *186*
пластмассовый конденсатор — *67*
плоский конденсатор — *59*
плотность магнитного потока — *70*
плотность электрического заряда — *57*
плотность электрического потока — *57*
поверхность эквипотенциальная — *495*
повторитель напряжения — *244*
повышающий трансформатор — *269*
подмагничивания обмотка — *289*
подсистема — *21*
подстроечный конденсатор — *117*
подъёмный магнит — *95*
поле магнитное — *69*
поле электрическое — *484*
поле электростатическое — *54*
полезного действия коэффициент — *298*
полная электрическая мощность — *301*
полный размах — *186*
полоса заграждения — *519*
полоса пропускания — *519*, *526*
полоса частот — *205*
полосовой фильтр — *523*
полосы частот ширина — *389*
полупроводник — *139*
полупроводниковый диод — *145*
полюс добавочный — *289*
полюс северный — *69*
полюс южный — *69*
полюсы магнитные — *289*
поляризация — *37*, *485*
понижающий трансформатор — *269*
последовательно соединённые конденсаторы — *62*
последовательного возбуждения генератор — *295*
последовательного возбуждения электродвигатель — *304*
последовательное соединение резисторов — *47*
последовательный резонанс — *202*
постоянная времени — *223*, *230*
постоянная затухания — *537*
постоянная распространения — *537*
постоянная фазового сдвига — *537*
постоянного тока генератор — *292*
постоянного тока электродвигатель — *300*
постоянный магнит — *69*, *89*
постоянный момент диполя — *84*
потенциал электрический — *23*
потенциометр — *135*
потери в сердечнике — *271*
потери гистерезисные — *277*
потери диэлектрические — *490*
потери на вихревые токи — *79*, *277*
потери на гистерезис — *76*
потери на медь — *277*, *298*
потери на сталь — *277*, *298*
поток магнитный — *70*
потока линия — *496*
потока магнитного плотность — *70*
потока электрического плотность — *57*
правило большого пальца — *93*
правило буравчика — *93*
правило генератора — *104*
правило левой руки — *98*
правило Ленца — *104*
правило мотора — *98*
правило правой руки — *104*
правило точки — *118*
правило трапеций — *477*
правой руки правило — *104*
предельное значение переменной величины — *186*
предохранитель — *29*
преобразование π-T — 443
преобразование T-π — 446

преобразование
звезда—треугольник — *446*
преобразование
треугольник—звезда — *443*
преобразователь
аналогово-цифровой — *255*
преобразователь напряжения — *184*
преобразователь
цифро-аналоговый — *252*
прибор для контроля целостности
цепей — *128*
прибор измерительный
аналоговый — *121*
прибор измерительный с круглой
катушкой — *122*
прибор измерительный с плоской
катушкой — *122*
прибор измерительный цифровой
многофункциональный — *126*
прибор с подвижной катушкой —
100
прибор универсальный
измерительный — *128*
прибор электронный
измерительный — *126*
принцип суперпозиции — *170*, *406*,
422
пробивное напряжение — *144*
пробой тепловой — *489*
проводник — *23*, *27*, *139*
проницаемость вакуума — *72*
проницаемость магнитная
абсолютная — *72*
проницаемость магнитная
относительная — *72*
пропускания полоса — *526*
противо-ЭДС — *300*
протон — *22*
прочность электрическая — *64*, *486*
прямое смещение — *148*
прямосмещённый *p-n*-переход — *143*
пучность — *545*

Р

рабочая точка — *157*
разность входных токов — *239*
разность потенциалов — *23*
разрядка конденсатора — *68*
распространения коэффициент —
539
распространения скорость — *536*
реакция якоря — *290*
регулирующее устройство — *121*
резистор балластный — *125*
резонанс — *218*, *379*
резонанс гармонический — *468*
резонанс параллельный — *395*
резонанс последовательный — *202*
резонанс селективный — *468*
резонансная частота — *380*
резонансная частота вынужденных
колебаний — *401*
резонансное сопротивление — *219*
реле — *94*
ротор короткозамкнутый — *318*
ротор фазный — *319*
ртутный элемент — *42*
ряд Фурье — *458*, *477*
ряд электрохимический — *37*

С

саморазряд — *37*, *38*
светочувствительная схема
сигнализации — *248*
свободное намагничивание — *472*
свободные электроны — *23*
свободных колебаний частота — *401*
северный полюс — *69*
селективный резонанс — *468*
сетка градуировочная — *129*
сигнал модулированный — *526*
сигнал однонаправленный — *185*
сигнал периодический сложной
формы — *456*
сигнал сложной формы — *456*
сигнала искажение — *540*
сила — *96*, *101*
сила коэрцитивная — *76*
сила магнитодвижущая — *71*
сила отталкивания — *55*
сила притяжения — *55*
сила электродвижущая — *24*, *39*
силовые линии — *54*, *496*
сильносвязанная катушка
индуктивности — *111*
сименс — *25*
симметричный π-аттенюатор — *508*
симметричный *T*-аттенюатор — *507*
синтез гармонический — *458*
синусоидальная волна — *186*
синфазный сигнал — *240*
синхронная скорость — *313*
синхронный двигатель — *313*
система двухполюсная — *316*
система микроэлектронная — *476*
система связи — *21*
система четырёхполюсная — *317*
система электромеханическая — *21*
скин-эффект — *501*
скорость распространения — *536*
скорость синхронная — *313*
скорость скольжения — *320*
слабосвязанная катушка
индуктивности — *111*
сложной формы сигнал — *456*
слюдяной конденсатор — *65*
смешанного возбуждения
генератор — *296*

смешанного возбуждения с дифференциально включенными обмотками электродвигатель — *306*
смешанного возбуждения с согласованно включёнными обмотками электродвигатель — *306*
смешанного возбуждения электродвигатель — *306*
собственная индуктивность — *106*
согласование импедансов — *452*
согласование сопротивлений — *279*
согласующий трансформатор — *452*
соединение замкнутым контуром — *442*
соединение звездой — *258*, *442*
соединение резисторов параллельное — *49*
соединение резисторов последовательное — *47*
соединение треугольником — *258*, *442*
соленоид — *93*
сопротивление — *24*, *31*
сопротивление динамическое — *399*
сопротивление ёмкостное — *195*
сопротивление ёмкостное реактивное — *380*
сопротивление индуктивное — *194*
сопротивление индуктивное реактивное — *380*
сопротивление магнитное — *74*
сопротивление резонансное — *219*
сопротивление удельное — *31*
спин — *83*
сплав кремний-железо — *86*
среднее значение переменной величины — *186*
среднеквадратическое значение переменной величины — *187*
среза частота — *519*
стабилизатор поля параллельной обмотки — *310*
станина — *289*
стартёр электродвигателя постоянного тока — *309*
статор — *289*
стационарная волна — *545*
стационарное состояние — *222*
стержневой трансформатор — *273*
стоячая волна — *545*
стоячей волны коэффициент — *548*
сумматор — *245*
суперпозиции принцип — *170*, *406*, *422*
схема активная фильтрующая — *519*
схема с общей базой — *152*
схема с общим коллектором — *152*
схема с общим эмиттером — *152*
схема фильтрующая пассивная — *519*

Т

Т-π преобразование — *446*
тангенс угла потерь — *491*
Т-аттенюатор симметричный — *507*
твёрдые вещества — *36*
Тевенина теорема — *429*
Тевенина эквивалентная схема — *430*
Тевенина—Гельмгольца теорема — *406*
телефонный аппарат — *96*
температура Кюри — *86*
температурный коэффициент сопротивления — *32*
теорема Максвелла — *415*
теорема Нортона — *179*, *429*, *435*
теорема о максимуме отдаваемой мощности — *182*, *407*, *449*
теорема Тевенина — *429*
теорема Тевенина—Гельмгольца — *176*, *406*
тепловой обвал — *489*
тепловой пробой — *165*, *489*
тесла — *71*
типы конденсаторов — *65*
тиристор — *475*
Т-образная цепь — *442*
ток — *23*
ток контурный — *415*
ток намагничивающий — *271*
ток трёхфазный — *257*
ток утечки — *490*
ток холостого хода — *268*
токи вихревые — *79*, *277*
токовый трансформатор — *285*
точка звезды — *259*
точки 3 дБ — *389*
точки по уровню половинной мощности — *389*
точки половинной мощности — *205*
точность градуировки — *137*
транзистор — *471*
трансформатор — *268*
трансформатор высокочастотный — *274*
трансформатор изолирующий — *283*
трансформатор напряжений — *286*
трансформатор низкочастотный — *274*
трансформатор повышающий — *269*
трансформатор понижающий — *269*
трансформатор с обмотками на центральном стержне магнитной системы — *273*
трансформатор согласующий — *452*
трансформатор стержневой — *273*
трансформатор токовый — *285*
трансформатор трёхфазный двухобмоточный — *283*

трансформатора изменение выходного напряжения — *276*
трансформатора обмотка — *274*
трапеций правило — *477*
треугольник импедансов — *197*
треугольник мощностей — *208*
треугольник напряжений — *196*
трёхфазный двигатель — *313*
трёхфазный двухобмоточный трансформатор — *283*

У

угла потерь тангенс — *491*
удельное сопротивление — *31*
узел — *545*
узел цепи — *417*
узловых потенциалов метод — *406*
универсальный измерительный прибор — *128*
управляющее устройство — *121*
уравнение периодических сигналов сложной формы основное — *457*
усилитель операционный — *236*
устройство демпфирующее — *121*
устройство регулирующее — *121*
устройство управляющее — *121*
утечки ток — *490*

Ф

фазный ротор — *319*
фазовая модуляция — *529*
фазового сдвига постоянная — *537*
фазовое напряжение — *259*
фазово-импульсная модуляция — *530*
фазовый вектор — *190*
фарад — *56*
Фарадея законы — *104*
феррит — *89*
ферромагнетизм — *84*
ферромагнитные материалы — *74*
фильтр — *519*
фильтр верхних частот — *522*
фильтр заграждающий — *219*, *524*
фильтр нижних частот — *520*
фильтр полосовой — *523*
фильтрующая схема активная — *519*
фильтрующая схема пассивная — *519*
формы коэффициент — *461*
формы сигнала анализатор — *458*
функции период — *456*
функция нечётная — *483*
функция периодическая — *456*
функция чётная — *483*
Фурье коэффициенты — *477*
Фурье ряд — *458*, *477*

Х

характеристика нагрузки — *293*
характеристика транзистора — *153*
характеристика транзистора входная — *153*, *154*
характеристика транзистора выходная — *154*, *155*
характеристика холостого хода — *292*
характеристическая кривая — *290*
характеристический импеданс — *538*
холостого хода характеристика — *292*

Ц

ЦАП — *252*
цепь π-образная — *442*
цепь магнитная — *74*
цепь *T*-образная — *442*
цикл — *186*
цифро-аналоговый преобразователь — *252*
цифровой вольтметр — *126*
цифровой многофункциональный измерительный прибор — *126*

Ч

частицы заряженные — *36*
частота — *130*, *186*
частота несущая — *526*
частота резонансная — *380*
частота резонансная вынужденных колебаний — *401*
частота свободных колебаний — *401*
частота среза — *519*
четырёхполюсная система — *317*
четырёхполюсный асинхронный двигатель — *317*
чётная функция — *483*
численный метод анализа сигналов — *458*
число действительное — *335*

Ш

ширина полосы частот — *389*
шкала линейная — *122*
шкала нелинейная — *122*
Штейнмеца индекс — *77*
шунт — *125*
шунт длинный — *296*, *307*
шунт короткий — *307*

Щ

щелочной аккумулятор — *43*
щётка — *289*

Э

Эдисона элемент — *44*
ЭДС — *24*, *39*
эквивалентная схема Нортона — *435*
эквивалентная схема Тевенина —

430
эквипотенциальная линия — *495*
эквипотенциальная поверхность — *495*
экспонента роста — *222*
электрическая прочность — *64*, *486*
электрическая энергия — *28*
электрический заряд — *23*, *56*
электрический звонок — *94*
электрический потенциал — *23*
электрического поля линии напряжённости — *54*
электрического поля напряжённость — *56*
электрического потенциала градиент — *56*
электрического потока плотность — *57*
электрическое напряжение — *23*, *24*
электрическое поле — *484*
электрод — *36*
электродвигателя постоянного тока коэффициент полезного действия — *308*
электродвигателя постоянного тока стартёр — *309*
электродвигатель — *287*
электродвигатель влагозащищённого типа — *312*
электродвигатель параллельного возбуждения — *302*
электродвигатель последовательного возбуждения — *304*
электродвигатель постоянного тока — *300*
электродвигатель с защитным экраном — *312*
электродвигатель с принудительным охлаждением — *312*
электродвигатель смешанного возбуждения — *306*
электродвигатель смешанного возбуждения с дифференциально включенными обмотками — *306*
электродвигатель смешанного возбуждения с согласованно включёнными обмотками — *306*
электродвижущая сила — *24*, *39*
электролиз — *36*
электролит — *36*
электролитический конденсатор — *68*
электролитическое осаждение — *36*
электромагнит — *94*
электромагнитная волна — *532*
электромагнитная индукция — *103*, *104*
электромеханическая система — *21*
электрон — *22*, *140*
электронная оболочка — *22*
электронно-дырочная генерация — *144*
электронно-лучевой осциллограф — *129*
электронный измерительный прибор — *126*
электронный осциллограф — *25*
электростатическое поле — *54*
электрохимический ряд — *37*
элемент — *21*
элемент вторичный — *42*
элемент гальванический — *37*
элемент железо-никелевый — *44*
элемент Лекланше — *42*
элемент никель-кадмиевый — *44*
элемент нифе — *44*
элемент первичный — *41*
элемент ртутный — *42*
элемент Эдисона — *44*
элемента адъюнкта — *409*
элемента минор — *409*
ЭЛО — *129*
эмиттер — *148*
энергия — *65*, *108*
энергия электрическая — *28*
энергия электрического поля конденсатора — *500*
эффект Зенера — *144*

Ю

южный полюс — *69*

Я

ядро атомное — *22*
якоря обмотка — *290*
якоря реакция — *290*
якорь — *289*

Бёрд Джон

ФИЗИКА.
ОТ ТЕОРИИ К ПРАКТИКЕ

Карманный справочник

Книга 2

Электричество, магнетизм.
Теория, методы расчёта, практические устройства

Переводчик *Т. И. Сенникова*

Ответственный редактор *И. А. Сенников*

Технический редактор *В. И. Матвеева*

График *А. Н. Клочков*

Корректор *Г. Б. Абудеева*

Формат 84x108/32.
Бумага типографская № 2. Гарнитура «NewtonC». Печать офсетная.
Объем 17,5 п. л. Усл. печ. л. 29,4. Тираж 2000 экз. Изд. №112.
Заказ 2558.

Издательский дом «Додэка-XXI»

105318 Москва, а/я 70
Тел./факс: (495) 366-24-29, 366-09-22
E-mail: books@dodeca.ru; red@dodeca.ru

Отпечатано с готовых диапозитивов в ОАО «Типография «Новости»
105005 Москва, ул. Ф. Энгельса, 46